Vamos a jugar a las sumas

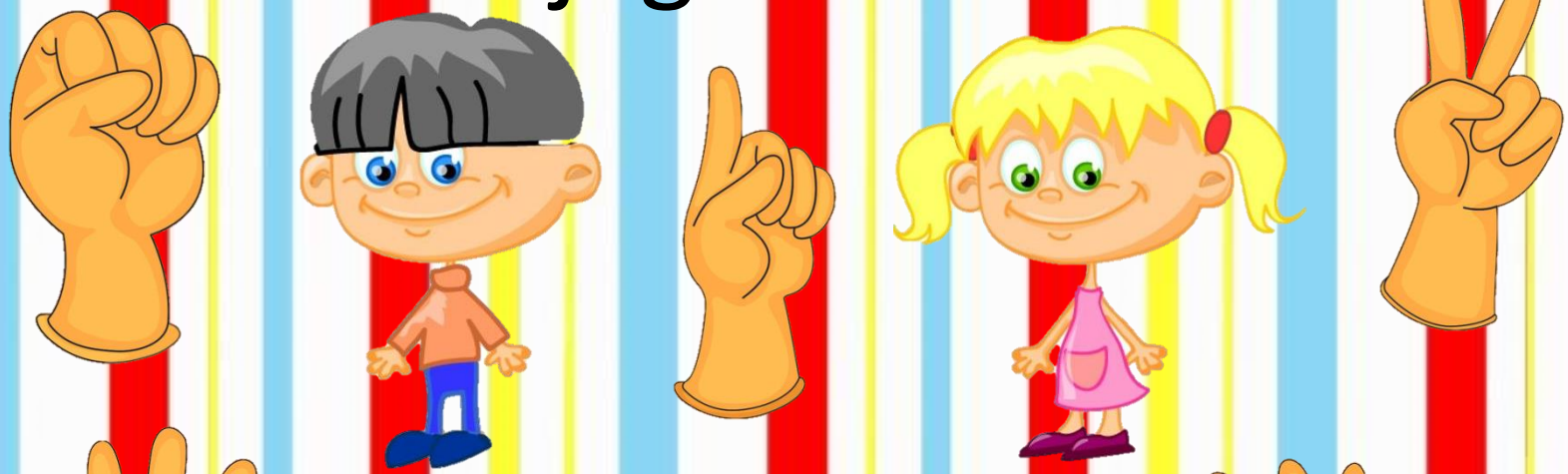

con nuestras manos

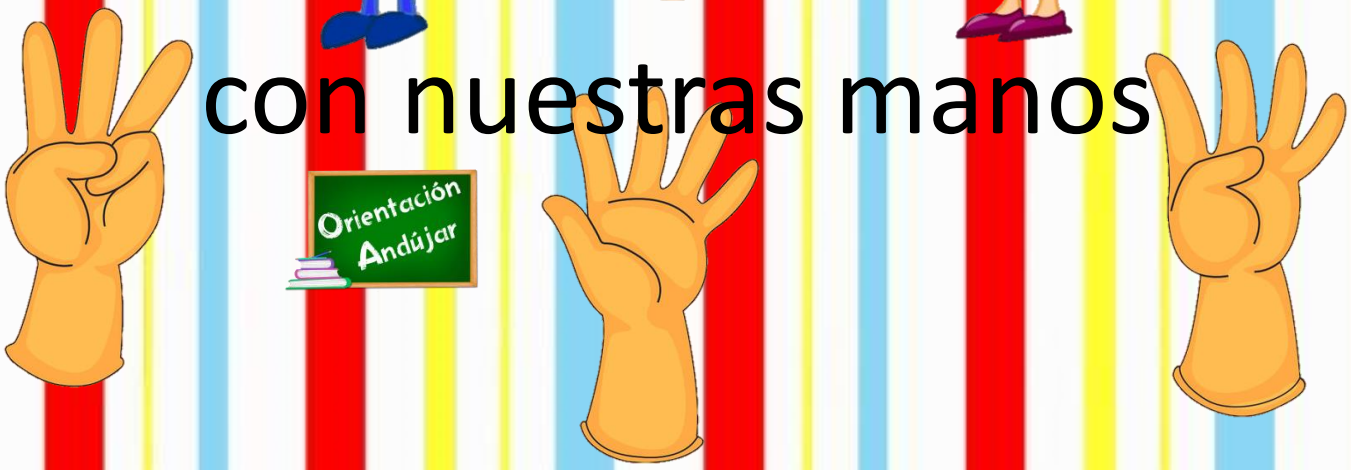

www.orientacionandujar.es

APRENDE LOS NÚMEROS

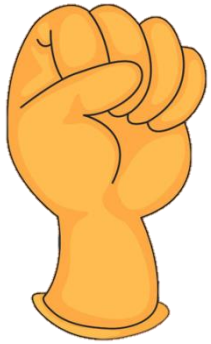	=	0	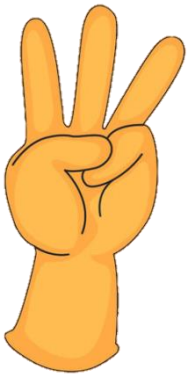	=	3
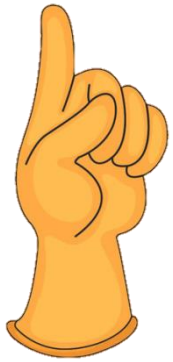	=	1	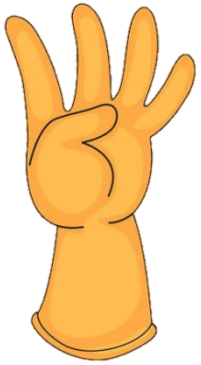	=	4
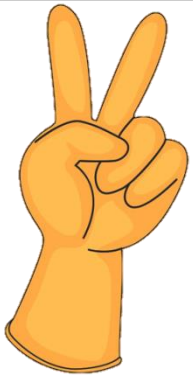	+	2	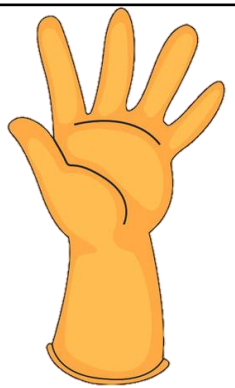	=	5

Trabajamos las sumas con nuestras manos

Nombre:_____

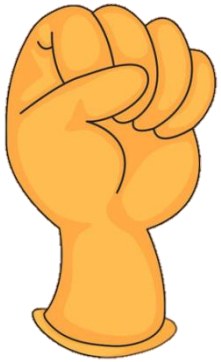	+	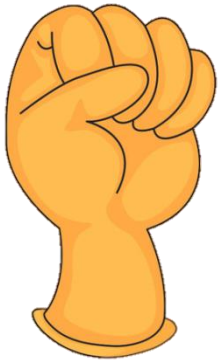	=	0
0	+	0	=	0

Trabajamos las sumas con nuestras manos

Nombre:_____

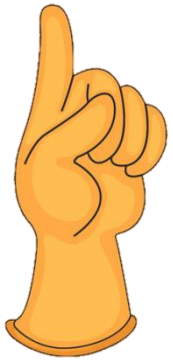	+	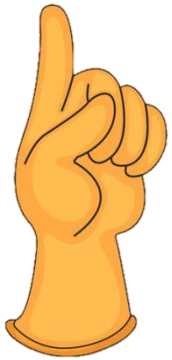	=	2
1	+	1	=	2

Trabajamos las sumas con nuestras manos

Nombre:_____

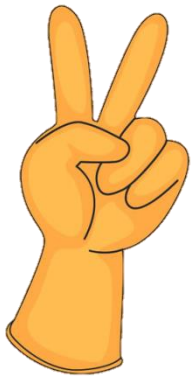	+	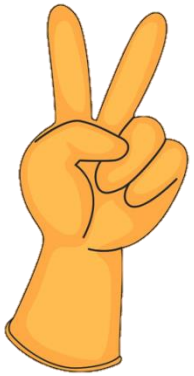	=	4
2	+	2	=	4

Trabajamos las sumas con nuestras manos

Nombre:_____

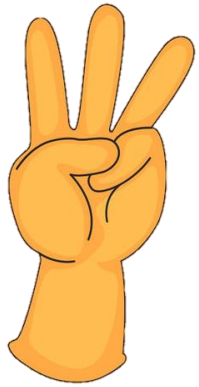	+	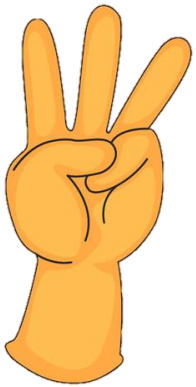	=	6
3	+	3	=	6

Trabajamos las sumas con nuestras manos

Nombre:_____

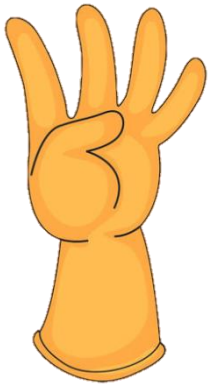	+	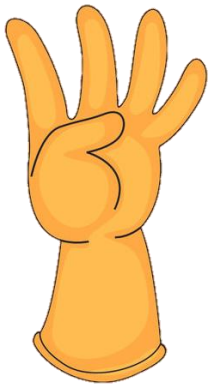	=	8
4	+	4	=	8

Trabajamos las sumas con nuestras manos

Nombre:_____

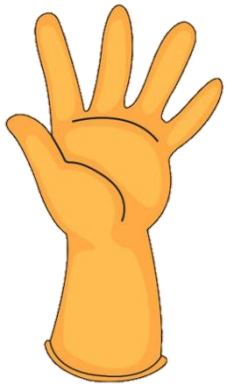	+	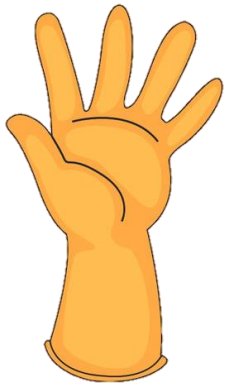	=	10
5	+	5	=	10

Completa los espacios en blanco

Nombre:_____

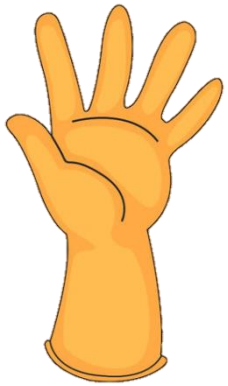	+	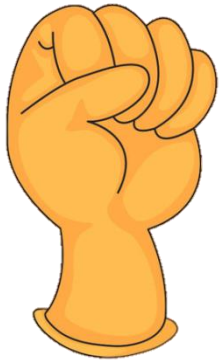	=	
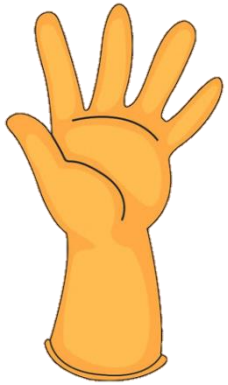	+	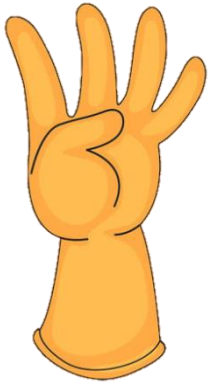	=	

Completa los espacios en blanco

Nombre:_____

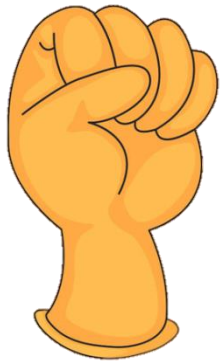	+	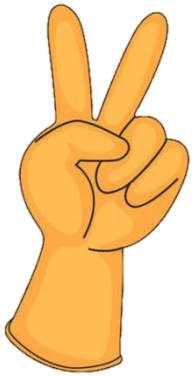	=	
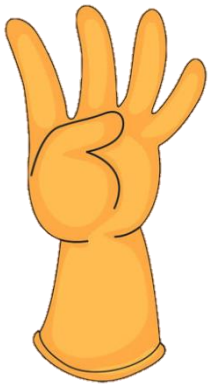	+	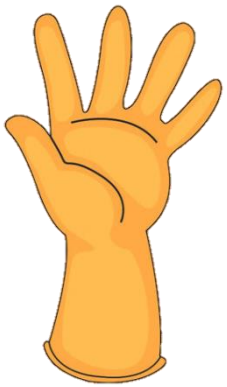	=	

Completa los espacios en blanco

Nombre:_____

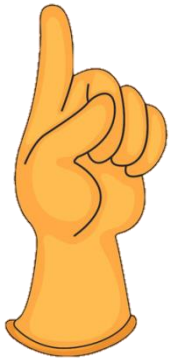	+	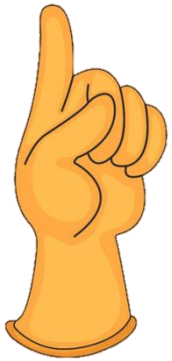	=	
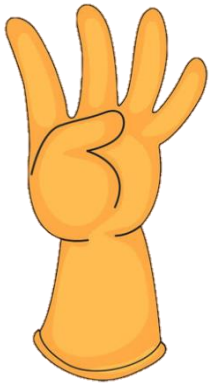	+	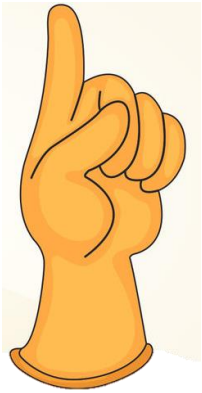	=	

Completa los espacios en blanco

Nombre:_____

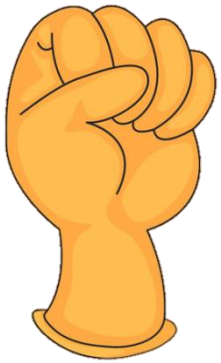	+	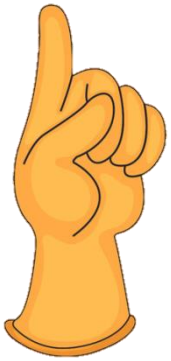	=	
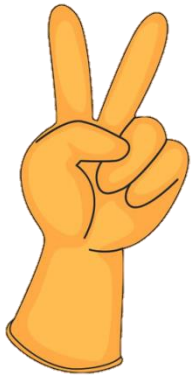	+	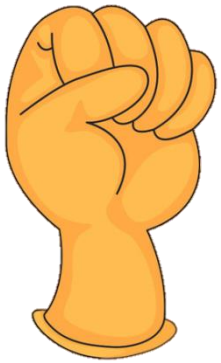	=	

Completa los espacios en blanco

Nombre:_____

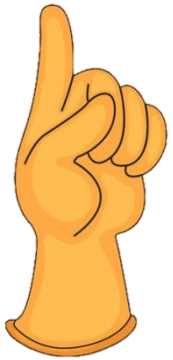	+	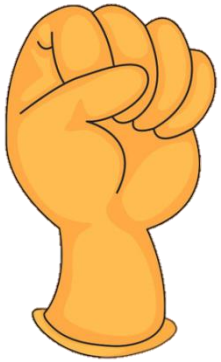	=	
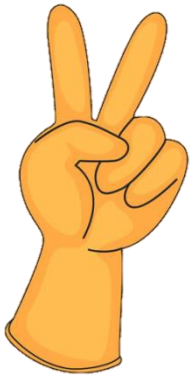	+	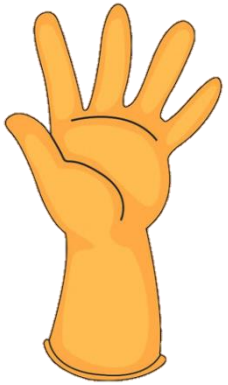	=	

Completa los espacios en blanco

Nombre:_____

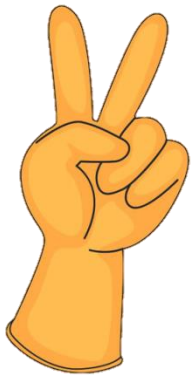	+	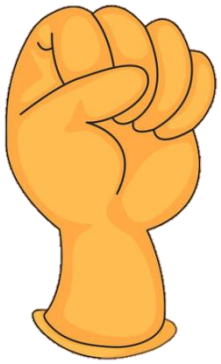	=	
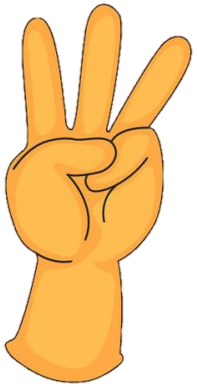	+	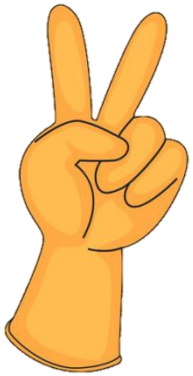	=	

Completa los espacios en blanco

Nombre:_____

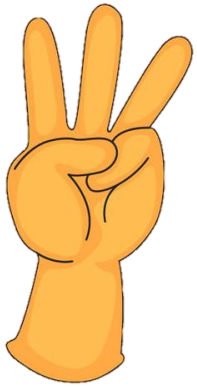	+	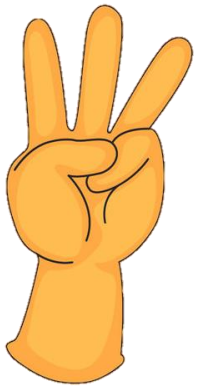	=	
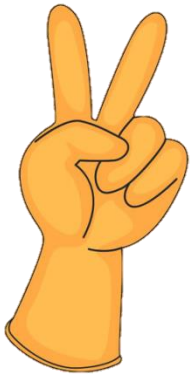	+	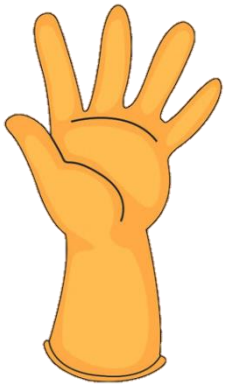	=	

Completa los espacios en blanco

Nombre:_____

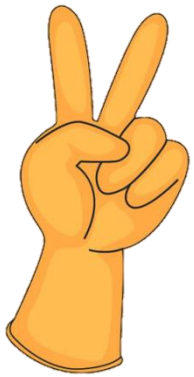	+	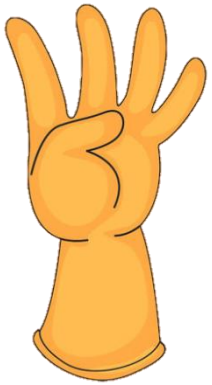	=	
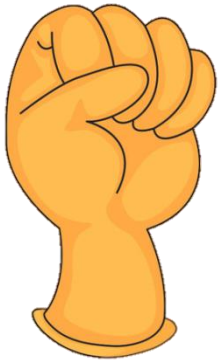	+	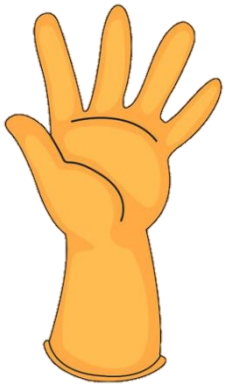	=	

Completa los espacios en blanco

Nombre:_____

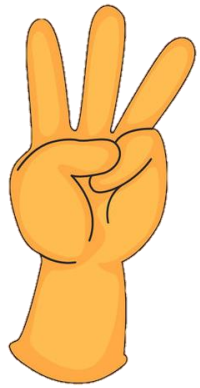	+	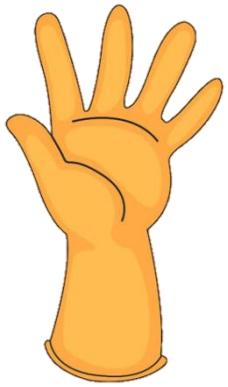	=	
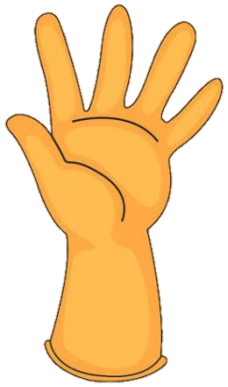	+	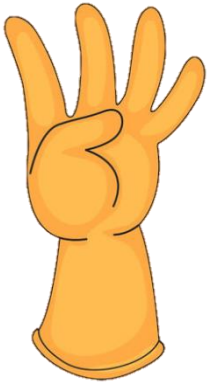	=	

Completa los espacios en blanco

Nombre:_____

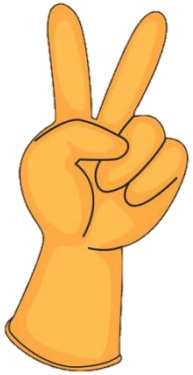	+	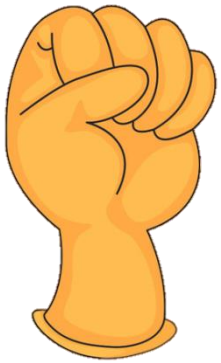	=	
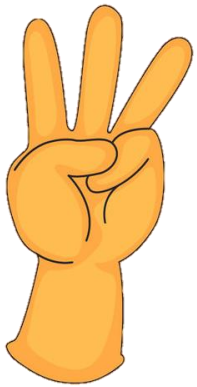	+	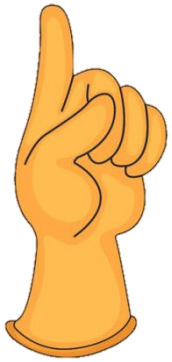	=	

Completa los espacios en blanco

Nombre:_____

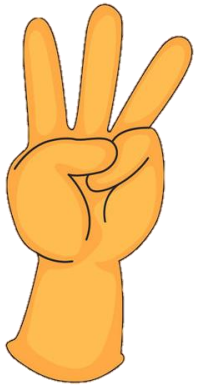	+	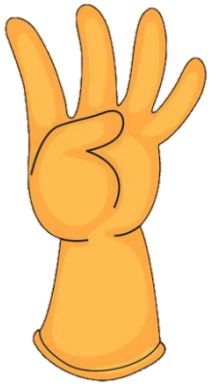	=	
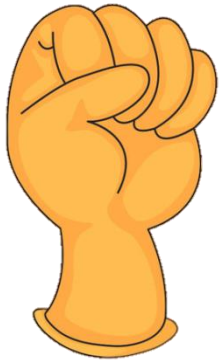	+	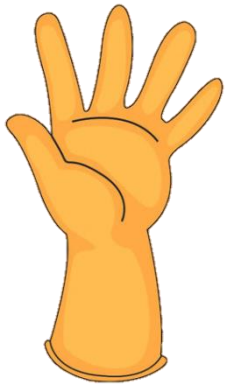	=	

Completa los espacios en blanco

Nombre:_____

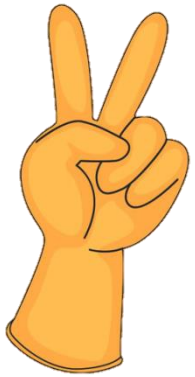	+	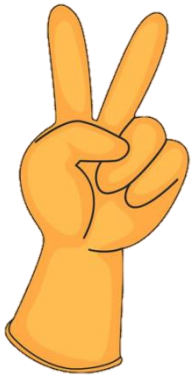	=	
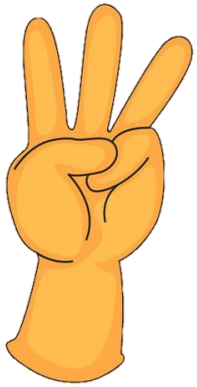	+	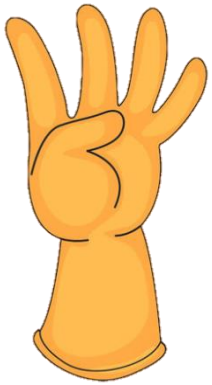	=	