¿Cuántos niños han faltado?

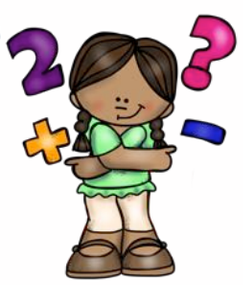

niños 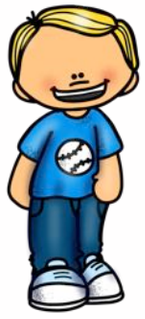

niñas 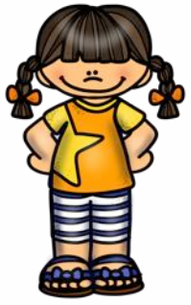

total 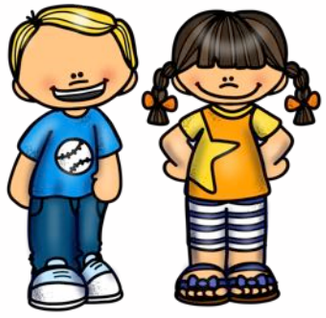

	+		=	

¿Cuántos somos en clase?

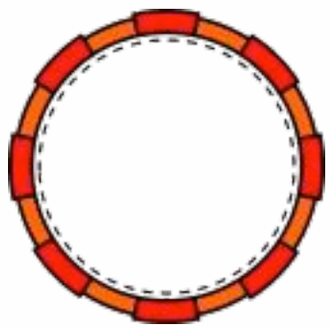

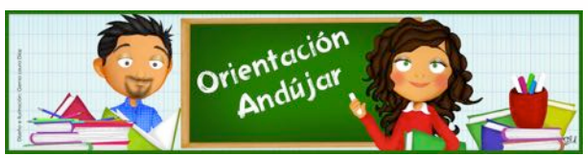

D	U

DECENAS	0	1	2							
UNIDADES	0	1	2	3	4	5	6	7	8	9

¿Cuántos niños han faltado?

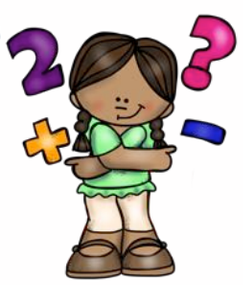

niños 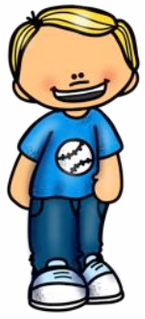

niñas 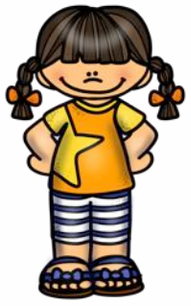

total 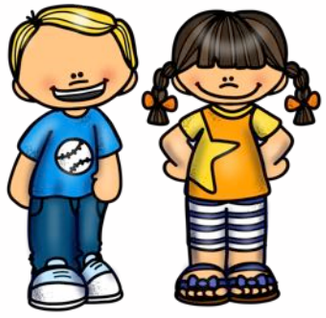

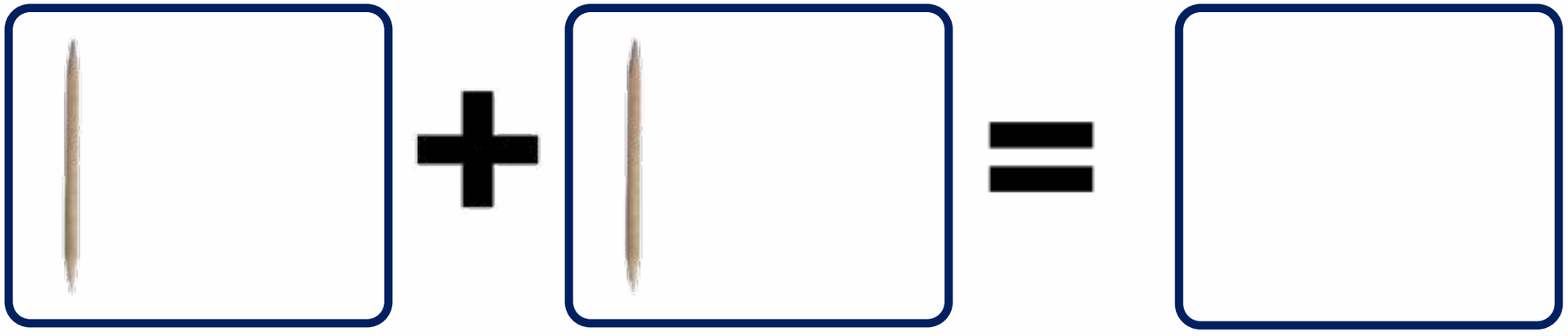

¿Cuántos somos en clase?

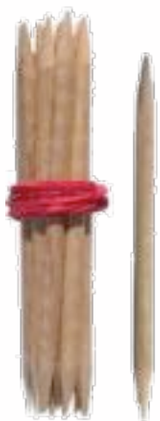

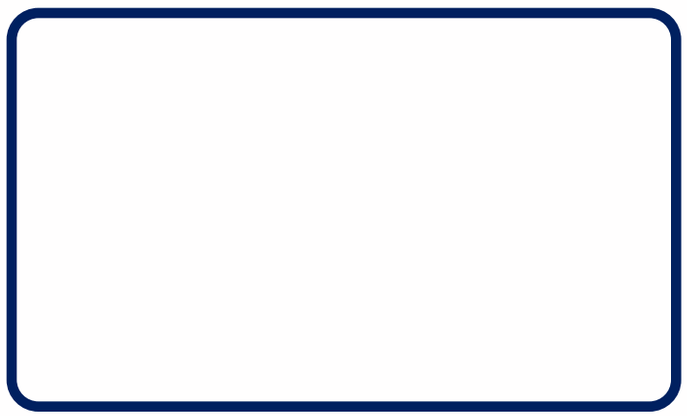

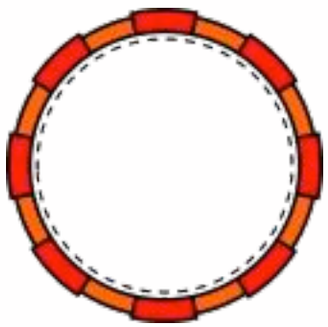

D	U

DECENAS	1	2							
UNIDADES	1	2	3	4	5	6	7	8	9

Orientación Andújar

¿Cuántos niños han faltado?

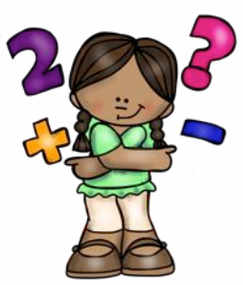

niños 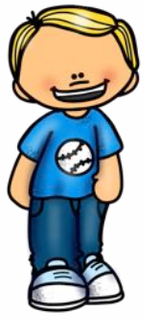

niñas 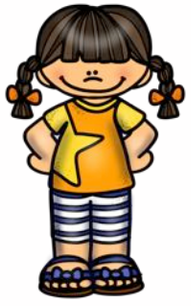

total 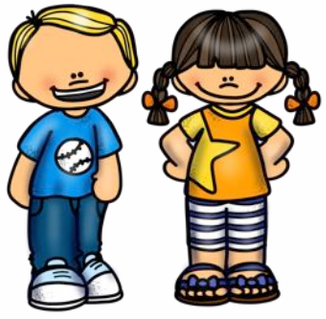

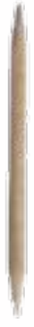 + 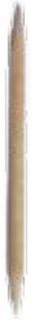 =

¿Cuántos somos en clase?

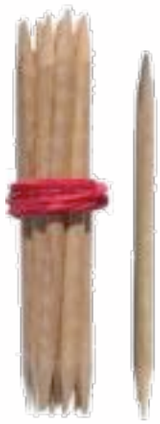

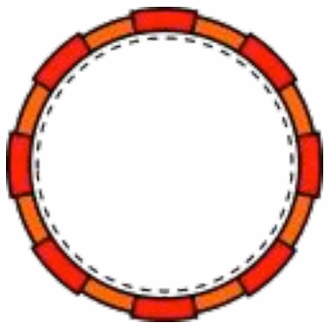

D	U

DECENAS	0	1	2							
UNIDADES	0	1	2	3	4	5	6	7	8	9

Orientación Andújar

¿Cuántos niños han faltado?

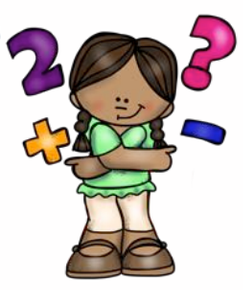

niños 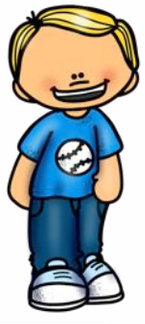

niñas 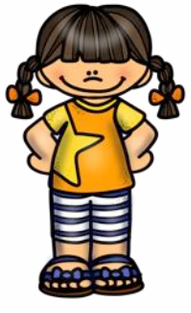

total 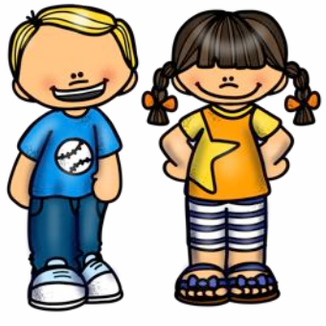

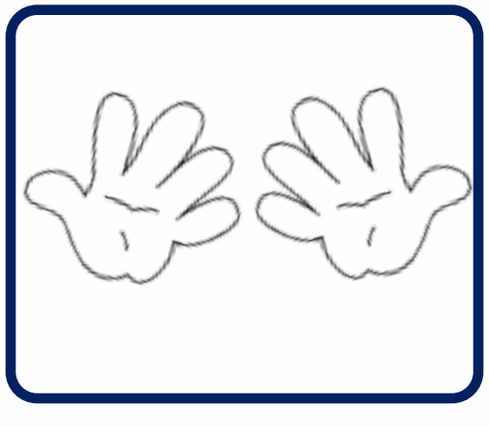

+

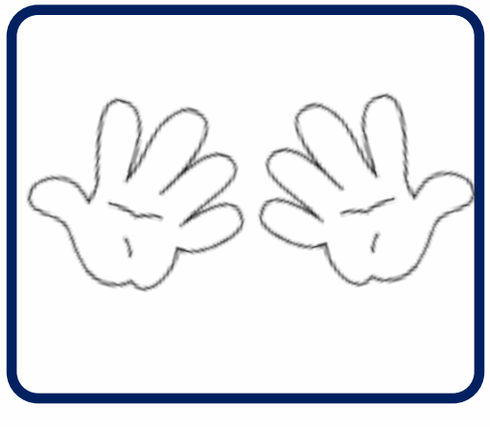

=

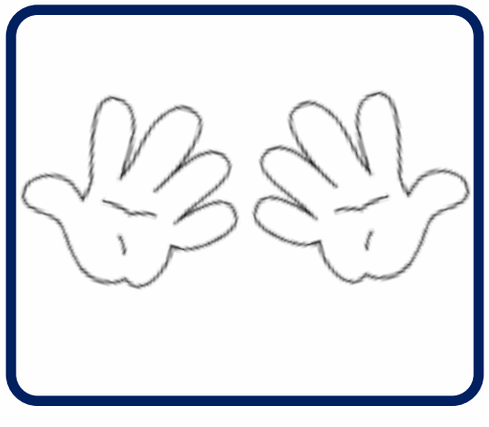

¿Cuántos somos en clase?

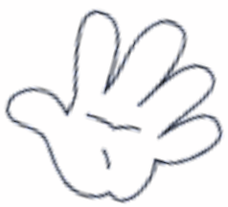

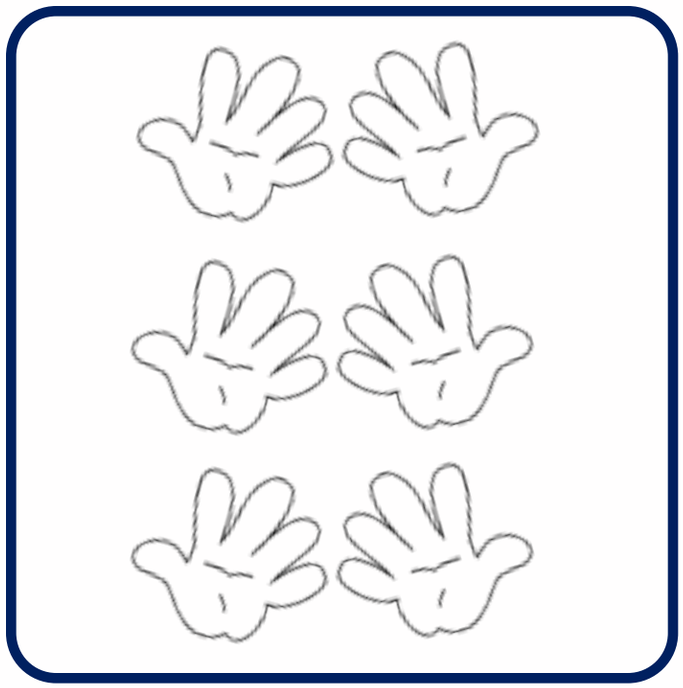

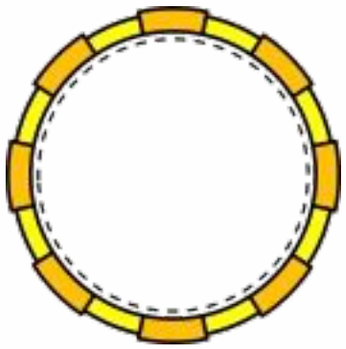

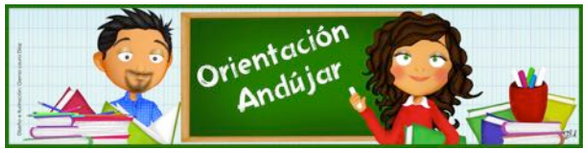

D	U

DECENAS	1	2
UNIDADES	1	2

3	4	5	6	7	8	9	

¿Cuántos niños han faltado?

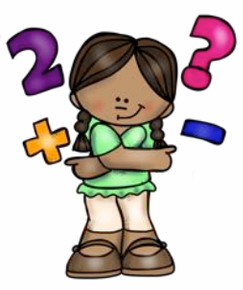

niños 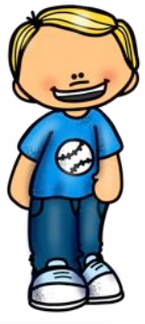

niñas 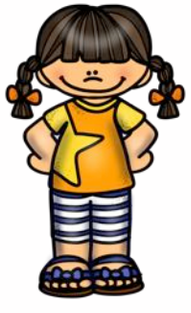

total 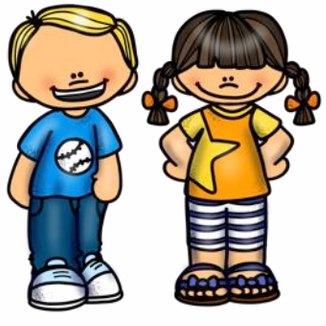

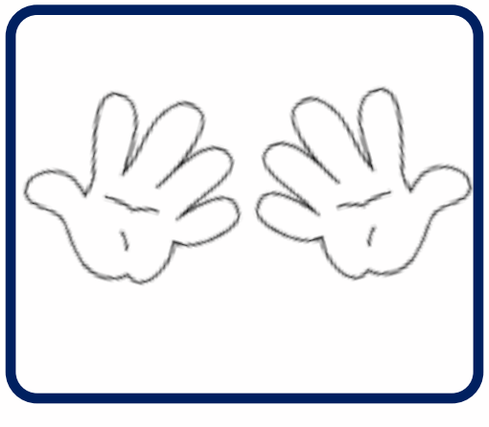

+

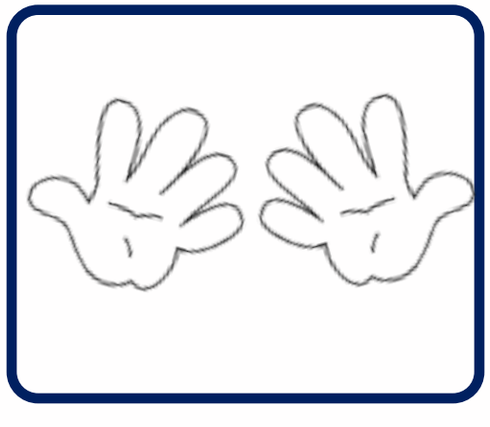

=

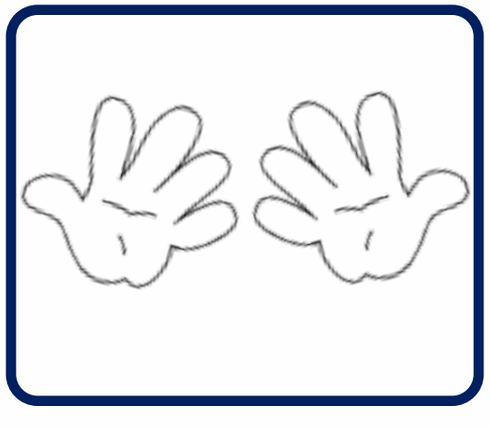

¿Cuántos somos en clase?

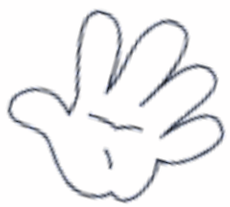

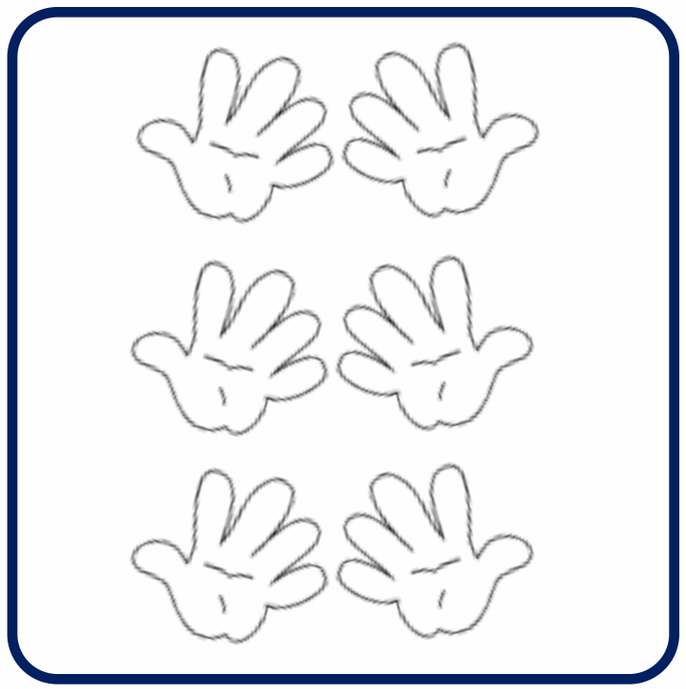

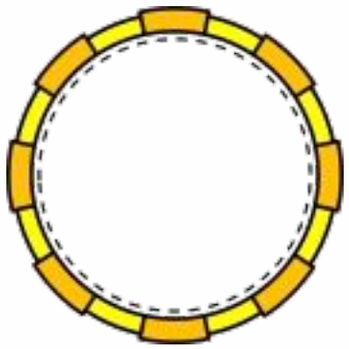

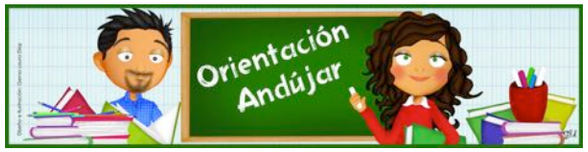

D	U

DECENAS	0	1	2
UNIDADES	0	1	2

3	4	5	6	7	8	9		

¿Cuántos niños han faltado?

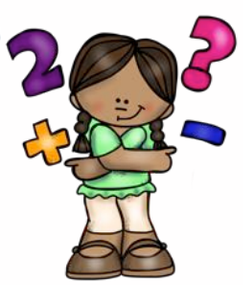

niños 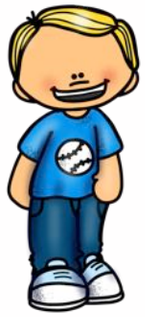

niñas 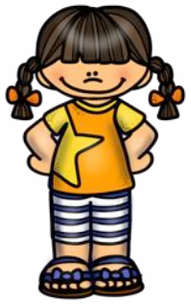

total 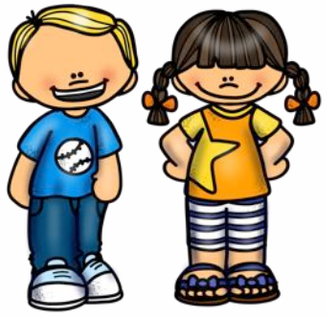

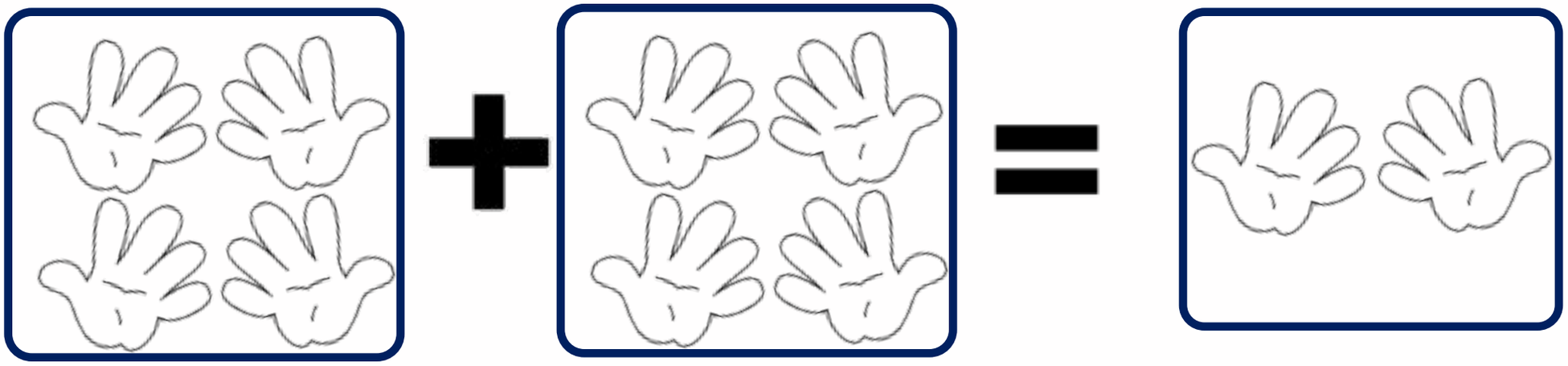

¿Cuántos somos en clase?

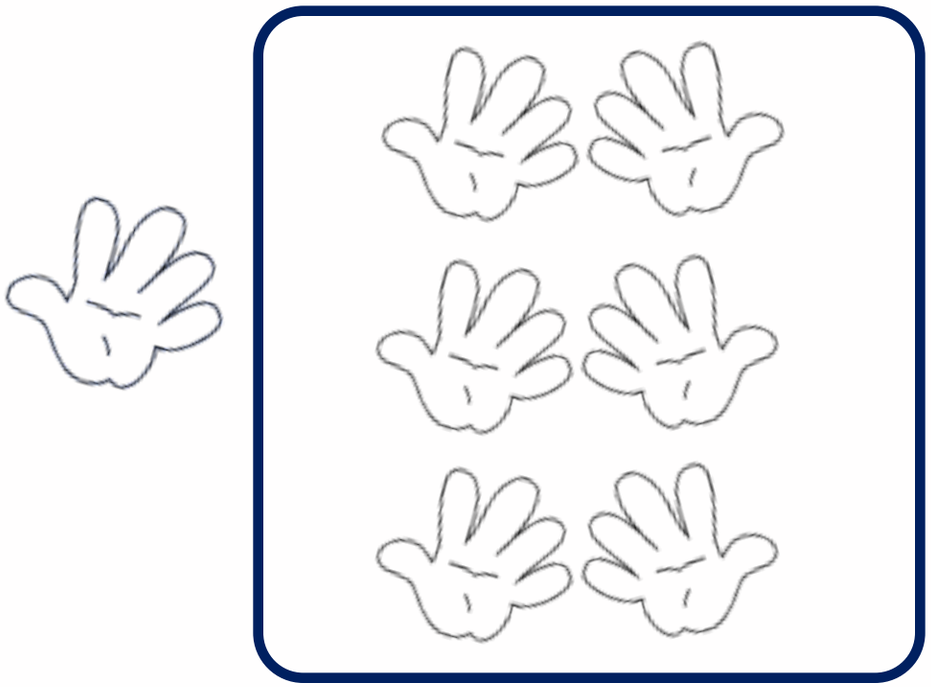

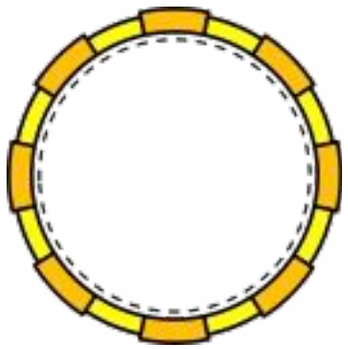

D	U

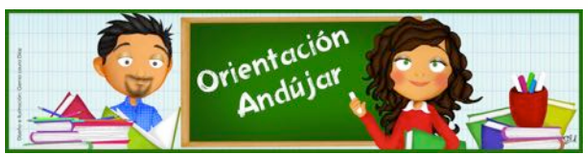

DECENAS	0	1	2							
UNIDADES	0	1	2	3	4	5	6	7	8	9

¿Cuántos niños han faltado?

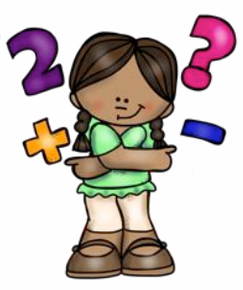

niños 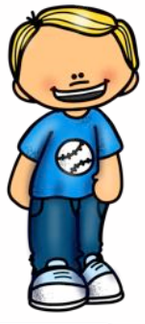 niñas 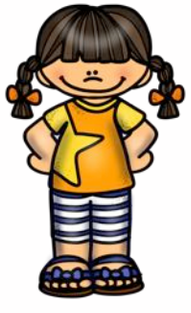 total 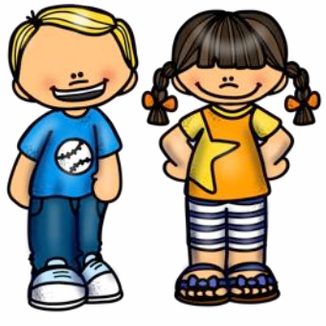

	+		=	

¿Cuántos somos en clase?

D	U

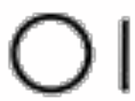

DECENAS	1	2							
UNIDADES	1	2	3	4	5	6	7	8	9

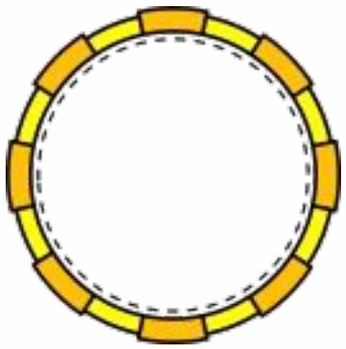

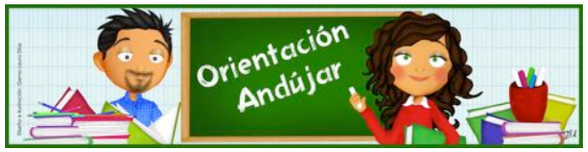

¿Cuántos niños han faltado?

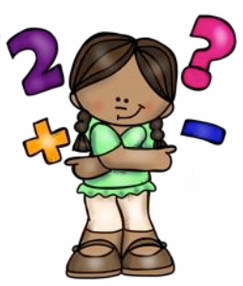

niños 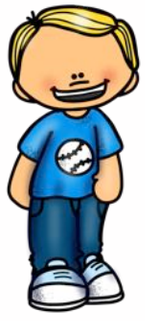 niñas 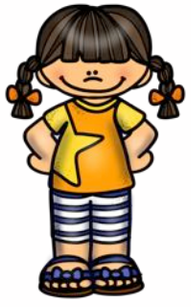 total 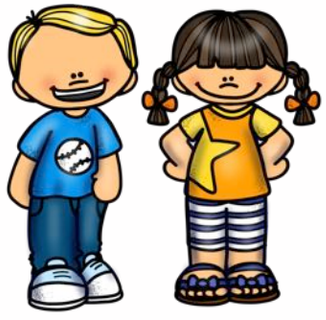

	+		=	

¿Cuántos somos en clase?

D	U

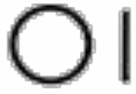

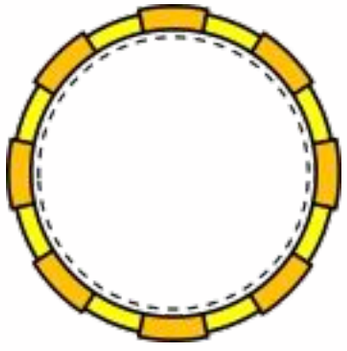

DECENAS	0	1	2							
UNIDADES	0	1	2	3	4	5	6	7	8	9

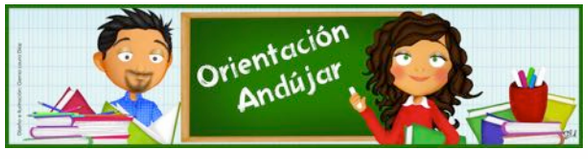

¿CUÁNTOS NIÑOS HAN FALTADO?

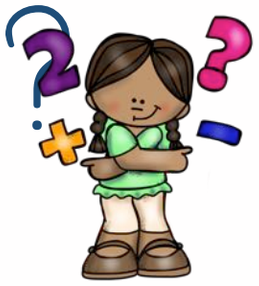

NIÑOS 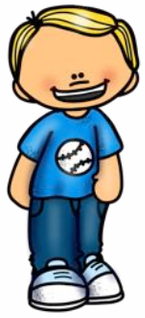

NIÑAS 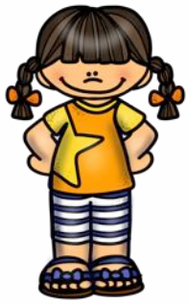

TOTAL 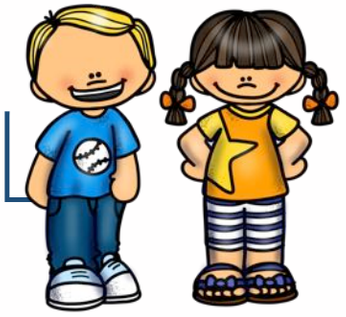

[ ] + [ ] = [ ]

¿CUÁNTOS SOMOS EN CLASE?

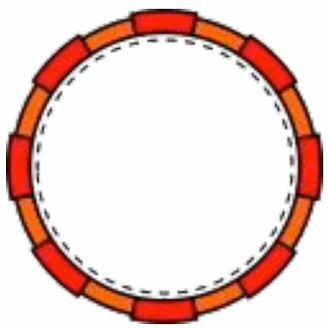

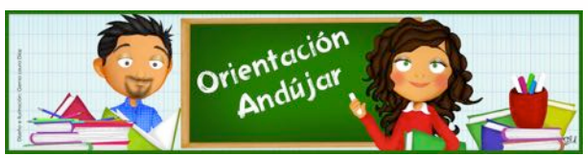

D	U

[ ]

DECENAS	0	1	2
UNIDADES	0	1	2

3	4	5	6	7	8	9	

¿Cuántos niños han faltado?

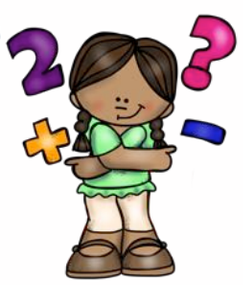

niños 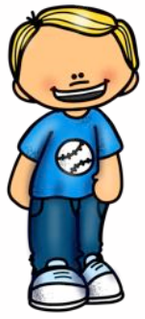

niñas 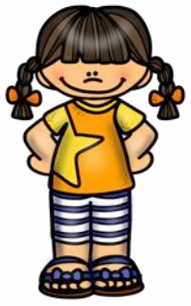

total 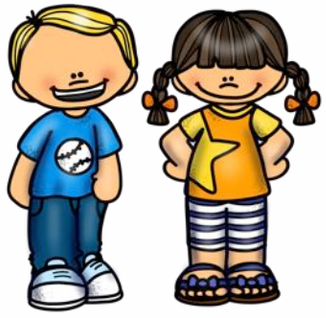

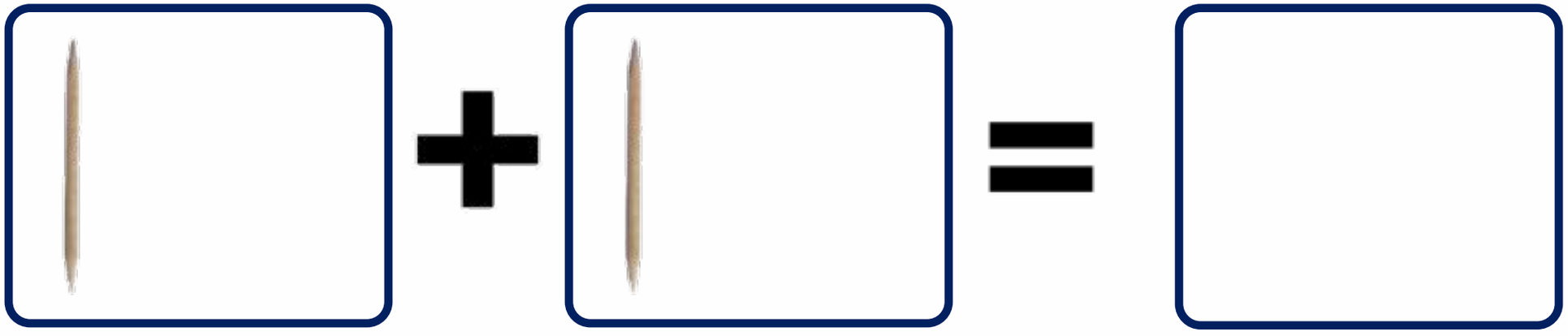

¿Cuántos somos en clase?

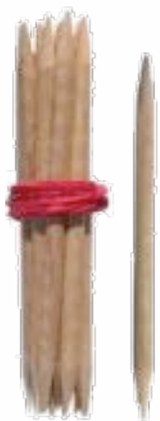

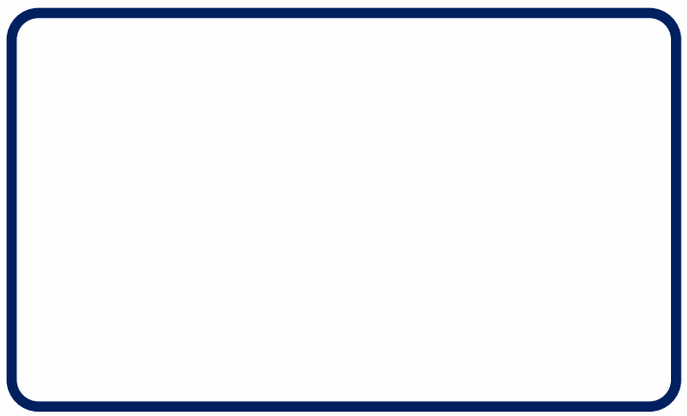

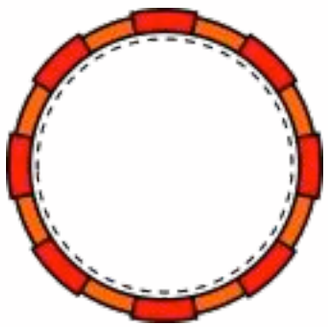

D	U

DECENAS	1	2							
UNIDADES	1	2	3	4	5	6	7	8	9

Orientación Andújar

¿CUÁNTOS NIÑOS HAN FALTADO?

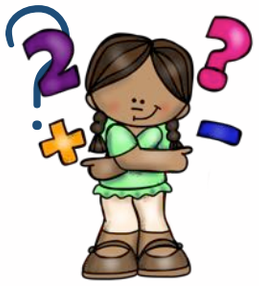

NIÑOS 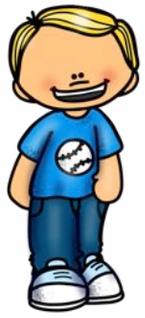 NIÑAS 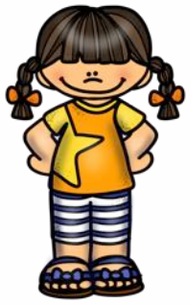 TOTAL 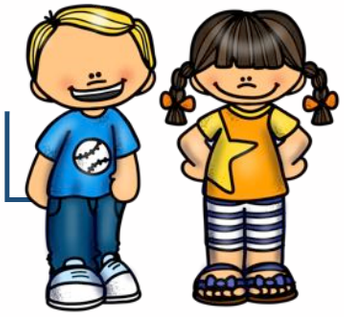

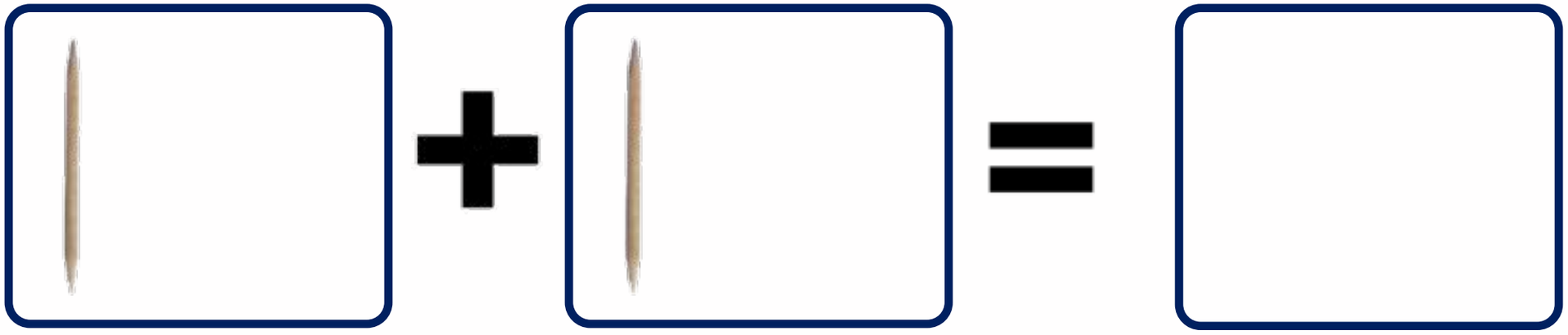

¿CUÁNTOS SOMOS EN CLASE?

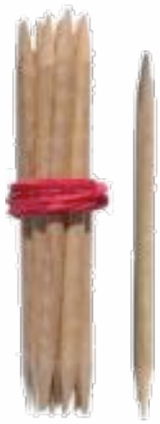

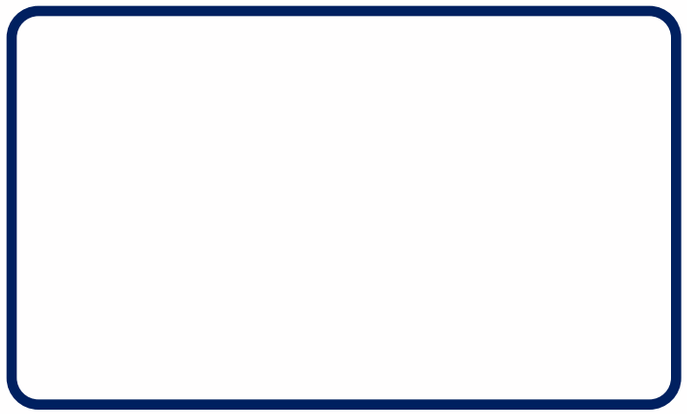

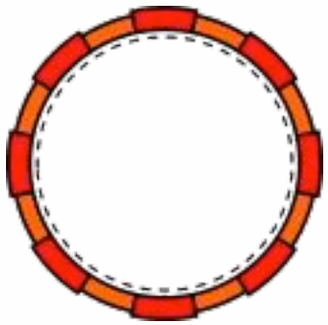

D	U

DECENAS	0	1	2							
UNIDADES	0	1	2	3	4	5	6	7	8	9

Orientación Andújar

¿CUÁNTOS NIÑOS HAN FALTADO?

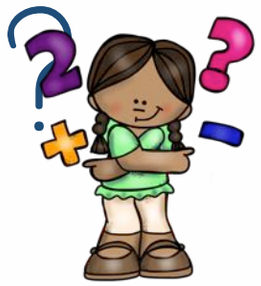

NIÑOS 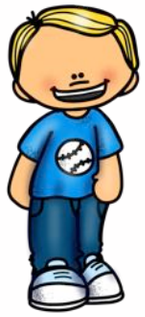

NIÑAS 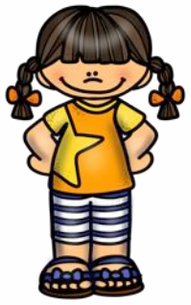

TOTAL 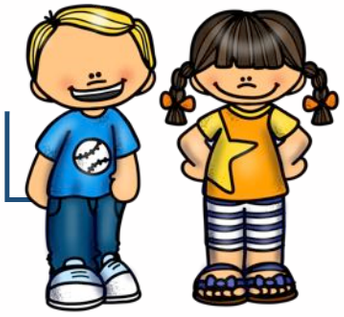

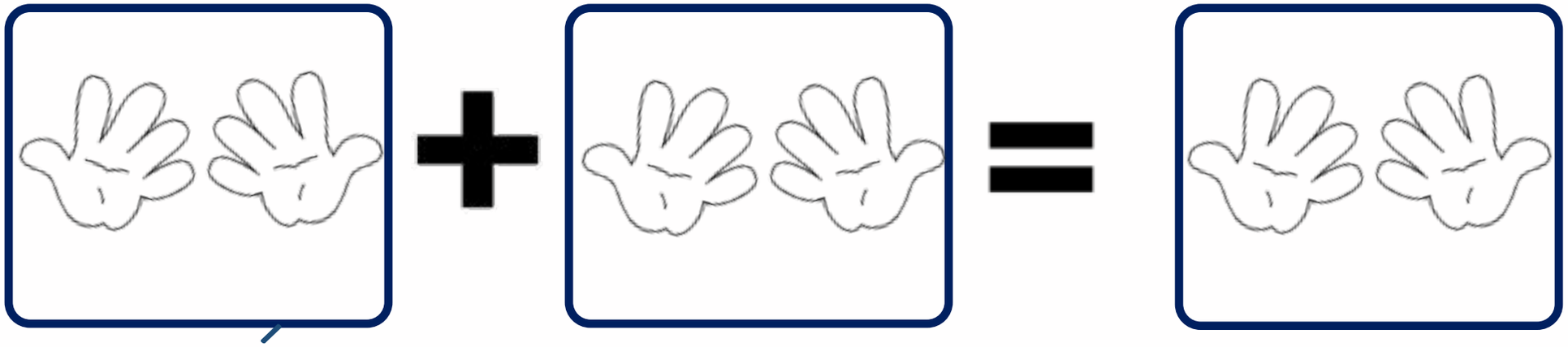

¿CUÁNTOS SOMOS EN CLASE?

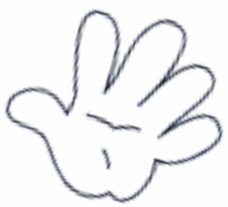

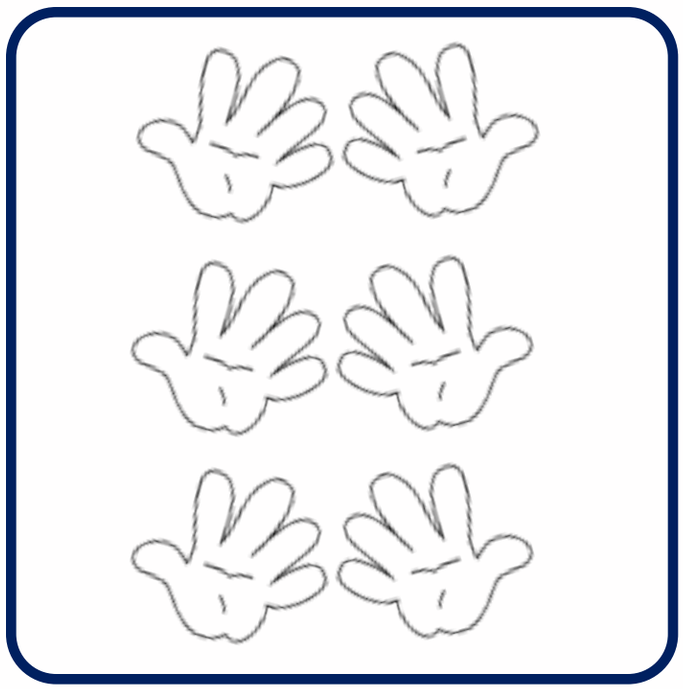

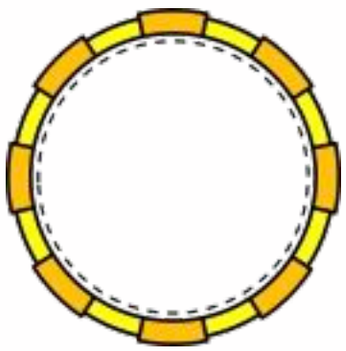

D	U

DECENAS	1	2							
UNIDADES	1	2	3	4	5	6	7	8	9

Orientación Andújar

¿CUÁNTOS NIÑOS HAN FALTADO?

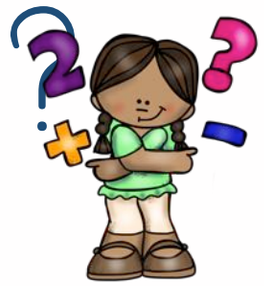

NIÑOS 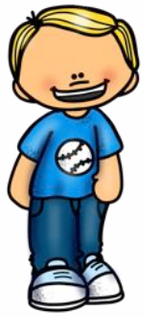

NIÑAS 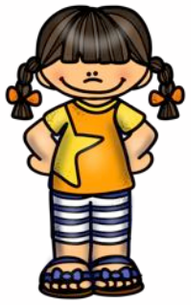

TOTAL 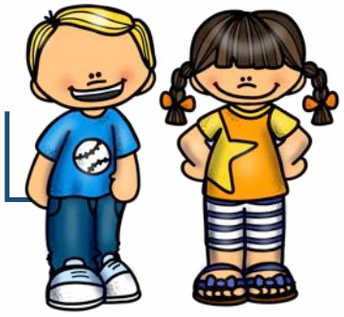

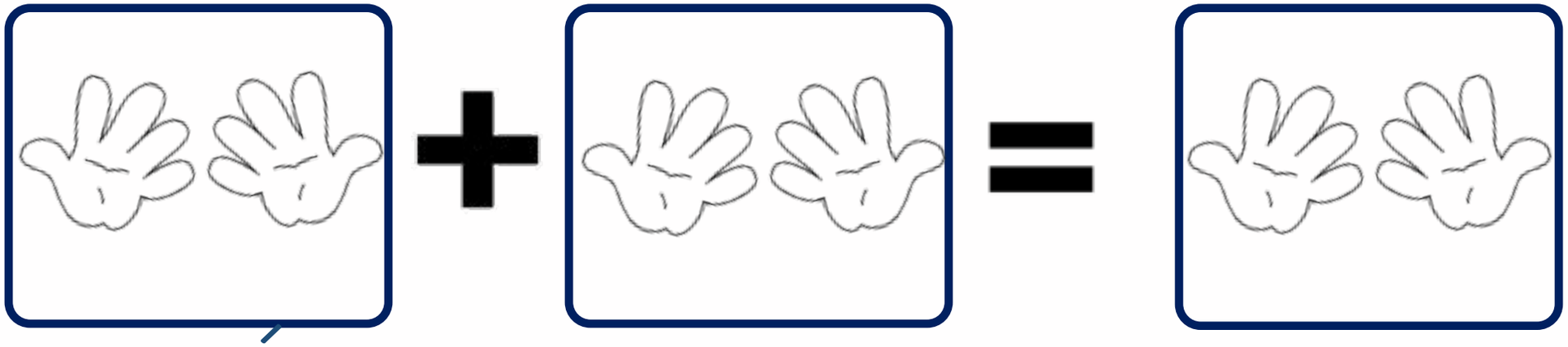

¿CUÁNTOS SOMOS EN CLASE?

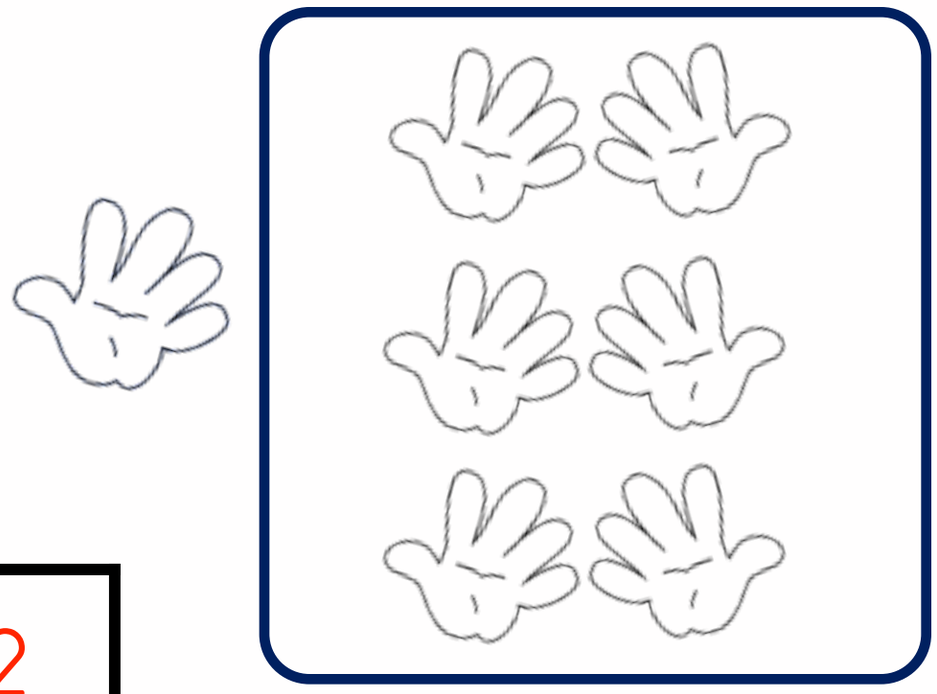

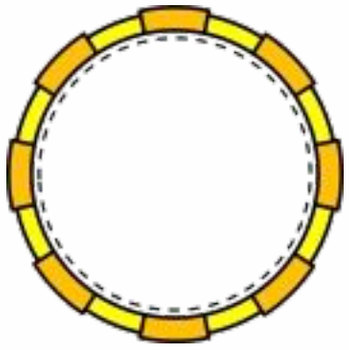

D	U

DECENAS	0	1	2
UNIDADES	0	1	2

3	4	5	6	7	8	9	

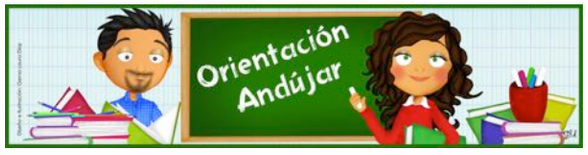

¿CUÁNTOS NIÑOS HAN FALTADO?

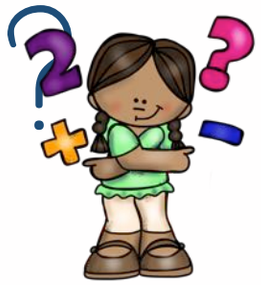

NIÑOS 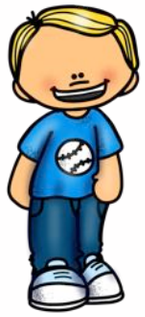

NIÑAS 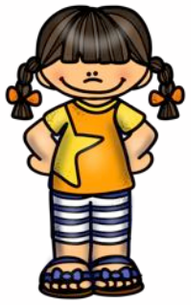

TOTAL 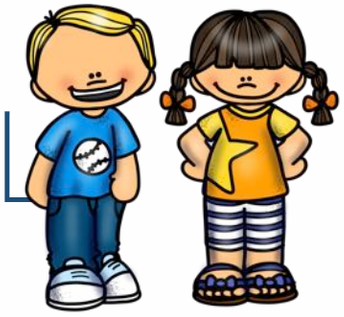

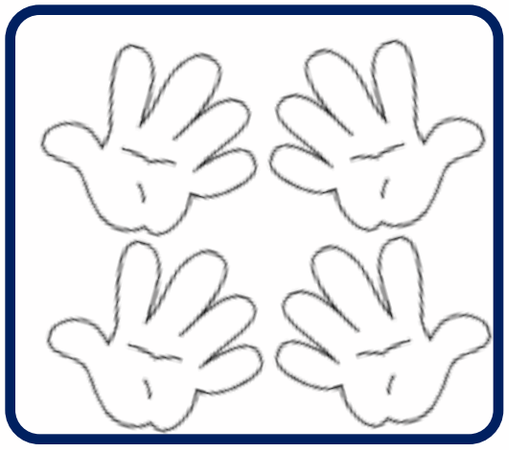

+

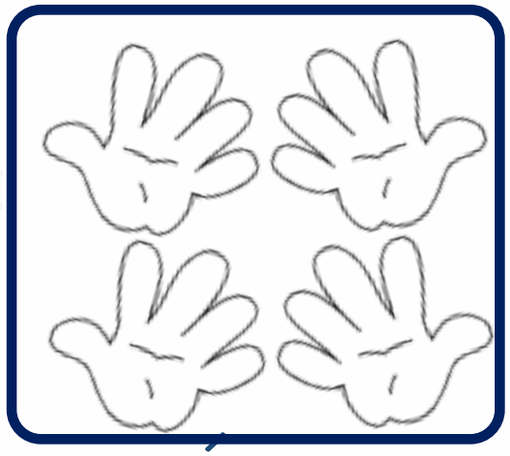

=

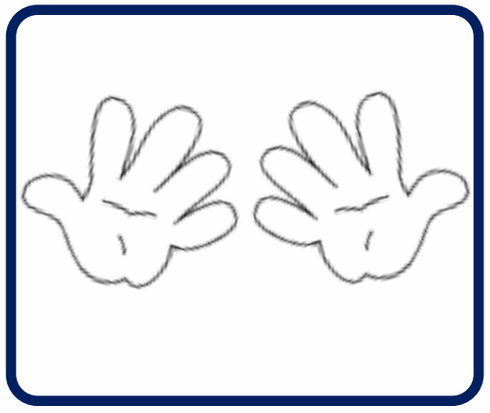

¿CUÁNTOS SOMOS EN CLASE?

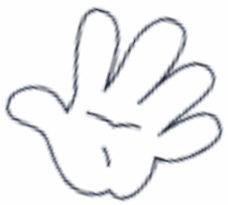

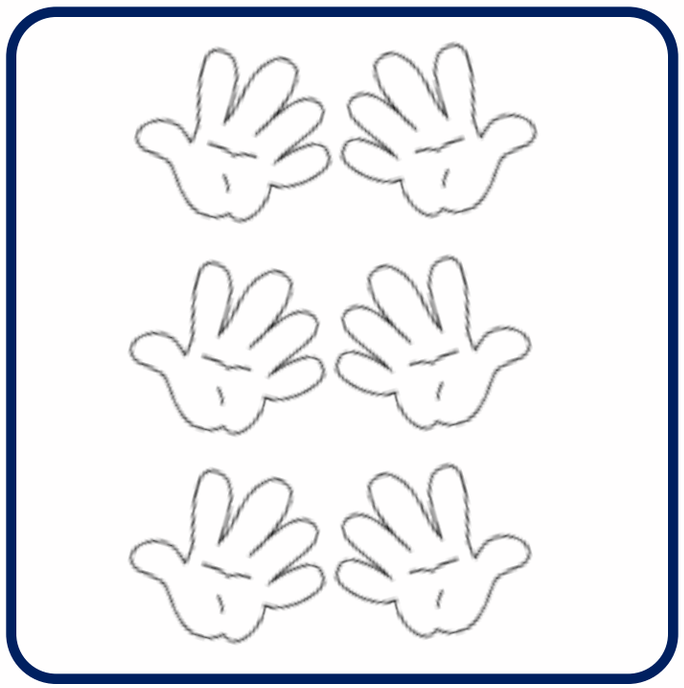

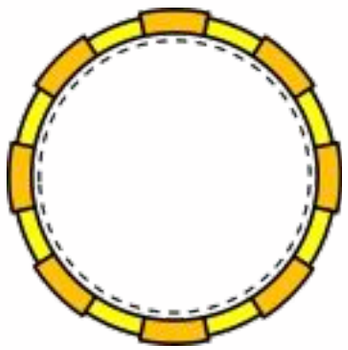

D	U

DECENAS	0	1	2							
UNIDADES	0	1	2	3	4	5	6	7	8	9

Orientación Andújar

¿CUÁNTOS NIÑOS HAN FALTADO?

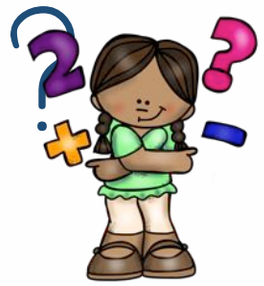

NIÑOS 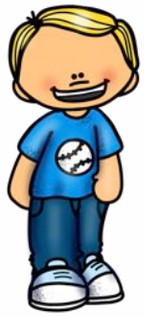

NIÑAS 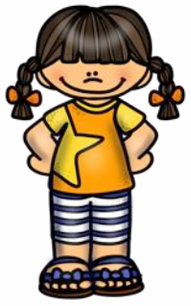

TOTAL 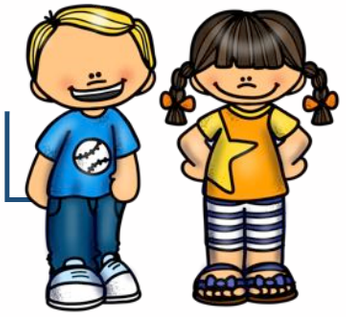

____ + ____ = ____

¿CUÁNTOS SOMOS EN CLASE?

D	U

O I

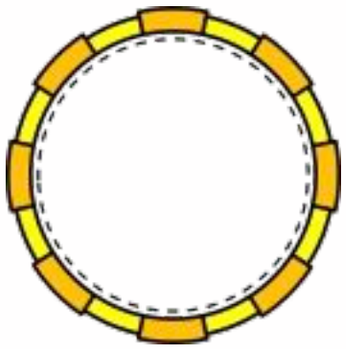

DECENAS	1	2
UNIDADES	1	2	3	4	5	6	7	8	9

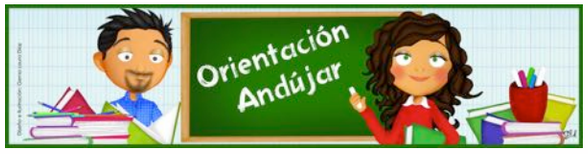

¿CUÁNTOS NIÑOS HAN FALTADO?

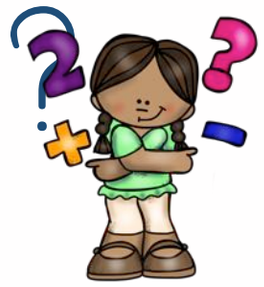

NIÑOS 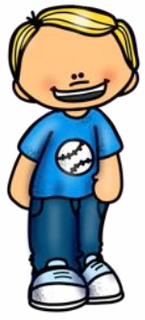 NIÑAS 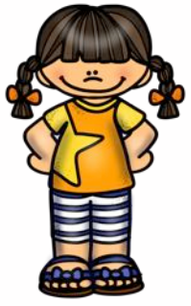 TOTAL 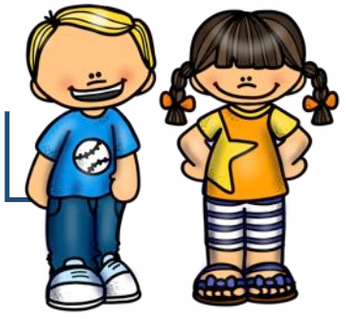

___ + ___ = ___

¿CUÁNTOS SOMOS EN CLASE?

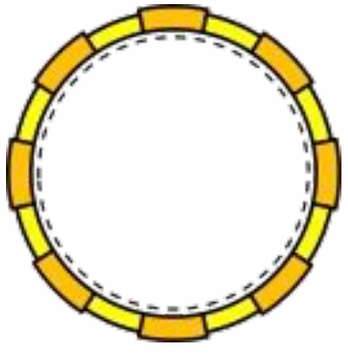

D	U

O I

DECENAS	0	1	2
UNIDADES	0	1	2	3	4	5	6	7	8	9

Orientación Andújar