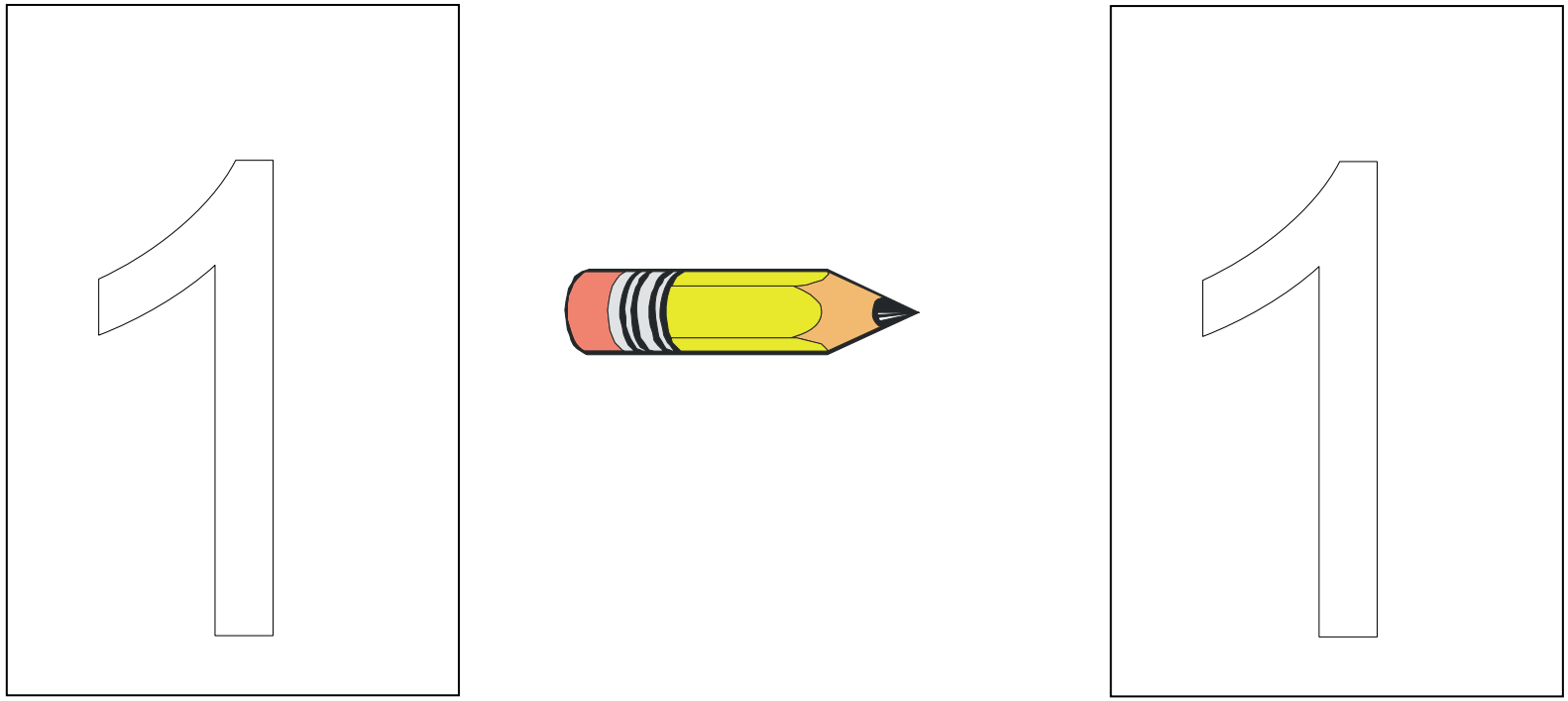

- Picamos el número 1. Coloreamos.

Nombre: ..... Fecha: .....

Mª Carmen Tabarés. L.A. Rojo

- Busca y rodea el número: 1

1 3 5 1 4

3 1 2 0

2 5 3 1 5

Nombre: ..... Fecha: .....

Mª Carmen Tabarés. L.A. Rojo

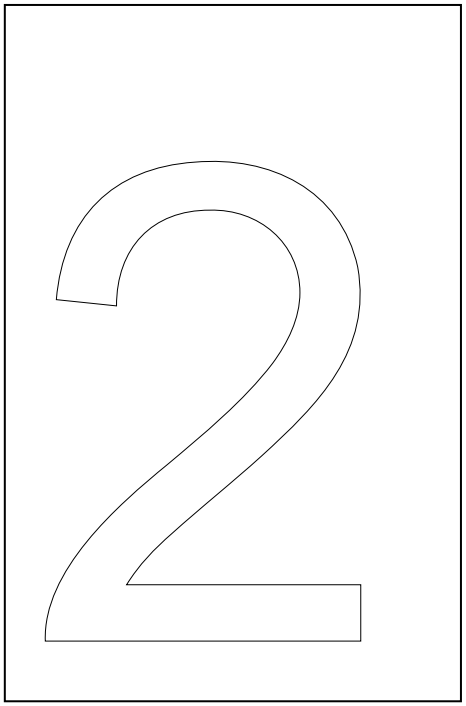

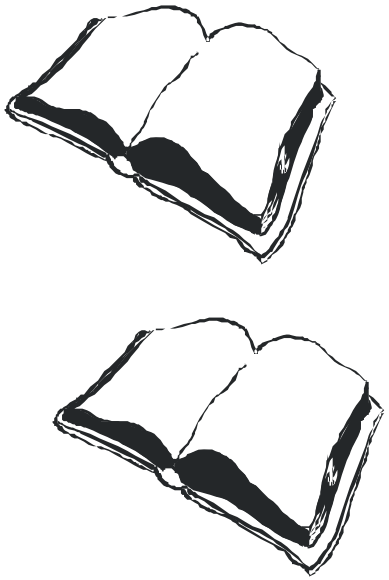

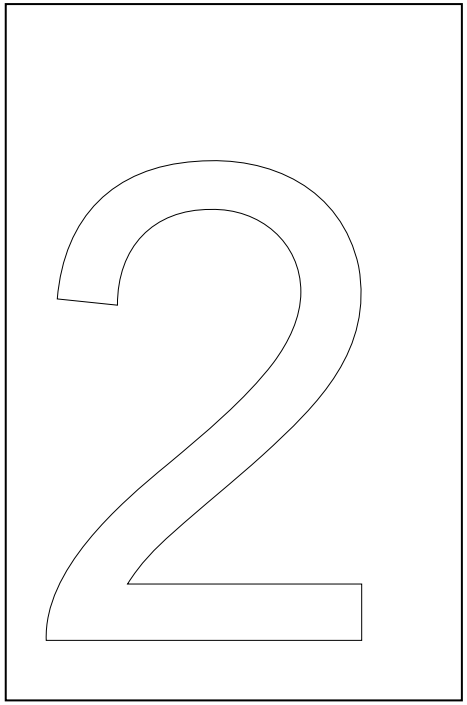

- Picamos el numero 2. Coloreamos.

Nombre: ..... Fecha: .....

Mª Carmen Tabarés. L.A. Rojo

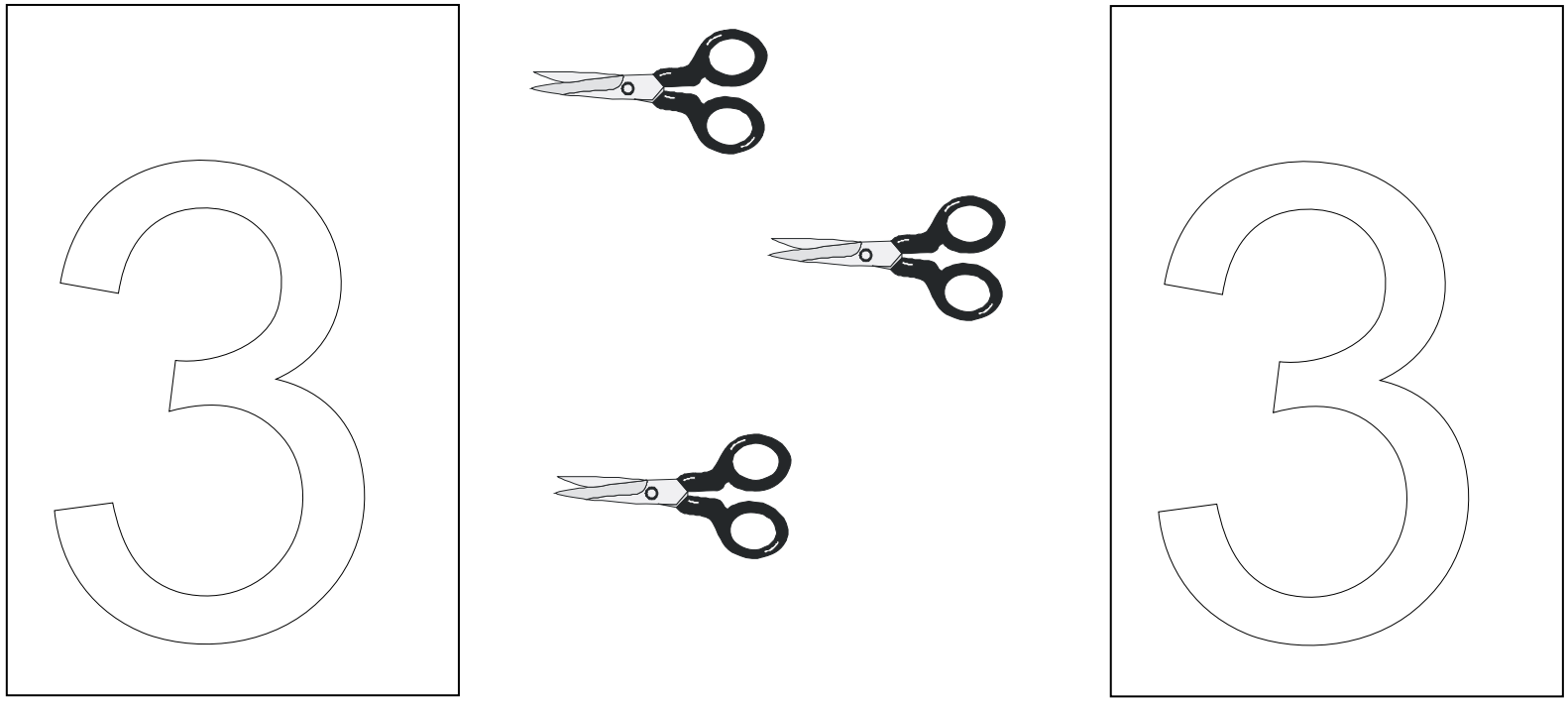

- Picamos el numero 3. Coloreamos.

Nombre: ..... Fecha: .....

Mª Carmen Tabarés. L.A. Rojo

- Busca y rodea el número: 2

2 3 2 1 2

3 1 2 0

2 5 3 1 2

Nombre: ..... Fecha: .....

Mª Carmen Tabarés. L.A. Rojo

- Busca y rodea el numero: 3

1 3 5 1 4

3 1 2 0

2 5 3 1 5

Nombre: ..... Fecha: .....

Mª Carmen Tabarés. L.A. Rojo

- Busca y rodea el numero: 4

1 4 5 1 4

3 4 2 0

4 5 4 4 5

Nombre: ..... Fecha: .....

Mª Carmen Tabarés. L.A. Rojo

- Busca y rodea el numero: 5

1 4 5 1 4

3 4 2 0

4 5 4 4 5

Nombre: ..... Fecha: .....

Mª Carmen Tabarés. L.A. Rojo

- Busca y rodea el numero: 6

6 4 6 1 5

3 4 5 6

4 6 4 6 5

Nombre: ..... Fecha: .....

Mª Carmen Tabarés. L.A. Rojo

- Busca y rodea el numero: 7

6 7 5 1 7

3 2 7 6

7 7 4 6 7

Nombre: ..... Fecha: .....

Mª Carmen Tabarés. L.A. Rojo

- Busca y rodea el numero: 8

6 5 8 1 8

8 2 4 8

3 7 8 8 7 8

Nombre: ..... Fecha: .....

Mª Carmen Tabarés. L.A. Rojo

- Busca y rodea el numero: 9

9 5 8 9 8

8 9 4 8

9 2 6 9 6 9

Nombre: ..... Fecha: .....

Mª Carmen Tabarés. L.A. Rojo

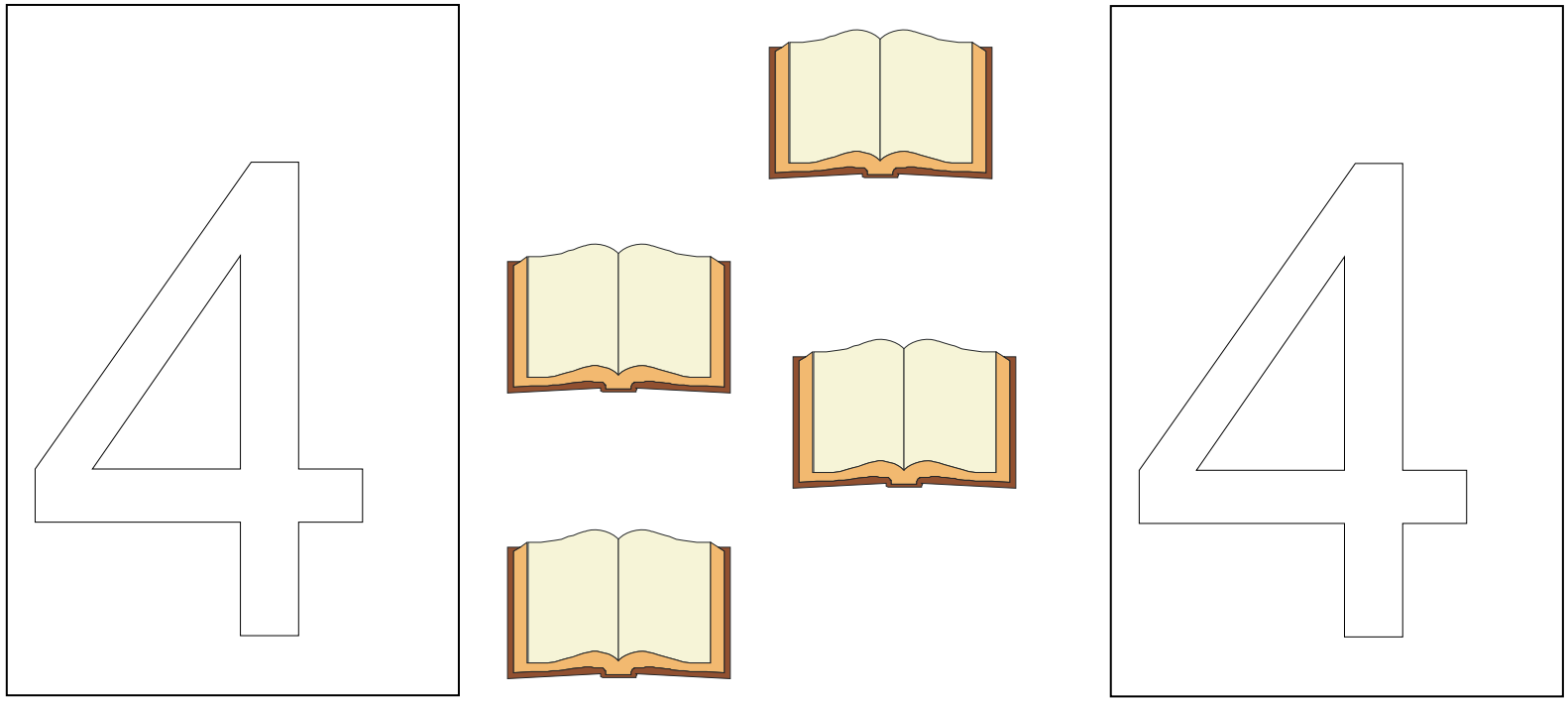

- Picamos el numero 4. Coloreamos.

Nombre: ..... Fecha: .....

Mª Carmen Tabarés. L.A. Rojo

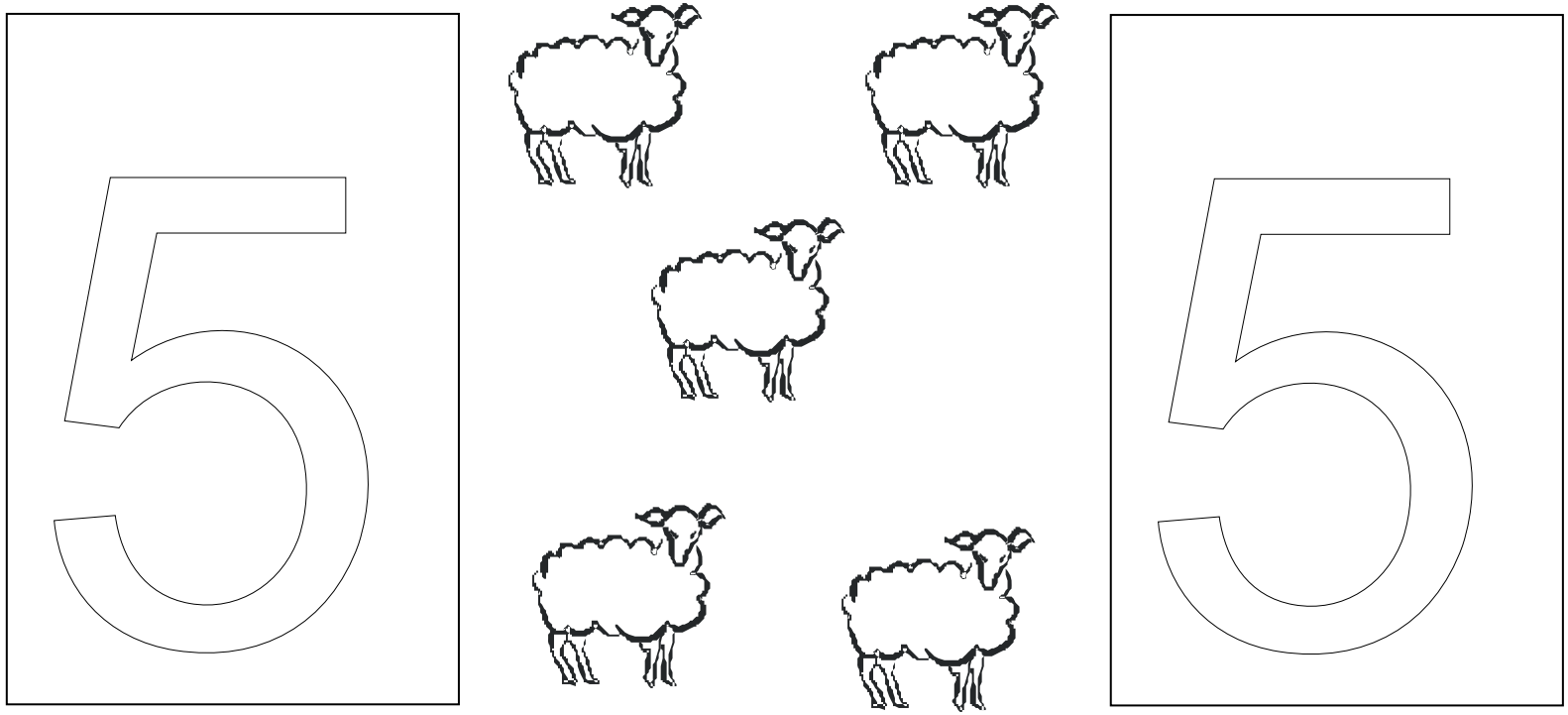

- Picamos el numero 5 Coloreamos.

Nombre: ..... Fecha: .....

Mª Carmen Tabarés. L.A. Rojo

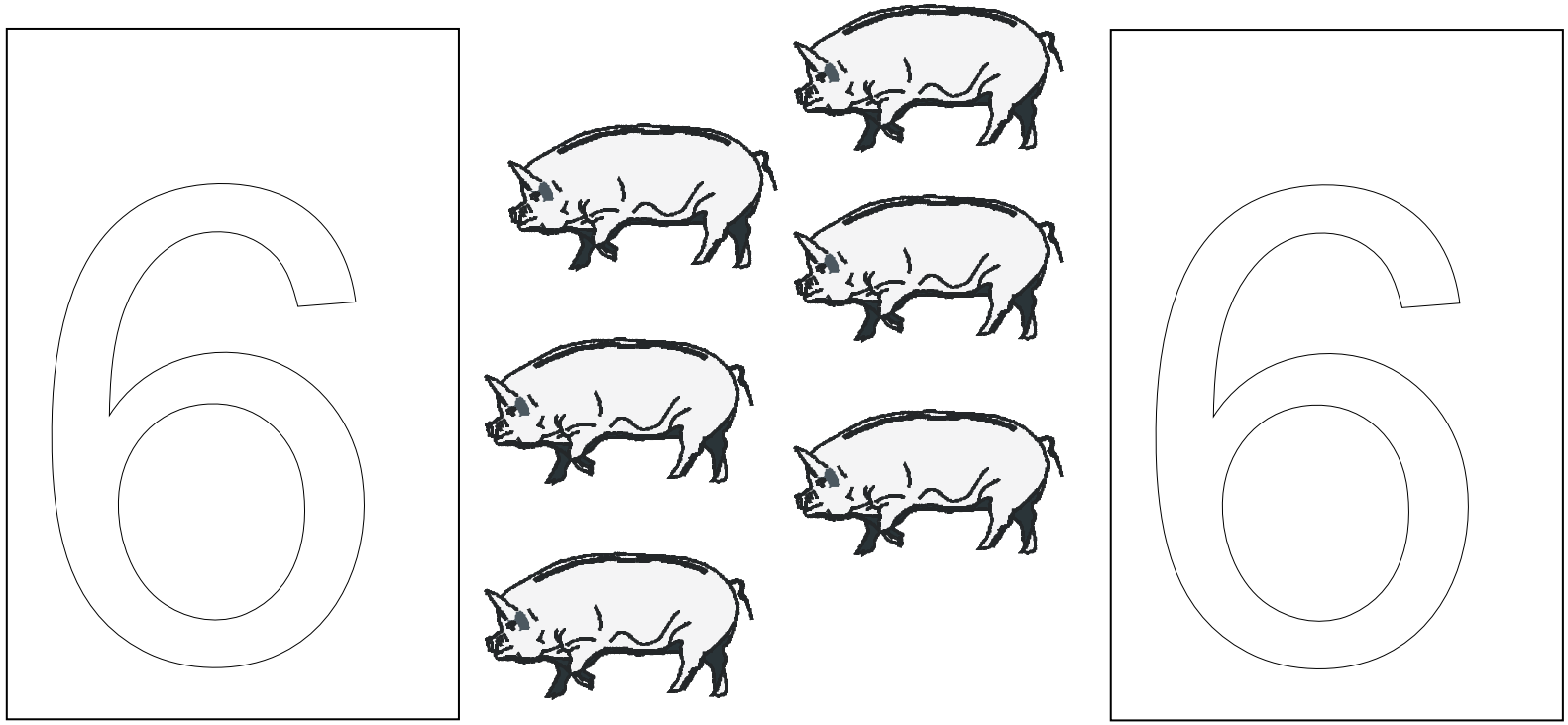

- Picamos el numero 6 Coloreamos.

Nombre: ..... Fecha: .....

Mª Carmen Tabarés. L.A. Rojo

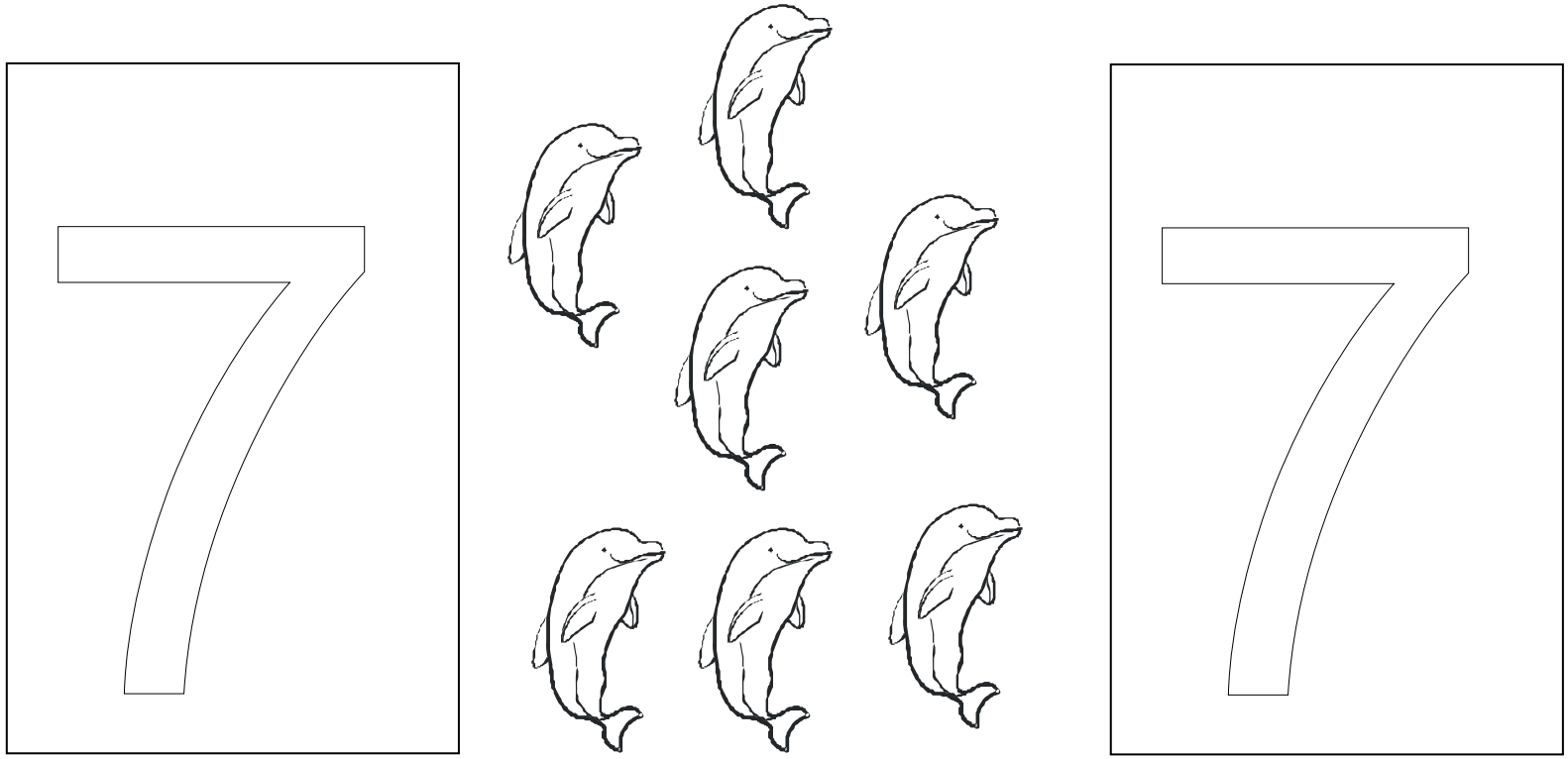

- Picamos el numero 7 Coloreamos.

Nombre: ..... Fecha: .....

Mª Carmen Tabarés. L.A. Rojo

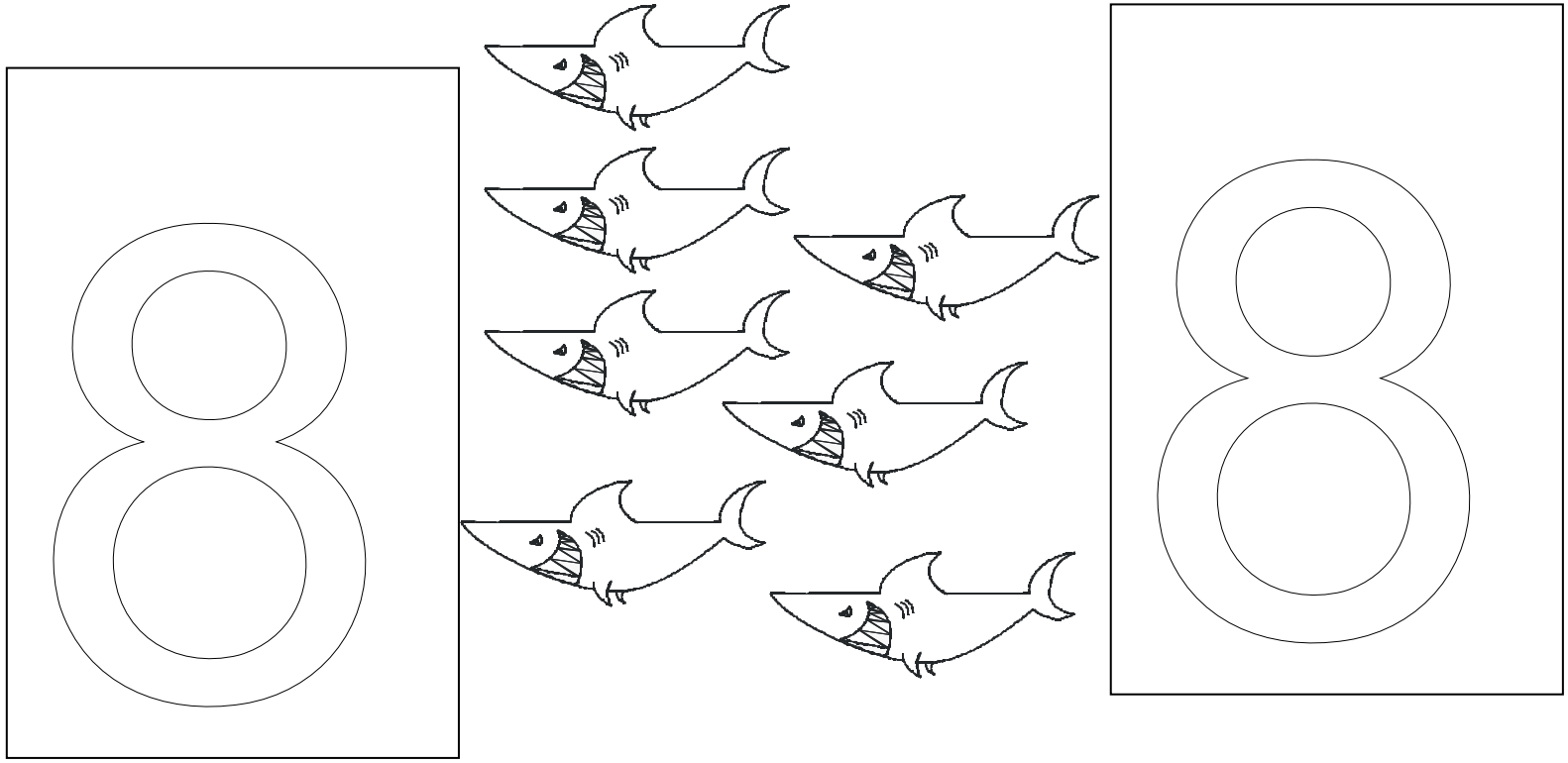

- Picamos el numero 8 Coloreamos.

Nombre: ..... Fecha: .....

Mª Carmen Tabarés. L.A. Rojo

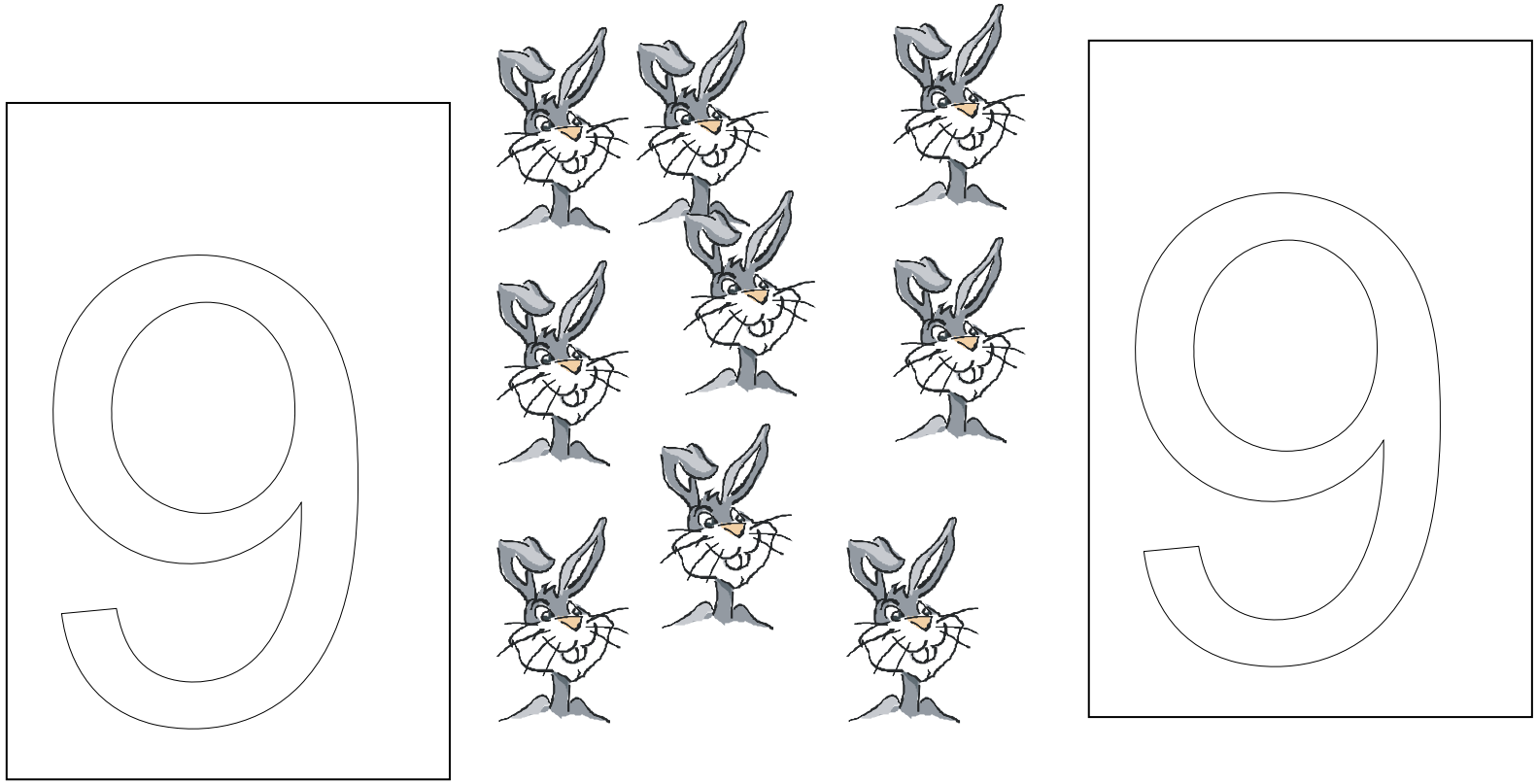

- Picamos el numero 9 Coloreamos.

Nombre: ..... Fecha: .....

Mª Carmen Tabarés. L.A. Rojo

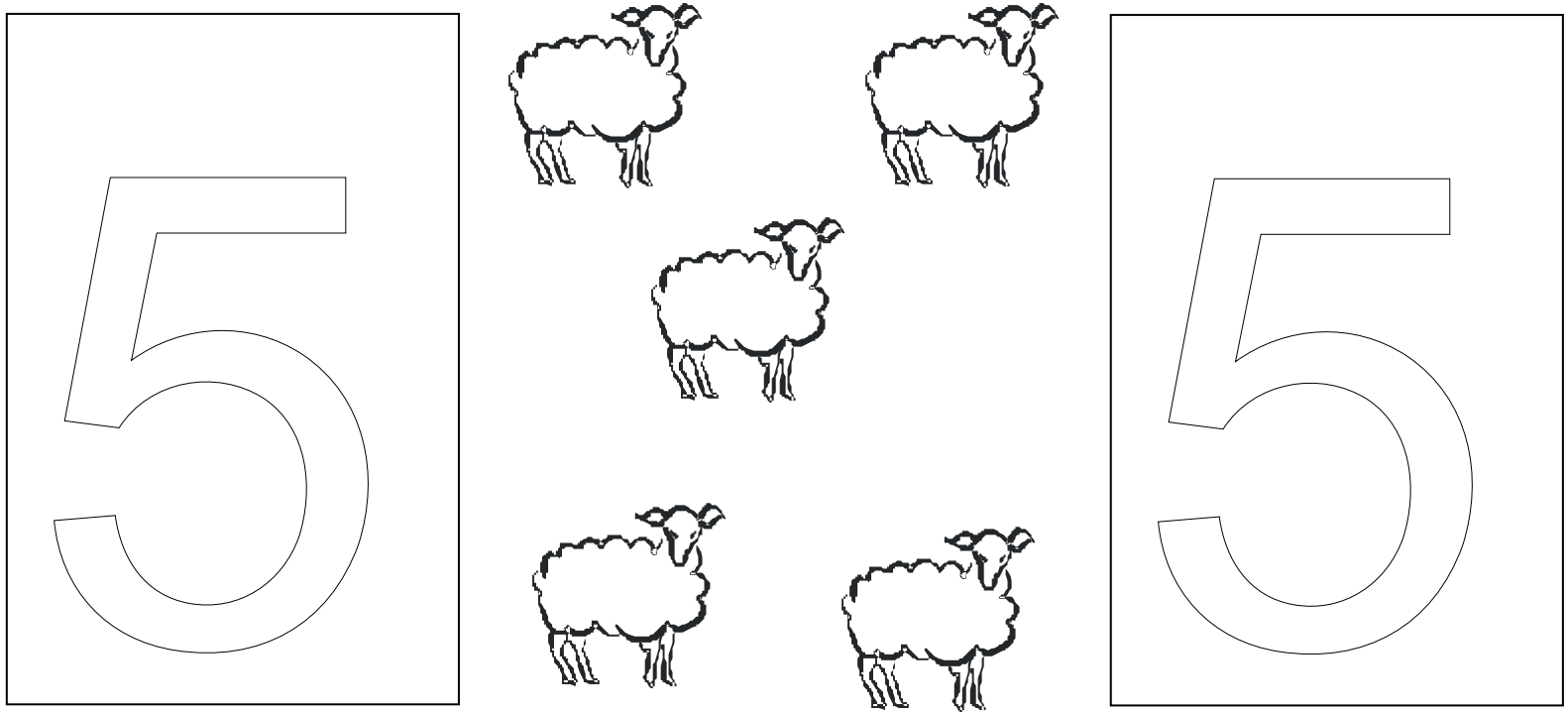

- Picamos el numero 5 Coloreamos.

Nombre: ..... Fecha: .....

Mª Carmen Tabarés. L.A. Rojo

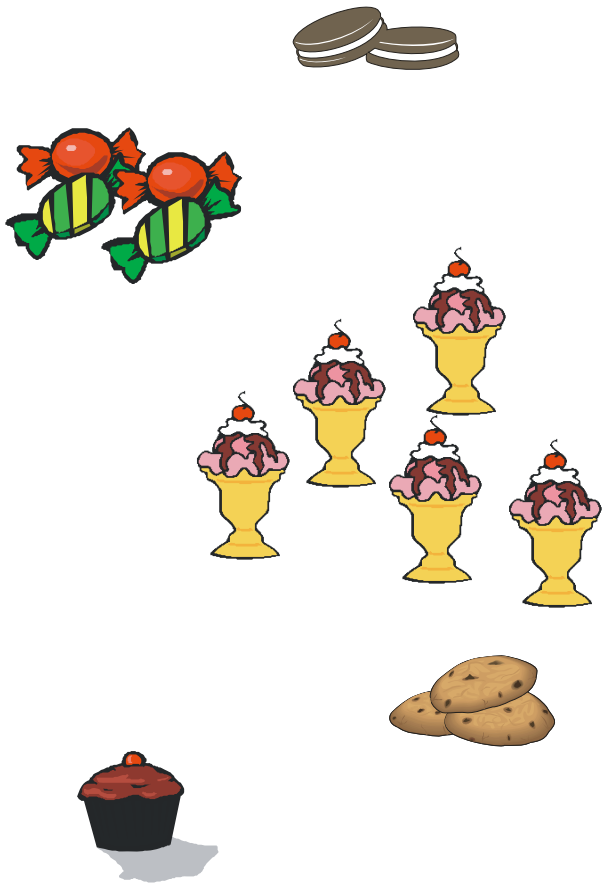

- Relaciona cada número con su cantidad.

1

2

3

4

5

Nombre: ..... Fecha: .....

Mª Carmen Tabarés. L.A. Rojo

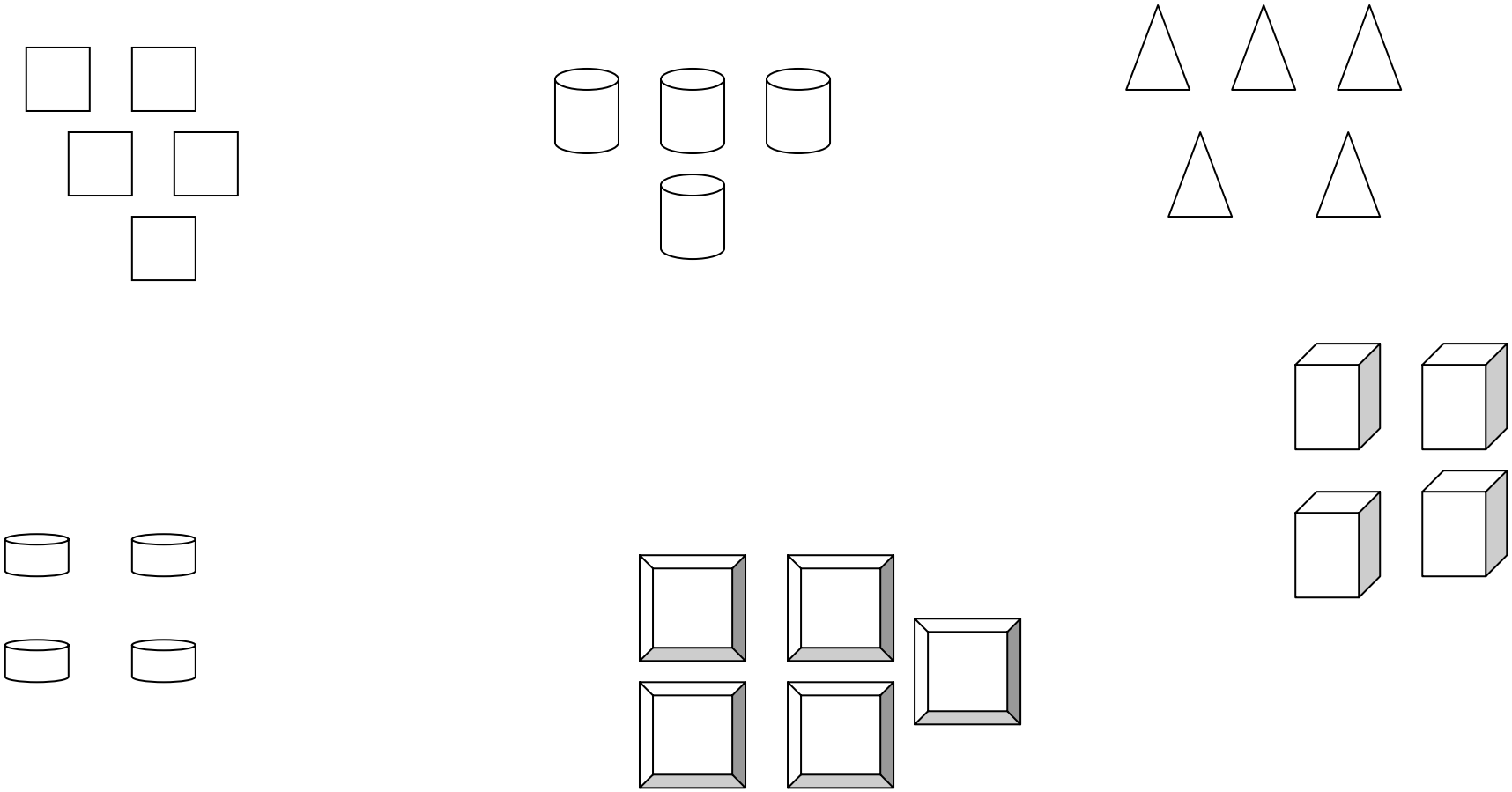

- Une los elementos que tienen la misma cantidad:

Nombre: ..... Fecha: .....

Mª Carmen Tabarés. L.A. Rojo

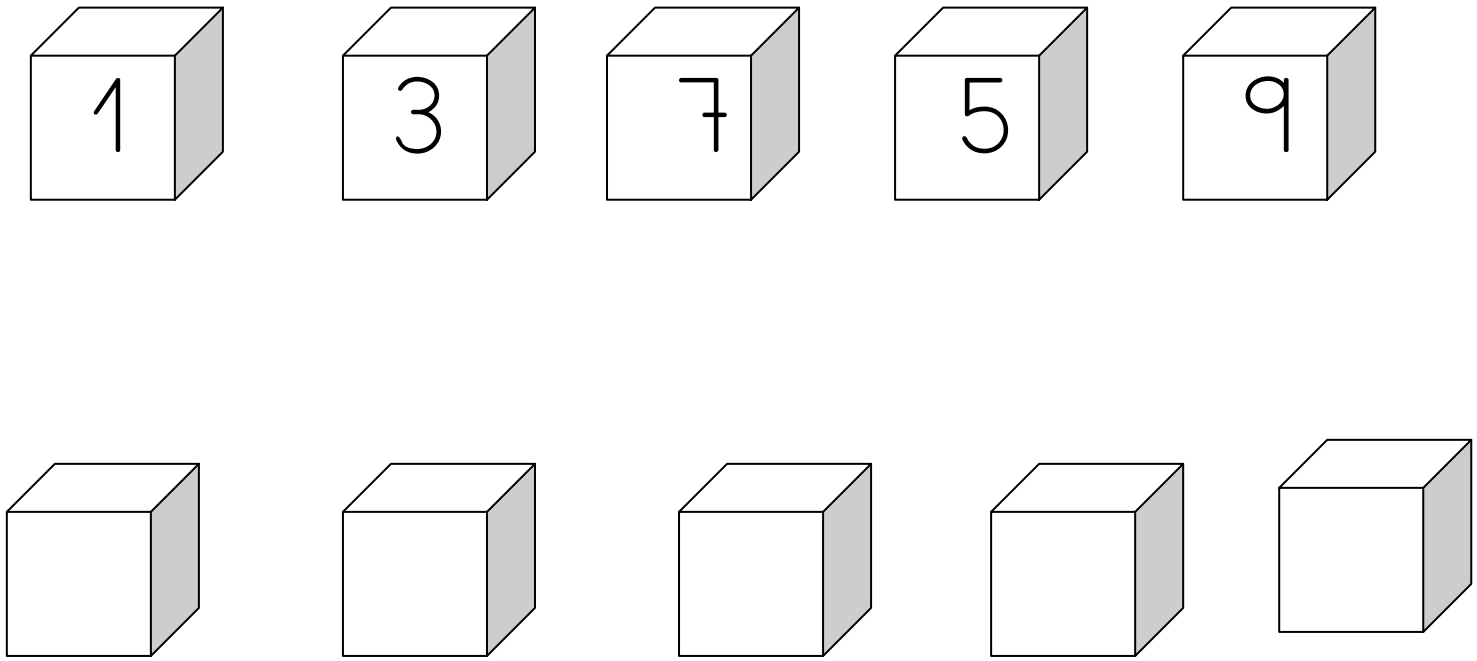

- Ordena de menor a mayor:

Nombre: ..... Fecha: .....

Mª Carmen Tabarés. L.A. Rojo

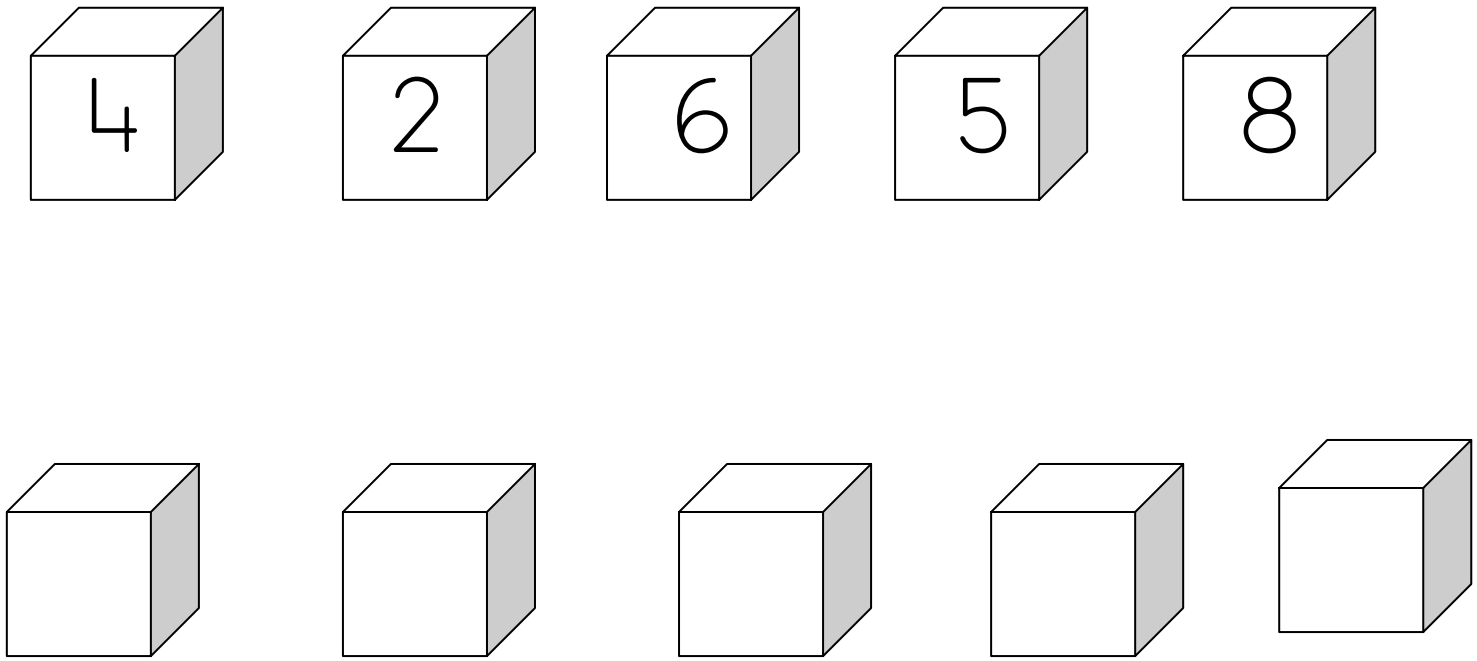

- Ordena de menor a mayor:

Nombre: ..... Fecha: .....

Mª Carmen Tabarés. L.A. Rojo

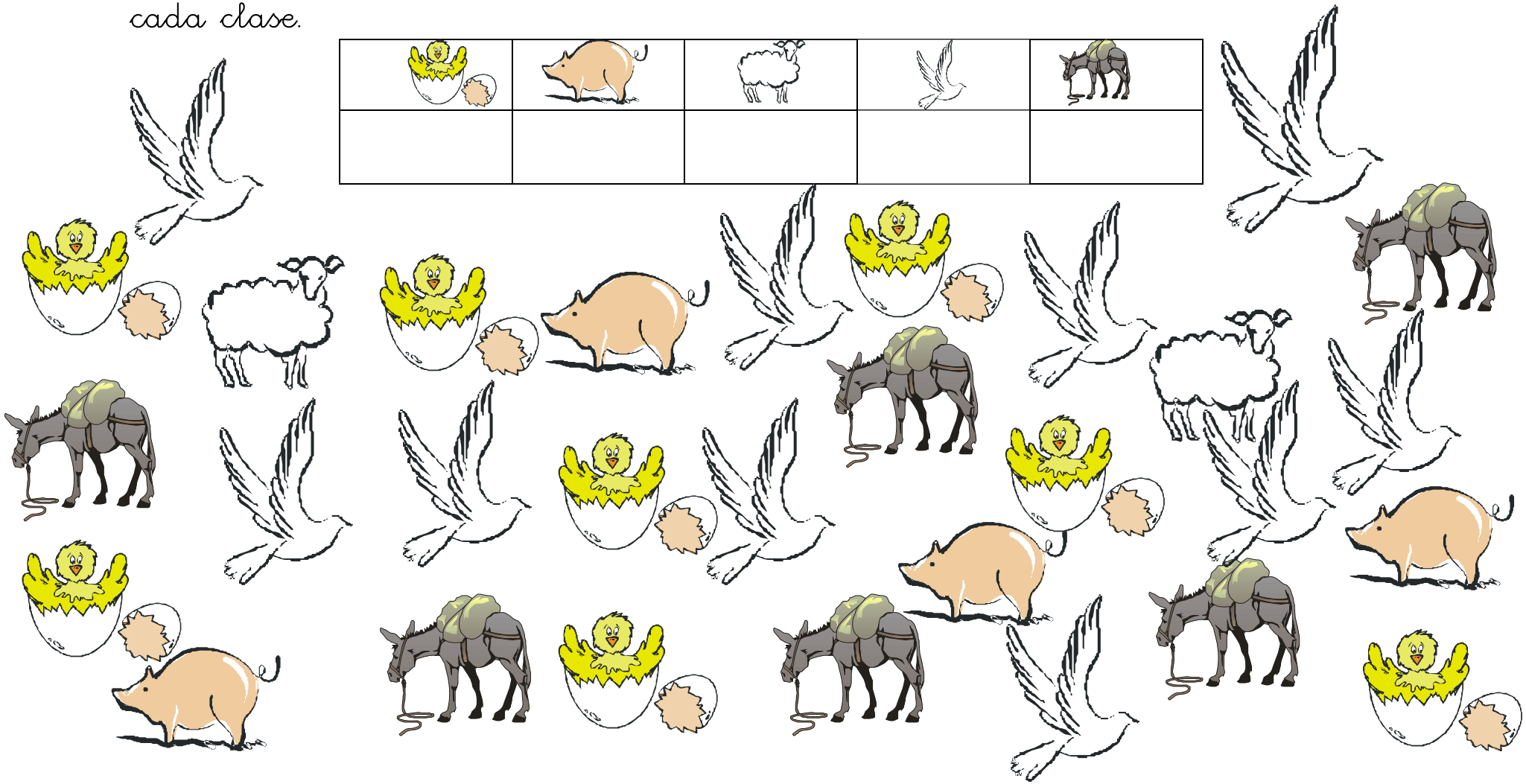

- Cuenta y anota en la casilla correspondiente cuántos animales hay de cada clase.

Nombre: ..... Fecha: .....

Mª Carmen Tabarés. L.A. Rojo

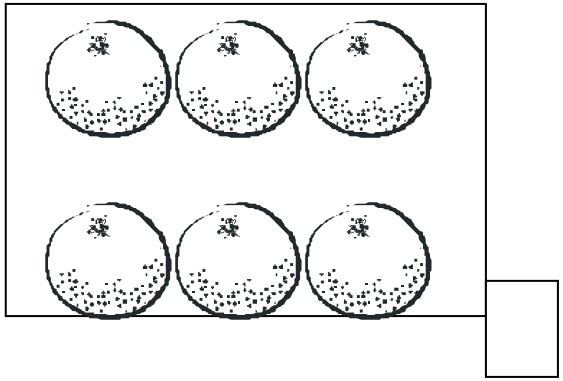

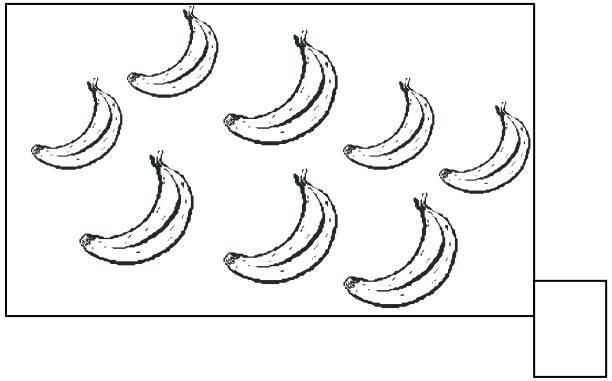

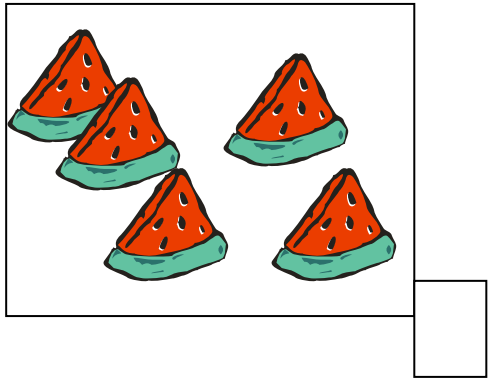

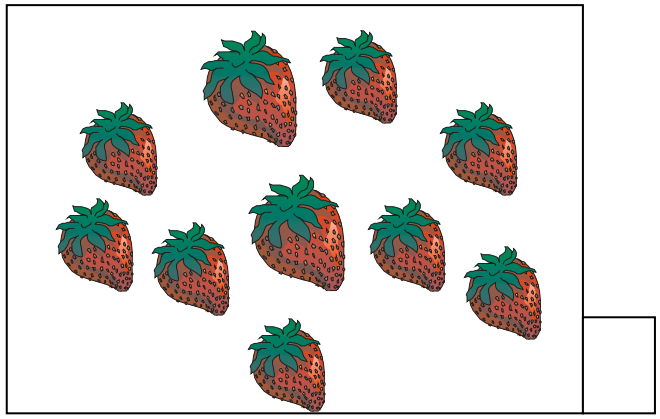

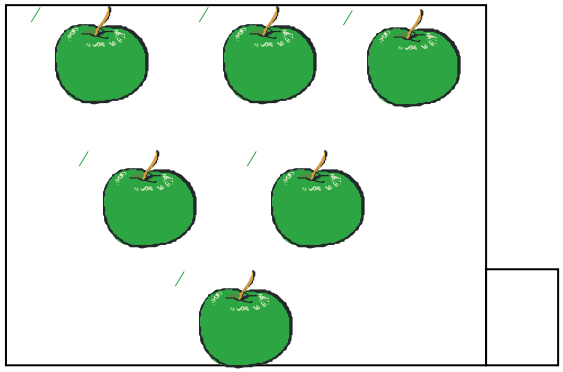

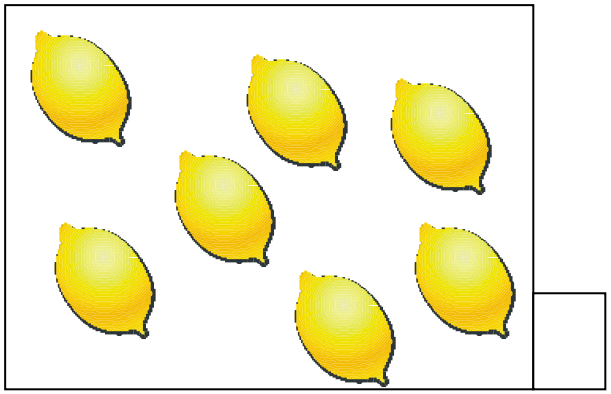

- Cuenta y escribe su número.

Nombre: ..... Fecha: .....

Mª Carmen Tabarés. L.A. Rojo

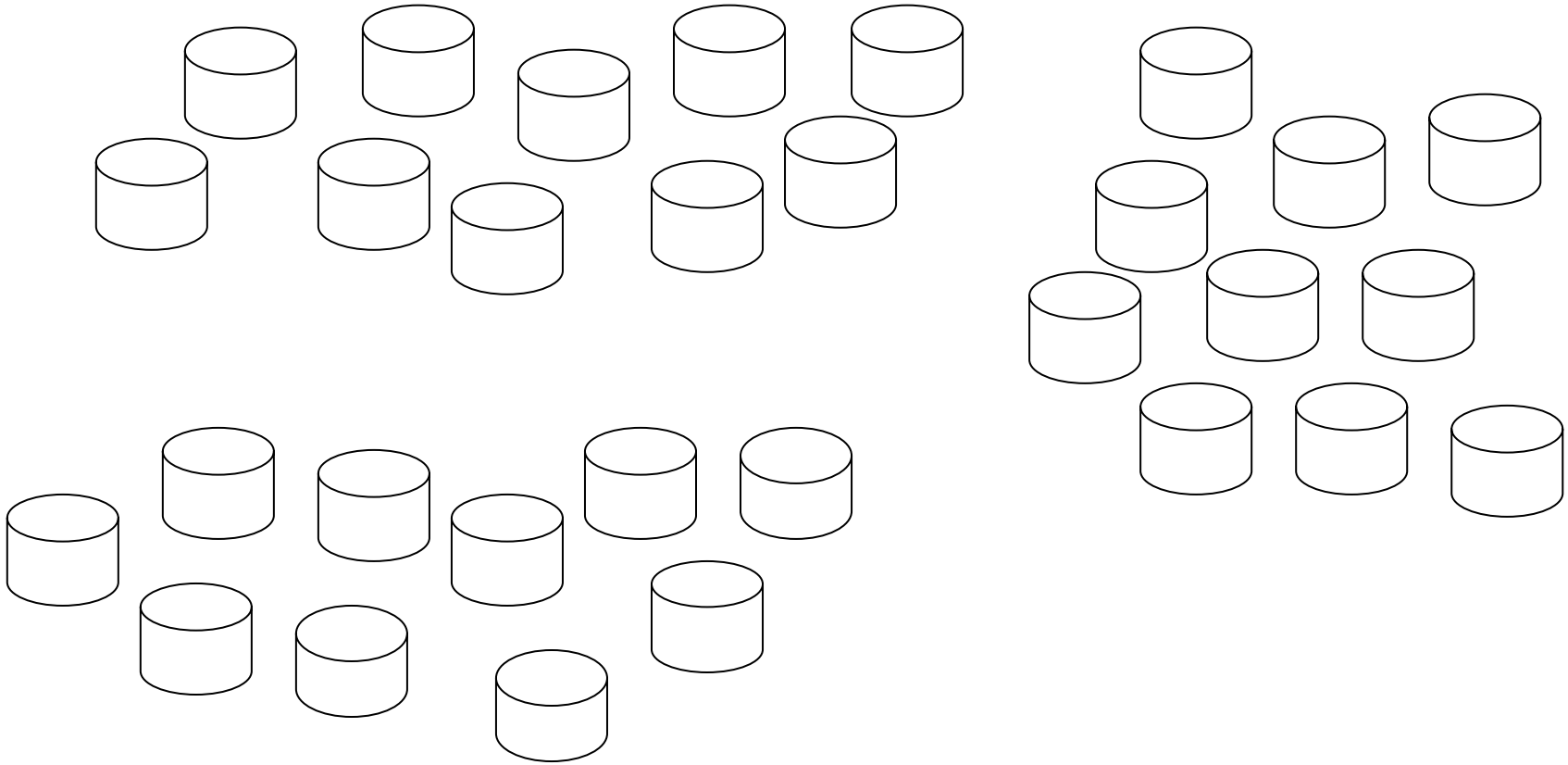

- Agrupa de 10 en 10. Rodea con una línea. **10 = decena**

Nombre: ..... Fecha: .....

Mª Carmen Tabarés. L.A. Rojo

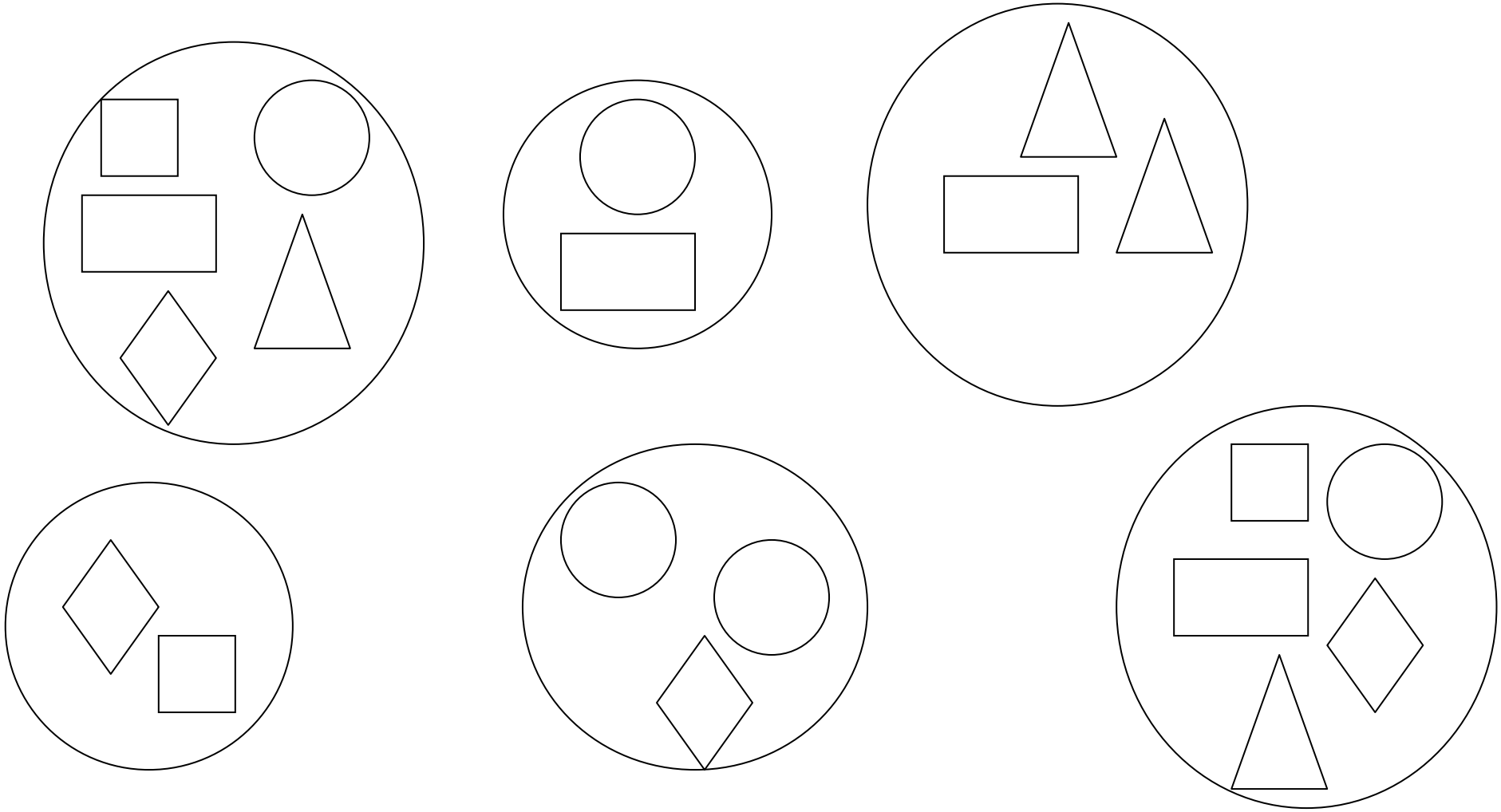

- Une los grupos que tienen igual número de figuras.

Nombre: ..... Fecha: .....

Mª Carmen Tabarés. L.A. Rojo

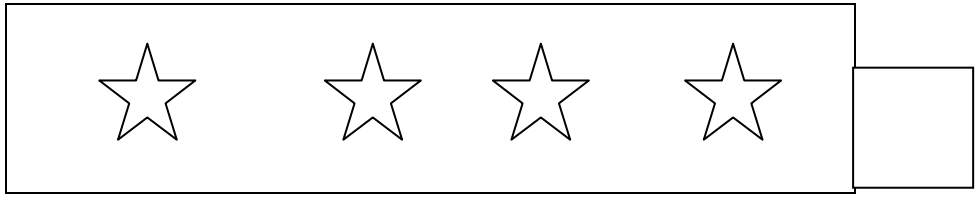

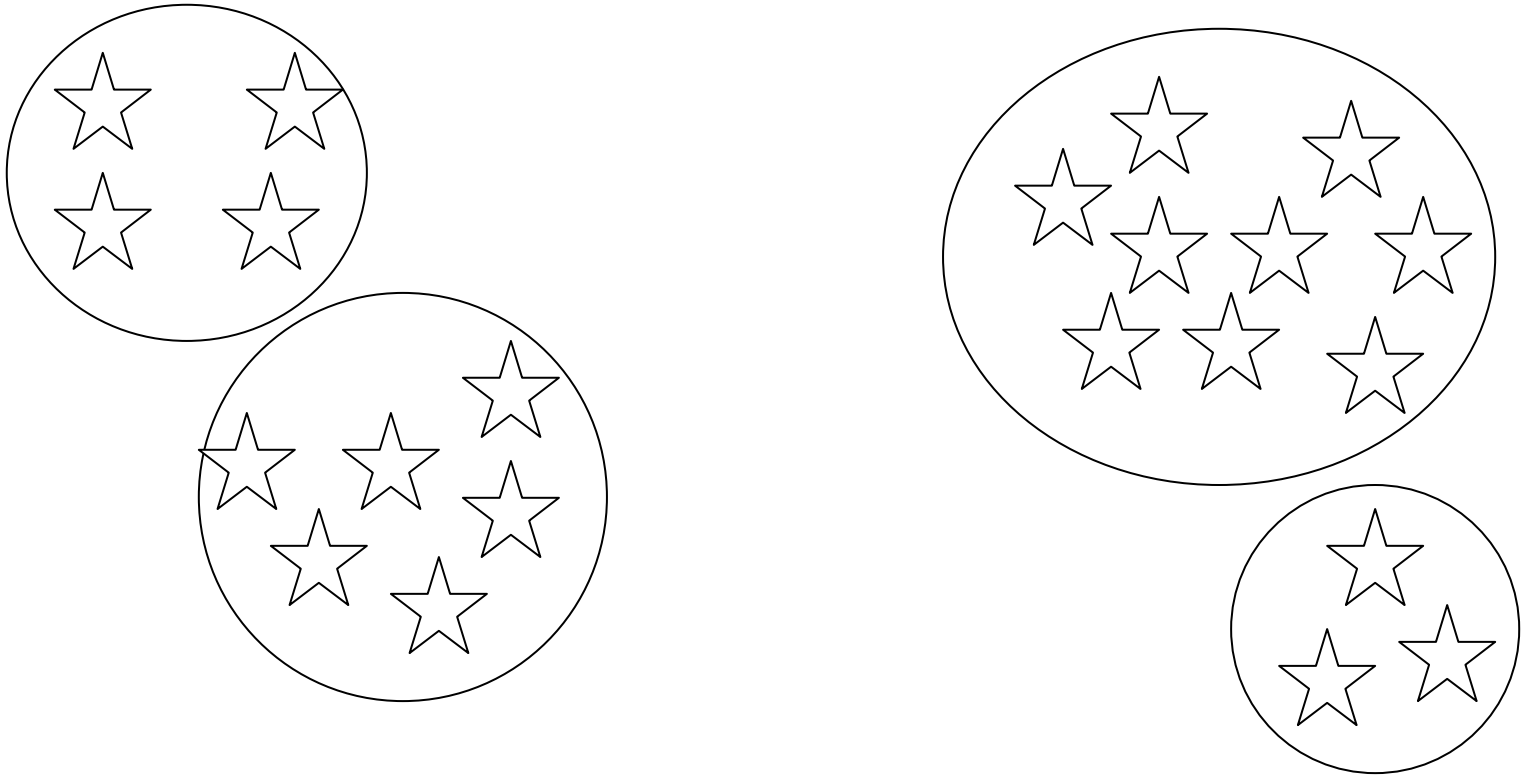

- Colorea el grupo que tiene más estrellas que estas.

Nombre: ..... Fecha: .....

Mª Carmen Tabarés. L.A. Rojo

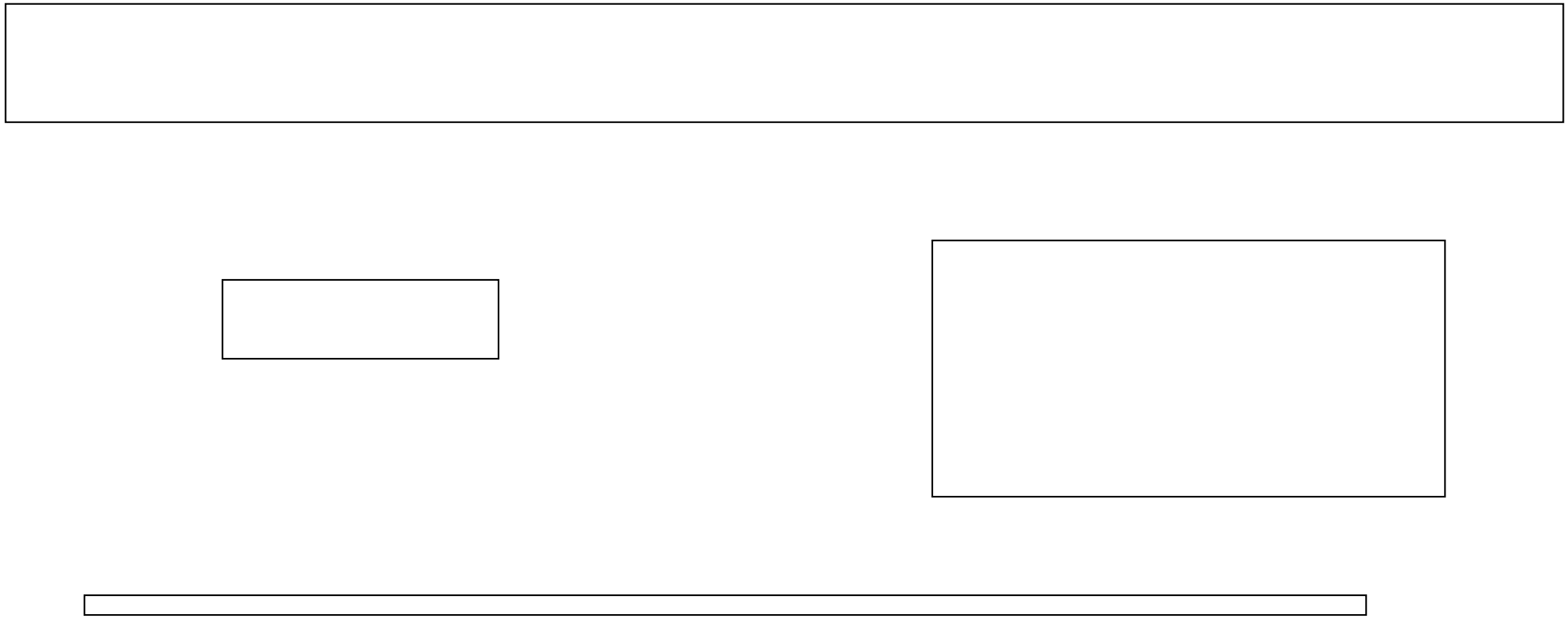

- Colorea las figuras de este modo:

Largo: azul Corto: amarillo Ancho: verde Estrecho: rojo

Nombre: ..... Fecha: .....

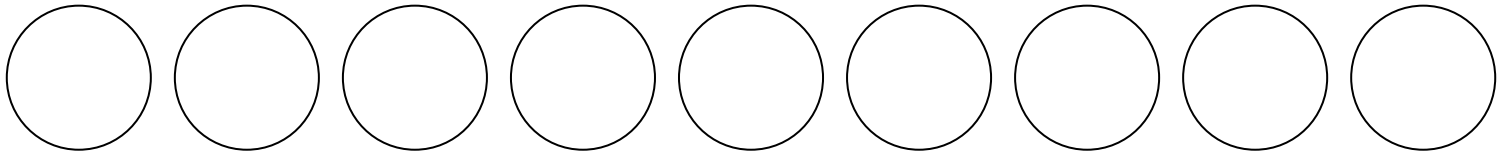

- Colorea 5 círculos rojos y 4 de azul. ¿Cuántos círculos hay?

5 y 4 son .....

5 + 4 = ...

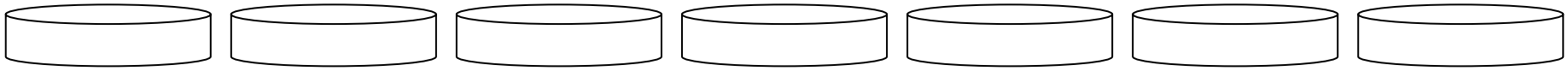

- .Colorea 3cajas marrón y 4 verde. ¿Cuántas cajas hay?.

3 y 4 son .....

3 + 4 = ...

Nombre: ..... Fecha: .....

Mª Carmen Tabarés. L.A. Rojo

- Sumamos:

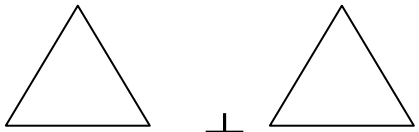 + = ...

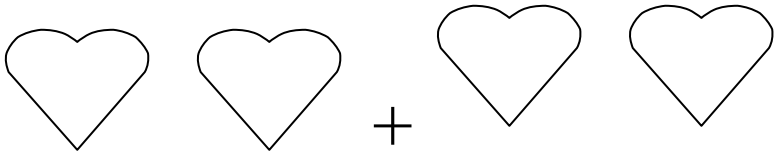 + = ...

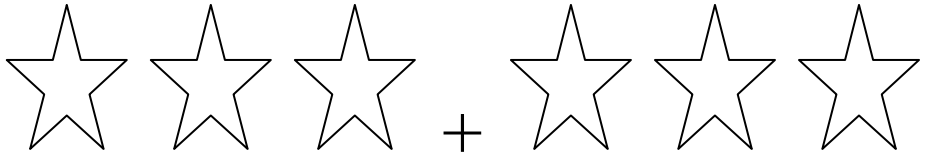 + = ...

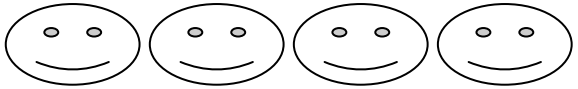 + 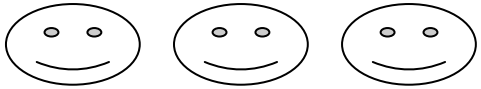 = ...

Nombre: ..... Fecha: .....

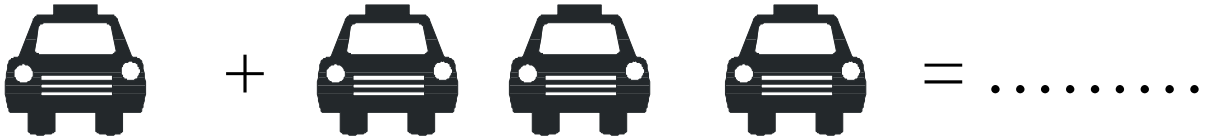

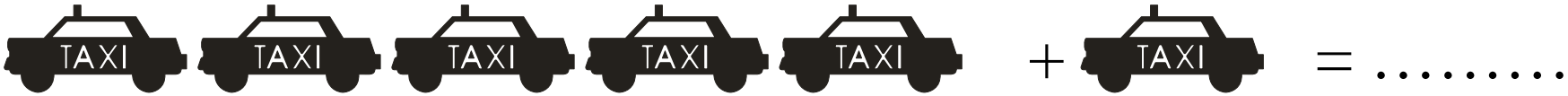

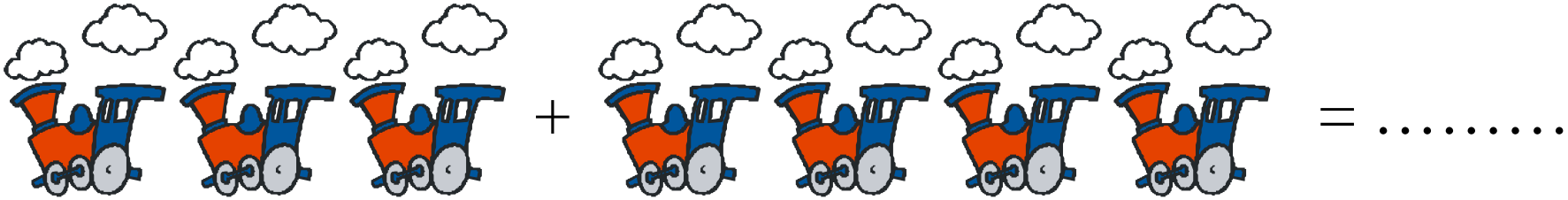

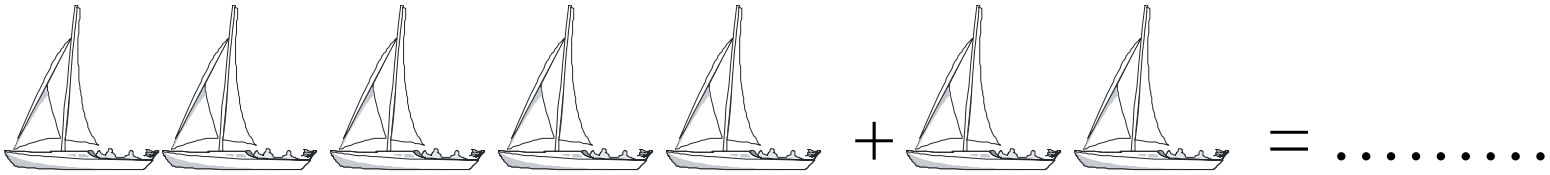

- Sumamos:

Nombre: ..... Fecha: .....

Mª Carmen Tabarés. L.A. Rojo

- Rodea el número mayor.

1 2	8 7	4 5
5 4	6 5	1 3
8 5	4 2	5 2
8 3	4 3	6 4
3 2	9 0	8 7

Nombre: ..... Fecha: .....

Mª Carmen Tabarés. L.A. Rojo

- Rodea el número mayor.

10 12	18 17	14 15
15 14	16 15	11 13
8 15	14 12	15 12
8 13	14 13	16 14
13 12	19 10	18 17

Nombre: ..... Fecha: .....

Mª Carmen Tabarés. L.A. Rojo

- Escribe los números que faltan en estas series.

10	11		13		15

7		9	10		12

8	9		11		13

10		12		14	

Nombre: ..... Fecha: .....

Mª Carmen Tabarés. L.A. Rojo

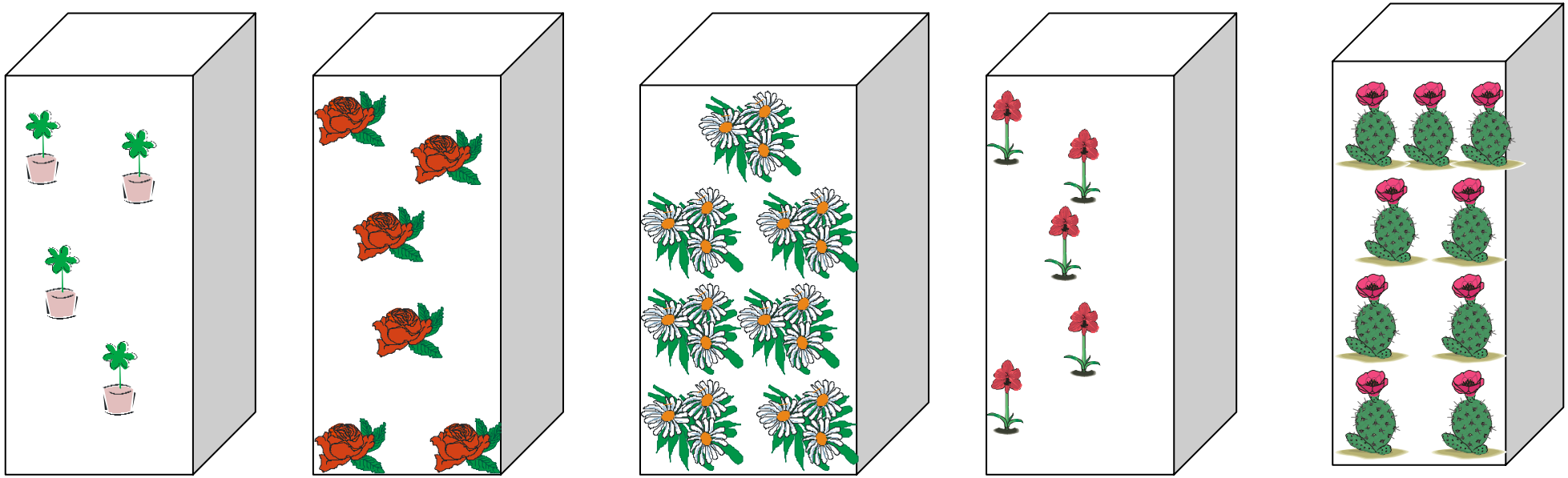

- Cuenta y pon el número de flores qué hay en cada caja.

Nombre: ..... Fecha: .....

Mª Carmen Tabarés. L.A. Rojo

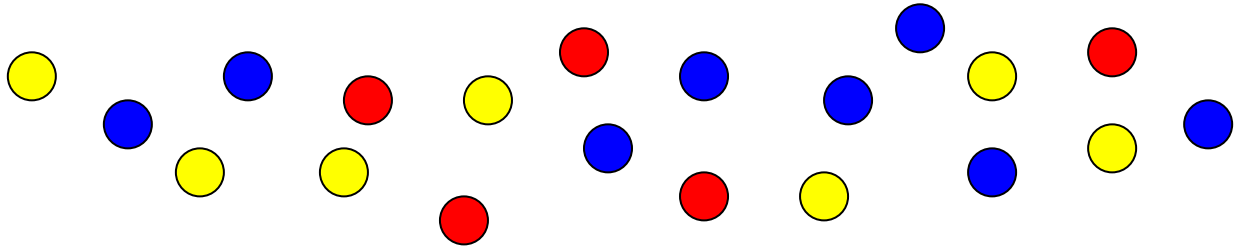

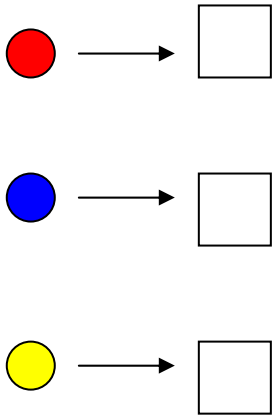

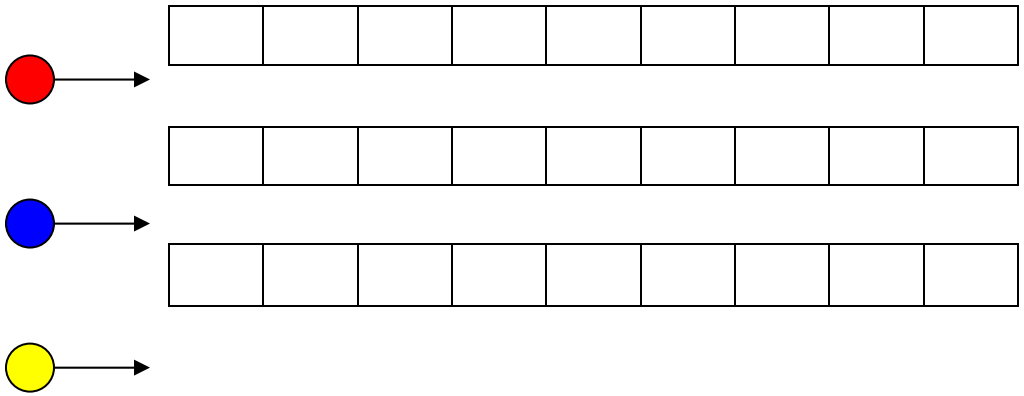

- ¿Cuántas bolas hay de cada color?. Escribe su número y colorea tantos cuadrados como bolas cuentes.

Nombre: ..... Fecha: .....

- Escribe los números que faltan en estas series.

0		2		4		6		8	

	1		3		5		7		9

Nombre: ..... Fecha: .....

Mª Carmen Tabarés. L.A. Rojo

- Pon el número qué corresponde y cuenta el total.

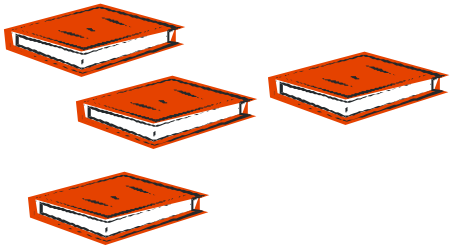

y

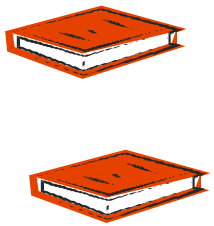

son

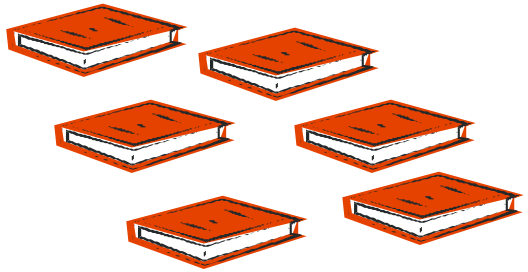

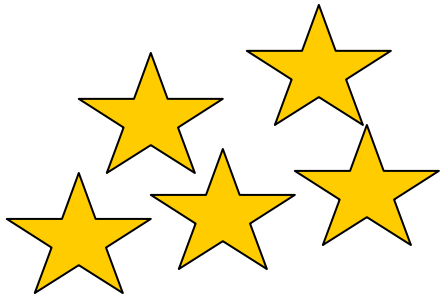

y

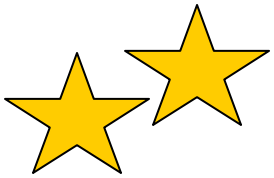

son

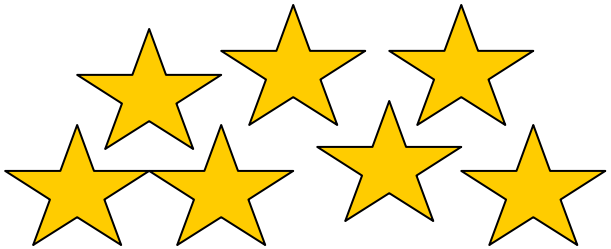

Nombre: ..... Fecha: .....

- Pon el número qué corresponde y cuenta el total

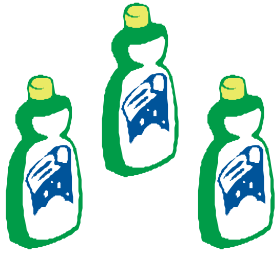

y

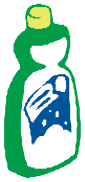

son

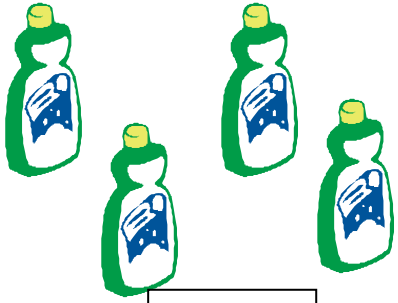

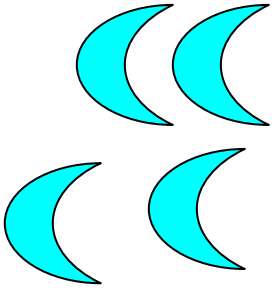

y

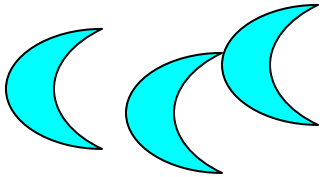

son

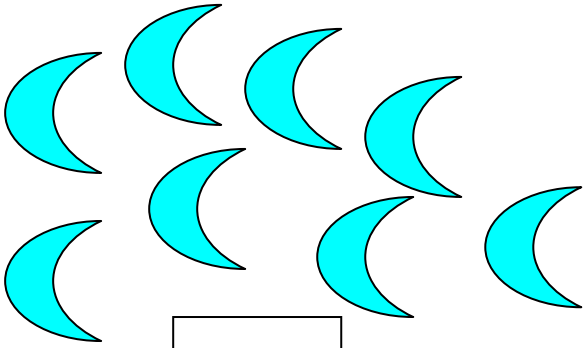

Nombre: ..... Fecha: .....

¿Cuántos hay?.

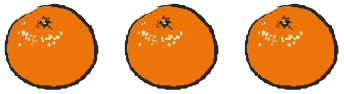

..... 1 - 2 - .....

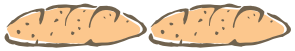

..... 1 - .....

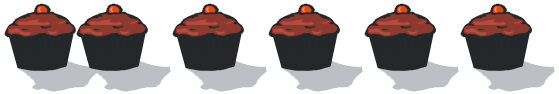

..... 1 - 2 - 3 - ..... - ..... - .....

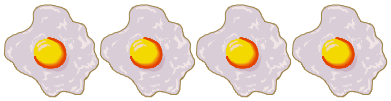

..... 1 - 2 - ..... - .....

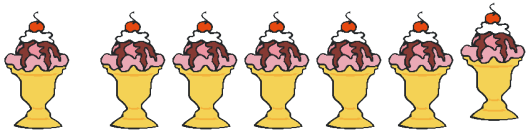

..... 1 - 2 - 3 - 4 - ..... - ..... - .....

Nombre: ..... Fecha: .....

Mª Carmen Tabarés. L.A. Rojo

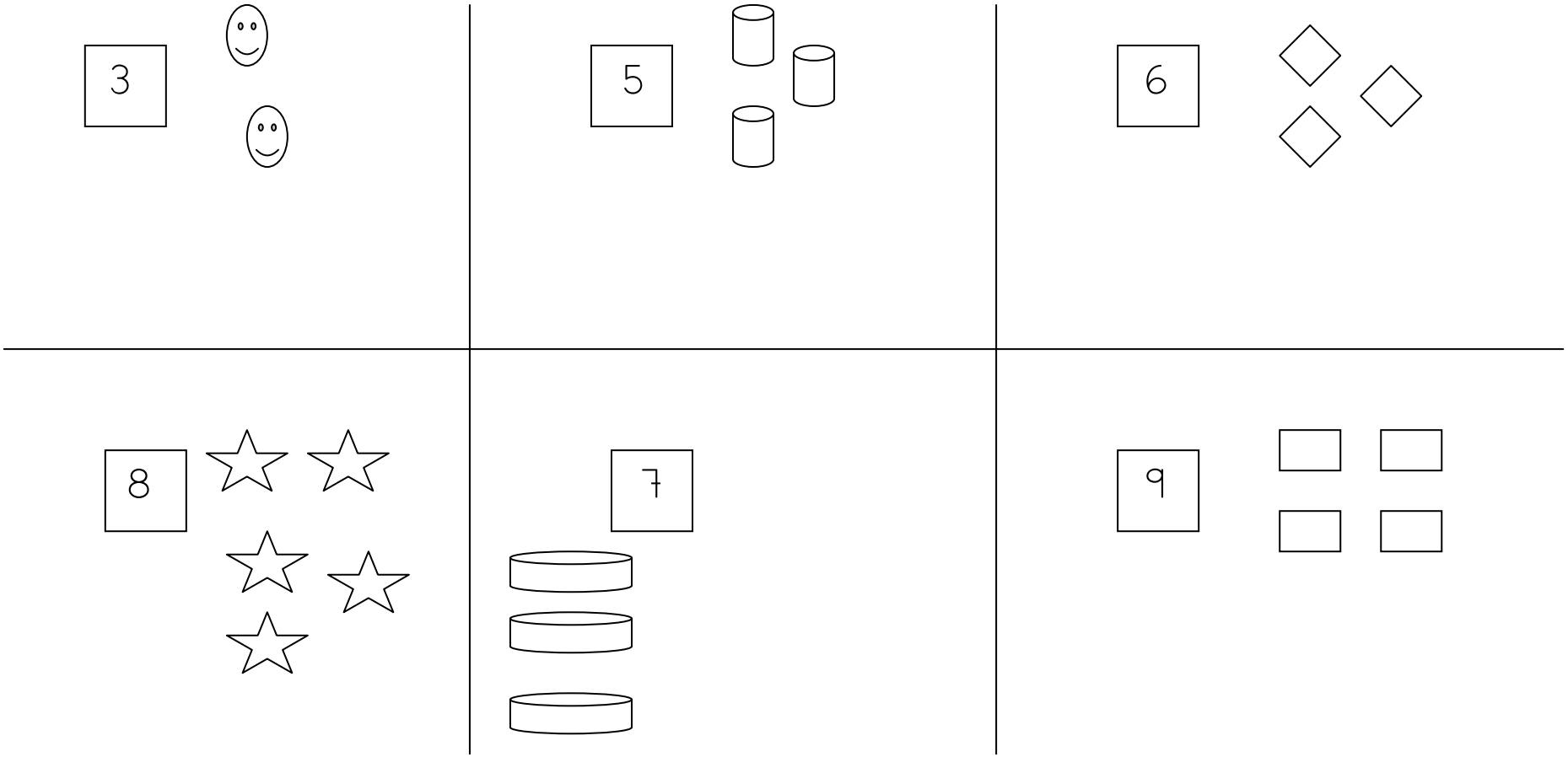

- Pega tantos gomets como objetos taltan.

Nombre: ..... Fecha: .....

Mª Carmen Tabarés. L.A. Rojo

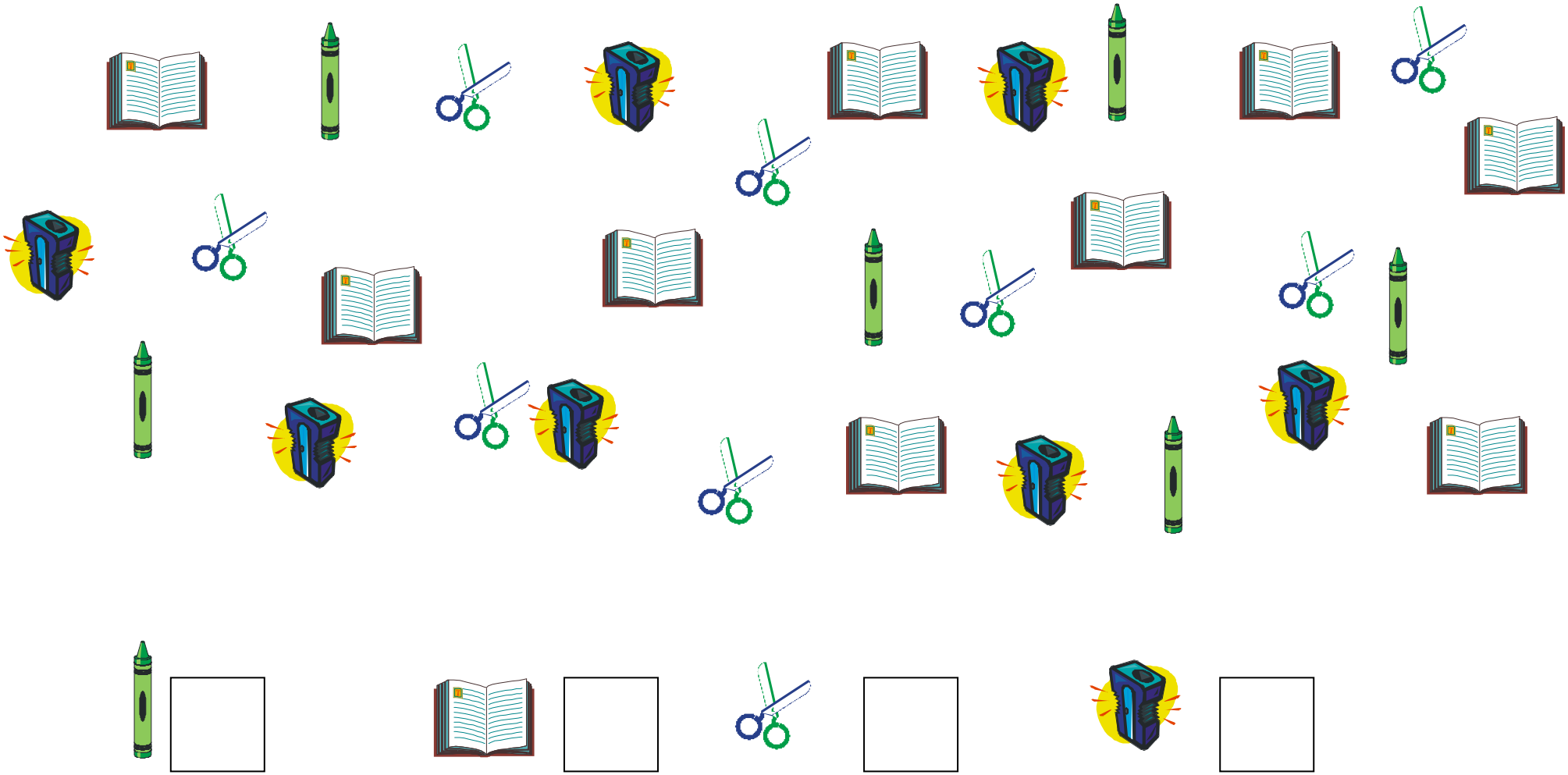

- ¿Cuántos hay?.

Nombre: ..... Fecha: .....

Mª Carmen Tabarés. L.A. Rojo

- Completa la serie.

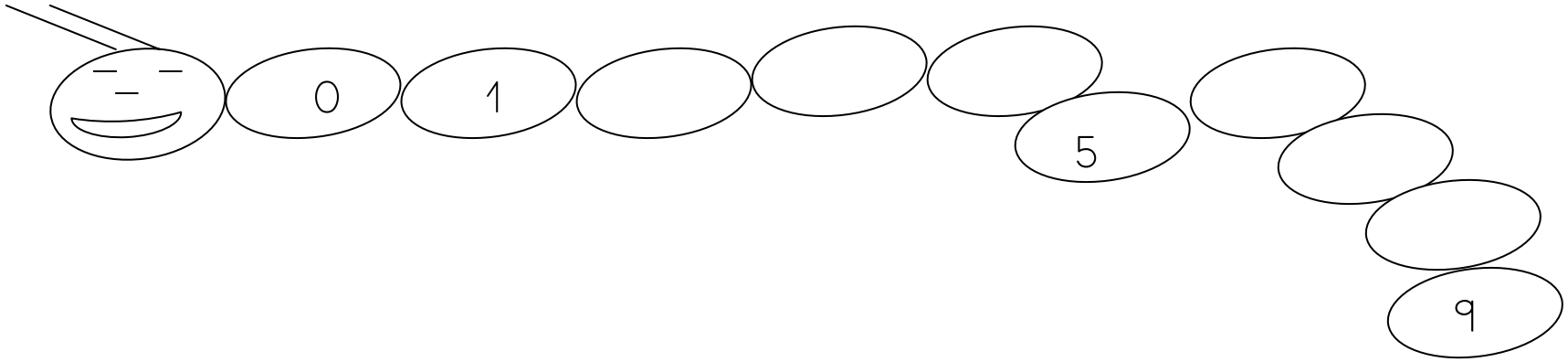

- Completa la serie decreciente

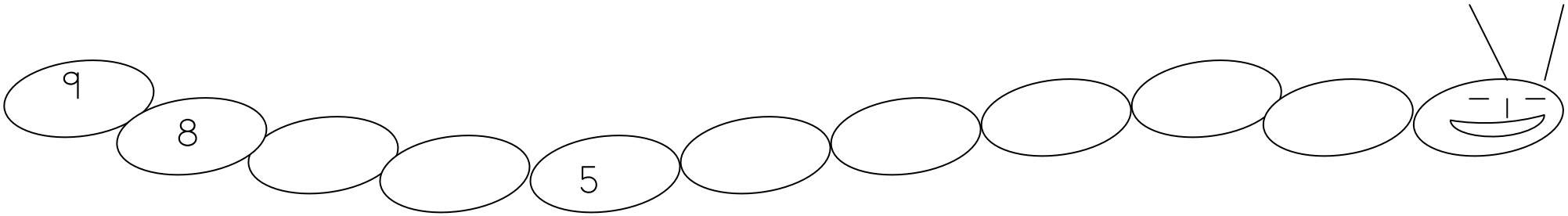

Nombre: ..... Fecha: .....

Mª Carmen Tabarés. L.A. Rojo

- Completa con puntos el número indicado.

7	8	6	5
4	7	3	2

6	5	7	9
4	3	5	8

Nombre: ..... Fecha: .....

Mª Carmen Tabarés. L.A. Rojo

- Ordena los números de menor a mayor.

6 4 5 ☐ ☐ ☐

8 7 9 ☐ ☐ ☐

8 2 5 ☐ ☐ ☐

- Ordena los números de mayor a menor.

5 3 7 ☐ ☐ ☐

2 4 1 ☐ ☐ ☐

9 6 8 ☐ ☐ ☐

Nombre: ..... Fecha: .....

Mª Carmen Tabarés. L.A. Rojo

- El 10. Diez.

- Completa la serie.

1		3			6				10

- Completa la serie decreciente.

10				6			3		1

Nombre: ..... Fecha: .....

Mª Carmen Tabarés. L.A. Rojo

- Completa la serie. Del 10 al 19.

10	11									19

- Escribe los números que faltan en cada serie:

	8		10

	4	5	

		11	12

		7	8

Nombre: ..... Fecha: .....

Mª Carmen Tabarés. L.A. Rojo

- Rodea el número mayor.

7 9	12 3	13 17	4 1
10 5	10 15	0 2	5 3

- Relaciona.

1 decena y 3 unidades	15	10 y 7
1 decena y 7 unidades	13	10 y 5
1 decena y 5 unidades	17	10 y 3

Nombre: ..... Fecha: .....

- Escribe el número anterior y el siguiente.

4	5	6
	8	

	9	
	13	

	2	
	7	

	10	
	11	

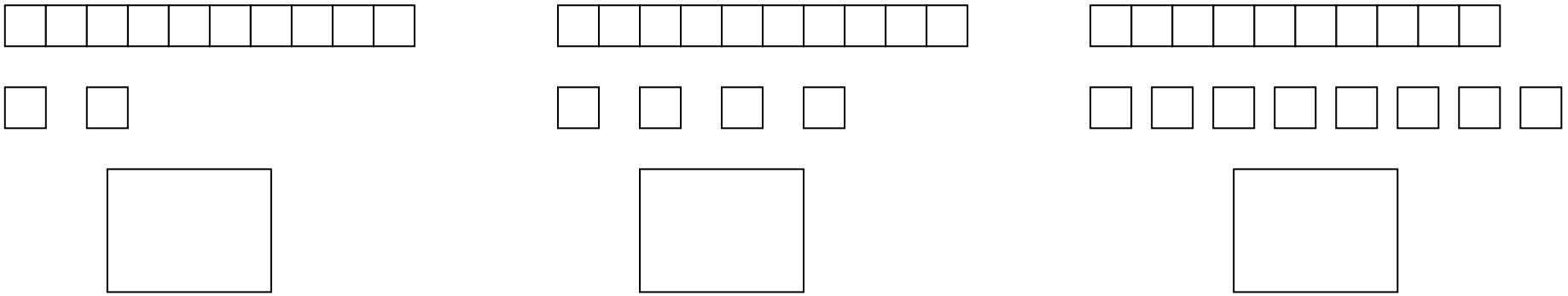

- Escribe el número que corresponde.

Nombre: ..... Fecha: .....

Mª Carmen Tabarés. L.A. Rojo

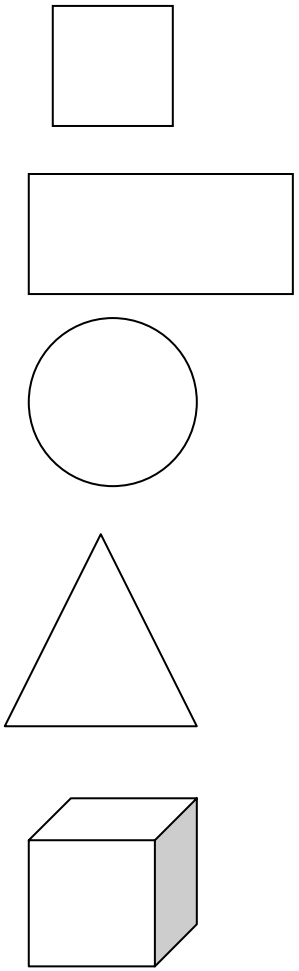

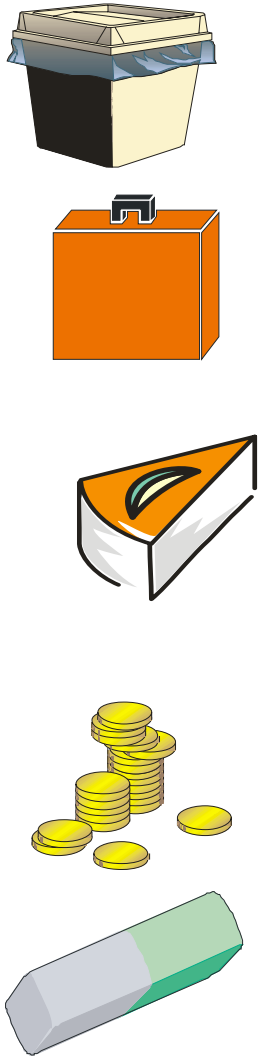

- Une cada figura con el objeto que sirve para dibujarla.

Nombre: ..... Fecha: .....

Mª Carmen Tabarés. L.A. Rojo

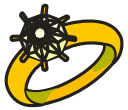

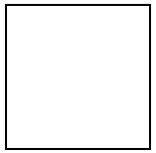

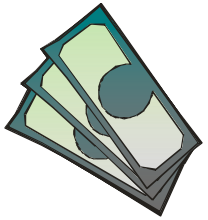

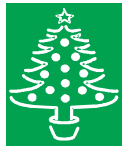

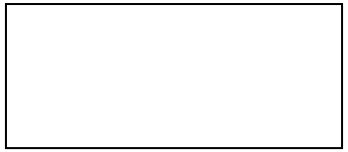

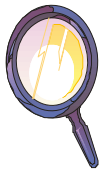

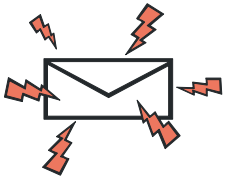

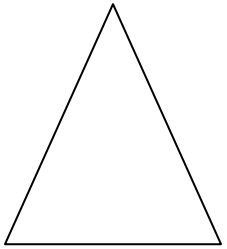

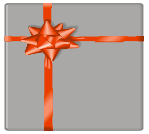

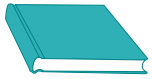

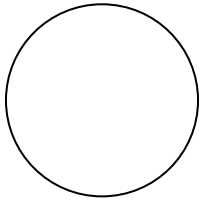

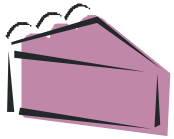

- Une cada figura geométrica con el objeto que tiene la misma forma.
que tiene la misma forma.

Nombre: ..... Fecha: .....

Mª Carmen Tabarés. L.A. Rojo

- Completa:

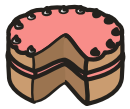 y 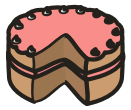 son 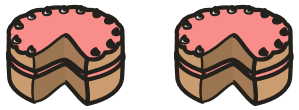

....

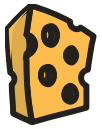 y 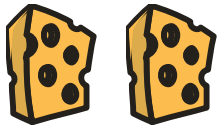 son 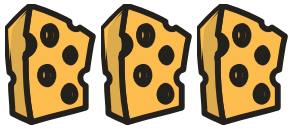

....

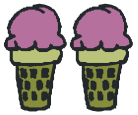 y 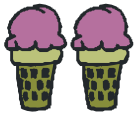 son 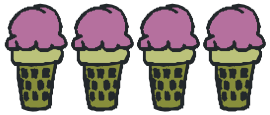

....

Nombre: ..... Fecha: .....

Mª Carmen Tabarés. L.A. Rojo

- Completa:

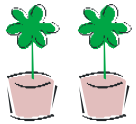 y 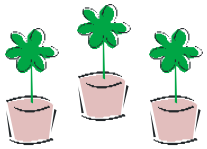 son 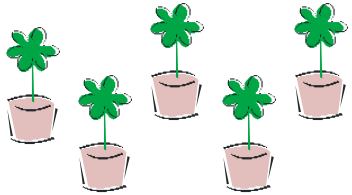

....

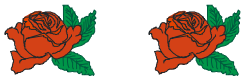 y 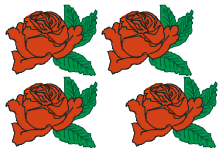 son 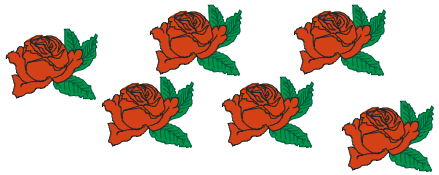

....

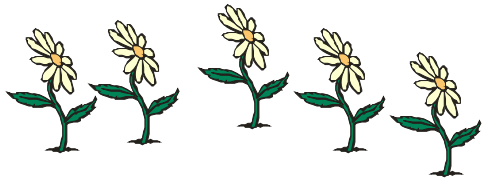 y 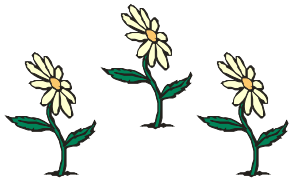 son 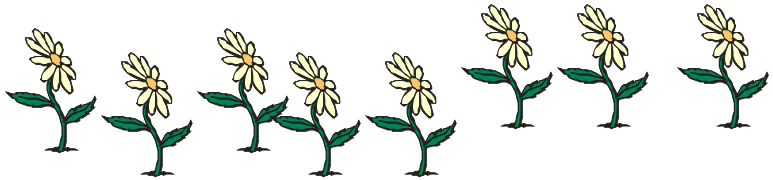

....

Nombre: ..... Fecha: .....

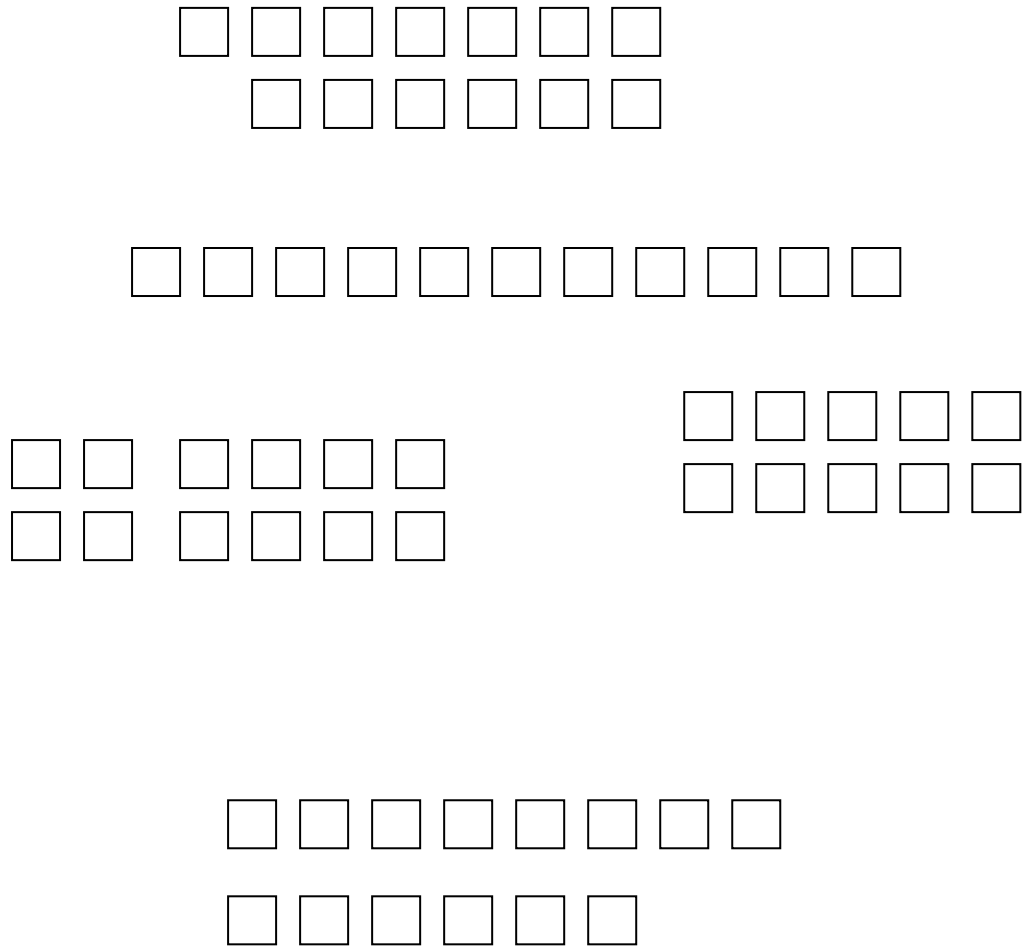

- Relaciona:

10	10 y 2
11	10 y 4
12	10
13	10 y 1
14	10 y 3

Nombre: ..... Fecha: .....

Mª Carmen Tabarés. L.A. Rojo

- Colorea:

0 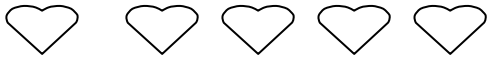

1 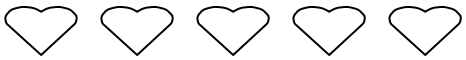

2 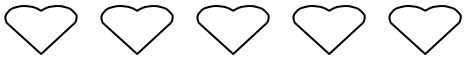

3 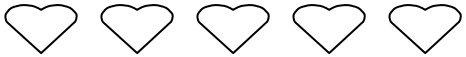

4 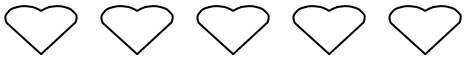

5 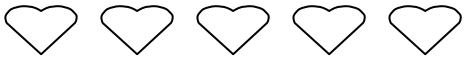

Completa la serie:

0	1				5

Nombre: ..... Fecha: .....

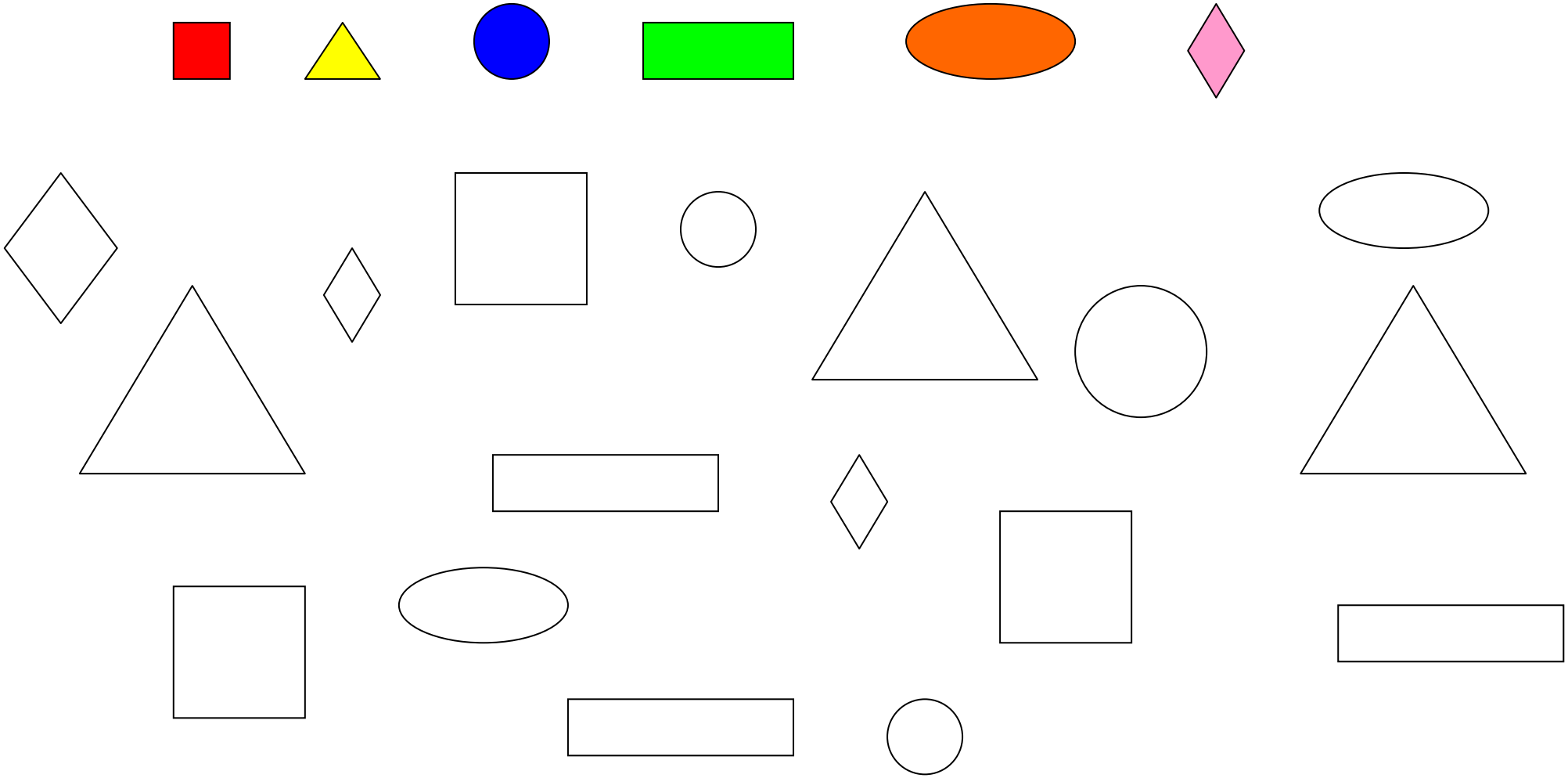

- Formas gométricas. Colorea

Nombre: ..... Fecha: .....

Mª Carmen Tabarés. L.A. Rojo

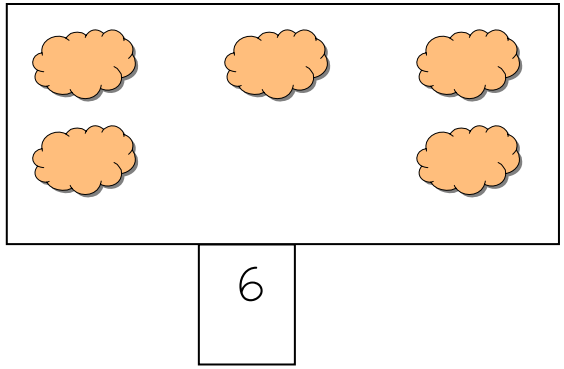

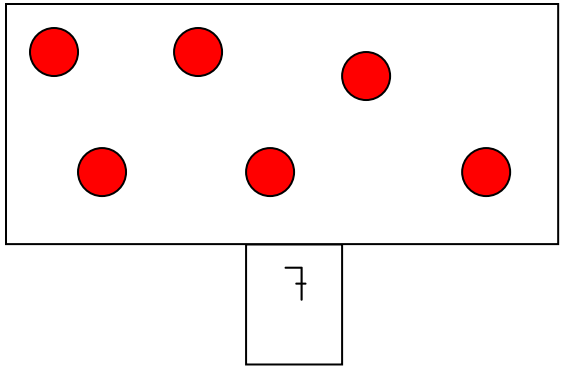

- Números 6 y 7.

Completa cada grupo:

- Completa la serie:

0							7

Nombre: ..... Fecha: .....

Mª Carmen Tabarés. L.A. Rojo

- Numeros 8 y 9.

Completa cada grupo.

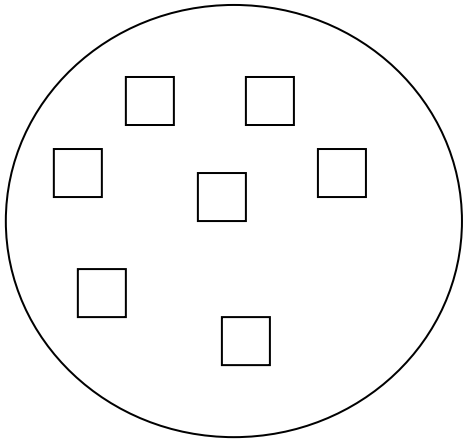

8

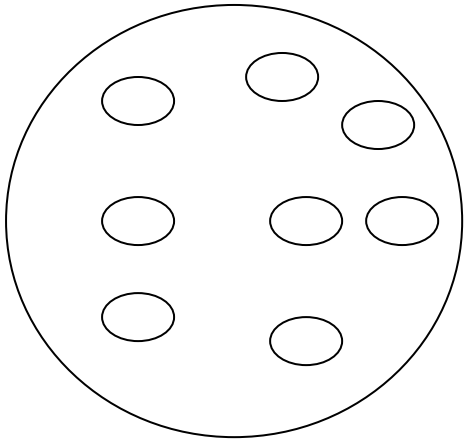

9

Completa estas series:

0					5				9

Nombre: ..... Fecha: .....

- Escribe los números que faltan:

3		5	

	7		9

2		4	

0		2	

5			8

6			9

Nombre: ..... Fecha: .....

Mª Carmen Tabarés. L.A. Rojo

- Más que, menos que:

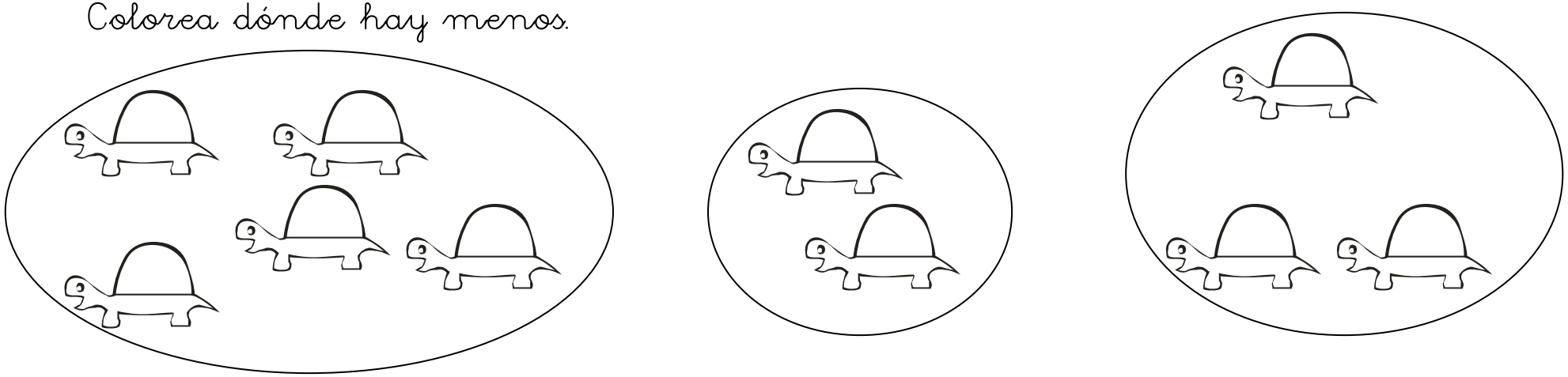

Colorea dónde hay menos.

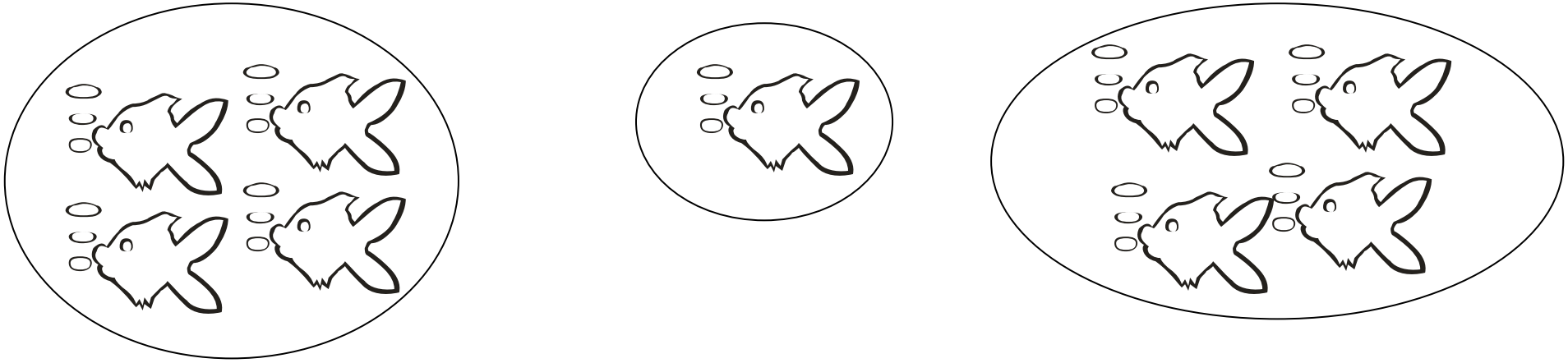

Colorea dónde hay más:

Nombre: ..... Fecha: .....

Mª Carmen Tabarés. L.A. Rojo

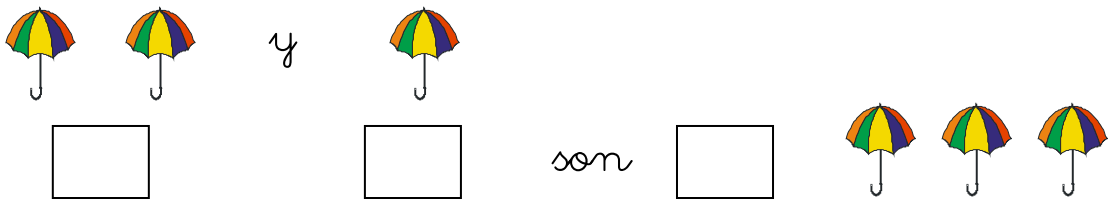

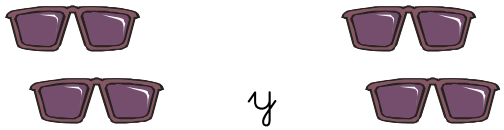

- Cuenta y completa:

y

son

y

son

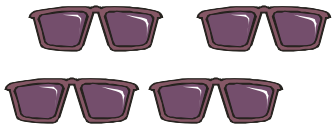

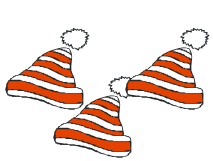

y

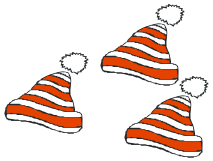

son

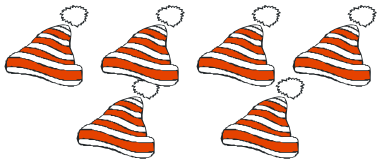

Nombre: ..... Fecha: .....

Mª Carmen Tabarés. L.A. Rojo

- Cuenta y completa:

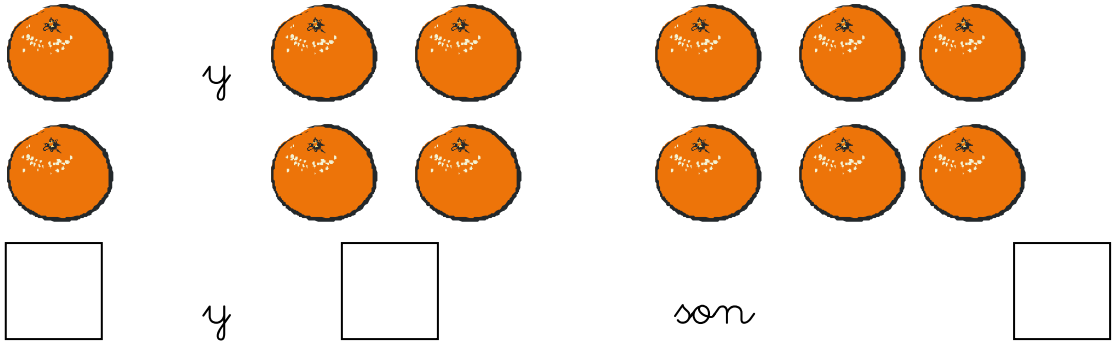

y y son

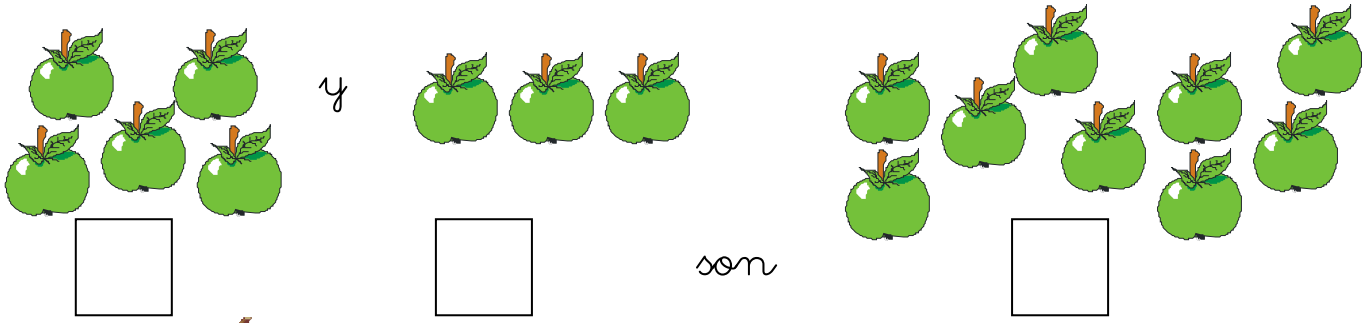

y son

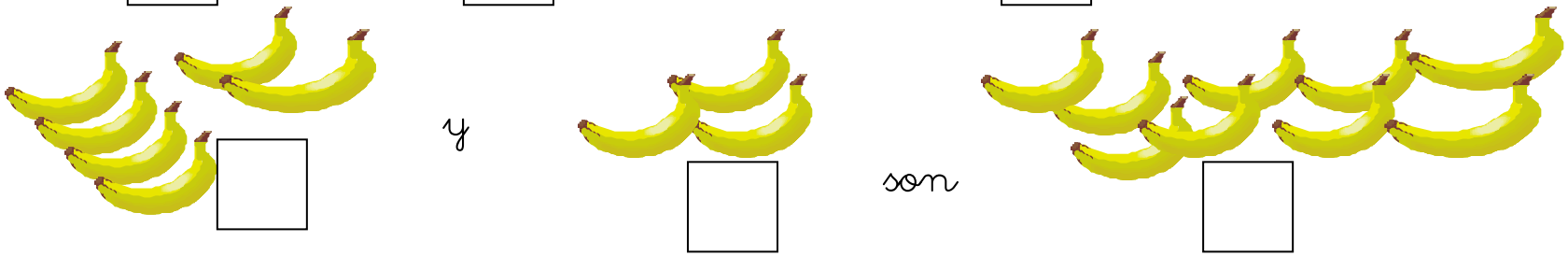

y son

Nombre: ..... Fecha: .....

Mª Carmen Tabarés. L.A. Rojo

- Rodea el número mayor:

8 4 2	5 3 7	4 0 9
1 7 2	9 2 5	1 5 7
6 1 9	0 8 5	4 7 2

Nombre: ..... Fecha: .....

Mª Carmen Tabarés. L.A. Rojo

- Rodea el número menor:

1 7 4	2 6 7	2 0 1
8 1 7	4 2 5	9 5 7
7 3 9	4 2 1	4 7 2

Nombre: ..... Fecha: .....

Mª Carmen Tabarés. L.A. Rojo

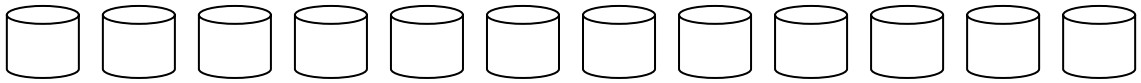

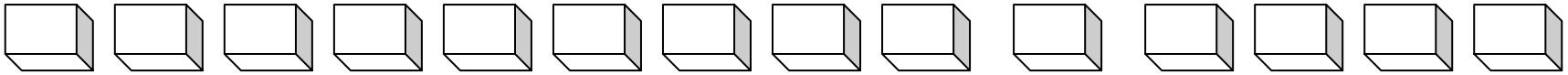

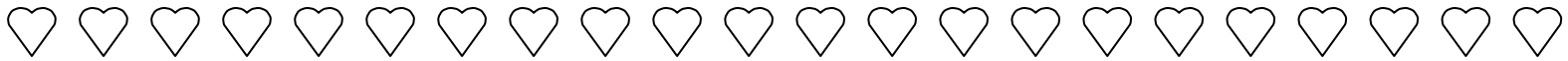

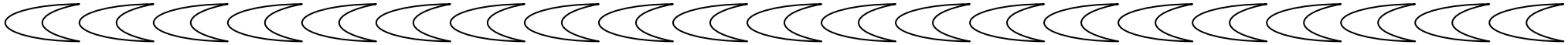

- La Decena. Forma grupos de 10:

Nombre: ..... Fecha: .....

- Decenas y unidades:

10 y 1 = ...

10 y 2 = ...

10 y 3 = ...

10 y 4 = ...

10 y 5 = ...

Nombre: ..... Fecha: .....

Mª Carmen Tabarés. L.A. Rojo

- Decenas y unidades:

10 y 5 = ...

10 y 6 = ...

10 y 7 = ...

10 y 8 = ...

10 y 9 = ...

Nombre: ..... Fecha: .....

Mª Carmen Tabarés. L.A. Rojo

- Completa lo que falta:

Un 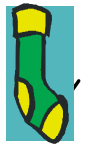 y un 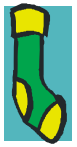 son ..... 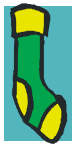 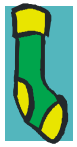

Una 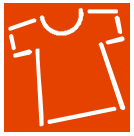 y una 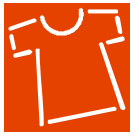 son ..... 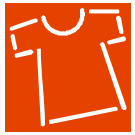 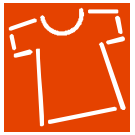

Una 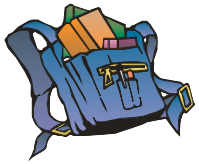 y una 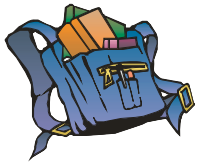 son ..... 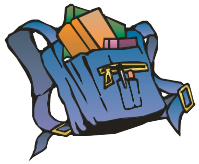 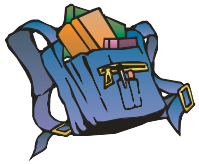

Nombre: ..... Fecha: .....

Mª Carmen Tabarés. L.A. Rojo

- Completa lo que falta:

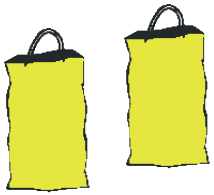

más

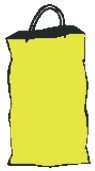

son .....

2 1

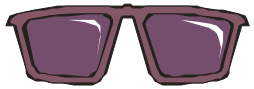

más

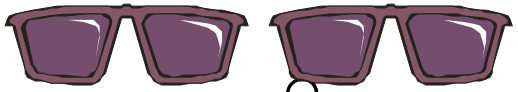

son .....

1 2

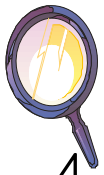

más

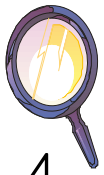

más

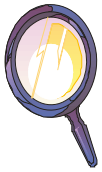

son .....

1 1 1

Nombre: ..... Fecha: .....

- Completa lo que falta.

- El signo = significa igual.

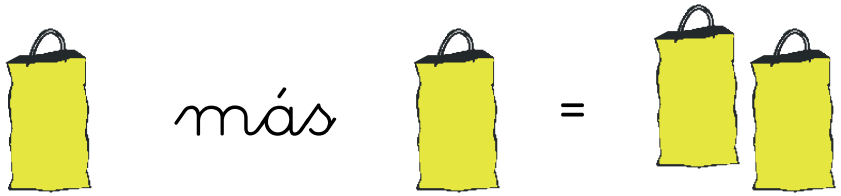

más

= .....

1 más 1 = ...

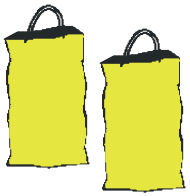

más 0 =

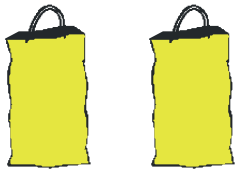

.....

2 más 0 = ...

Nombre: ..... Fecha: .....

- Completa lo que falta.

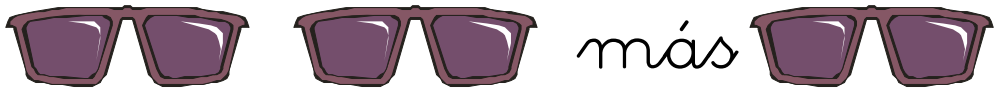

más

2 + 1 = ...

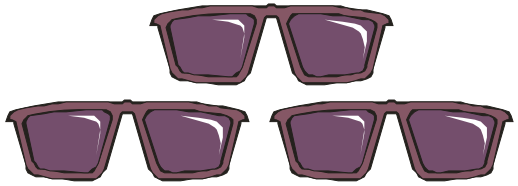

+ 0 = ...

más

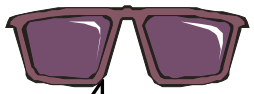

1

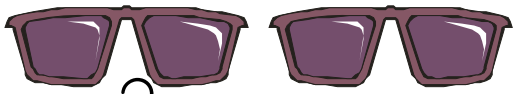

2

= .....

+ = ...

Nombre: ..... Fecha: .....

- Problema. Resuelve.

Tengo 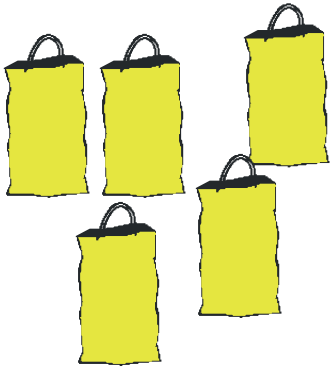 .Me dan 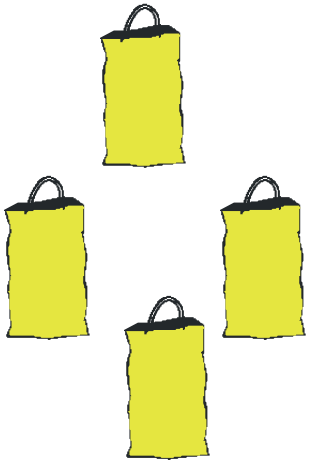 Ahora tengo: .....

5 + 4 = ...

Tengo 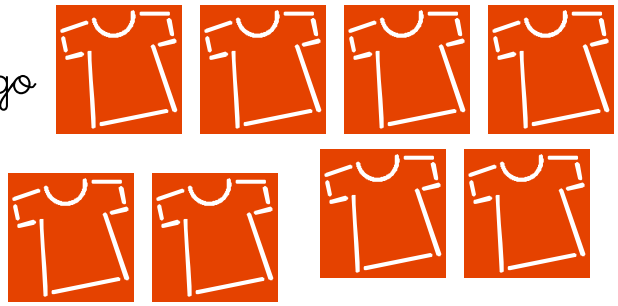 Me dan 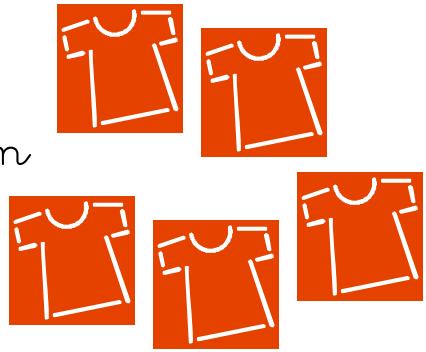 Ahora tengo.....

8 + 5 = ...

Nombre: ..... Fecha: .....

- Ordena los números de menor a mayor.

3 5 1

4 2 6

5 7 6

- Ordena los números de mayor a menor.

3 5 4

2 4 3

9 7 8

Nombre: ..... Fecha: .....

Mª Carmen Tabarés. L.A. Rojo

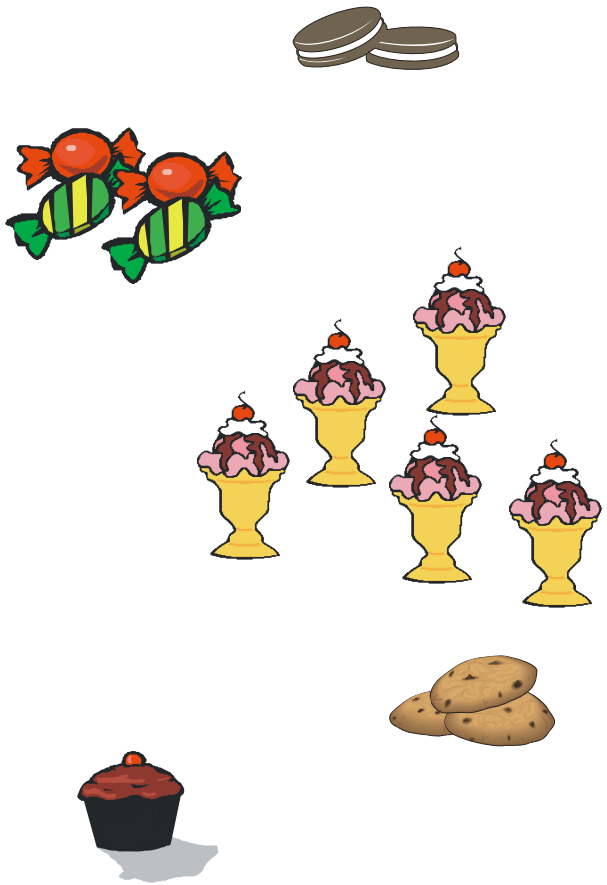

- Relaciona cada número con su cantidad.

1

2

3

4

5

Nombre: ..... Fecha: .....

Mª Carmen Tabarés. L.A. Rojo

- Busca y rodea el numero: 10

10 30 50 10

40 10 20 50

20 50 30 10

10 30 20

Nombre: ..... Fecha: .....

Mª Carmen Tabarés. L.A. Rojo

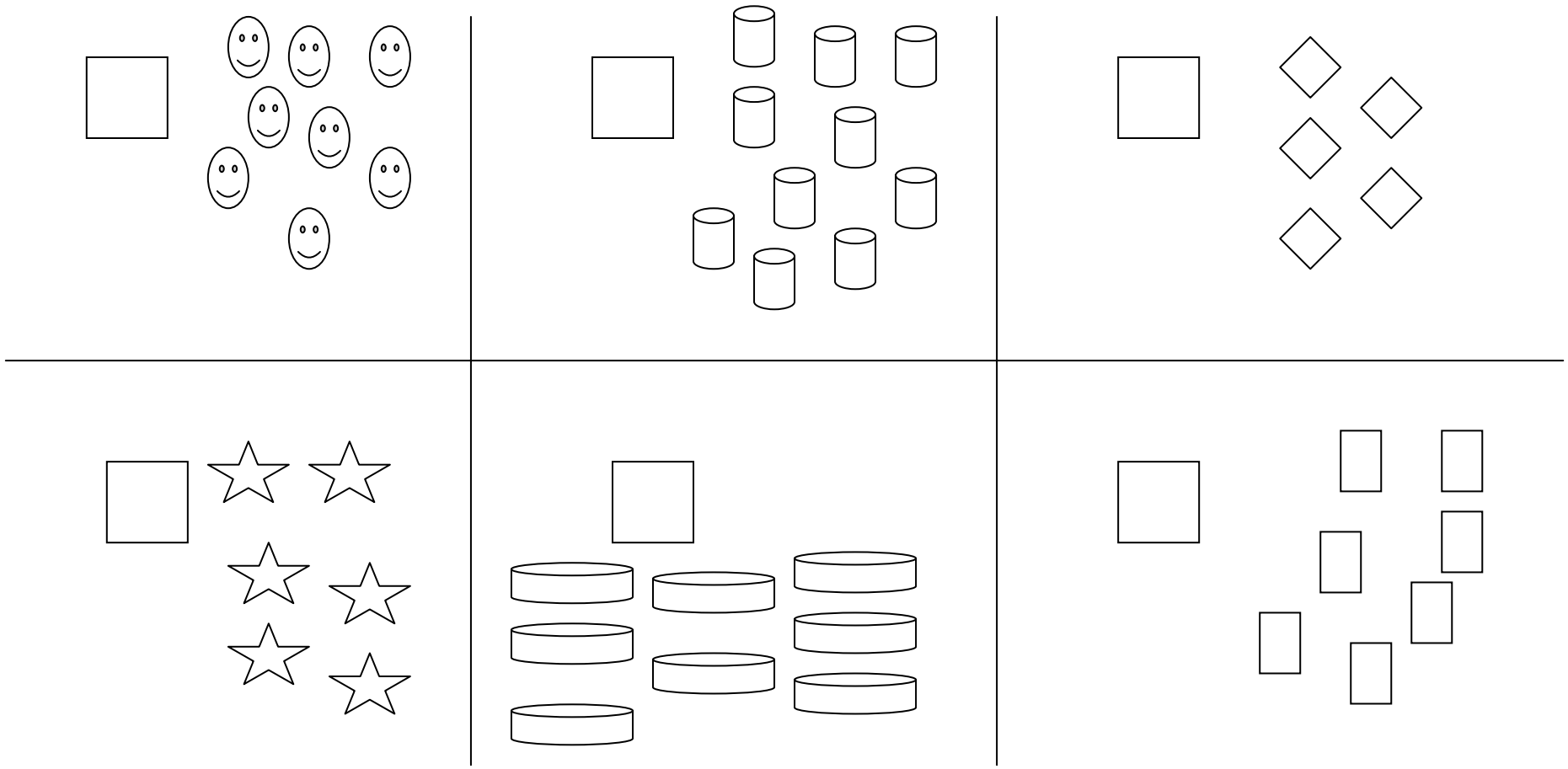

- Cuenta y pon el número que corresponde

Nombre: ..... Fecha: .....

Mª Carmen Tabarés. L.A. Rojo

- Busca y rodea el numero: 11

10 11 12 11

13 14 11 15

11 13 10 11

Nombre: ..... Fecha: .....

Mª Carmen Tabarés. L.A. Rojo

- Cuenta y rodea 10 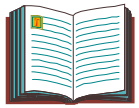 , 10 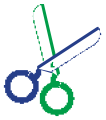 y 10 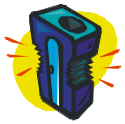

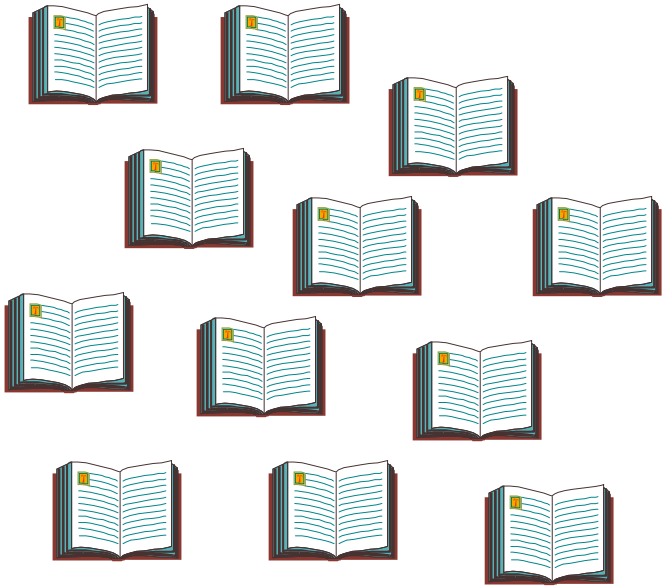

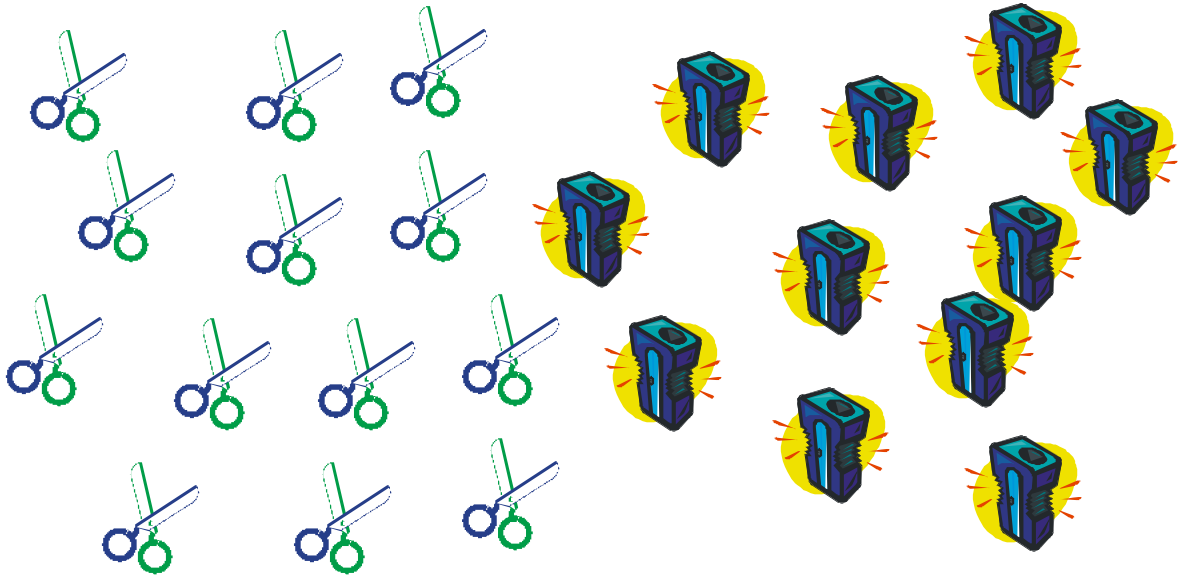

Nombre: ..... Fecha: .....

Mª Carmen Tabarés. L.A. Rojo

- Completa la serie.

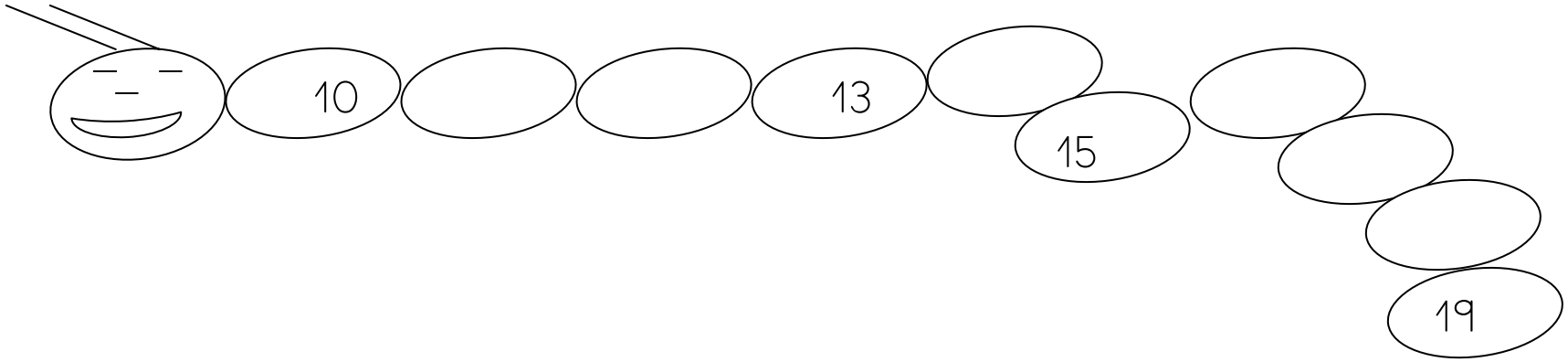

- Completa la serie decreciente

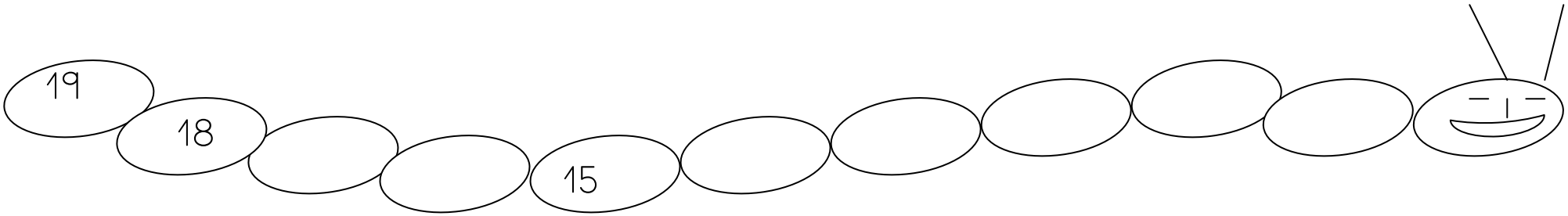

Nombre: ..... Fecha: .....

Mª Carmen Tabarés. L.A. Rojo

- ¿Qué número falta?.

4	

7	

3	

2	

8	

5	

6	

9	

Nombre: ..... Fecha: .....

Mª Carmen Tabarés. L.A. Rojo

- Busca y rodea el numero: 12

10 11 12 13

12 14 11 15

11 12 10 12

Nombre: ..... Fecha: .....

Mª Carmen Tabarés. L.A. Rojo

- Completa la serie. Del 10 al 15.

10	11				

- Escribe los números que faltan en cada serie:

	8		10

	9	10	

10		12	

12		14	

Nombre: ..... Fecha: .....

Mª Carmen Tabarés. L.A. Rojo

- Relaciona.

12	10 y 5
13	10 y 4
11	10 y 3
15	10 y 2
14	10 y 1

Nombre: ..... Fecha: .....

Mª Carmen Tabarés. L.A. Rojo

- Completa:

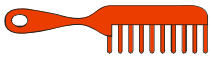 y 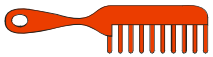 son 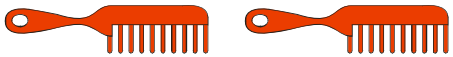

....

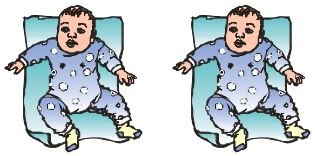 y 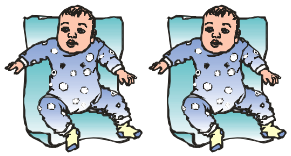 son 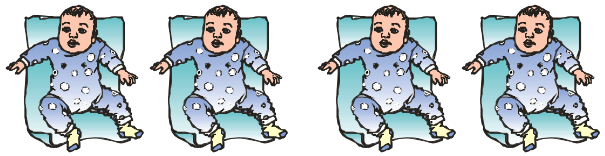

....

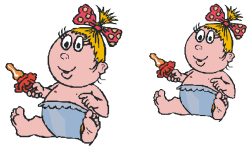 y 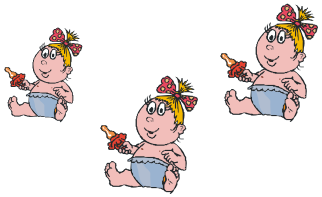 son 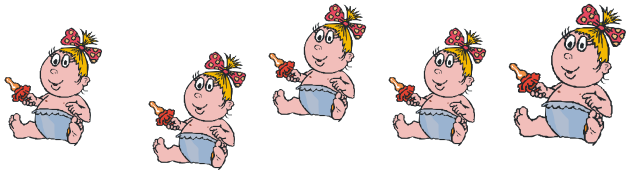

....

Nombre: ..... Fecha: .....

Mª Carmen Tabarés. L.A. Rojo

- Completa la serie. Del 14 al 19.

14	15				

- Escribe los números que faltan en cada serie:

	10		12

	14	15	

14		16	

15		17	

Nombre: ..... Fecha: .....

Mª Carmen Tabarés. L.A. Rojo

- Busca y rodea el numero: 13

10 12 13 11

14 10 11 13

13 12 13 12

Nombre: ..... Fecha: .....

Mª Carmen Tabarés. L.A. Rojo

- Busca y rodea el numero: 14

12 14 11 14

10 12 14 15

14 13 10 14

Nombre: ..... Fecha: .....

Mª Carmen Tabarés. L.A. Rojo

- Busca y rodea el numero: 15

15 14 15 12

10 12 14 15

14 15 15 14

Nombre: ..... Fecha: .....

Mª Carmen Tabarés. L.A. Rojo

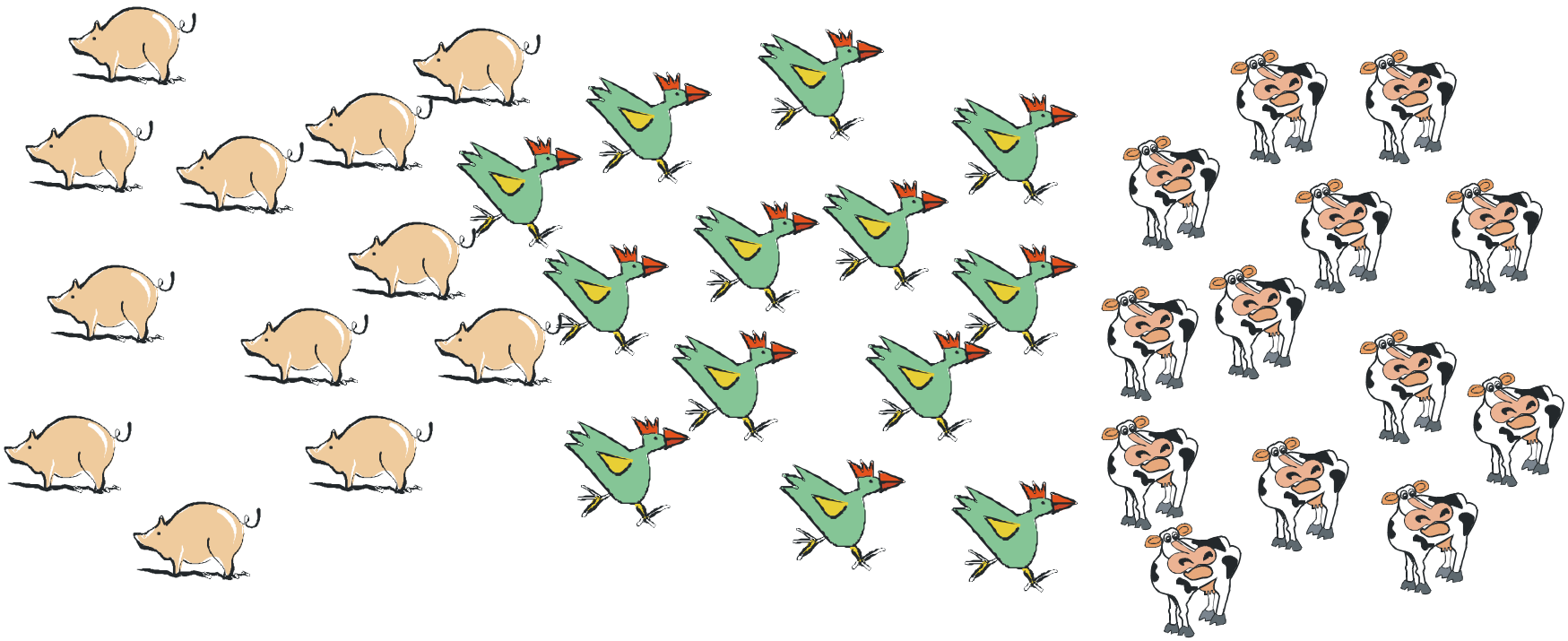

- Cuenta y rodea 11 animales de cada clase.

Nombre: ..... Fecha: .....

Mª Carmen Tabarés. L.A. Rojo

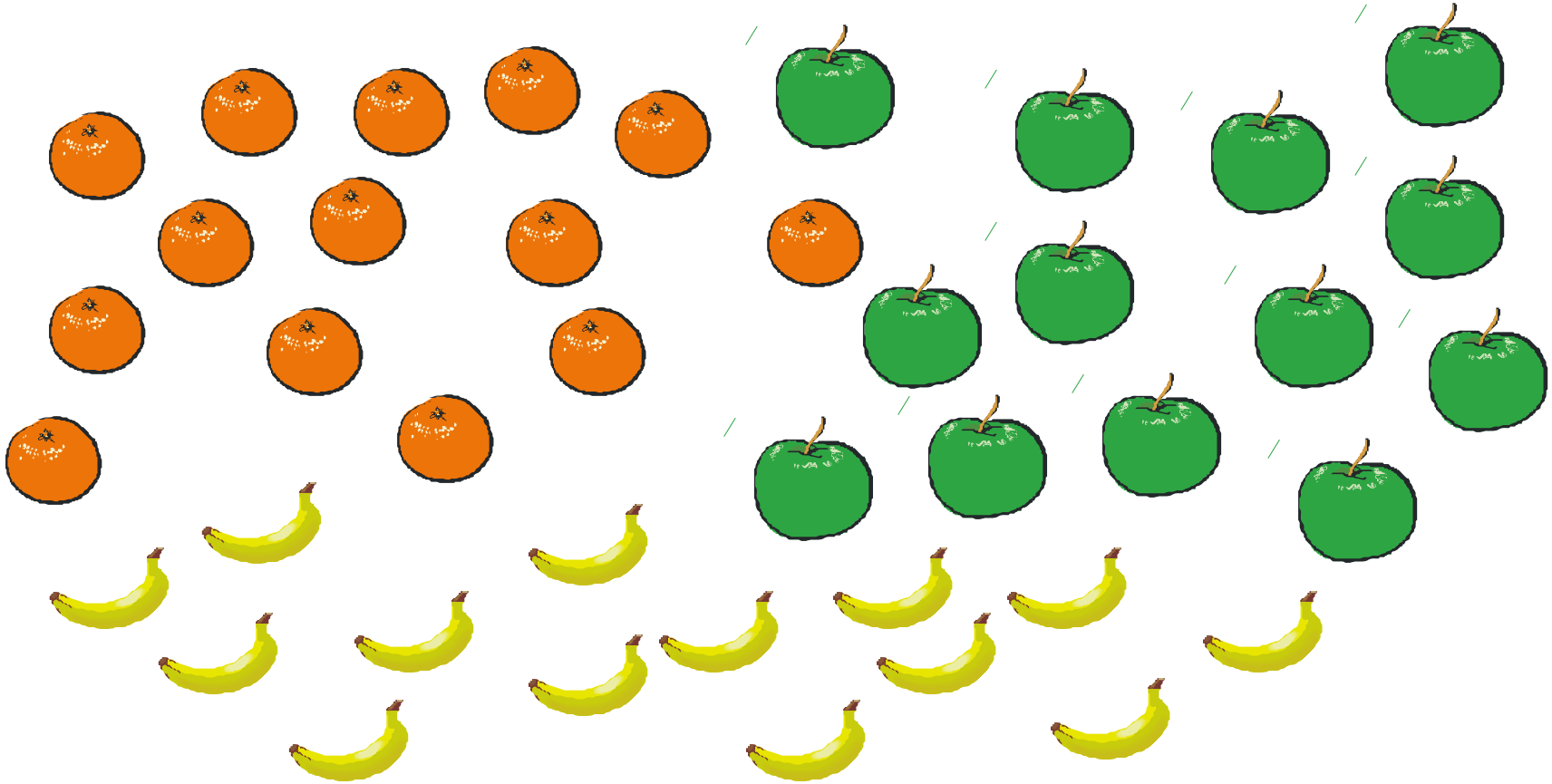

- Cuenta y rodea 12 frutas de cada clase.

Nombre: ..... Fecha: .....

Mª Carmen Tabarés. L.A. Rojo

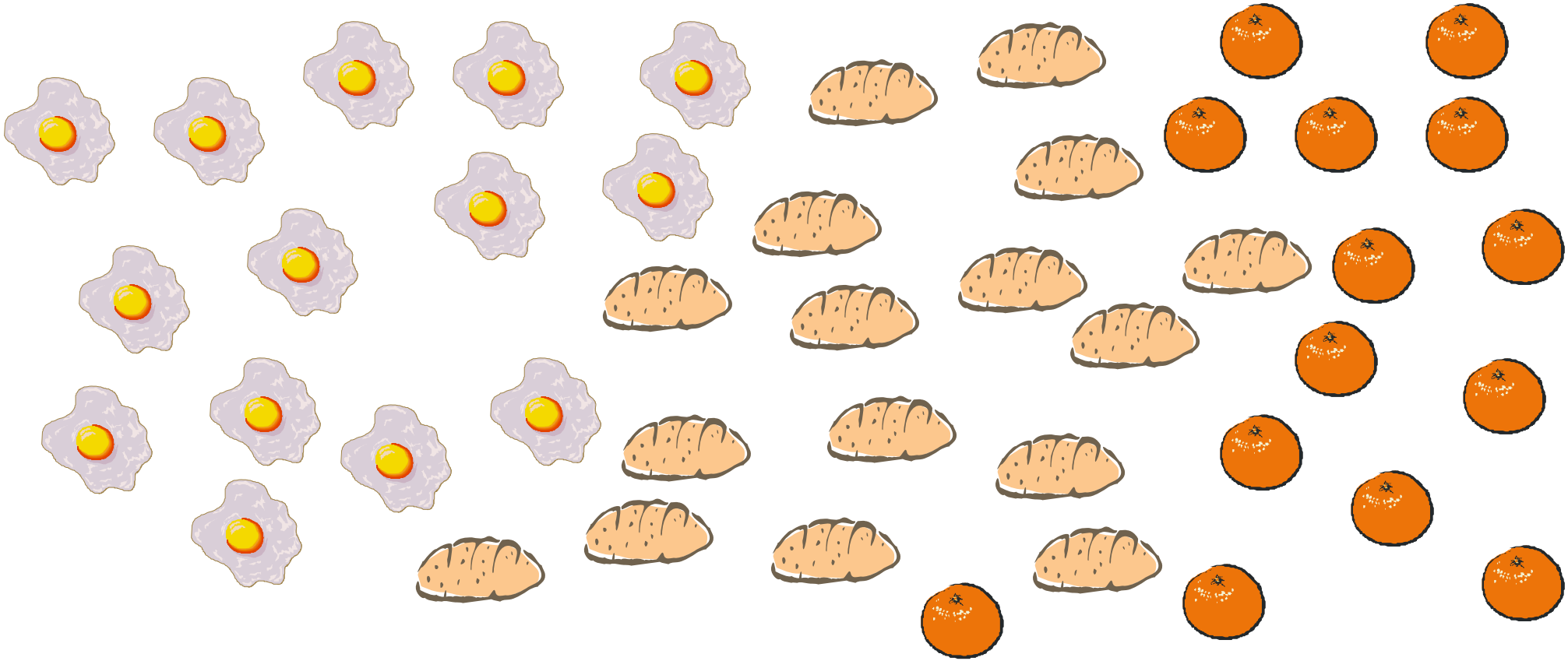

- Rodea 13 alimentos de cada grupo

Nombre: ..... Fecha: .....

Mª Carmen Tabarés. L.A. Rojo

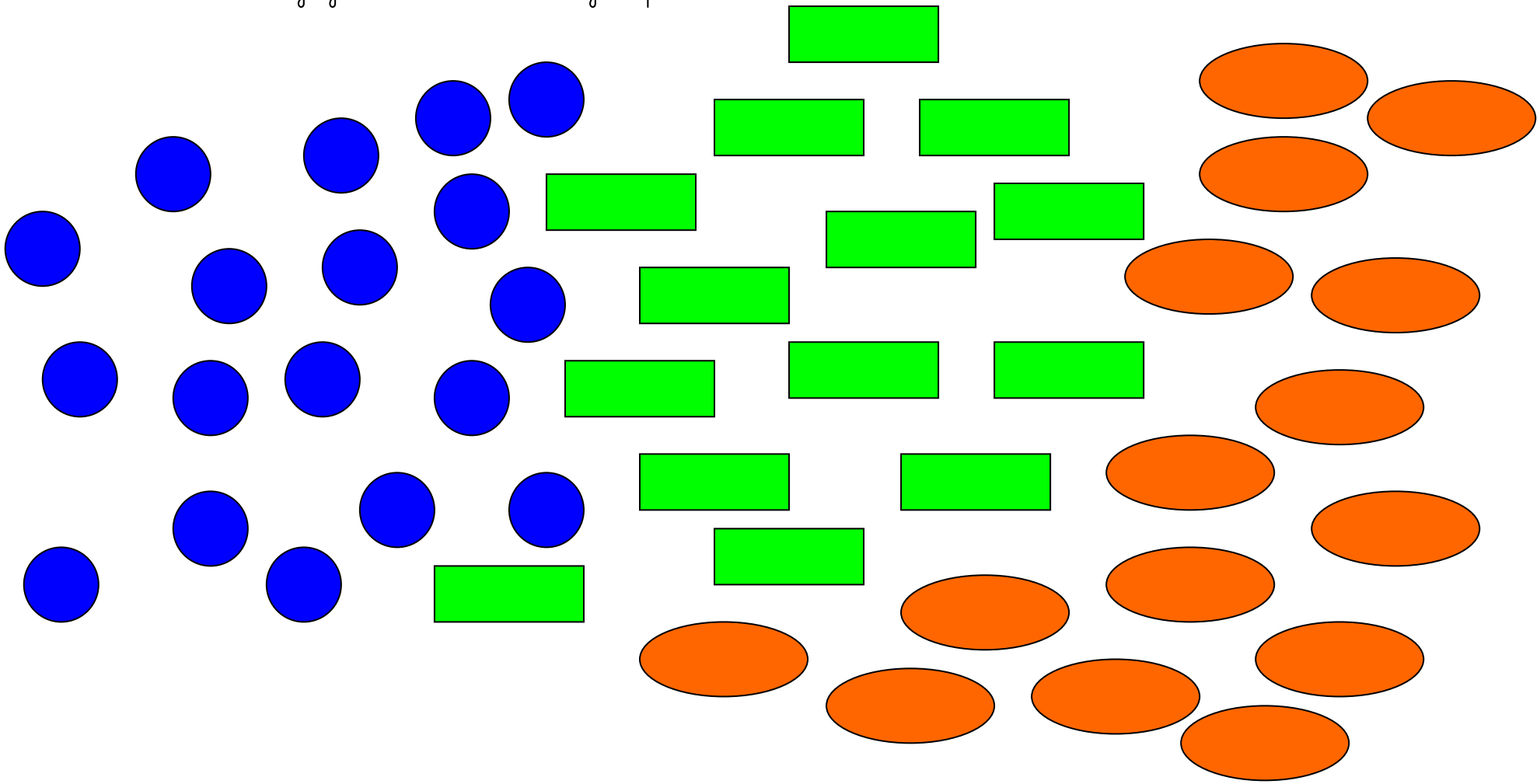

- Rodea 14 figuras de cada grupo

Nombre: ..... Fecha: .....

Mª Carmen Tabarés. L.A. Rojo

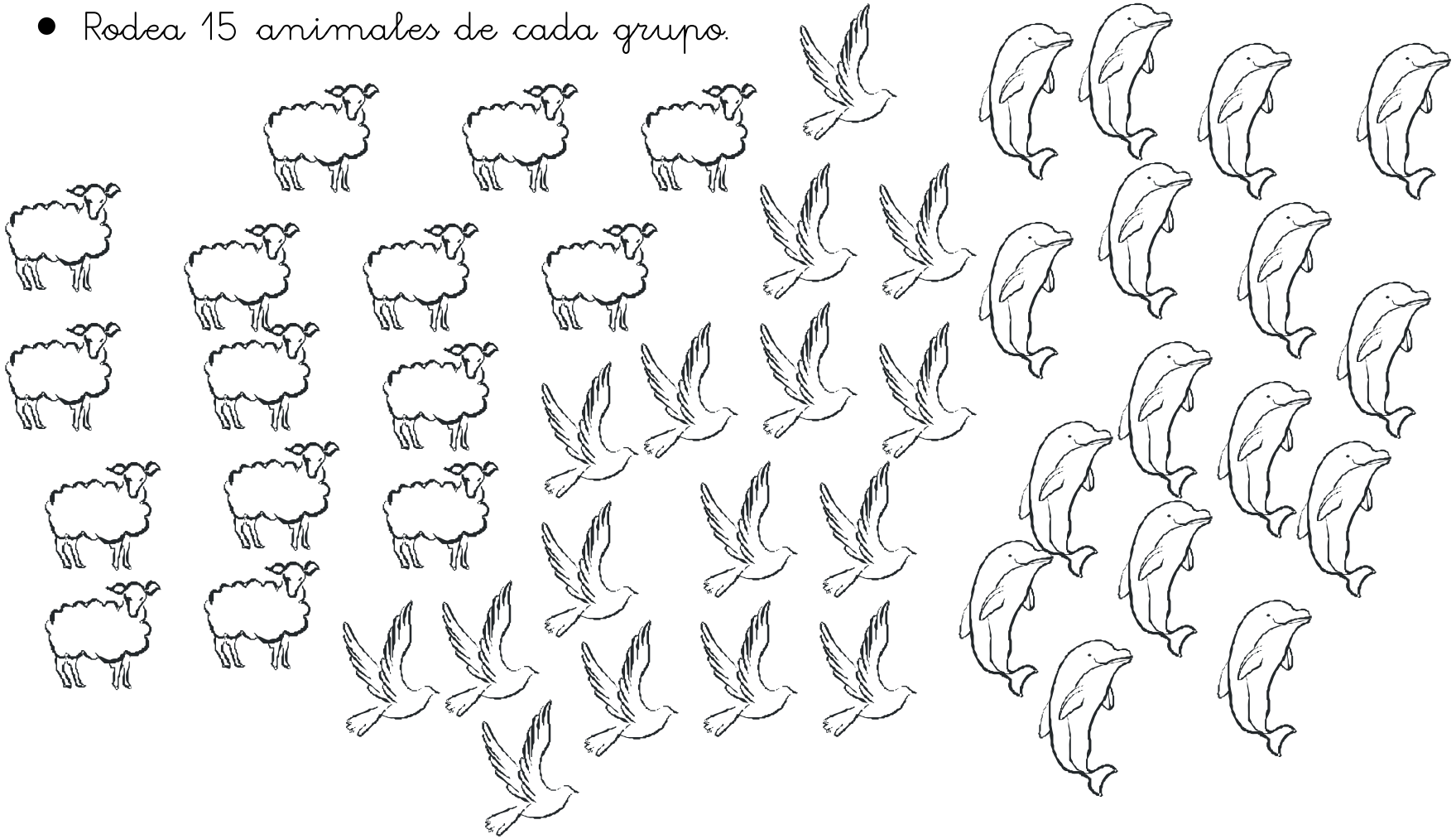

- Rodea 15 animales de cada grupo.

Nombre: ..... Fecha: .....

Mª Carmen Tabarés. L.A. Rojo

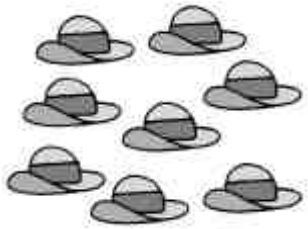

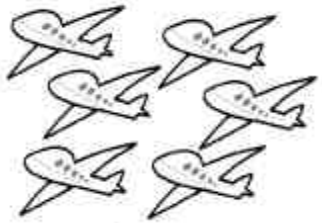

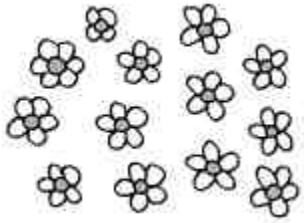

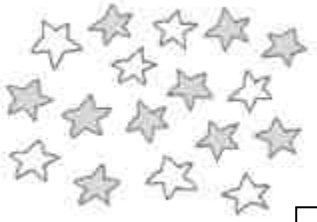

- Cuenta y pon el número que corresponde en cada grupo.

Nombre: ..... Fecha: .....

- Tengo 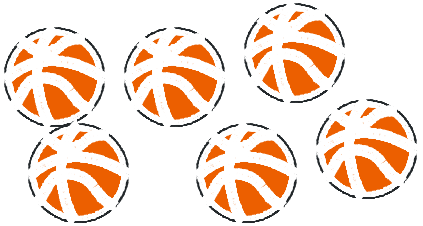 Me dan 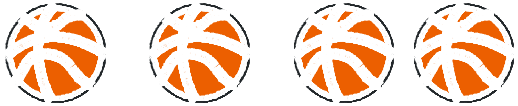 ¿Cuántos tengo en total?

☐ y ☐ son ☐

- Tengo 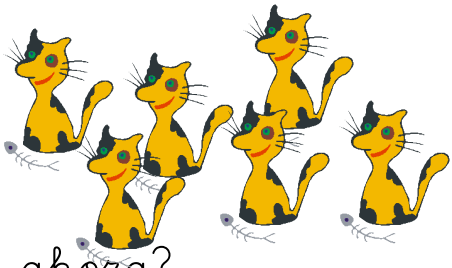 y encuentro 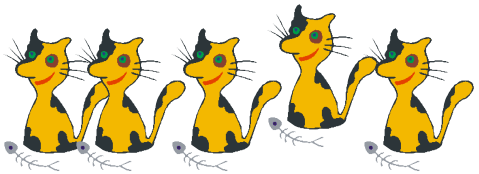 ¿Cuántos gatos tengo ahora?

☐ Y ☐ son ☐

Nombre: ..... Fecha: .....

- Completa la serie.

1		3			6				10

- Completa la serie decreciente.

10				6			3		1

Nombre: ..... Fecha: .....

Mª Carmen Tabarés. L.A. Rojo