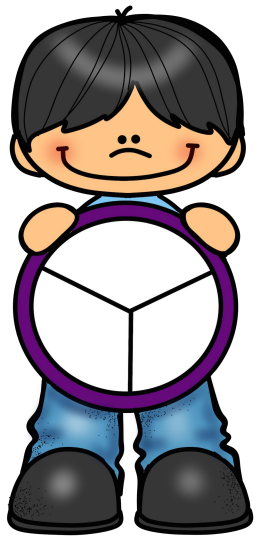

REPRESENTAMOS GRAFICAMENTE FRACCIONES

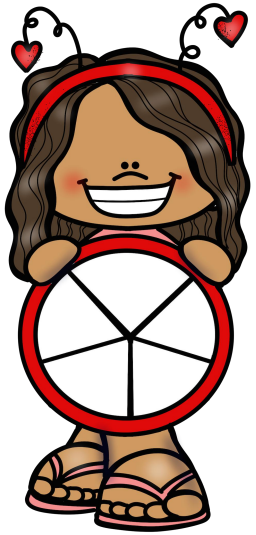

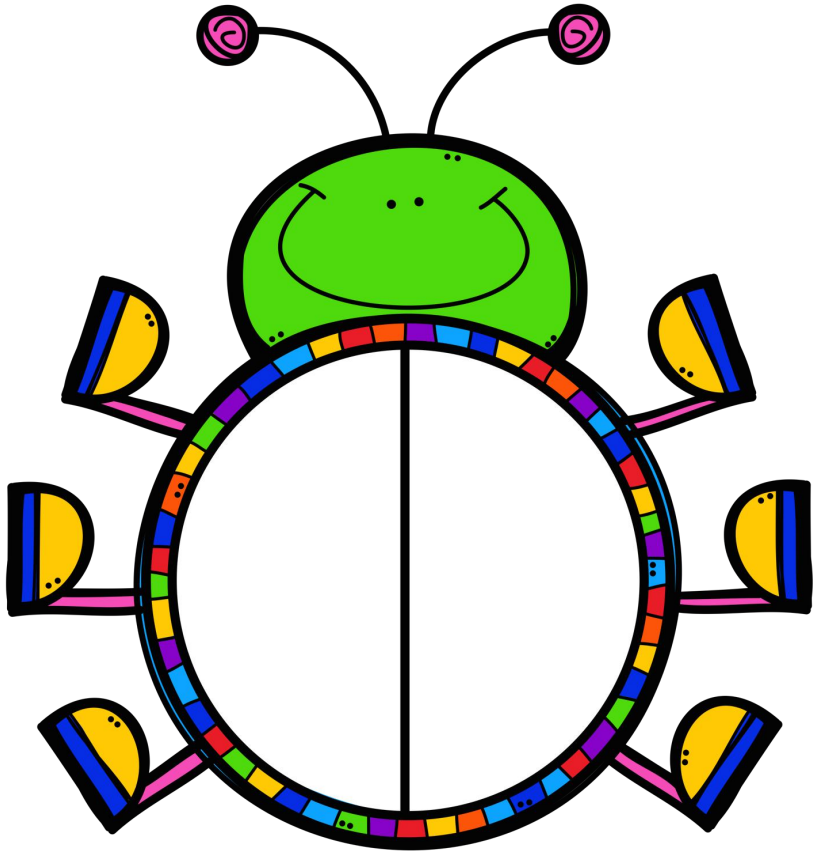

Colorea la parte que corresponde en la tortuga para representar graficamente la fracción de la izquierda

$$\frac{1}{2}$$

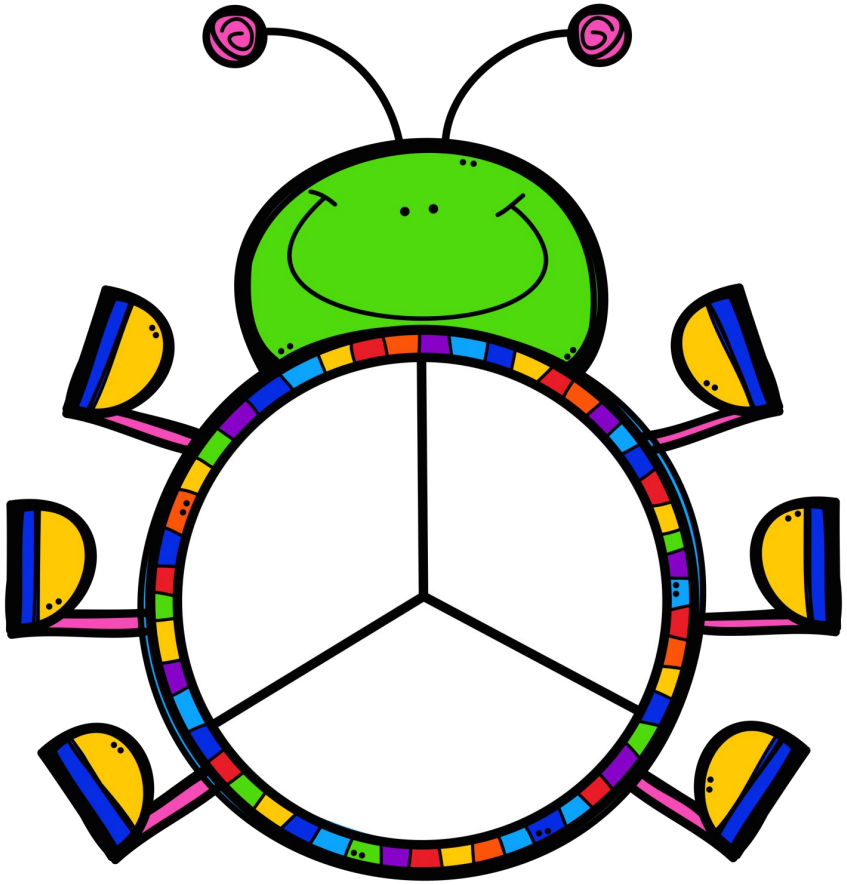

Colorea la parte que corresponde en la tortuga para representar graficamente la fracción de la izquierda

$$\frac{2}{3}$$

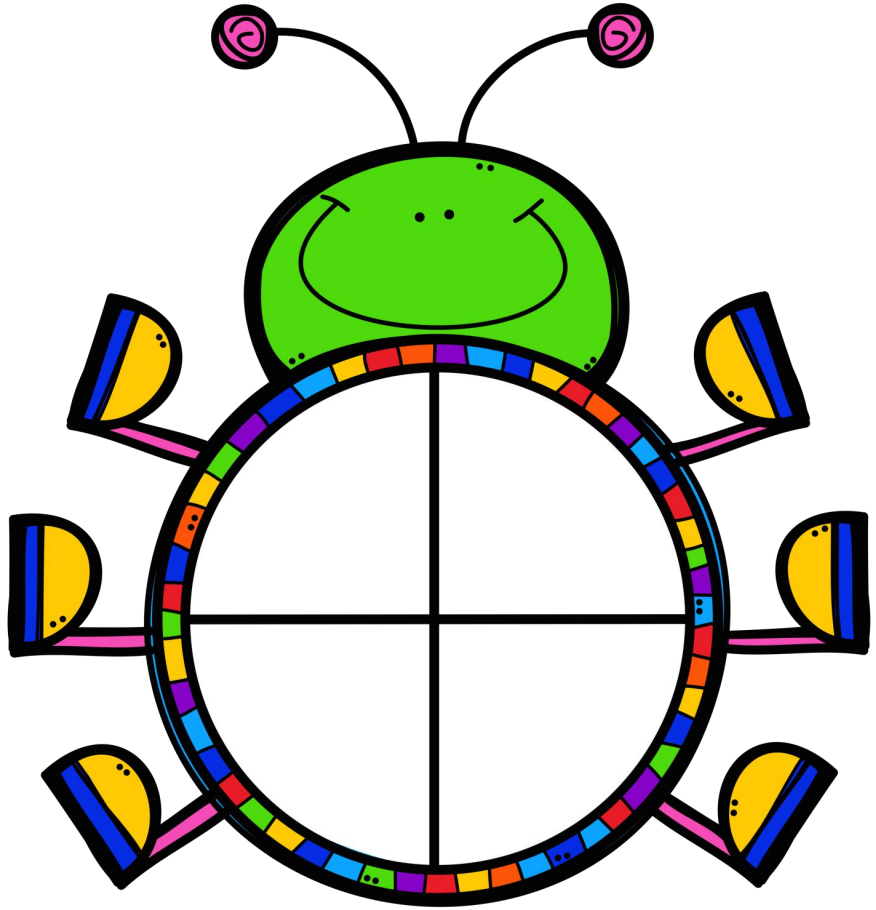

Colorea la parte que corresponde en la tortuga para representar graficamente la fracción de la izquierda

$$\frac{4}{4}$$

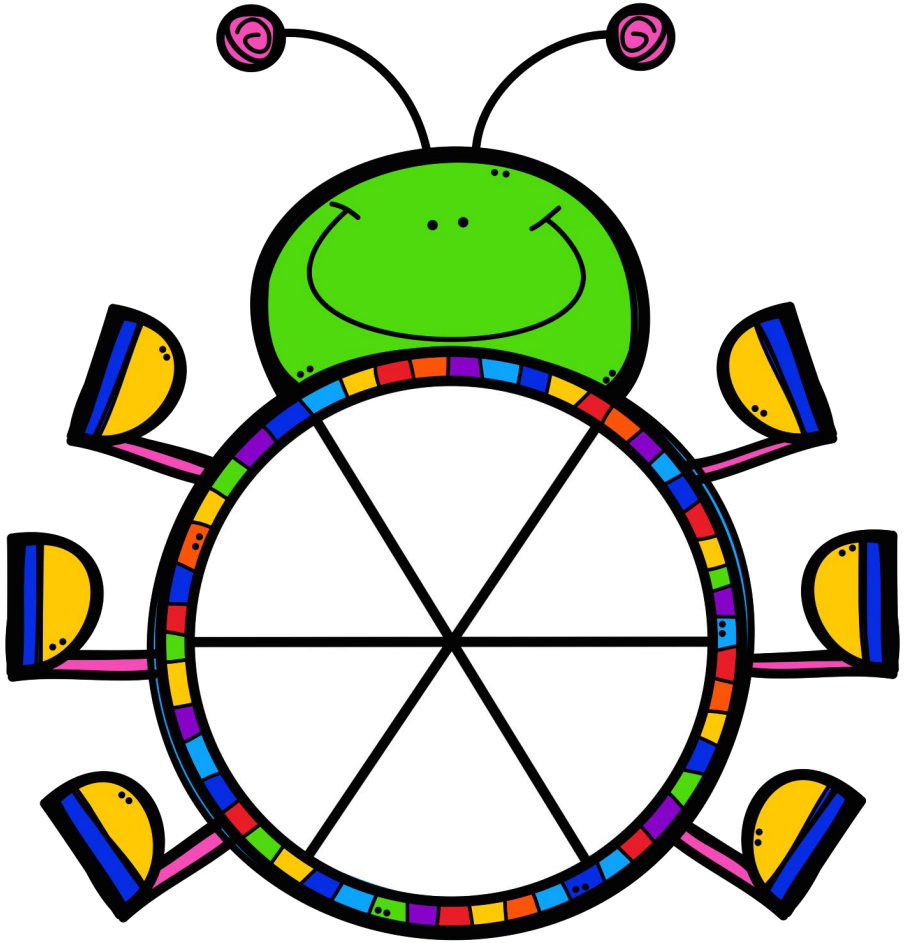

Colorea la parte que corresponde en la tortuga para representar graficamente la fracción de la izquierda

$$\frac{3}{6}$$

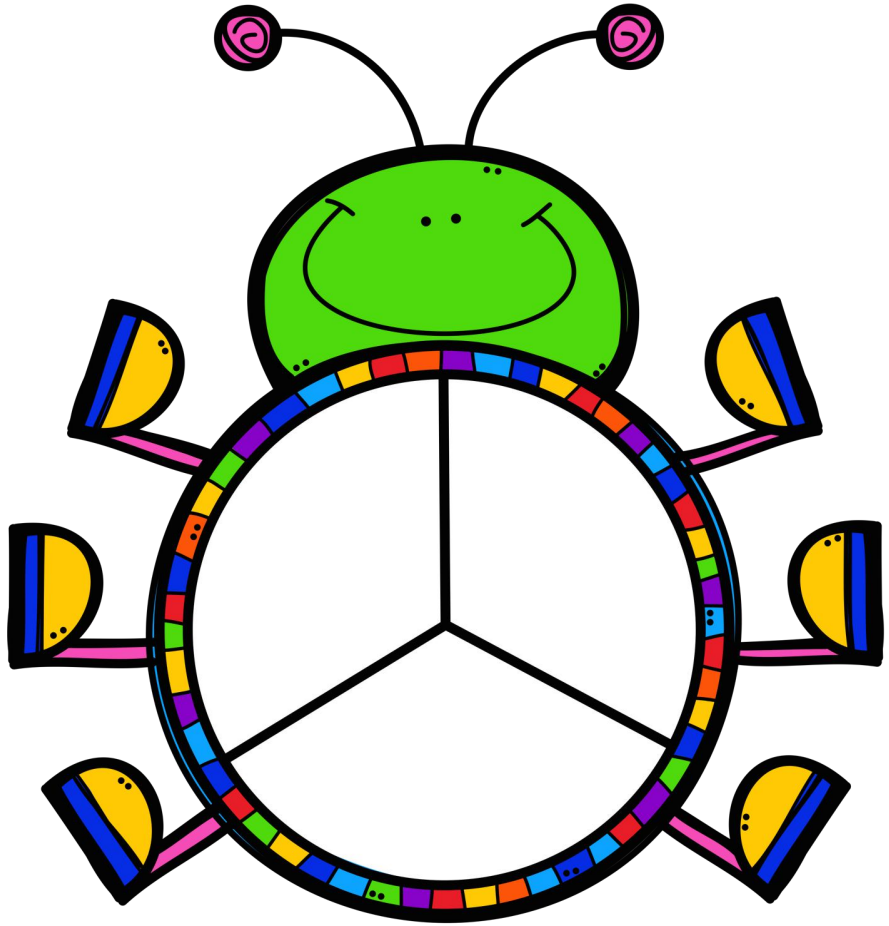

Colorea la parte que corresponde en la tortuga para representar graficamente la fracción de la izquierda

$$\frac{1}{3}$$

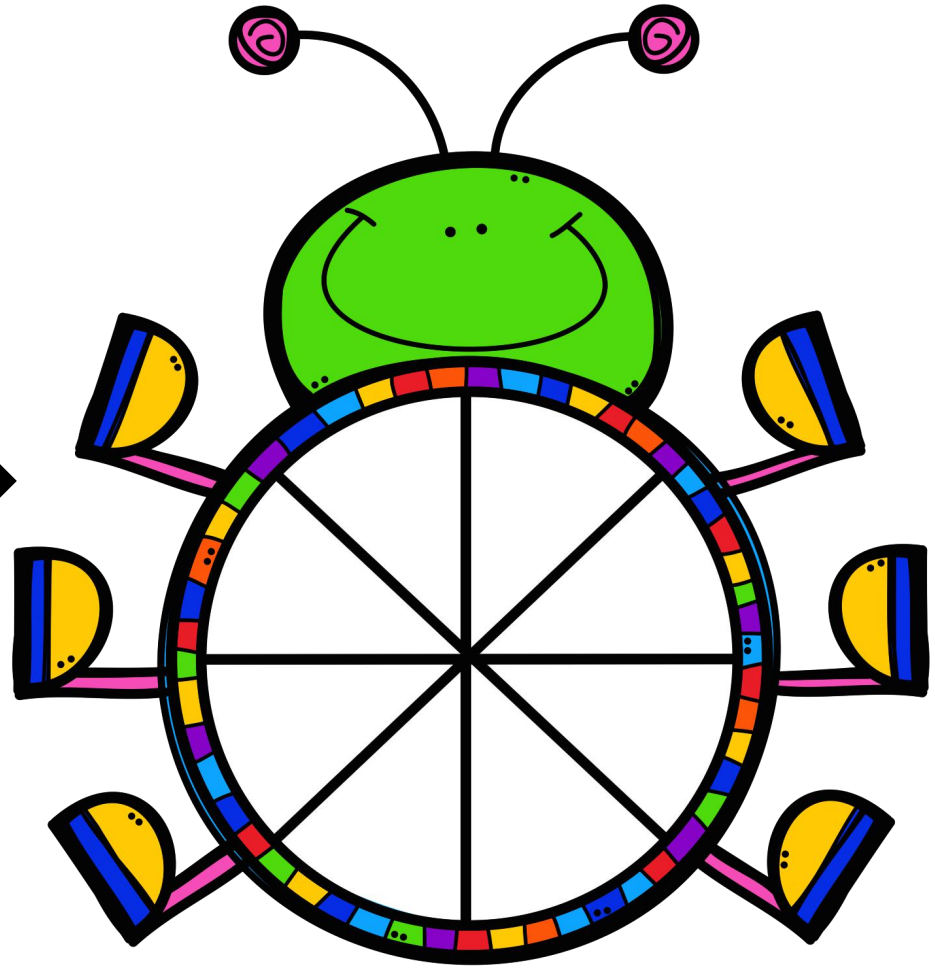

Colorea la parte que corresponde en la tortuga para representar graficamente la fracción de la izquierda

$$\frac{5}{8}$$

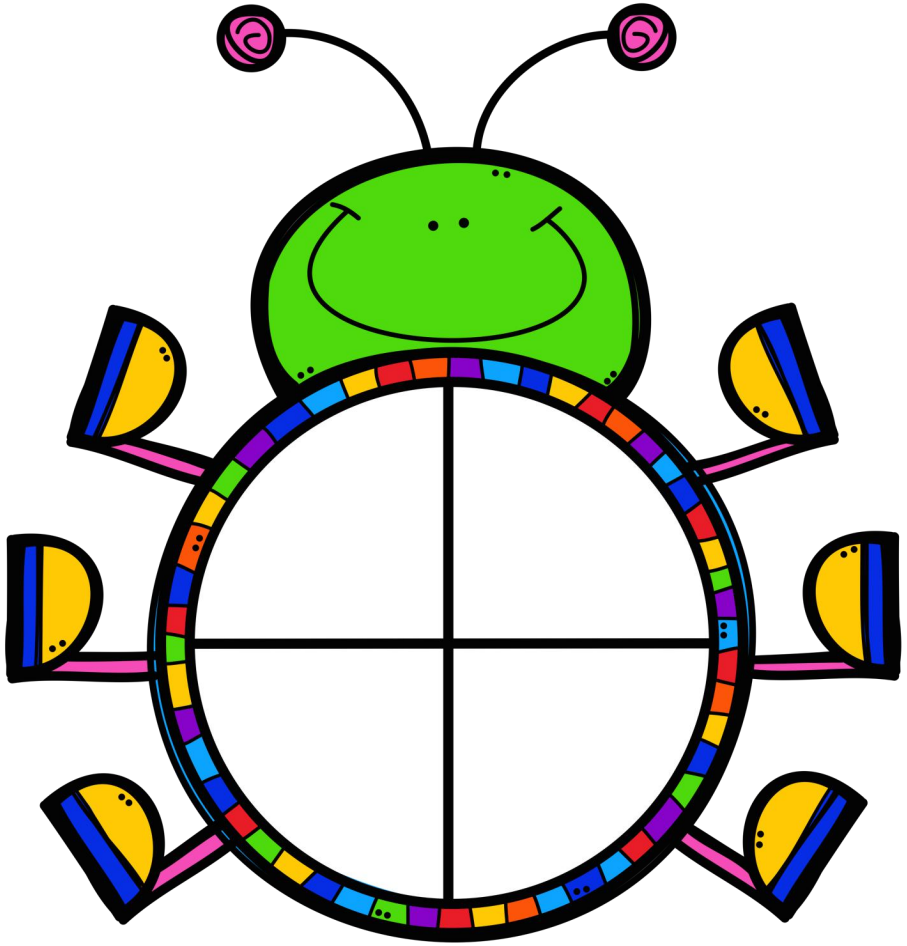

Colorea la parte que corresponde en la tortuga para representar graficamente la fracción de la izquierda

$$\frac{3}{4}$$

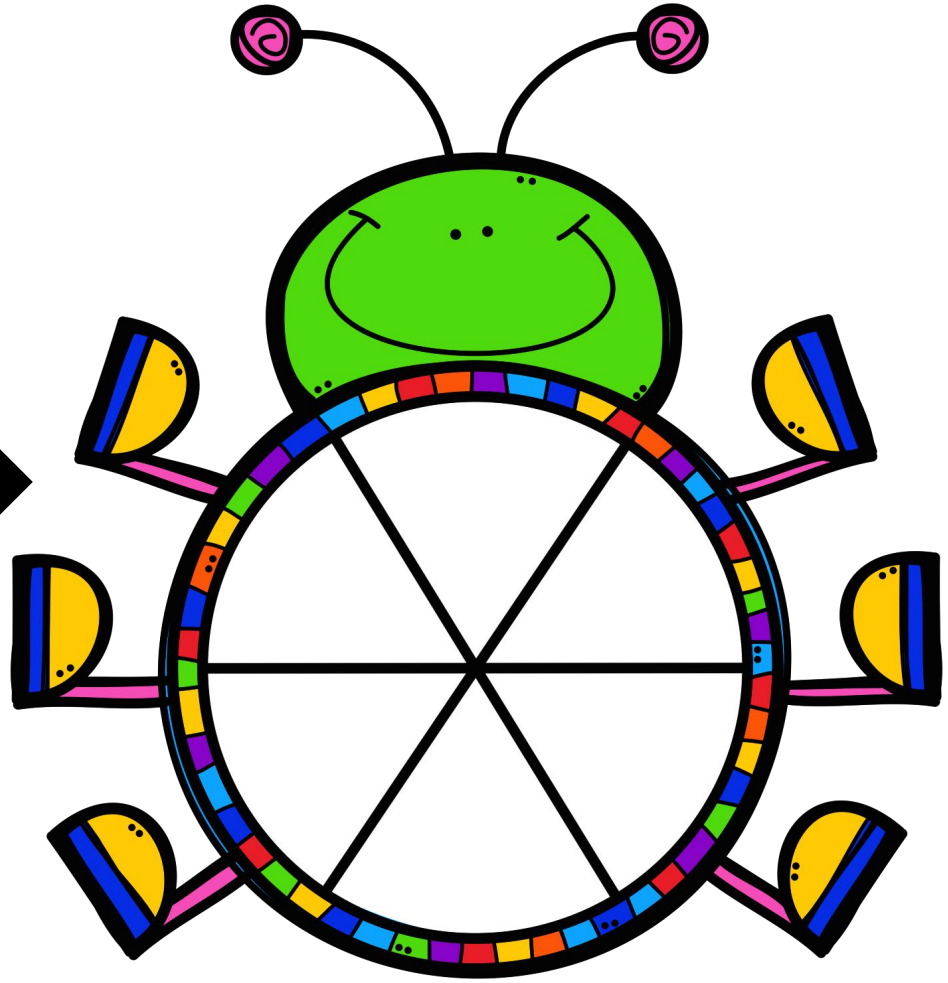

Colorea la parte que corresponde en la tortuga para representar graficamente la fracción de la izquierda

$$\frac{2}{6}$$

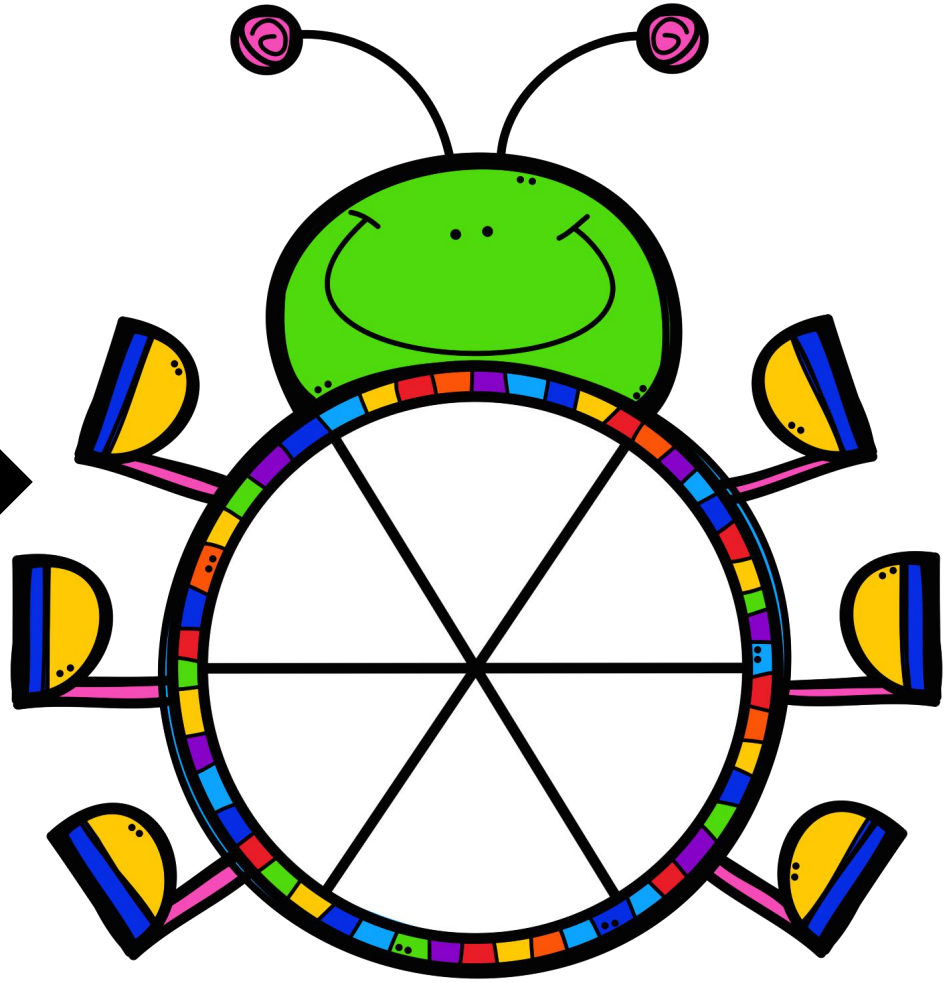

Colorea la parte que corresponde en la tortuga para representar graficamente la fracción de la izquierda

$$\frac{1}{8}$$

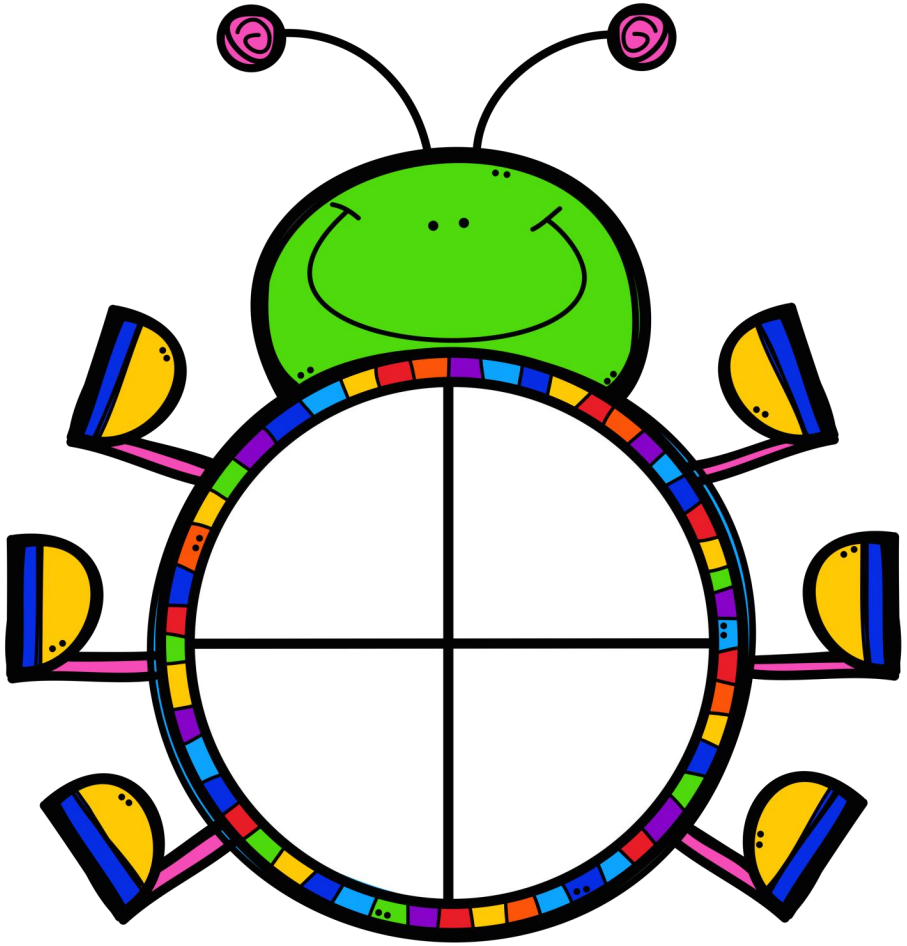

Colorea la parte que corresponde en la tortuga para representar graficamente la fracción de la izquierda

$$\frac{2}{4}$$

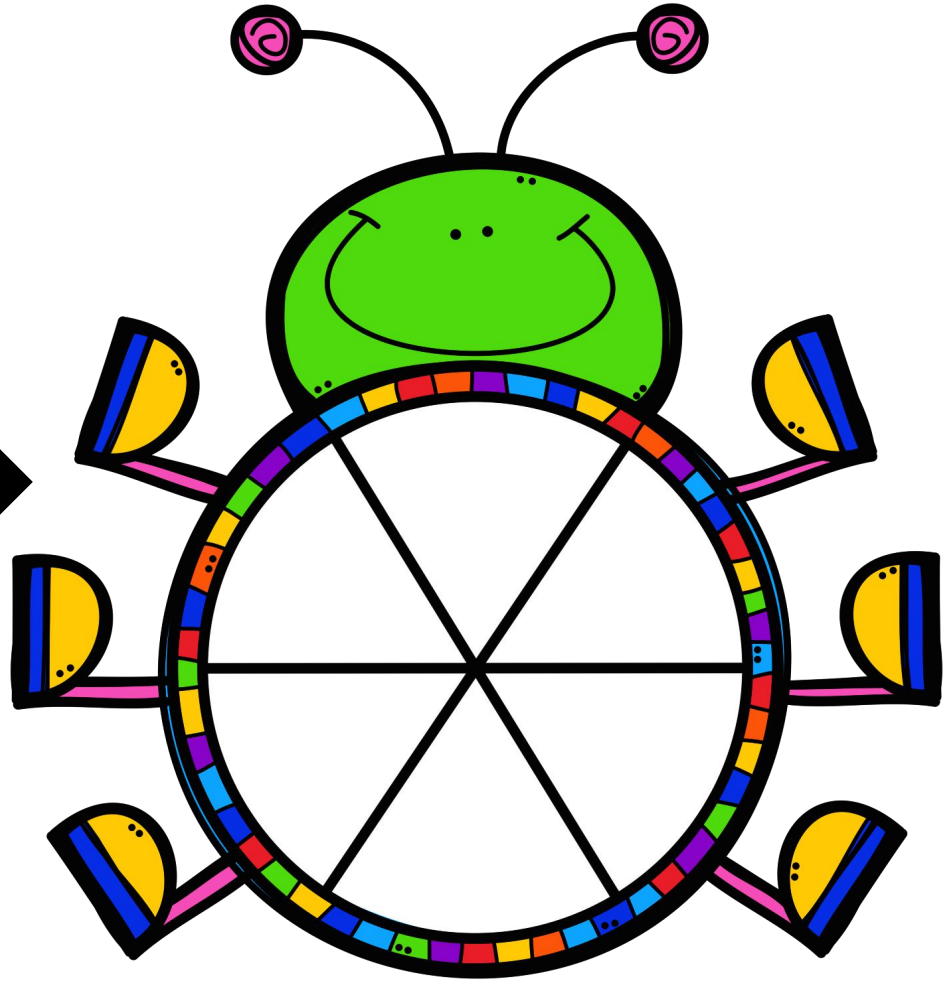

Colorea la parte que corresponde en la tortuga para representar graficamente la fracción de la izquierda

$$\frac{6}{8}$$

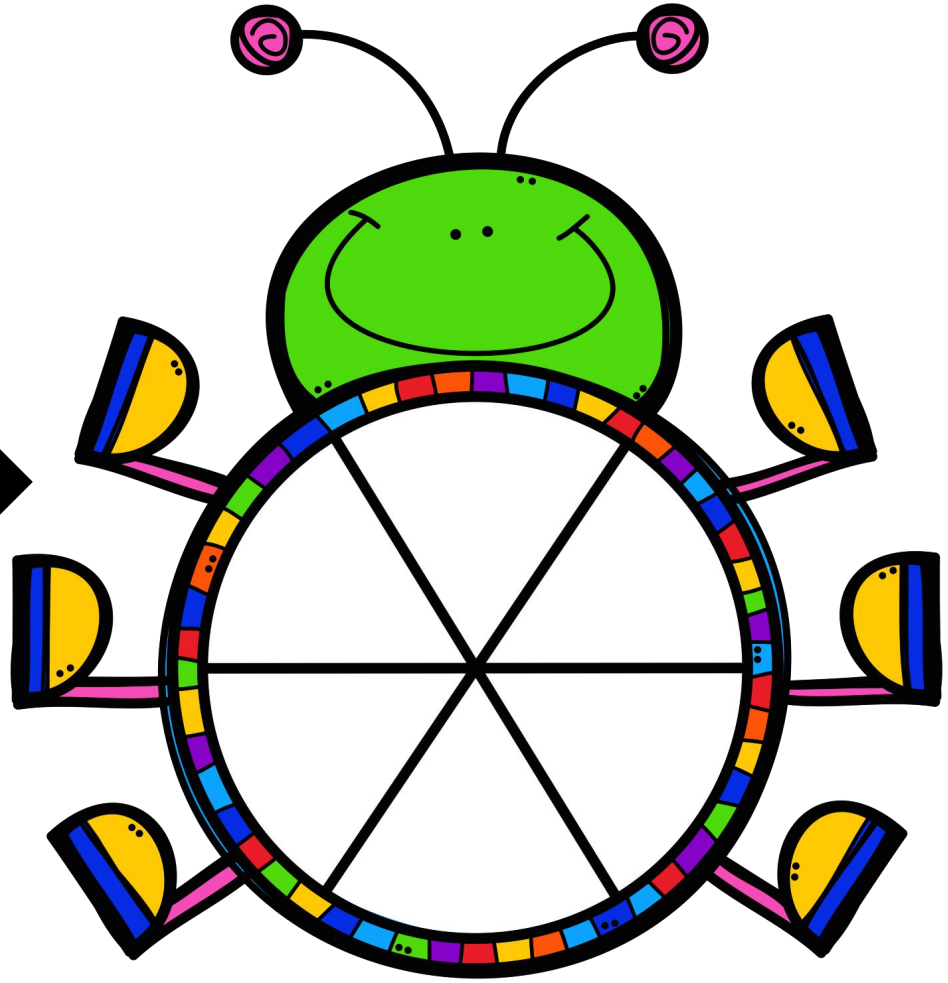

Colorea la parte que corresponde en la tortuga para representar graficamente la fracción de la izquierda

$$\frac{4}{6}$$