PESO CON LA BÁSCULA

Nos vamos de excursión

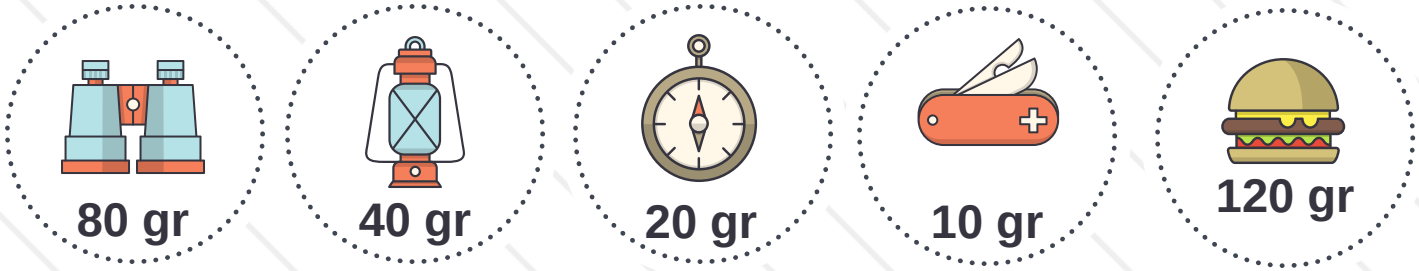

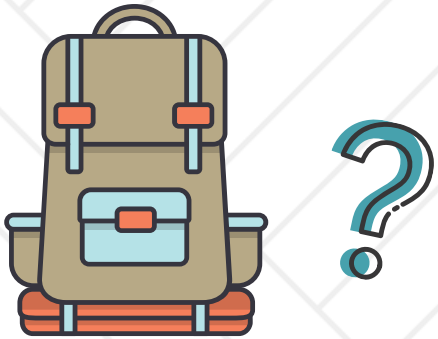

¿Cuánto pesa tu mochila?

Mochila 1, Sofia	Mochila 2, Lourdes	Mochila 3, Robbie
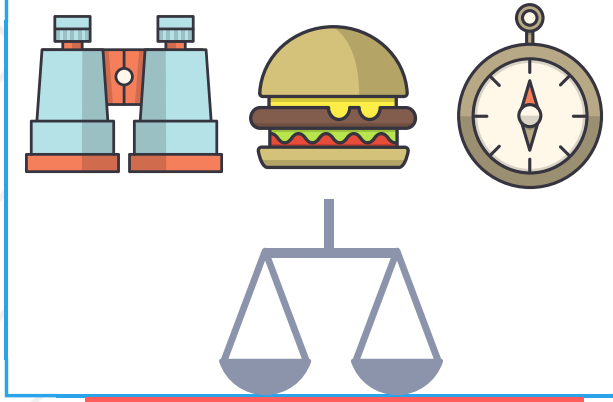	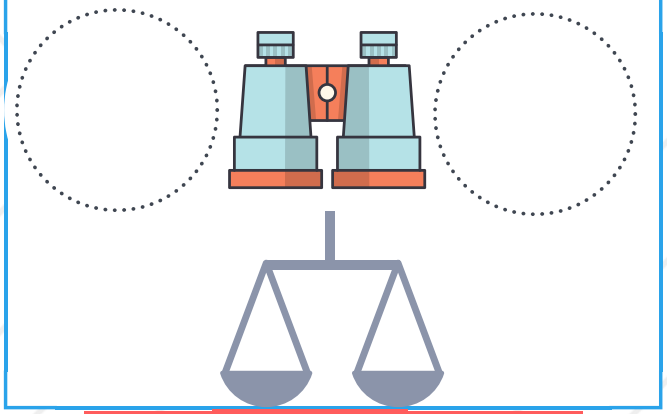	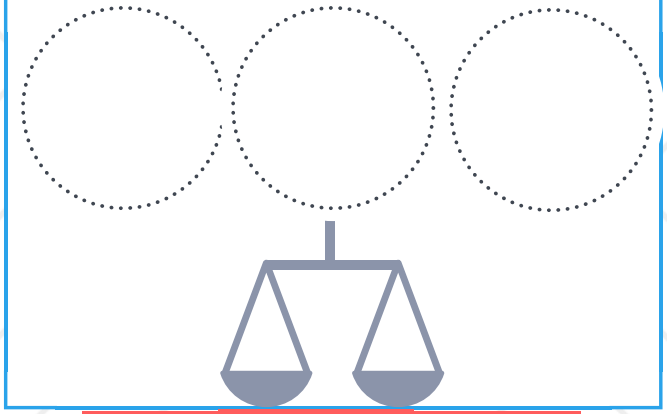
_____ gramos	240 _____ gramos	70 _____ gramos

¿Qué mochila pesa más?_____ ¿ Qué mochila pesa menos? _____

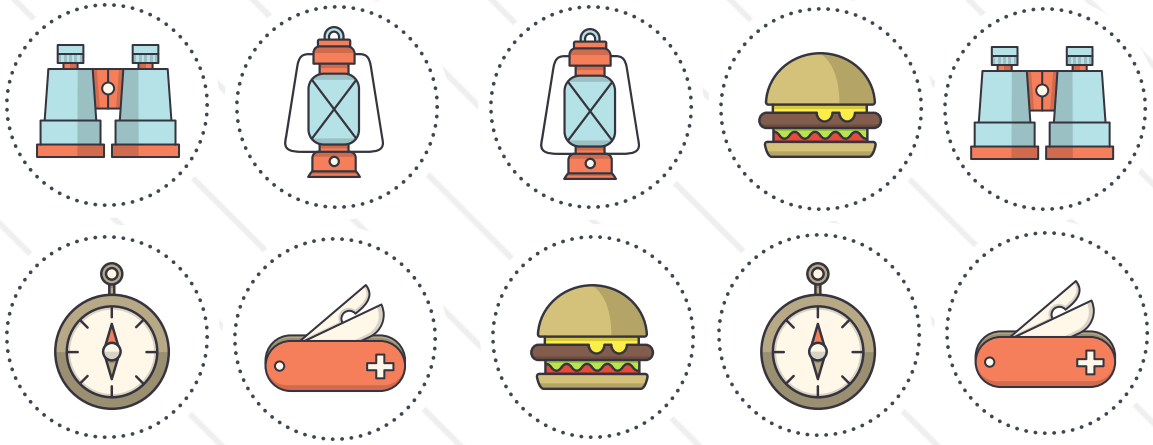

¿Cuánto pesaría la mochila de Robbie si añades una hamburguesa? _____gr