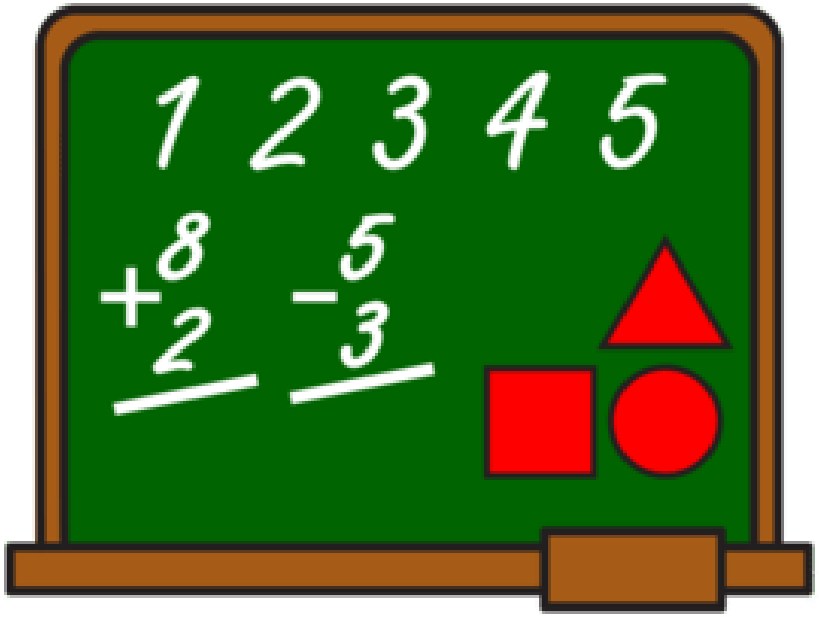

CUADERNO DE MATEMÁTICAS I

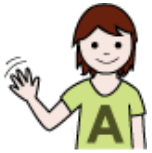

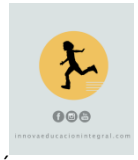

Autor pictogramas: Sergio Palao **Procedencia:** ARASAAC (http://arasaac.org) **Licencia:** CC (BY-NC-SA) **Propiedad:** Gobierno de Aragón
Material elaborado por: Alba Pérez Fdez. www.innovaeducacionintegral.com www.creandoenespecial.blogspot.com

Este cuaderno fue preparado para un niño concreto, por lo que los objetivos a trabajar son específicos para el.

Objetivos:

- Identificar y ordenar números enteros y representarlos en la recta numérica.
- **Relacionar la cantidad con la grafía de los números del 0 al 20.**
- **Identiricar el número anterior y el siguiente a uno dado.**
- **Identificar el número mayor o menor y el igual a uno dado.**
- **Identificar los números ordinales del 1º al 10º**
- **Utilizar y relacionar los números ordinales.**

Autor pictogramas: Sergio Palao
Procedencia: ARASAAC (http://arasaac.org) **Licencia:** CC (BY-NC-SA) **Propiedad:** Gobierno de Aragón

Material elaborado por: Alba Pérez Fdez.
www.creandoenespecial.blogspot.com
www.innovaeducacionintegral.com

Otras imágenes:
https://www.flaticon.com/

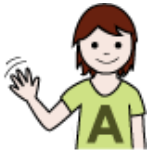

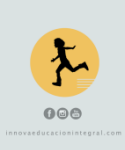

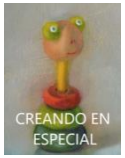

1 2 3

EL CUADERNO DE LOS NÚMEROS

Autor pictogramas: Sergio Palao **Procedencia:** ARASAAC (http://arasaac.org) **Licencia:** CC (BY-NC-SA) **Propiedad:** Gobierno de Aragón
Material elaborado por: Alba Pérez Fdez. www.innovaeducacionintegral.com www.creandoenespecial.blogspot.com

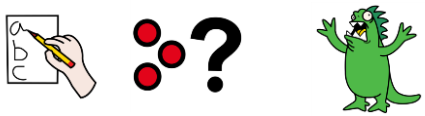

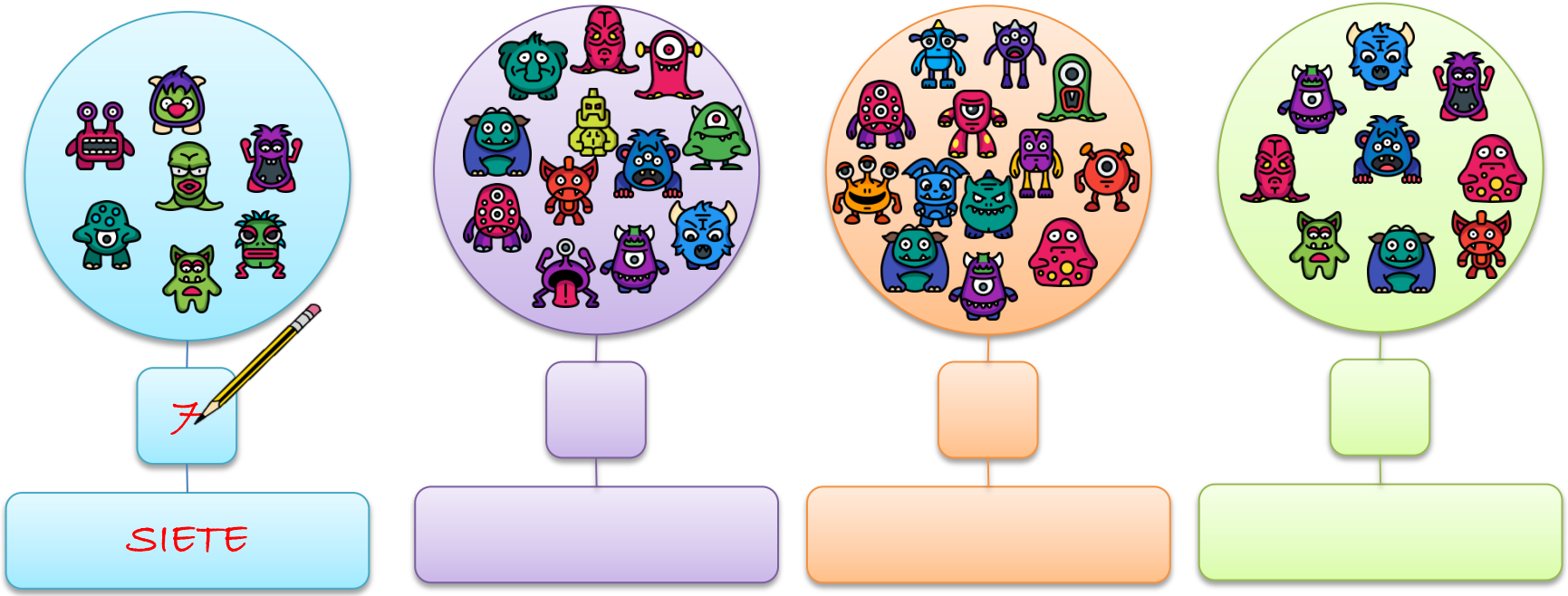

ESCRIBE CUÁNTOS MONSTRUOS HAY:

1	2	3	4	5	6	7	8	9	10
UNO	DOS	TRES	CUATRO	CINCO	SEIS	SIETE	OCHO	NUEVE	DIEZ
11	**12**	**13**	**14**	**15**	**16**	**17**	**18**	**19**	**20**
ONCE	DOCE	TRECE	CATORCE	QUINCE	DIECISEIS	DIECISIETE	DIECIOCHO	DIECINUEVE	VEINTE

Autor pictogramas: Sergio Palao **Procedencia:** ARASAAC (http://arasaac.org) **Licencia:** CC (BY-NC-SA) **Propiedad:** Gobierno de Aragón
Material elaborado por: Alba Pérez Fdez. www.innovaeducacionintegral.com www.creandoenespecial.blogspot.com

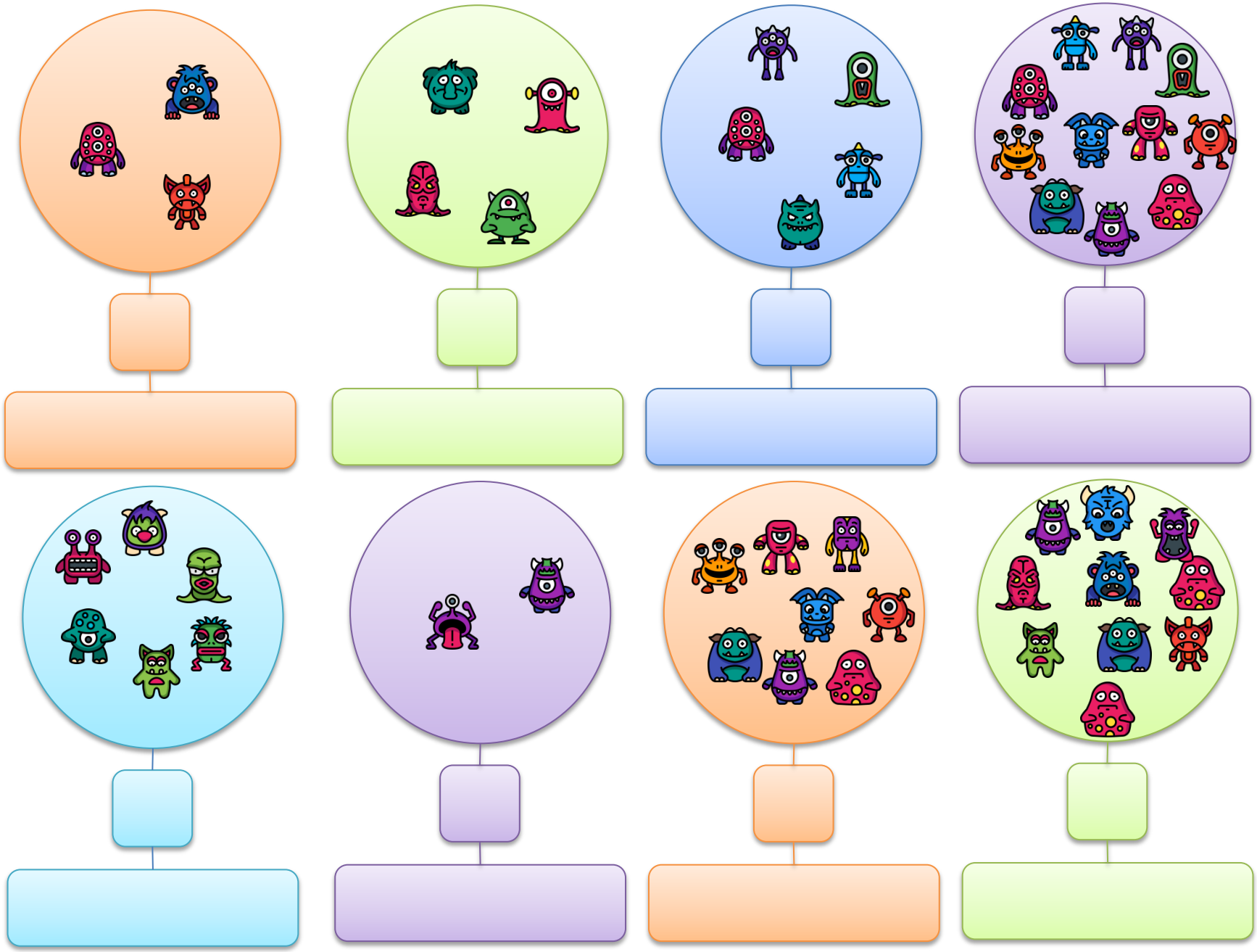

Autor pictogramas: Sergio Palao **Procedencia:** ARASAAC (http://arasaac.org) **Licencia:** CC (BY-NC-SA) **Propiedad:** Gobierno de Aragón
Material elaborado por: Alba Pérez Fdez. www.innovaeducacionintegral.com www.creandoenespecial.blogspot.com

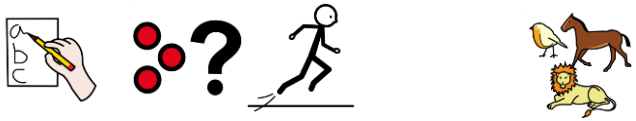

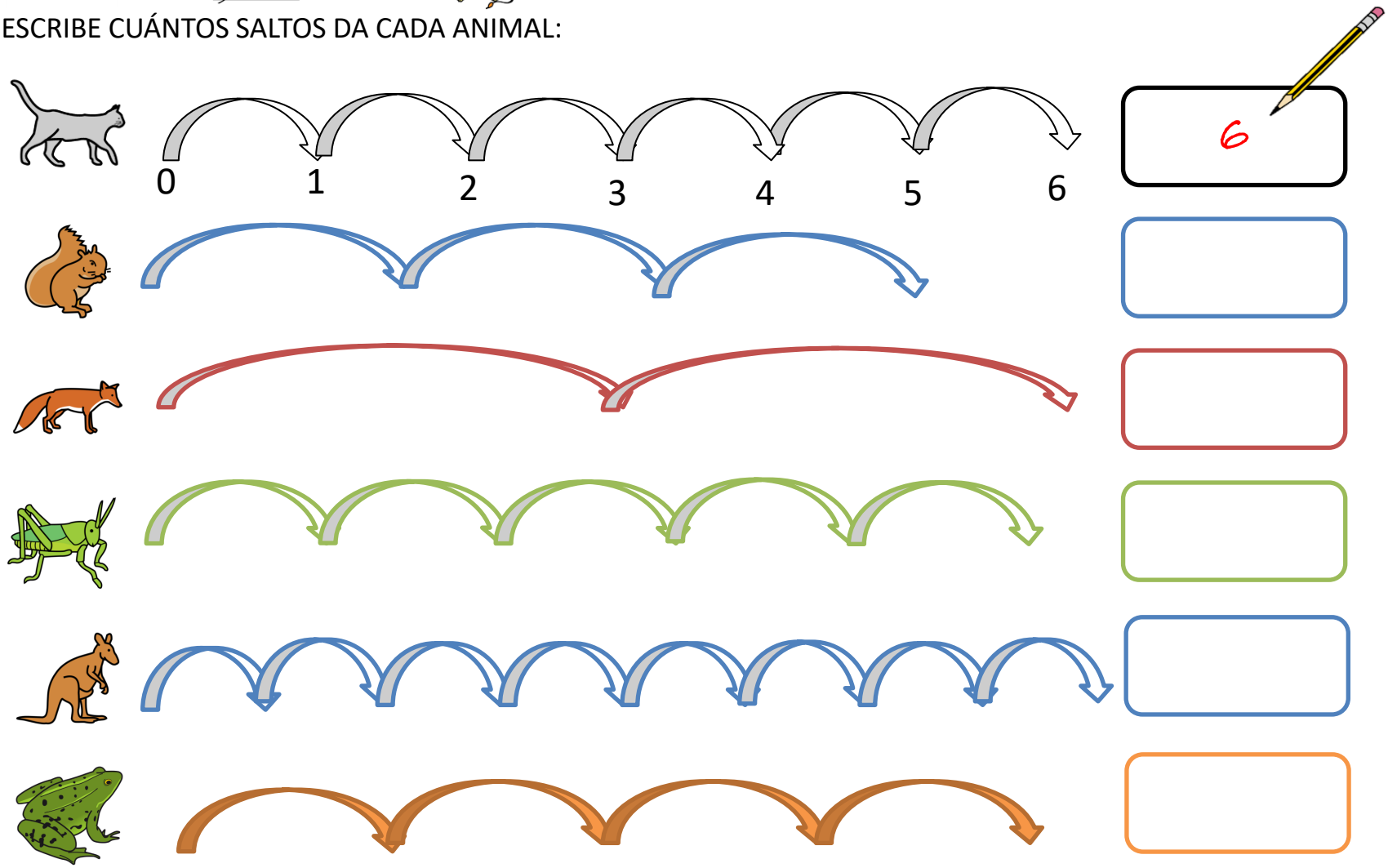

ESCRIBE CUÁNTOS SALTOS DA CADA ANIMAL:

Autor pictogramas: Sergio Palao **Procedencia:** ARASAAC (http://arasaac.org) **Licencia:** CC (BY-NC-SA) **Propiedad:** Gobierno de Aragón
Material elaborado por: Alba Pérez Fdez. www.innovaeducacionintegral.com www.creandoenespecial.blogspot.com

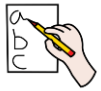
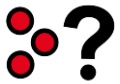
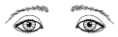
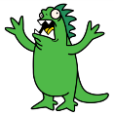

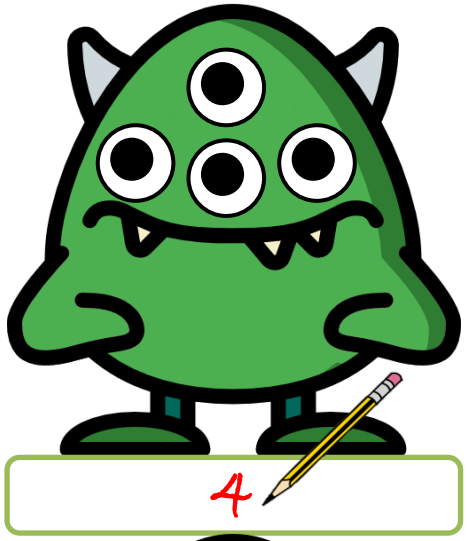

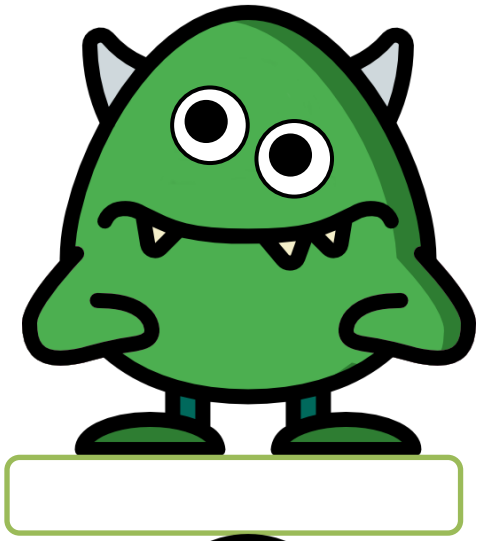

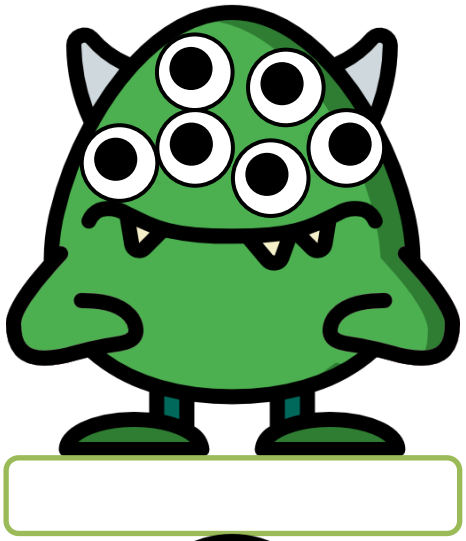

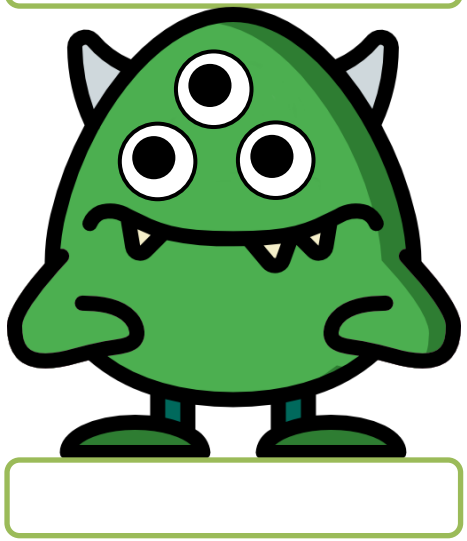

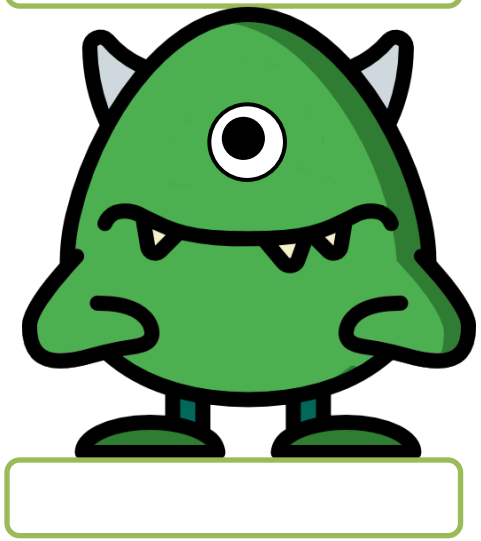

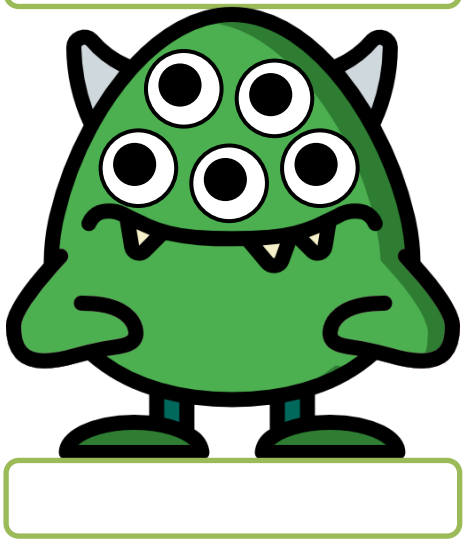

ESCRIBE CUÁNTOS OJOS TIENE CADA MONSTRUO:

Autor pictogramas: Sergio Palao **Procedencia:** ARASAAC (http://arasaac.org) **Licencia:** CC (BY-NC-SA) **Propiedad:** Gobierno de Aragón
Material elaborado por: Alba Pérez Fdez. www.innovaeducacionintegral.com www.creandoenespecial.blogspot.com

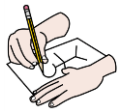
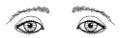
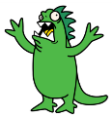

DIBUJA LOS OJOS DE CADA MONSTRUO

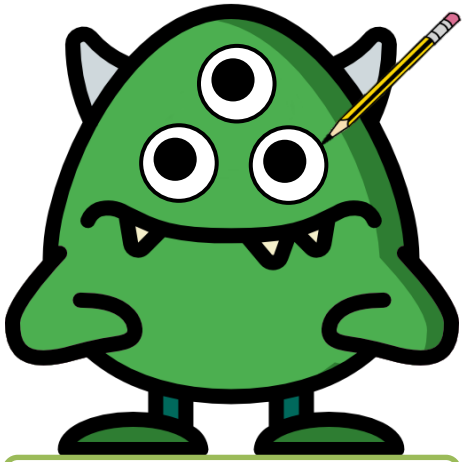

3

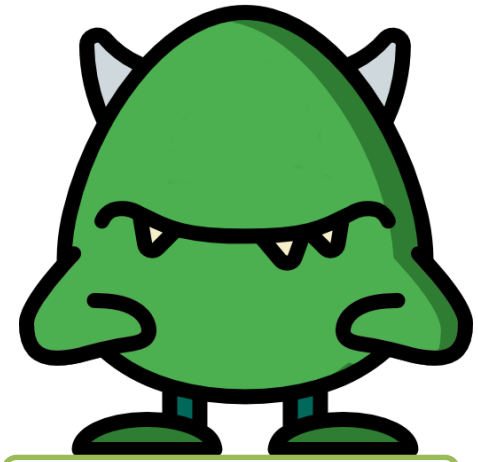

11

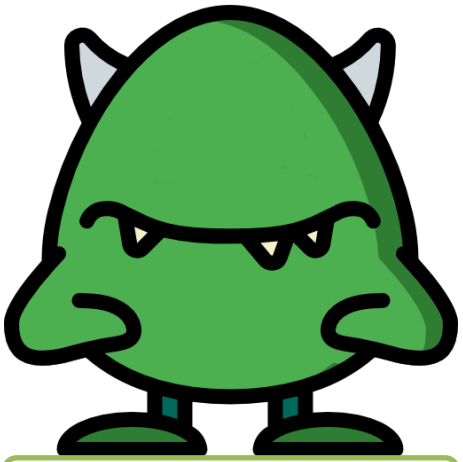

9

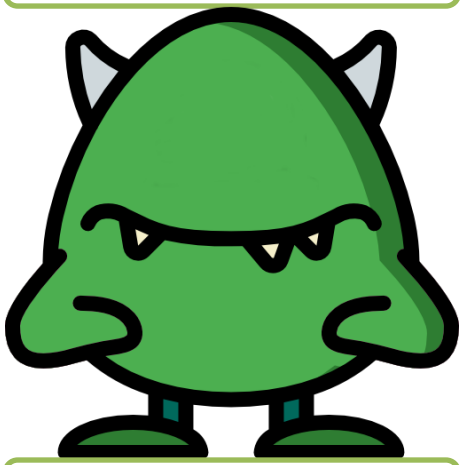

13

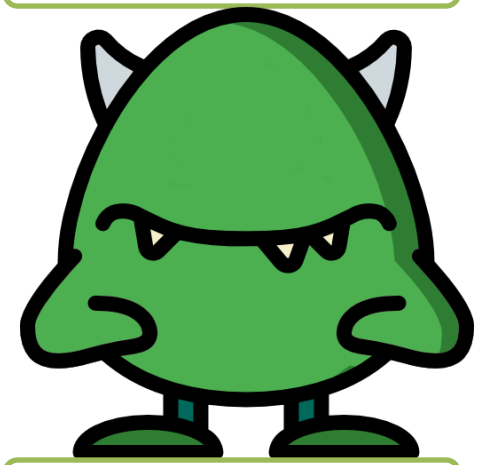

15

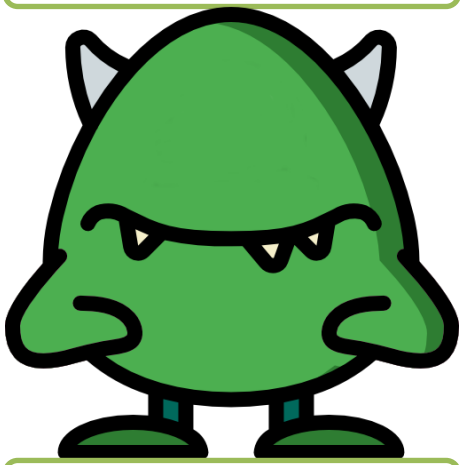

14

Autor pictogramas: Sergio Palao **Procedencia:** ARASAAC (http://arasaac.org) **Licencia:** CC (BY-NC-SA) **Propiedad:** Gobierno de Aragón
Material elaborado por: Alba Pérez Fdez. www.innovaeducacionintegral.com www.creandoenespecial.blogspot.com

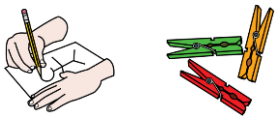

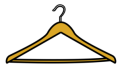

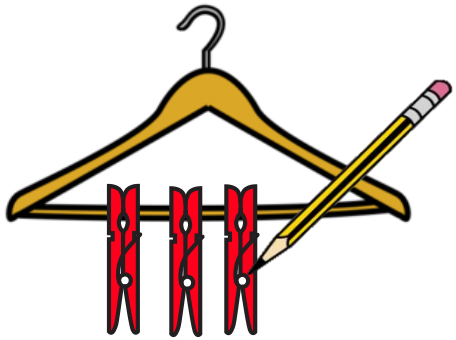

DIBUJA LAS PINZAS QUE HAY EN CADA PERCHA:

3

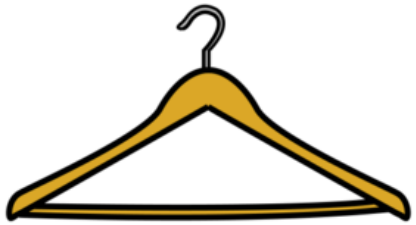

12

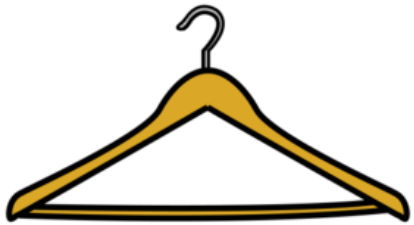

8

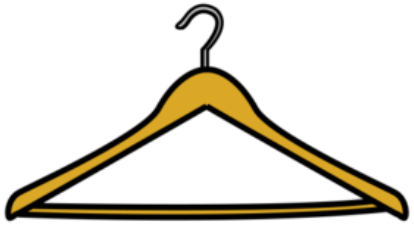

16

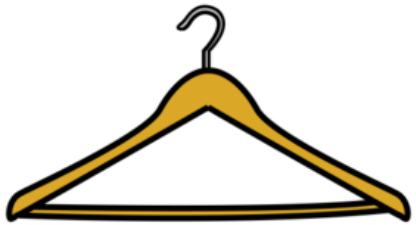

17

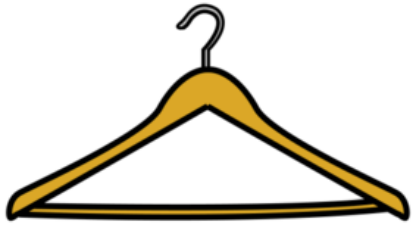

18

Autor pictogramas: Sergio Palao **Procedencia:** ARASAAC (http://arasaac.org) **Licencia:** CC (BY-NC-SA) **Propiedad:** Gobierno de Aragón
Material elaborado por: Alba Pérez Fdez. www.innovaeducacionintegral.com www.creandoenespecial.blogspot.com

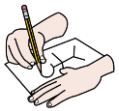
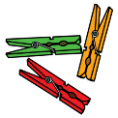
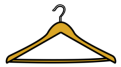

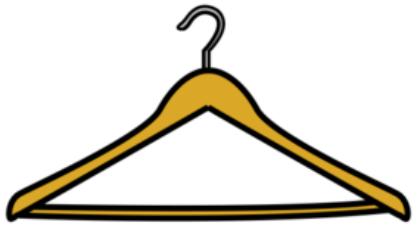

DIBUJA LAS PINZAS QUE HAY EN CADA PERCHA:

4

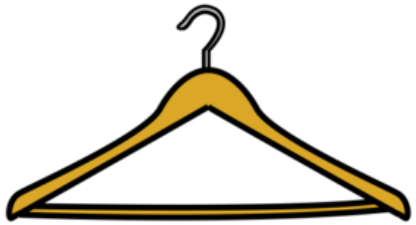

5

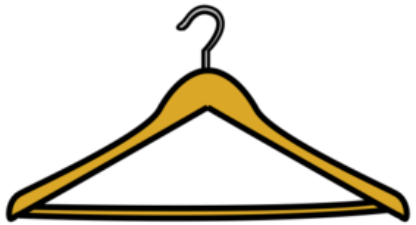

10

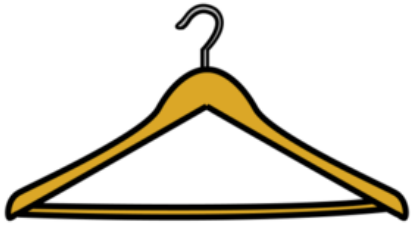

19

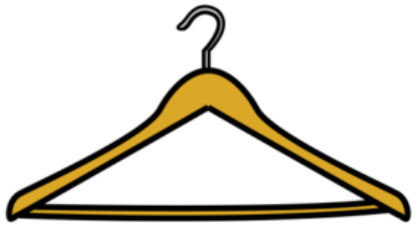

20

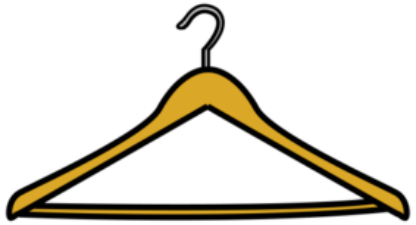

2

Autor pictogramas: Sergio Palao **Procedencia:** ARASAAC (http://arasaac.org) **Licencia:** CC (BY-NC-SA) **Propiedad:** Gobierno de Aragón
Material elaborado por: Alba Pérez Fdez. www.innovaeducacionintegral.com www.creandoenespecial.blogspot.com

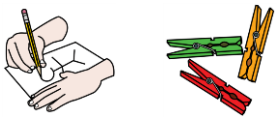

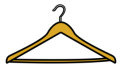

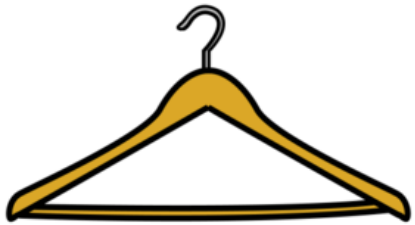

DIBUJA LAS PINZAS QUE HAY EN CADA PERCHA:

1

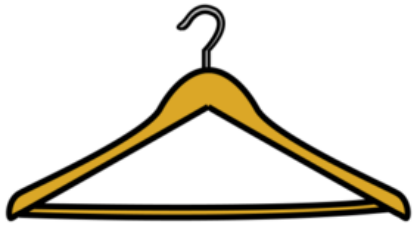

6

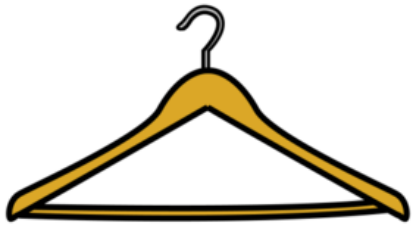

9

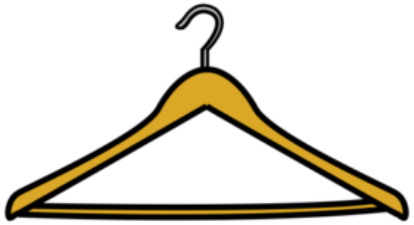

11

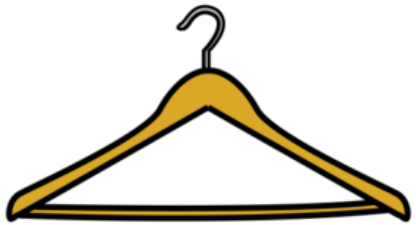

7

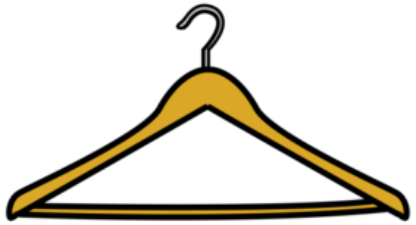

13

Autor pictogramas: Sergio Palao **Procedencia:** ARASAAC (http://arasaac.org) **Licencia:** CC (BY-NC-SA) **Propiedad:** Gobierno de Aragón
Material elaborado por: Alba Pérez Fdez. www.innovaeducacionintegral.com www.creandoenespecial.blogspot.com

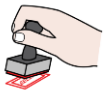

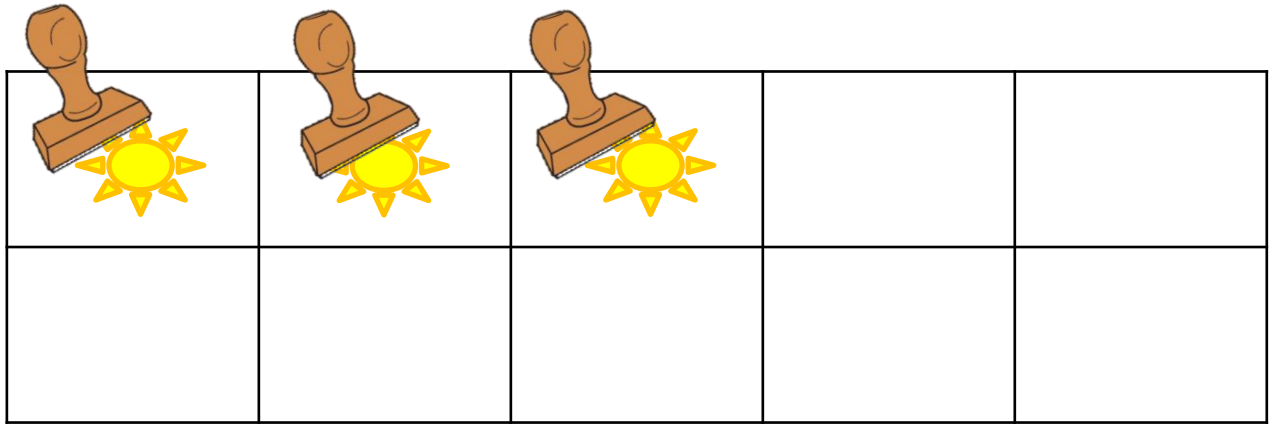

SELLA:

3

5

Autor pictogramas: Sergio Palao **Procedencia:** ARASAAC (http://arasaac.org) **Licencia:** CC (BY-NC-SA) **Propiedad:** Gobierno de Aragón
Material elaborado por: Alba Pérez Fdez. www.innovaeducacionintegral.com www.creandoenespecial.blogspot.com

2

8

6

Autor pictogramas: Sergio Palao **Procedencia:** ARASAAC (http://arasaac.org) **Licencia:** CC (BY-NC-SA) **Propiedad:** Gobierno de Aragón
Material elaborado por: Alba Pérez Fdez. www.innovaeducacionintegral.com www.creandoenespecial.blogspot.com

7

10

1

Autor pictogramas: Sergio Palao **Procedencia:** ARASAAC (http://arasaac.org) **Licencia:** CC (BY-NC-SA) **Propiedad:** Gobierno de Aragón
Material elaborado por: Alba Pérez Fdez. www.innovaeducacionintegral.com www.creandoenespecial.blogspot.com

4

9

3

Autor pictogramas: Sergio Palao **Procedencia:** ARASAAC (http://arasaac.org) **Licencia:** CC (BY-NC-SA) **Propiedad:** Gobierno de Aragón
Material elaborado por: Alba Pérez Fdez. www.innovaeducacionintegral.com www.creandoenespecial.blogspot.com

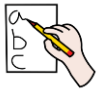

1 2 3

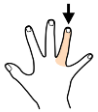

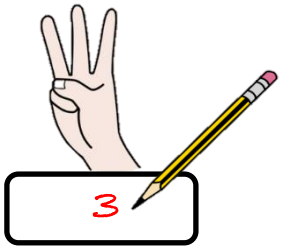

ESCRIBE EL NÚMERO DE DEDOS QUE HAY:

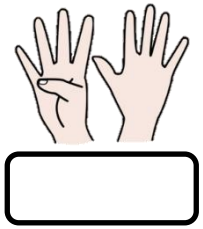

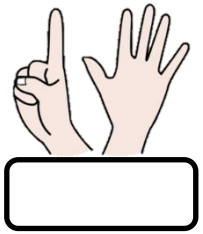

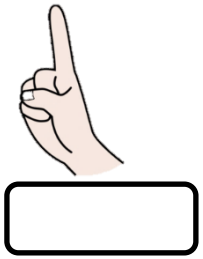

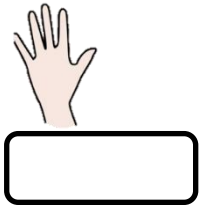

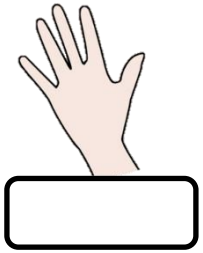

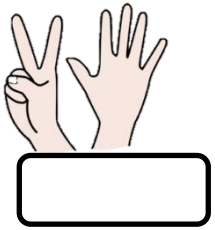

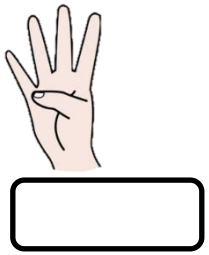

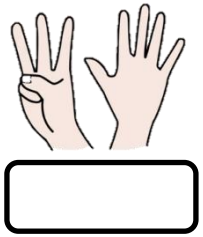

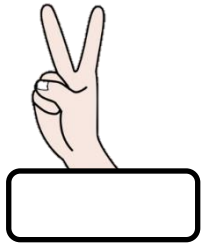

Autor pictogramas: Sergio Palao **Procedencia:** ARASAAC (http://arasaac.org) **Licencia:** CC (BY-NC-SA) **Propiedad:** Gobierno de Aragón
Material elaborado por: Alba Pérez Fdez. www.innovaeducacionintegral.com www.creandoenespecial.blogspot.com

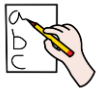

1 2 3

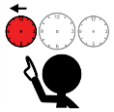

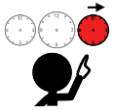

ESCRIBE EL NÚMERO QUE VA ANTES Y EL QUE VA DESPUÉS:

1	2	3
	9	
	6	
	16	
	9	
	12	

	8	
	11	
	3	
	10	
	5	
	15	

	4	
	14	
	18	
	13	
	7	
	17	

Autor pictogramas: Sergio Palao **Procedencia:** ARASAAC (http://arasaac.org) **Licencia:** CC (BY-NC-SA) **Propiedad:** Gobierno de Aragón
Material elaborado por: Alba Pérez Fdez. www.innovaeducacionintegral.com www.creandoenespecial.blogspot.com

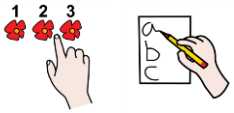

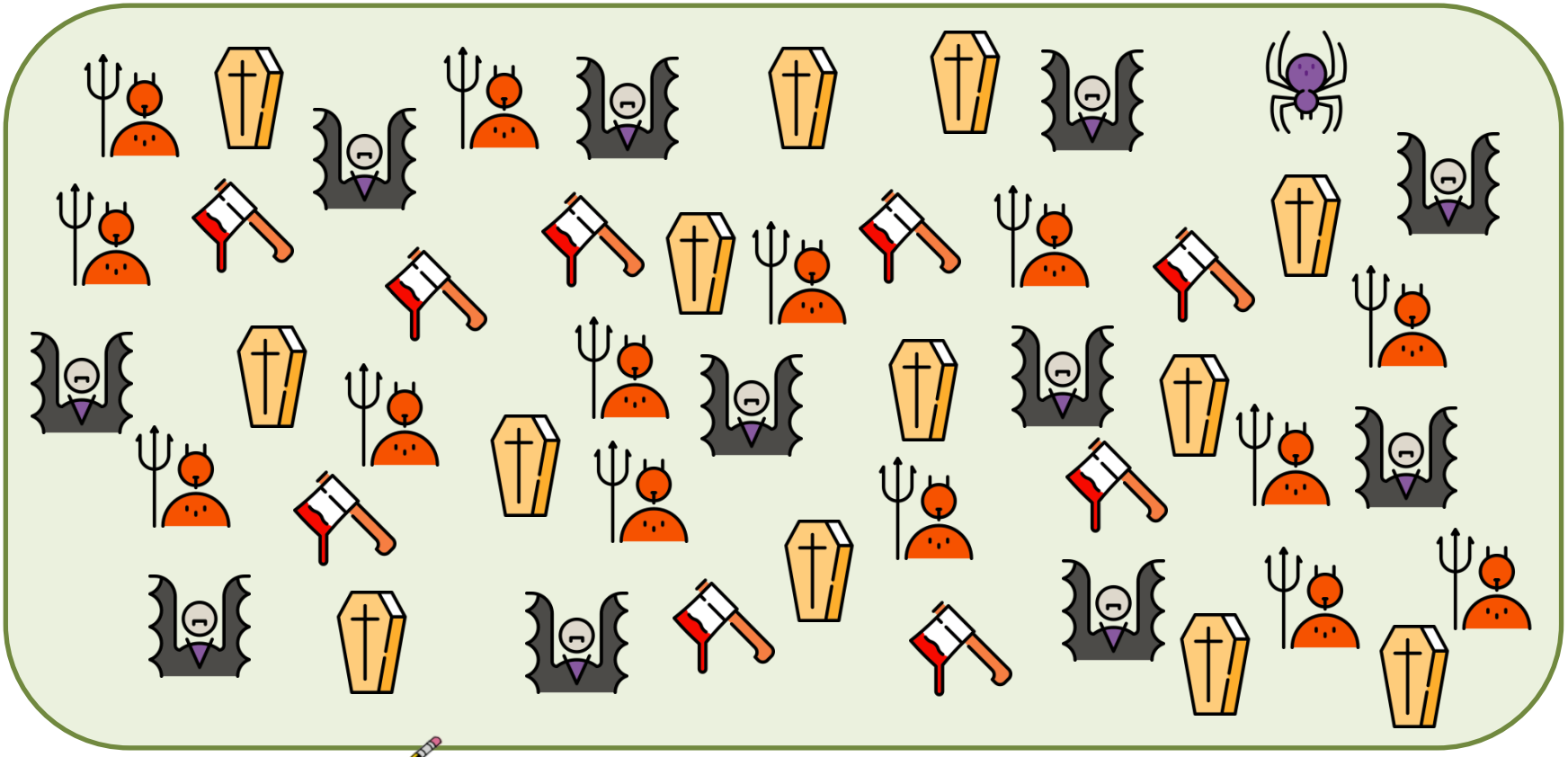

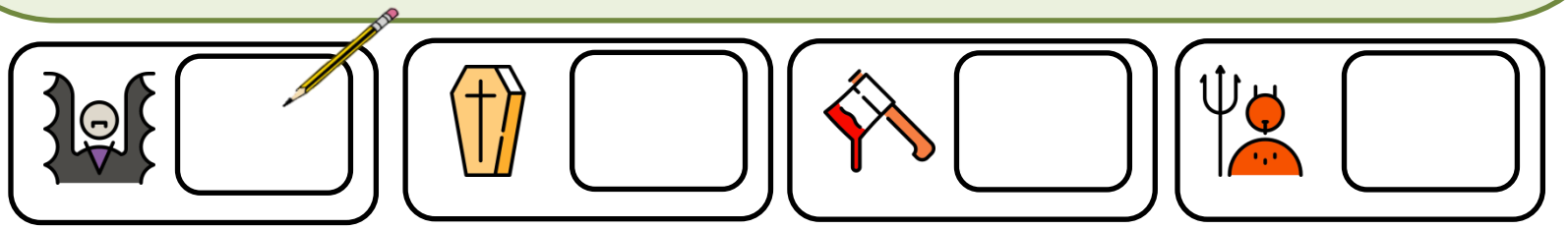

CUENTA Y ESCRIBE:

Autor pictogramas: Sergio Palao **Procedencia:** ARASAAC (http://arasaac.org) **Licencia:** CC (BY-NC-SA) **Propiedad:** Gobierno de Aragón
Material elaborado por: Alba Pérez Fdez. www.innovaeducacionintegral.com www.creandoenespecial.blogspot.com

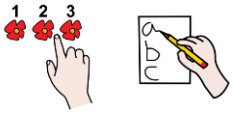

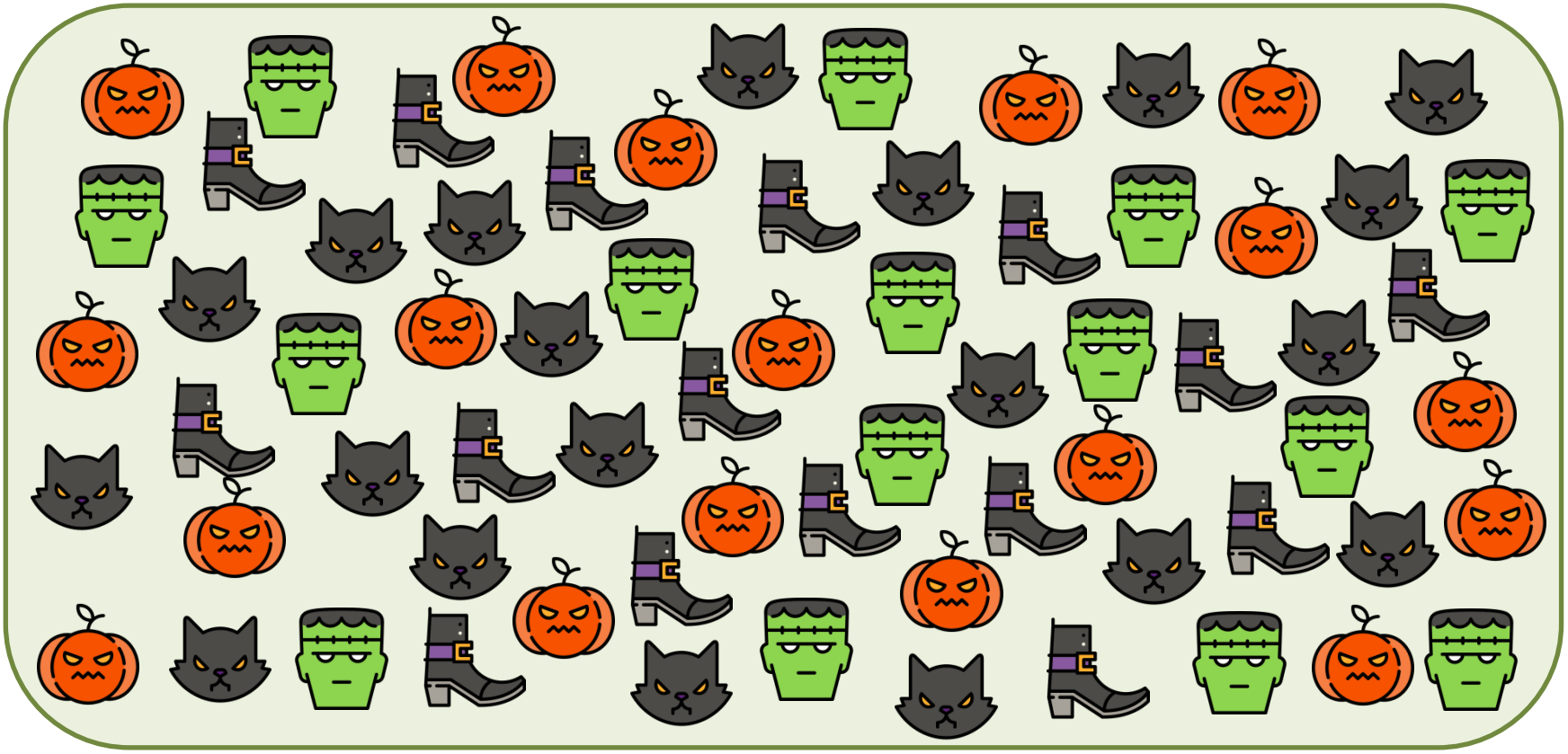

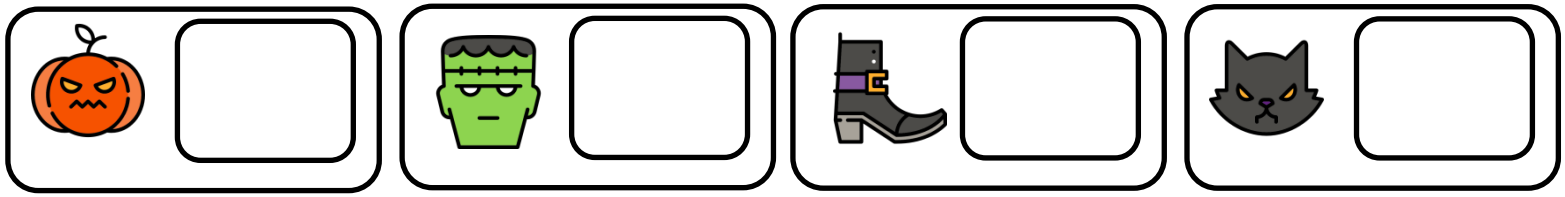

CUENTA Y ESCRIBE:

Autor pictogramas: Sergio Palao **Procedencia:** ARASAAC (http://arasaac.org) **Licencia:** CC (BY-NC-SA) **Propiedad:** Gobierno de Aragón
Material elaborado por: Alba Pérez Fdez. www.innovaeducacionintegral.com www.creandoenespecial.blogspot.com

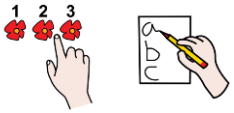

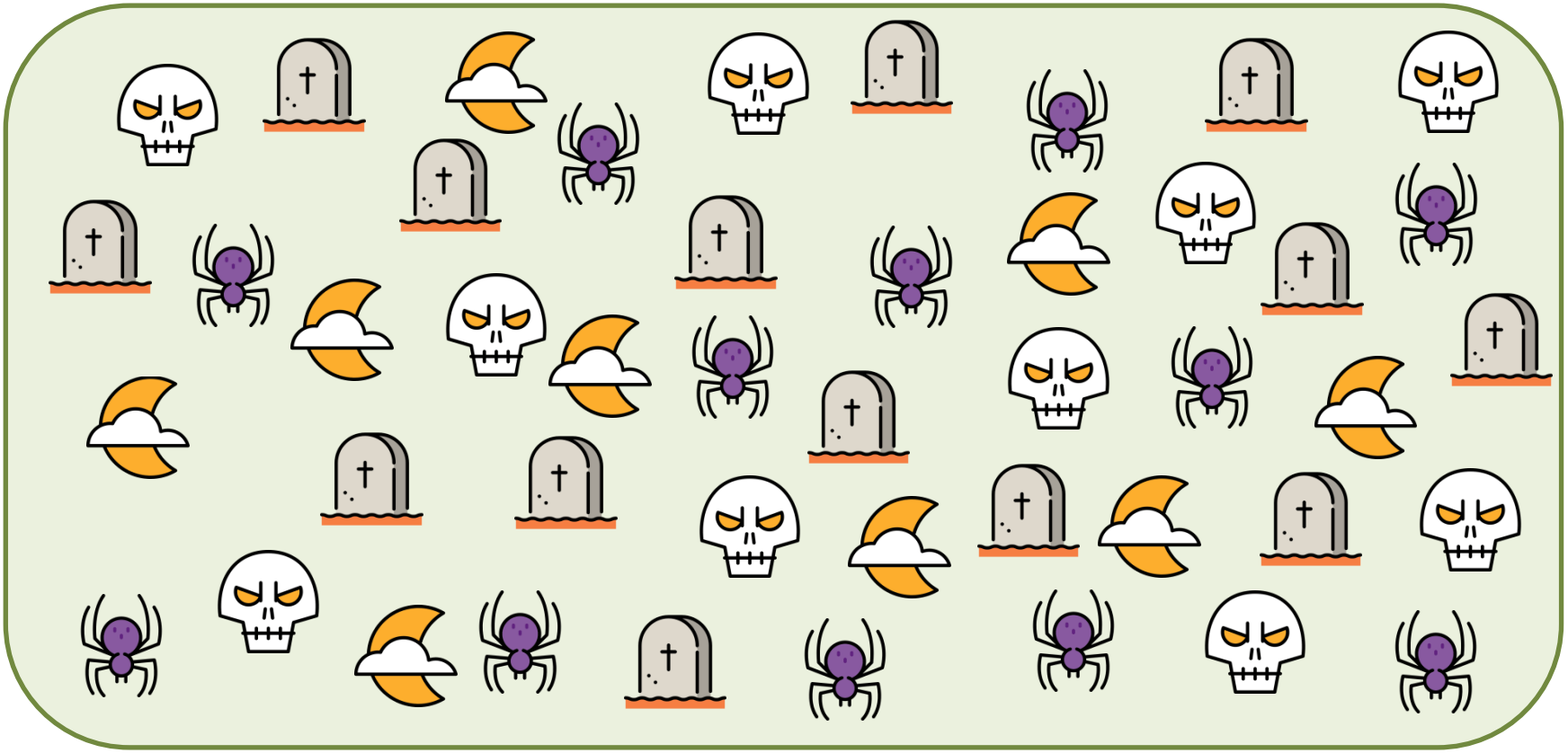

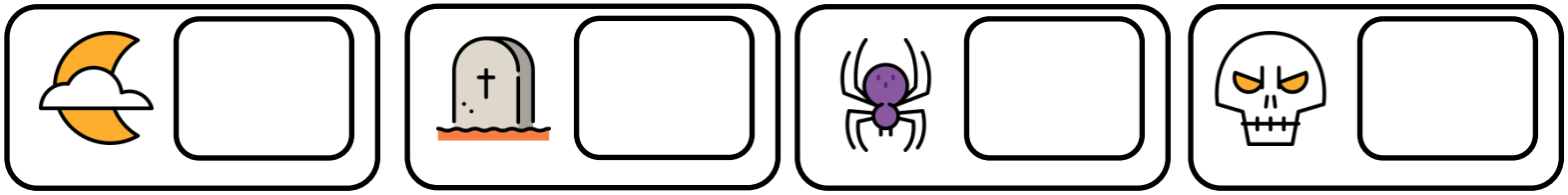

CUENTA Y ESCRIBE:

Autor pictogramas: Sergio Palao **Procedencia:** ARASAAC (http://arasaac.org) **Licencia:** CC (BY-NC-SA) **Propiedad:** Gobierno de Aragón
Material elaborado por: Alba Pérez Fdez. www.innovaeducacionintegral.com www.creandoenespecial.blogspot.com

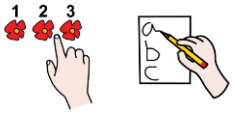

CUENTA Y ESCRIBE

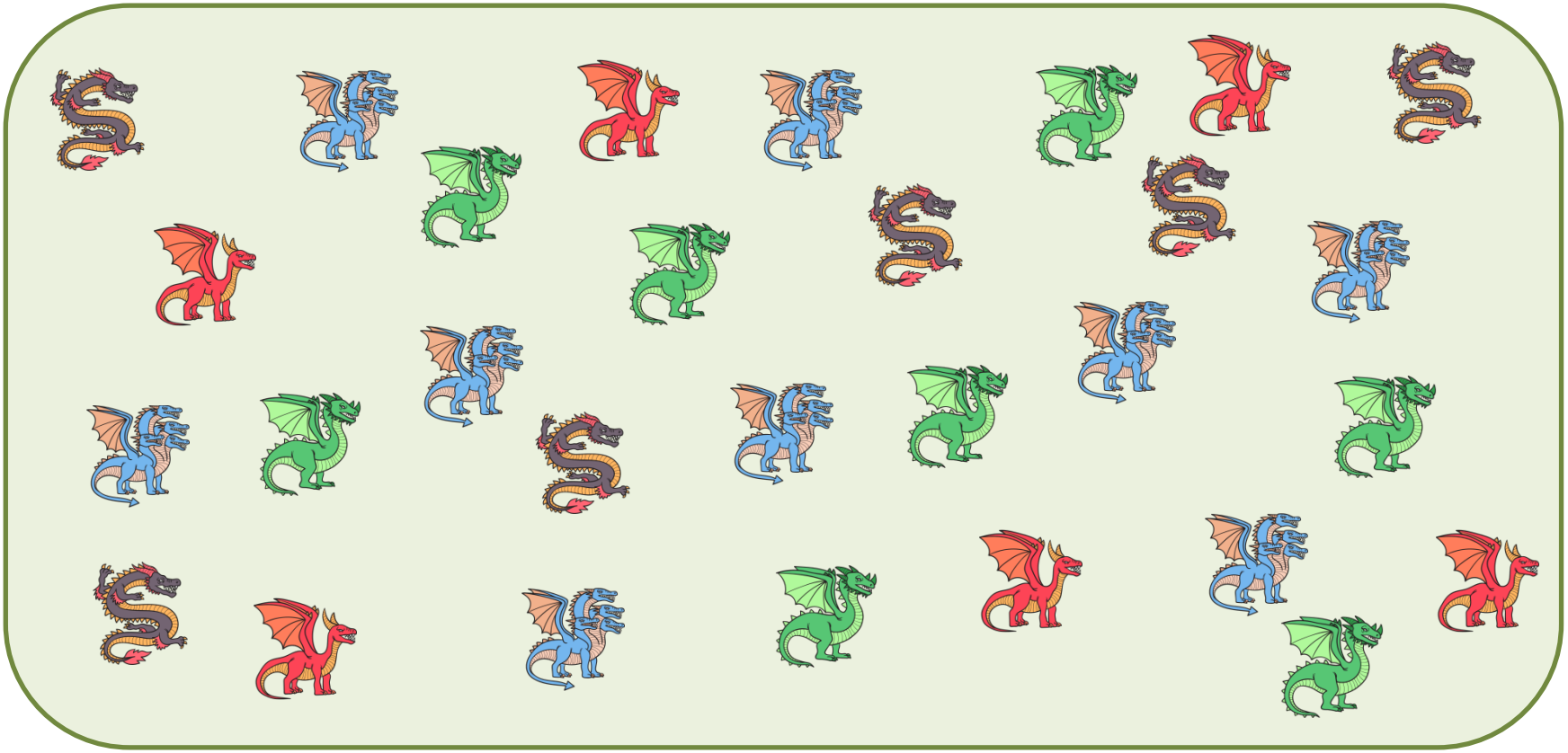

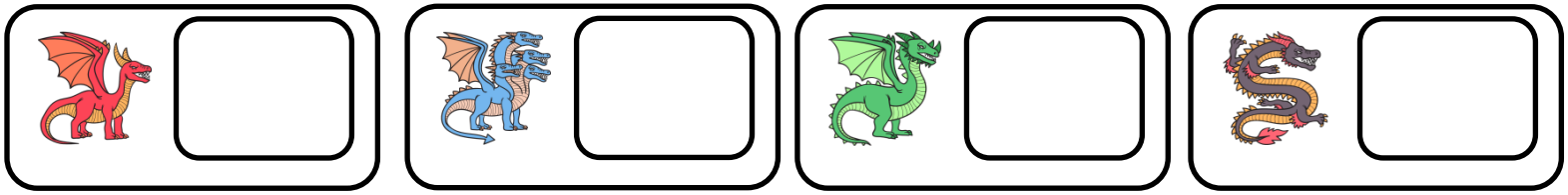

Autor pictogramas: Sergio Palao **Procedencia:** ARASAAC (http://arasaac.org) **Licencia:** CC (BY-NC-SA) **Propiedad:** Gobierno de Aragón
Material elaborado por: Alba Pérez Fdez. www.innovaeducacionintegral.com www.creandoenespecial.blogspot.com

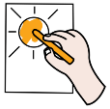

PINTA:

3

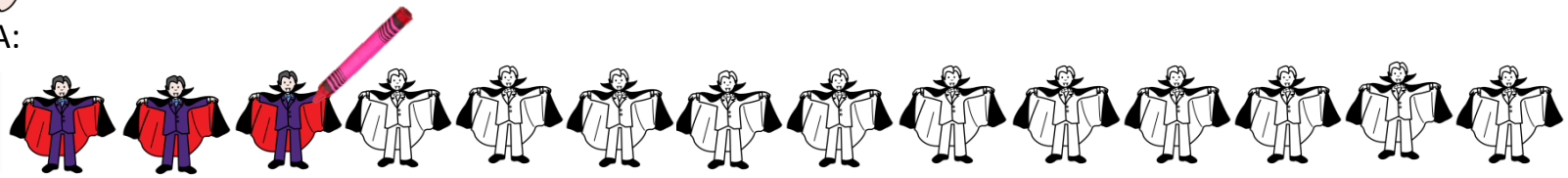

5

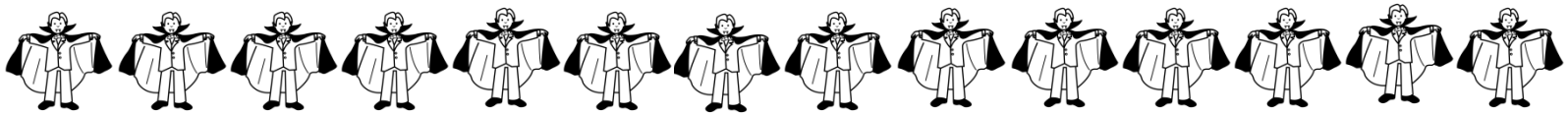

12

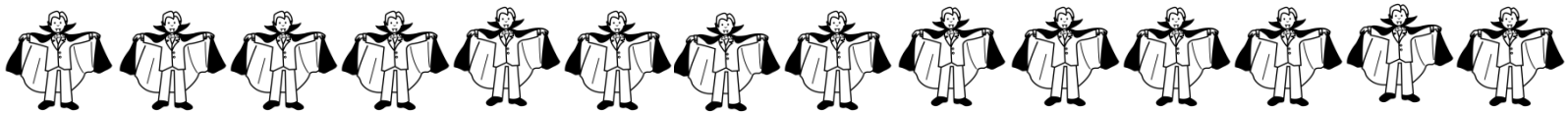

13

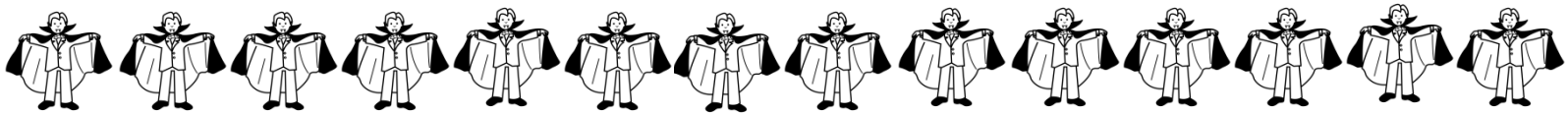

6

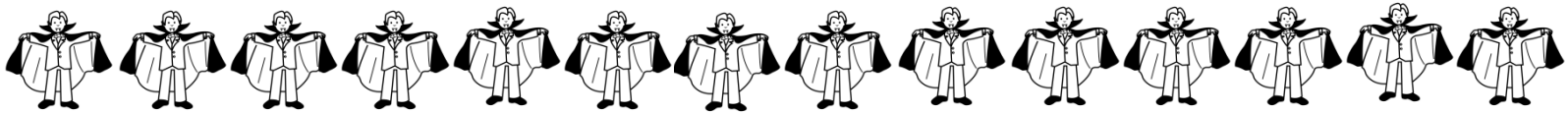

8

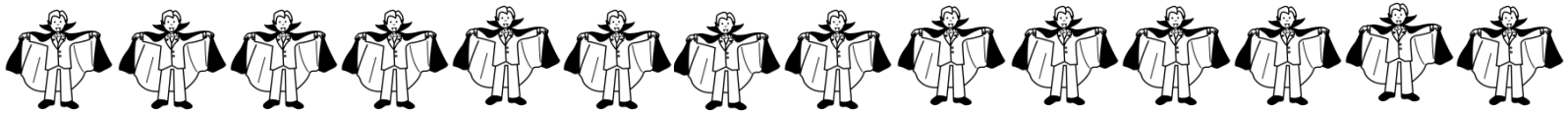

2

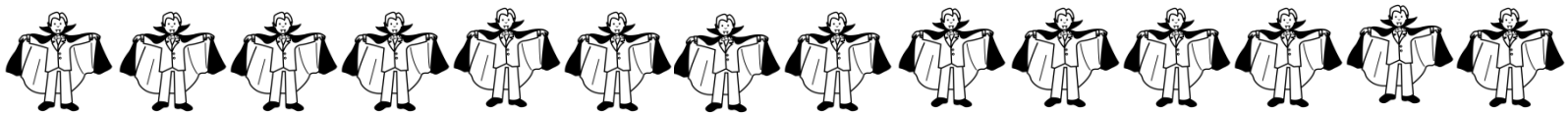

Autor pictogramas: Sergio Palao **Procedencia:** ARASAAC (http://arasaac.org) **Licencia:** CC (BY-NC-SA) **Propiedad:** Gobierno de Aragón
Material elaborado por: Alba Pérez Fdez. www.innovaeducacionintegral.com www.creandoenespecial.blogspot.com

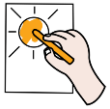

PINTA:

4

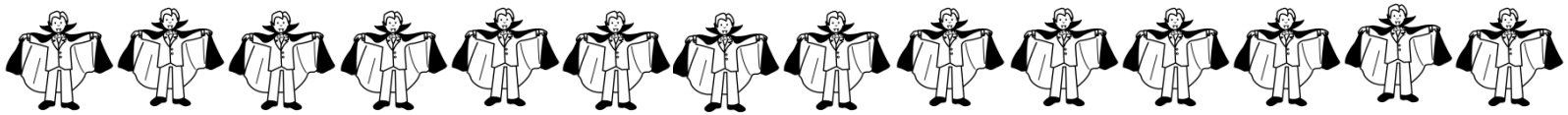

5

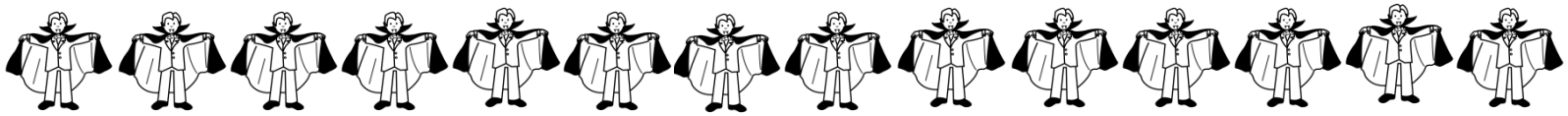

14

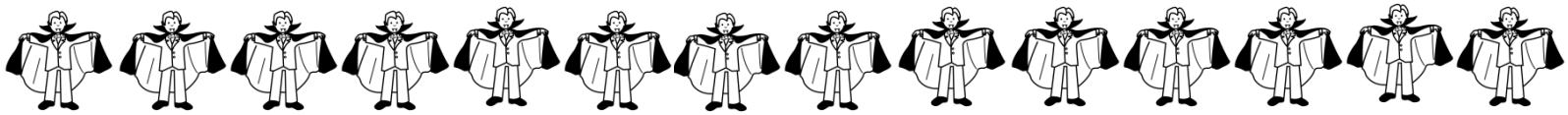

11

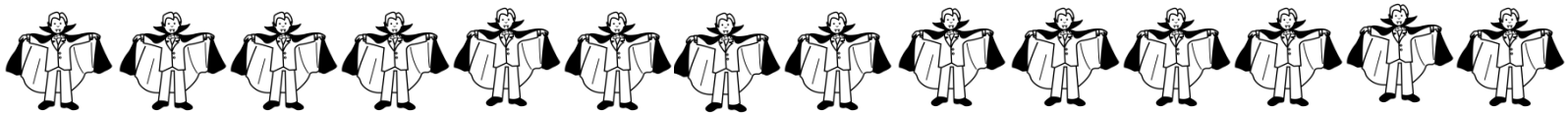

7

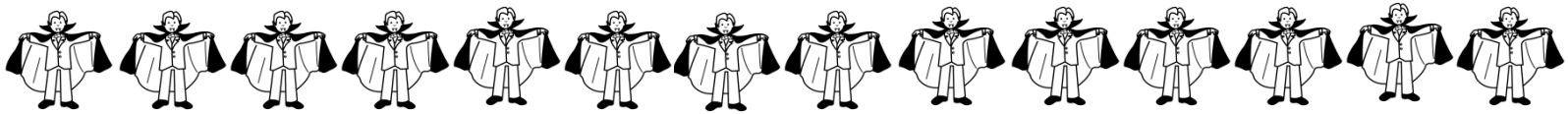

10

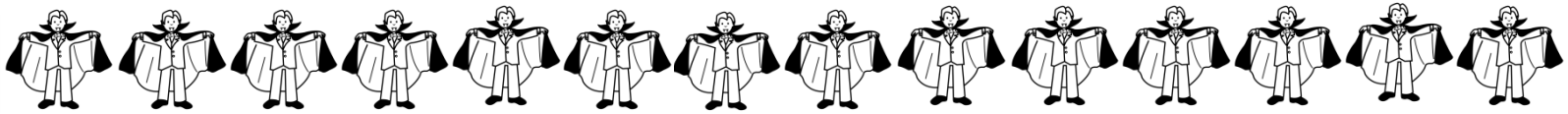

9

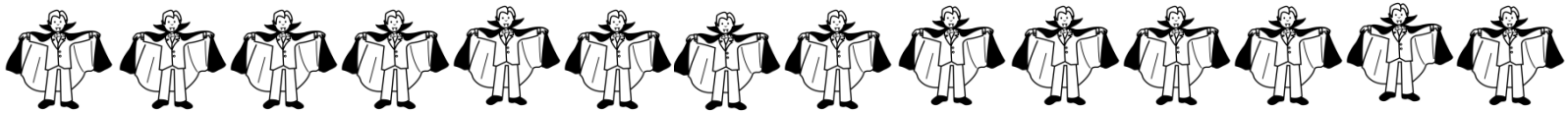

Autor pictogramas: Sergio Palao **Procedencia:** ARASAAC (http://arasaac.org) **Licencia:** CC (BY-NC-SA) **Propiedad:** Gobierno de Aragón
Material elaborado por: Alba Pérez Fdez. www.innovaeducacionintegral.com www.creandoenespecial.blogspot.com

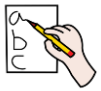

1 2 3

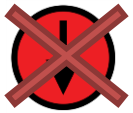

ESCRIBE LOS NÚMEROS QUE FALTAN:

1	2	3		5			8	9	
11		13	14		16	17		19	

	2			5		7			10
11		13		15	16		18		20

1			4		6		8		10
	12		14		16			19	20

		3		5	6	7		9	
	12		14	15		17	18		

1	2		4				8	9	
11		13			16				20

Autor pictogramas: Sergio Palao **Procedencia:** ARASAAC (http://arasaac.org) **Licencia:** CC (BY-NC-SA) **Propiedad:** Gobierno de Aragón
Material elaborado por: Alba Pérez Fdez. www.innovaeducacionintegral.com www.creandoenespecial.blogspot.com

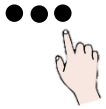

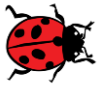

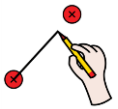

1 2 3

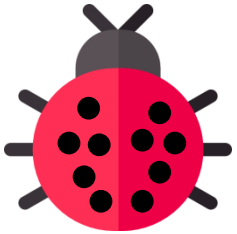

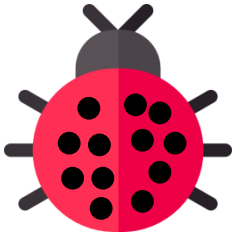

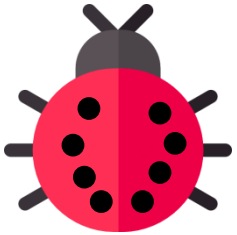

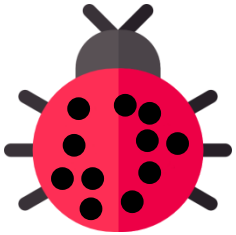

CUENTA LOS PUNTOS DE LAS MARIQUITAS Y UNE CON SU NÚMERO

8

10

11

12

Autor pictogramas: Sergio Palao **Procedencia:** ARASAAC (http://arasaac.org) **Licencia:** CC (BY-NC-SA) **Propiedad:** Gobierno de Aragón
Material elaborado por: Alba Pérez Fdez. www.innovaeducacionintegral.com www.creandoenespecial.blogspot.com

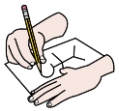
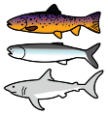
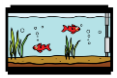

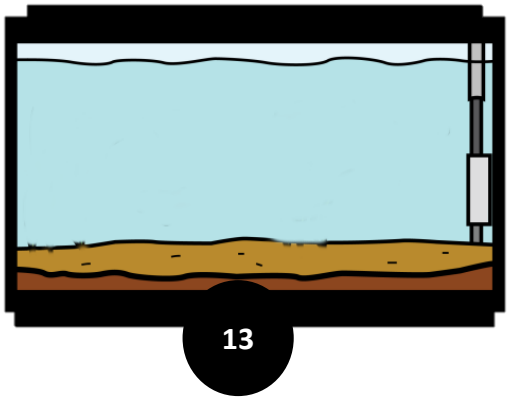

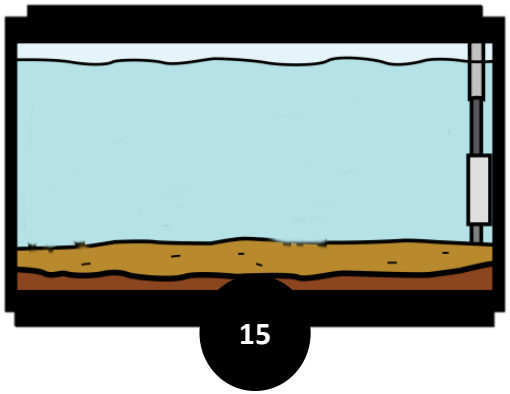

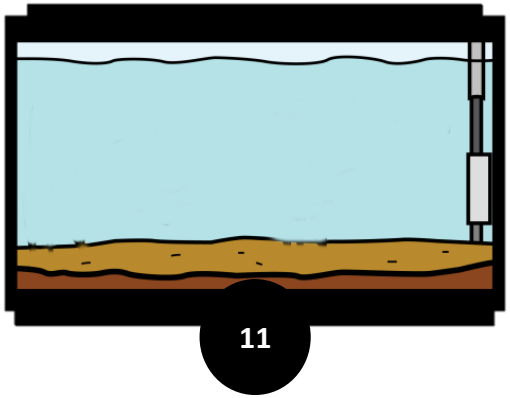

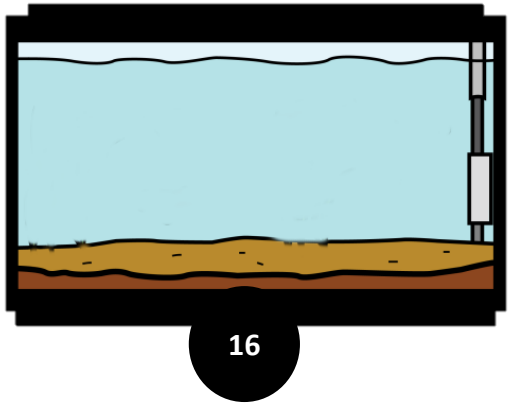

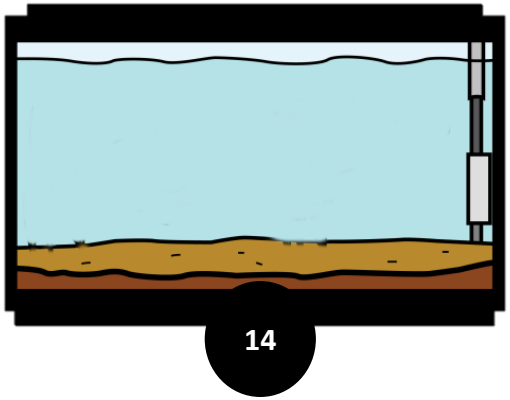

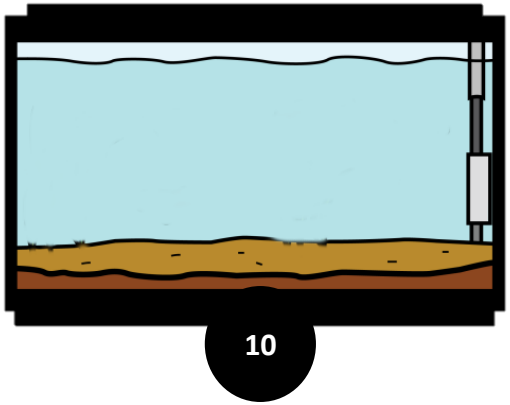

DIBUJA LOS PECES DE CADA PECERA:

Autor pictogramas: Sergio Palao **Procedencia:** ARASAAC (http://arasaac.org) **Licencia:** CC (BY-NC-SA) **Propiedad:** Gobierno de Aragón
Material elaborado por: Alba Pérez Fdez. www.innovaeducacionintegral.com www.creandoenespecial.blogspot.com

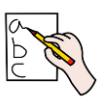

> < =

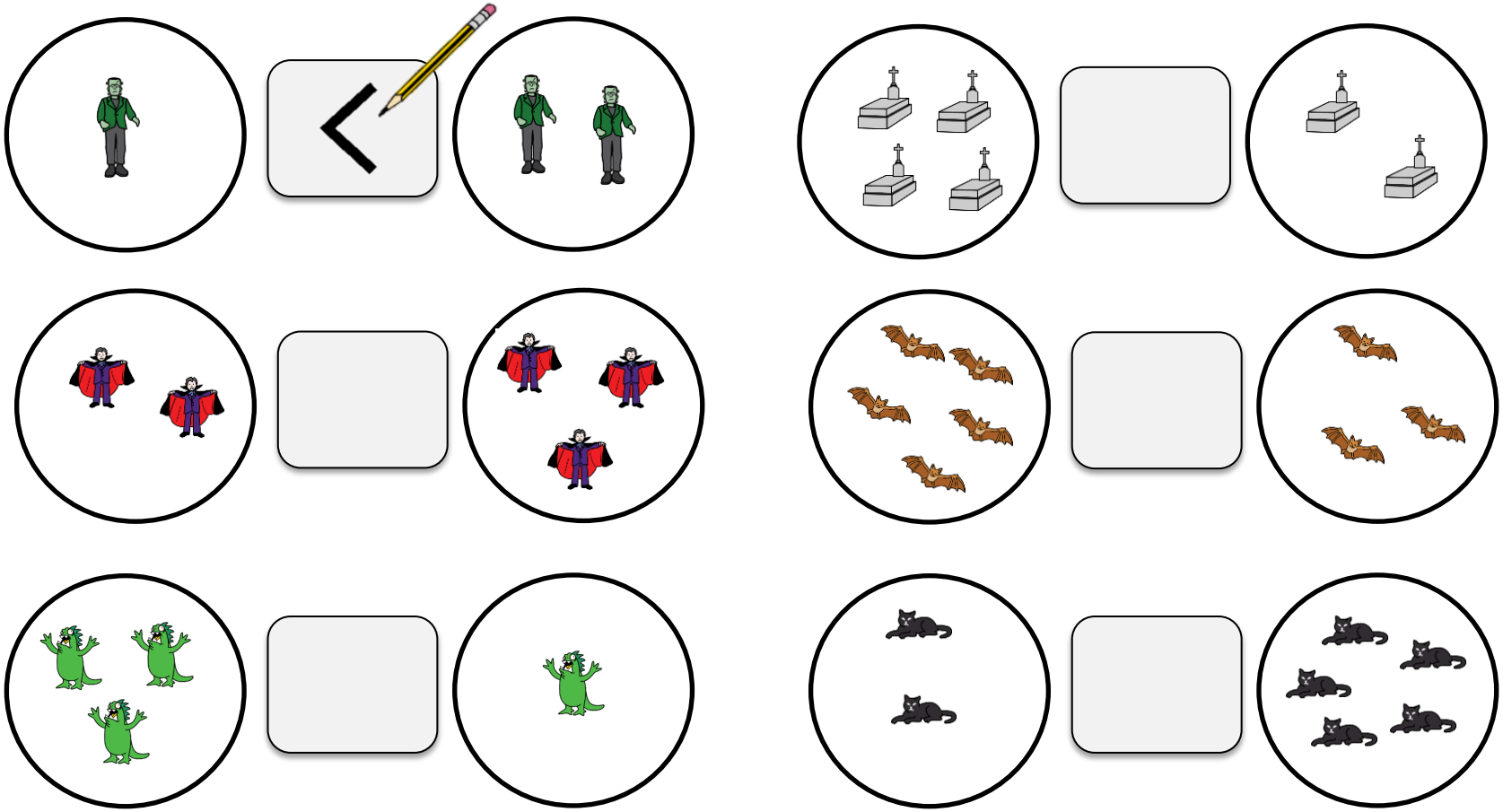

ESCRIBE MAYOR, MENOR O IGUAL:

Autor pictogramas: Sergio Palao **Procedencia:** ARASAAC (http://arasaac.org) **Licencia:** CC (BY-NC-SA) **Propiedad:** Gobierno de Aragón
Material elaborado por: Alba Pérez Fdez. www.innovaeducacionintegral.com www.creandoenespecial.blogspot.com

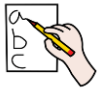

> < =

ESCRIBE MAYOR, MENOR O IGUAL:

5 ☐ 15

14 ☐ 11

16 ☐ 20

12 ☐ 17

18 ☐ 7

19 ☐ 13

Autor pictogramas: Sergio Palao **Procedencia:** ARASAAC (http://arasaac.org) **Licencia:** CC (BY-NC-SA) **Propiedad:** Gobierno de Aragón
Material elaborado por: Alba Pérez Fdez. www.innovaeducacionintegral.com www.creandoenespecial.blogspot.com

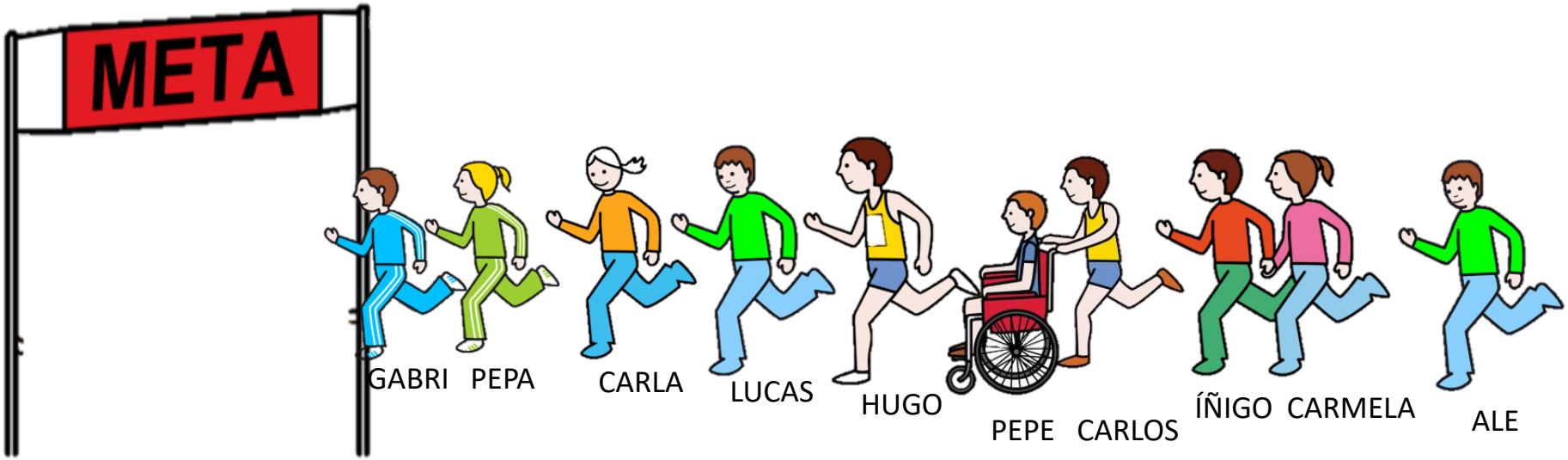

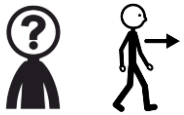

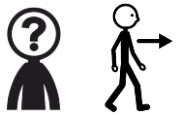

1º

¿QUIÉN VA DE PRIMERO?

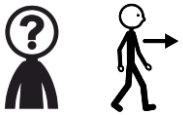

3º

¿QUIÉN VA DE TERCERA?

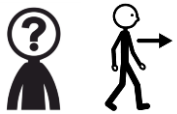

5º

¿QUIÉN VA DE QUINTO?

7º

¿QUIÉN VA DE SÉPTIMO?

Autor pictogramas: Sergio Palao **Procedencia:** ARASAAC (http://arasaac.org) **Licencia:** CC (BY-NC-SA) **Propiedad:** Gobierno de Aragón
Material elaborado por: Alba Pérez Fdez. www.innovaeducacionintegral.com www.creandoenespecial.blogspot.com

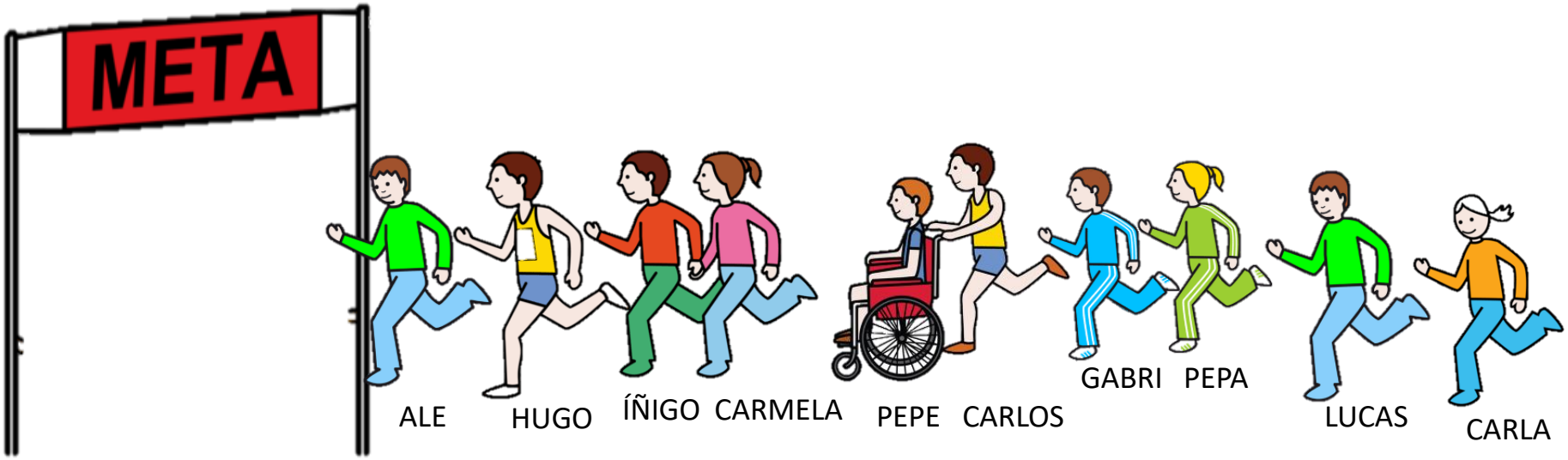

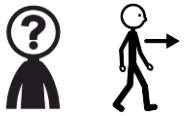

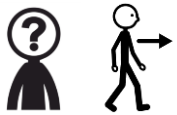

2º

¿QUIÉN VA DE SEGUNDO?

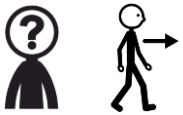

4º

¿QUIÉN VA DE CUARTO?

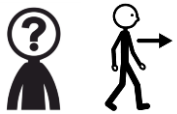

6º

¿QUIÉN VA DE SEXTO?

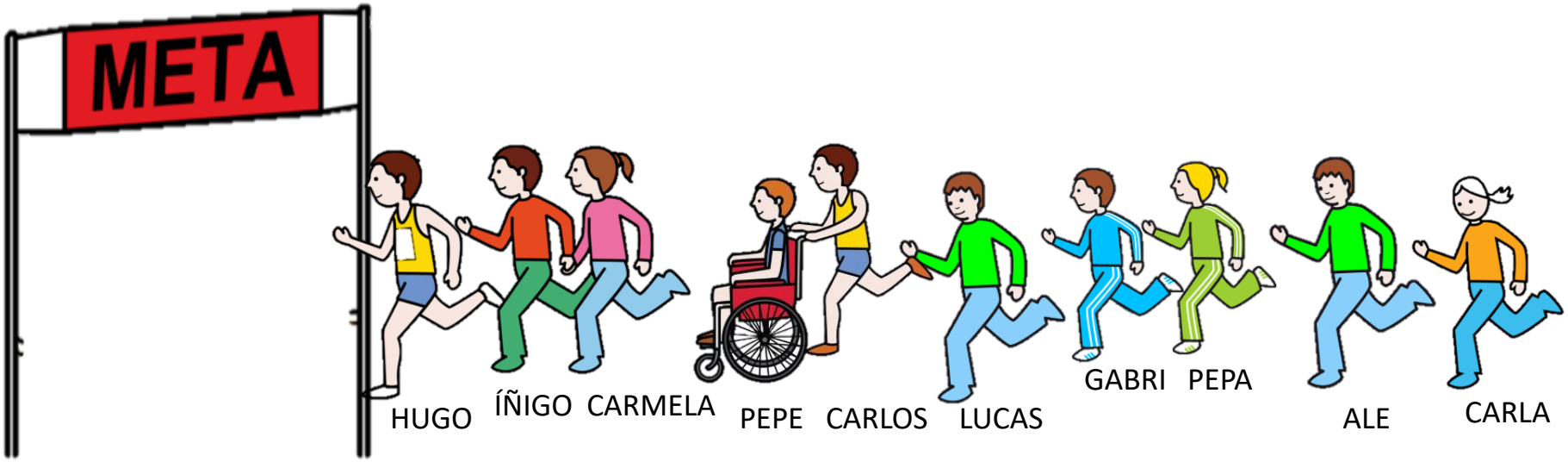

8º

¿QUIÉN VA DE OCTAVO?

Autor pictogramas: Sergio Palao **Procedencia:** ARASAAC (http://arasaac.org) **Licencia:** CC (BY-NC-SA) **Propiedad:** Gobierno de Aragón
Material elaborado por: Alba Pérez Fdez. www.innovaeducacionintegral.com www.creandoenespecial.blogspot.com

1º

¿QUIÉN VA DE PRIMERO?

3º

¿QUIÉN VA DE TERCERA?

9º

¿QUIÉN VA DE NOVENO?

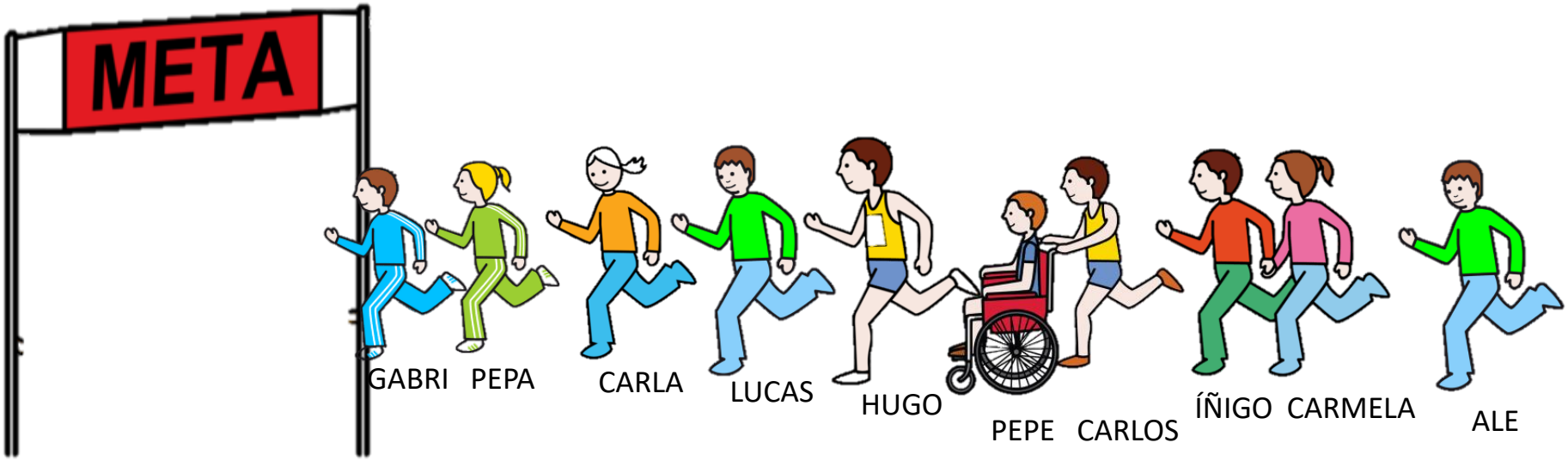

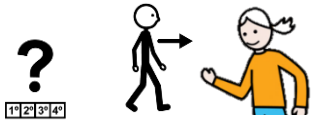

10º

¿QUIÉN VA DE DÉCIMO?

Autor pictogramas: Sergio Palao **Procedencia:** ARASAAC (http://arasaac.org) **Licencia:** CC (BY-NC-SA) **Propiedad:** Gobierno de Aragón
Material elaborado por: Alba Pérez Fdez. www.innovaeducacionintegral.com www.creandoenespecial.blogspot.com

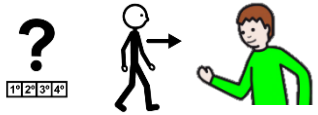

¿DE QUÉ VA CARLA?

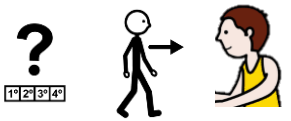

¿DE QUÉ VA LUCAS?

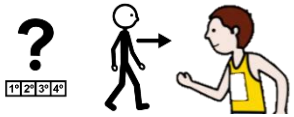

¿DE QUÉ VA CARLOS?

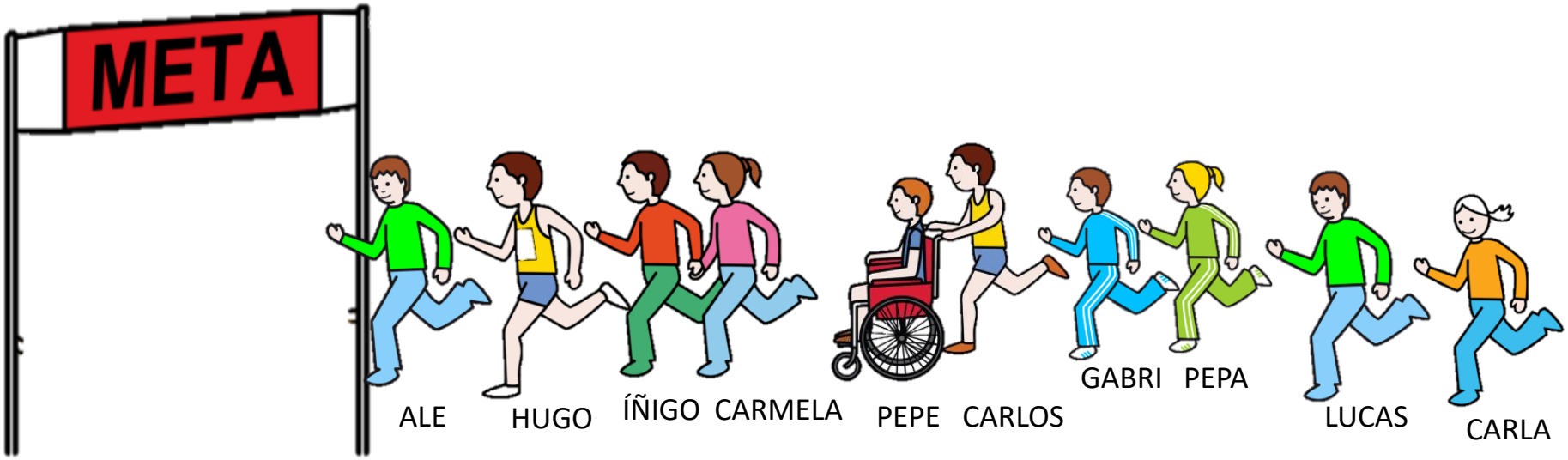

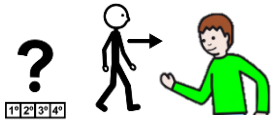

¿DE QUÉ VA HUGO?

Autor pictogramas: Sergio Palao **Procedencia:** ARASAAC (http://arasaac.org) **Licencia:** CC (BY-NC-SA) **Propiedad:** Gobierno de Aragón
Material elaborado por: Alba Pérez Fdez. www.innovaeducacionintegral.com www.creandoenespecial.blogspot.com

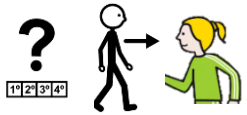

¿DE QUÉ VA ALE?

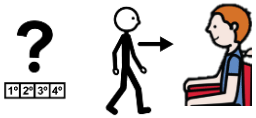

¿DE QUÉ VA PEPA?

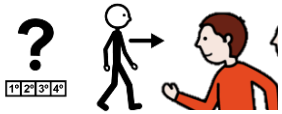

¿DE QUÉ VA PEPE?

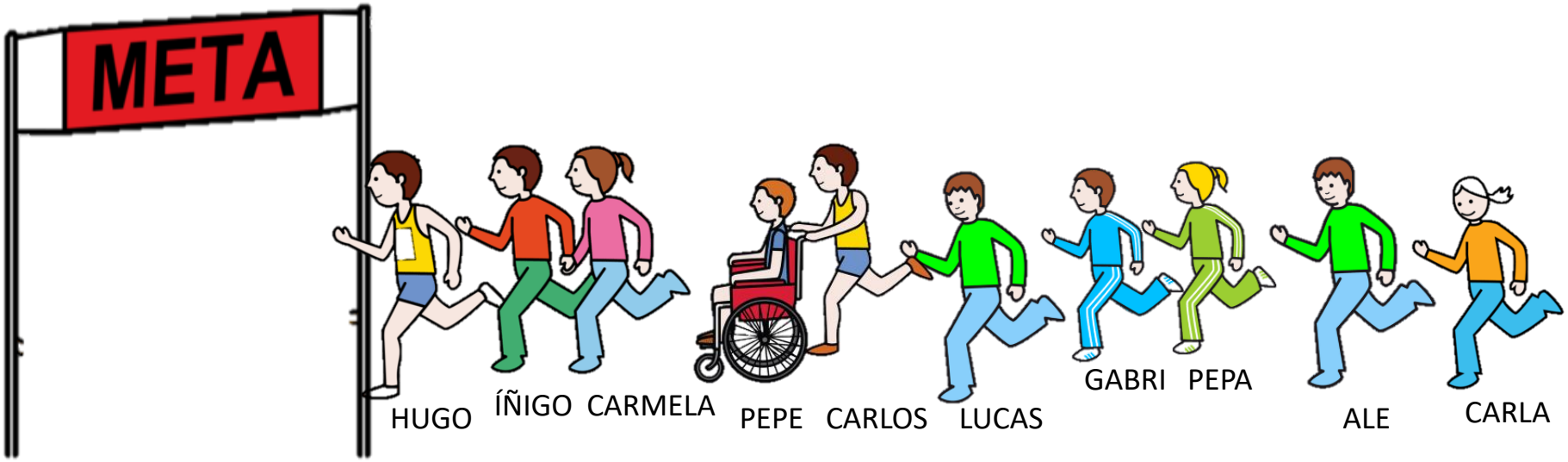

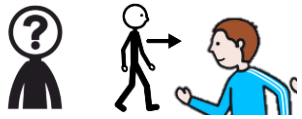

¿DE QUÉ VA ÍÑIGO?

Autor pictogramas: Sergio Palao **Procedencia:** ARASAAC (http://arasaac.org) **Licencia:** CC (BY-NC-SA) **Propiedad:** Gobierno de Aragón
Material elaborado por: Alba Pérez Fdez. www.innovaeducacionintegral.com www.creandoenespecial.blogspot.com

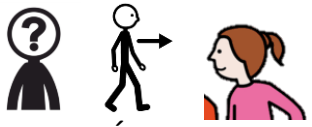

¿DE QUÉ VAI GABRI?

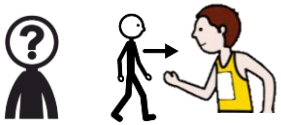

¿DE QUÉ VAI CARMELA?

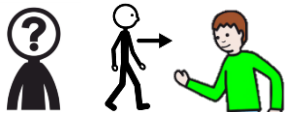

¿DE QUÉ VAI HUGO?

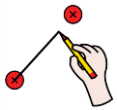

¿DE QUÉ VAI ALE?

Autor pictogramas: Sergio Palao **Procedencia:** ARASAAC (http://arasaac.org) **Licencia:** CC (BY-NC-SA) **Propiedad:** Gobierno de Aragón
Material elaborado por: Alba Pérez Fdez. www.innovaeducacionintegral.com www.creandoenespecial.blogspot.com

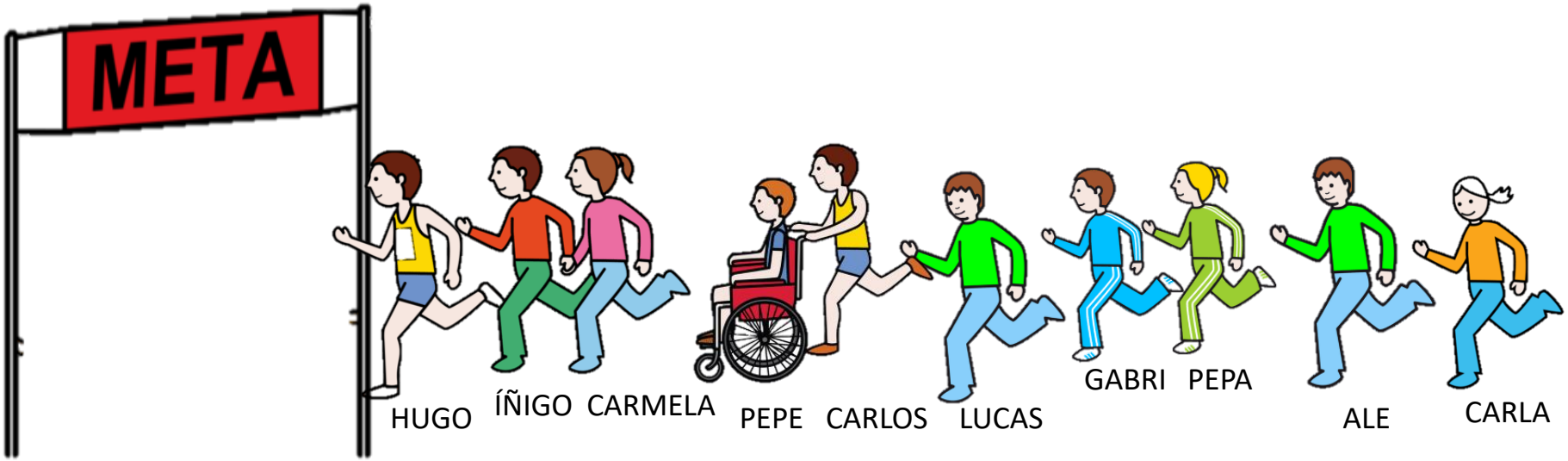

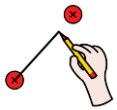

UNE:

10º 7º 2º 9º 1º 3º 5º 8º 4º 6º

Autor pictogramas: Sergio Palao **Procedencia:** ARASAAC (http://arasaac.org) **Licencia:** CC (BY-NC-SA) **Propiedad:** Gobierno de Aragón
Material elaborado por: Alba Pérez Fdez. www.innovaeducacionintegral.com www.creandoenespecial.blogspot.com

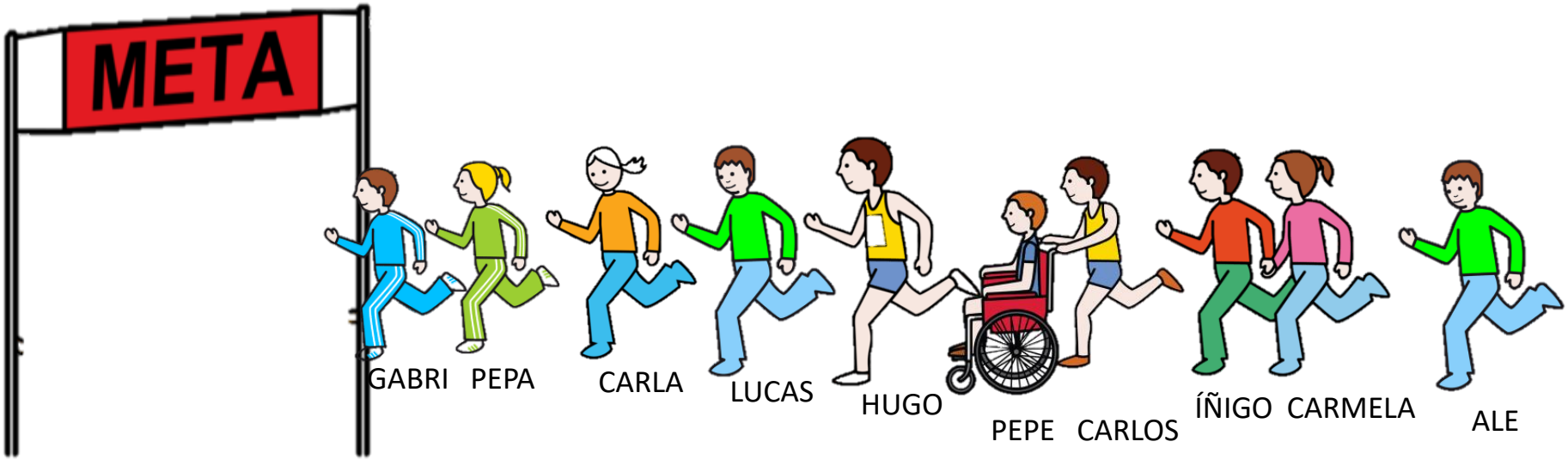

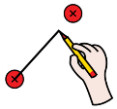

UNE:

5º 8º 4º 3º 7º 9º 6º 1º 2º 10º

Autor pictogramas: Sergio Palao **Procedencia:** ARASAAC (http://arasaac.org) **Licencia:** CC (BY-NC-SA) **Propiedad:** Gobierno de Aragón
Material elaborado por: Alba Pérez Fdez. www.innovaeducacionintegral.com www.creandoenespecial.blogspot.com

UNE:

10º

1º

9º

2º

3º

8º

6º

7º

4º

5º

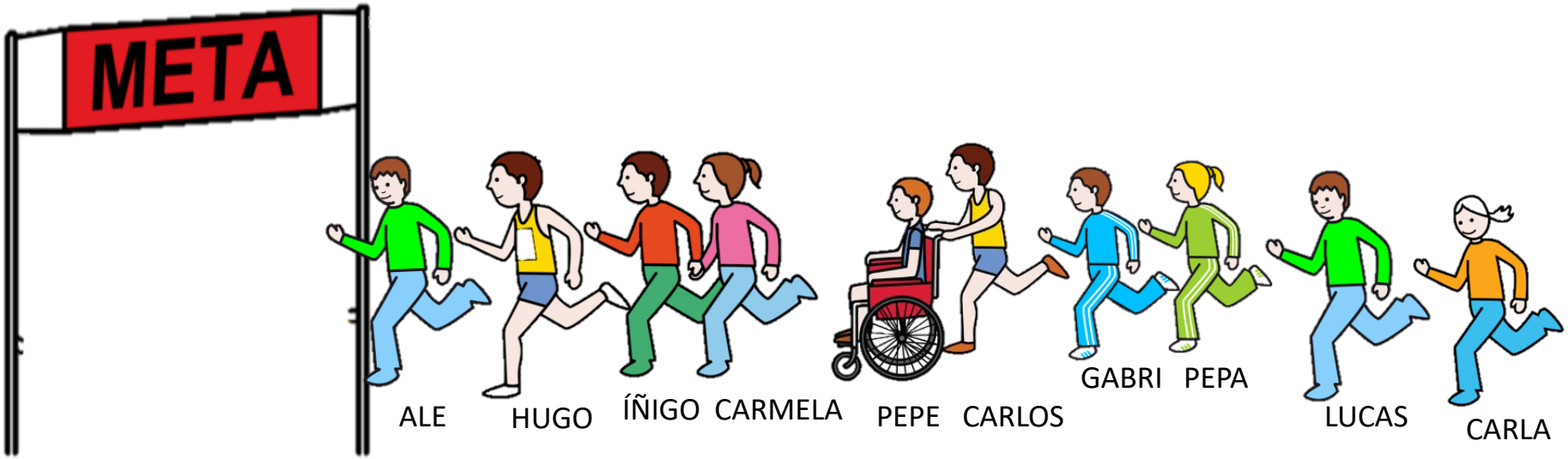

Autor pictogramas: Sergio Palao **Procedencia:** ARASAAC (http://arasaac.org) **Licencia:** CC (BY-NC-SA) **Propiedad:** Gobierno de Aragón
Material elaborado por: Alba Pérez Fdez. www.innovaeducacionintegral.com www.creandoenespecial.blogspot.com

1 2 3

PLANTILLAS
Y JUEGOS MANIPULATIVOS
DE NÚMEROS

Autor pictogramas: Sergio Palao **Procedencia:** ARASAAC (http://arasaac.org) **Licencia:** CC (BY-NC-SA) **Propiedad:** Gobierno de Aragón
Material elaborado por: Alba Pérez Fdez. www.innovaeducacionintegral.com www.creandoenespecial.blogspot.com

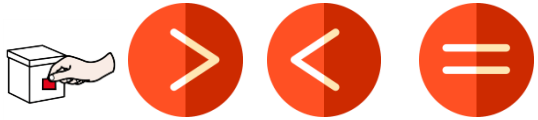

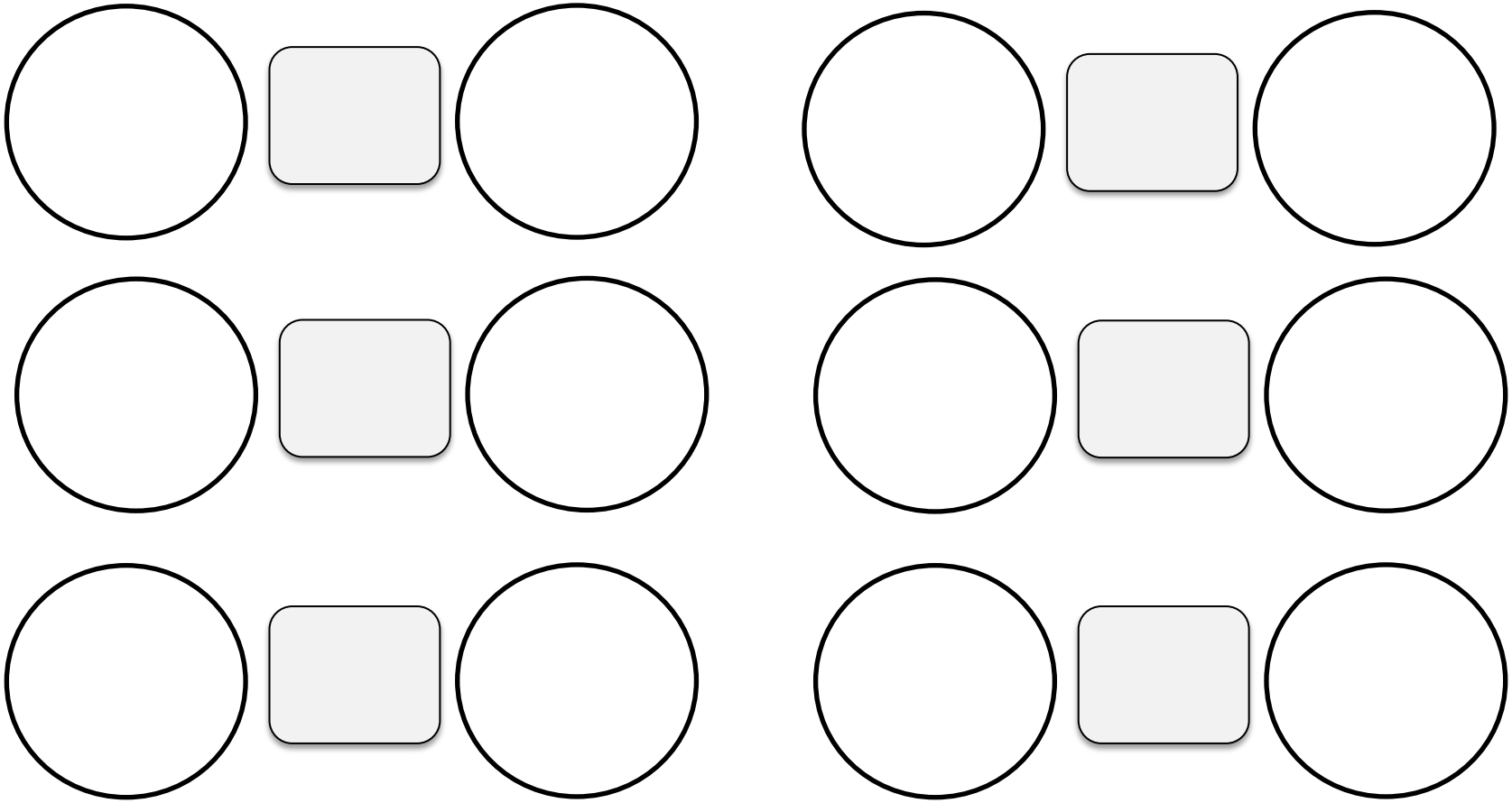

COLOCA MAYOR, MENOR O IGUAL:

Autor pictogramas: Sergio Palao **Procedencia:** ARASAAC (http://arasaac.org) **Licencia:** CC (BY-NC-SA) **Propiedad:** Gobierno de Aragón
Material elaborado por: Alba Pérez Fdez. www.innovaeducacionintegral.com www.creandoenespecial.blogspot.com

PLASTIFICAMOS LA PLANTILLA ANTERIOR Y ESCRIBIMOS CON ROTULADOR DE PIZARRA O PERMANENTE LOS DIFERENTES NÚMEROS (EL PERMANENTE SIEMPRE SE PODRÁ BORRAR CON ALCOHOL).

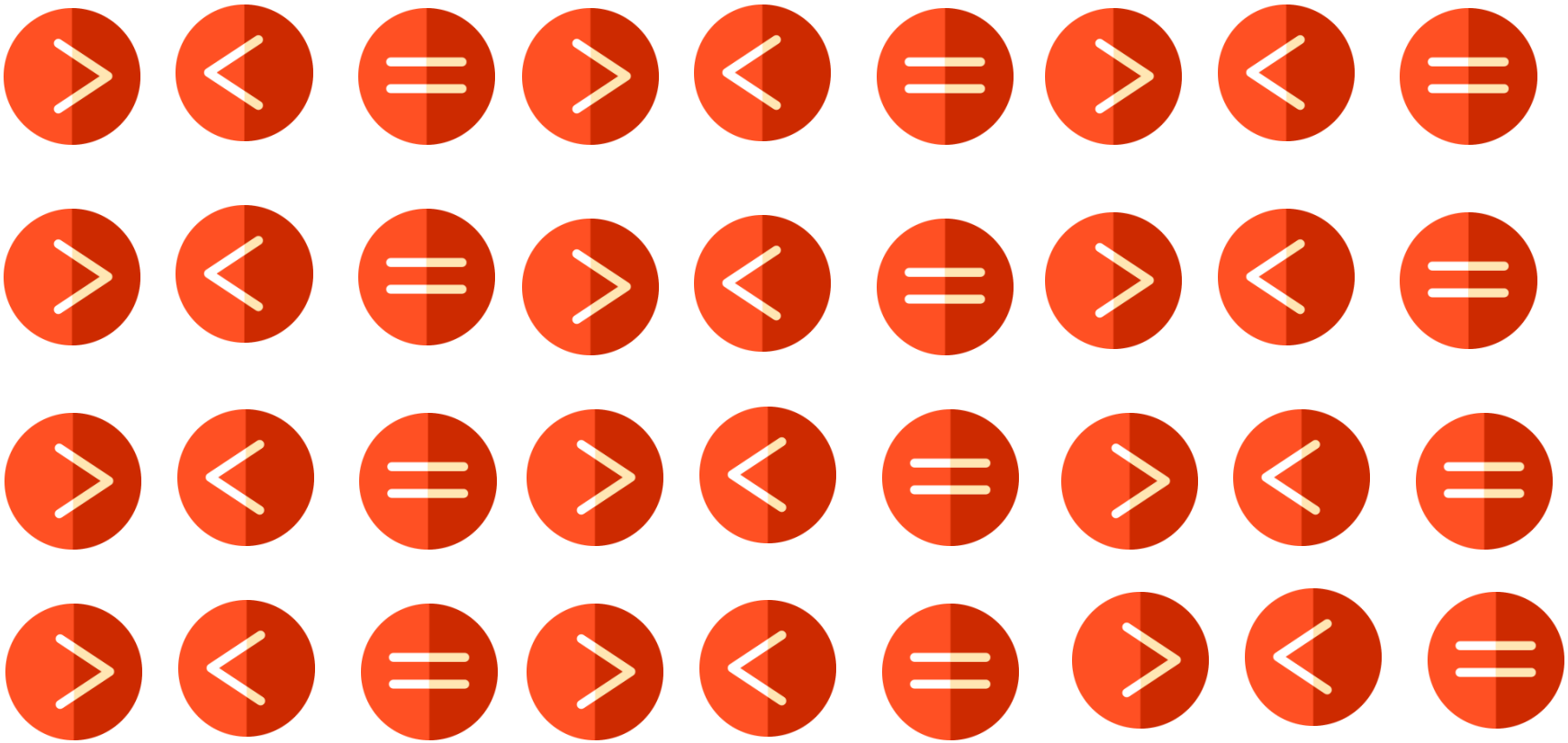

MATERIAL PARA RECORTAR Y PLASTIFICAR QUE EL ALUMNO/A COLOCARÁ EN EL LUGAR CORRESPONDIENTE DE LA ANTERIOR PLANTILLA:

Autor pictogramas: Sergio Palao **Procedencia:** ARASAAC (http://arasaac.org) **Licencia:** CC (BY-NC-SA) **Propiedad:** Gobierno de Aragón
Material elaborado por: Alba Pérez Fdez. www.innovaeducacionintegral.com www.creandoenespecial.blogspot.com

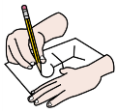
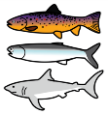
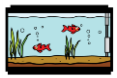

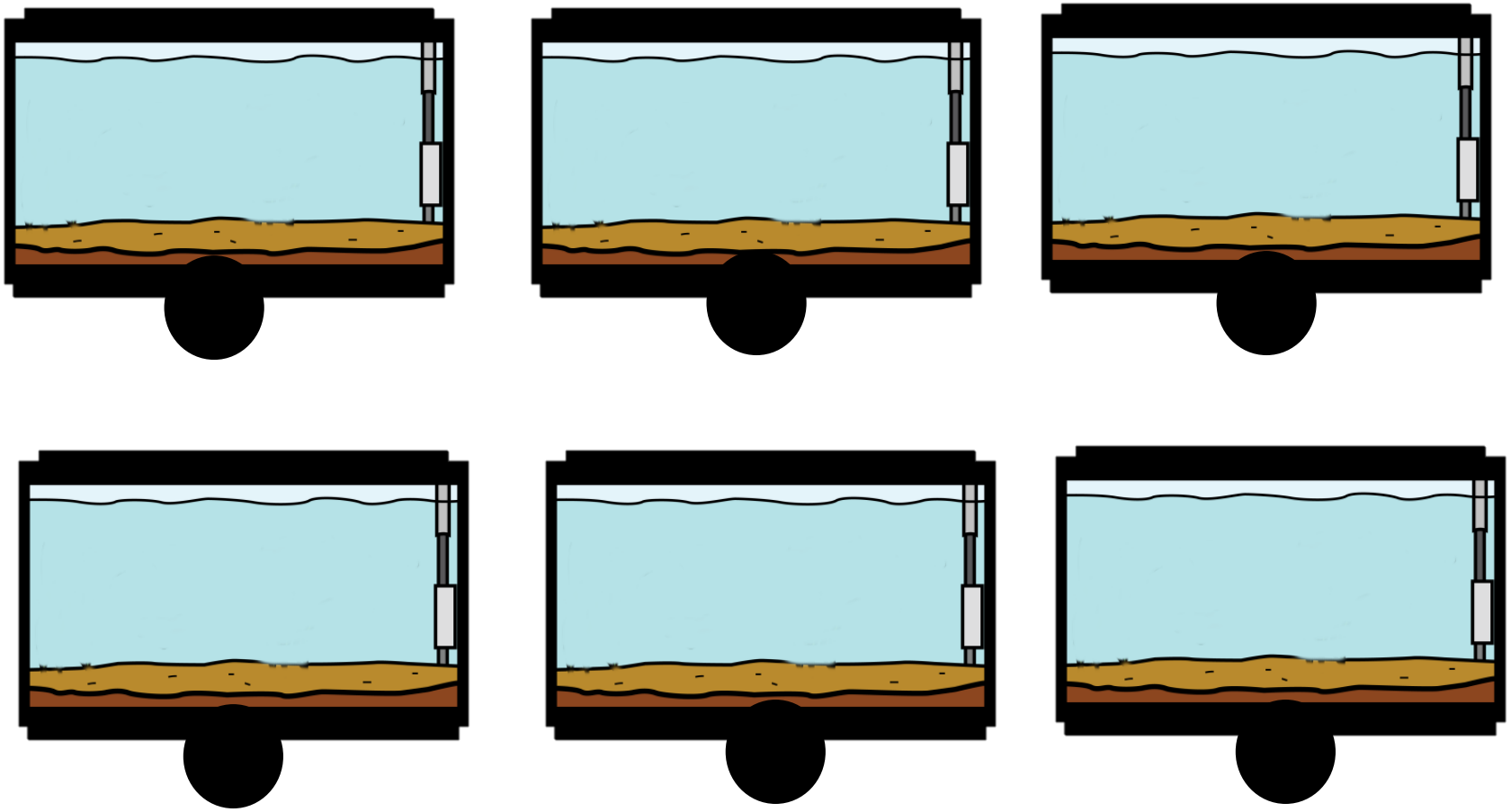

DIBUJA LOS PECES DE CADA PECERA:

Autor pictogramas: Sergio Palao **Procedencia:** ARASAAC (http://arasaac.org) **Licencia:** CC (BY-NC-SA) **Propiedad:** Gobierno de Aragón
Material elaborado por: Alba Pérez Fdez. www.innovaeducacionintegral.com www.creandoenespecial.blogspot.com

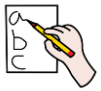

1 2 3

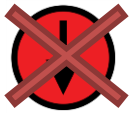

ESCRIBE LOS NÚMEROS QUE FALTAN:

Autor pictogramas: Sergio Palao **Procedencia:** ARASAAC (http://arasaac.org) **Licencia:** CC (BY-NC-SA) **Propiedad:** Gobierno de Aragón
Material elaborado por: Alba Pérez Fdez. www.innovaeducacionintegral.com www.creandoenespecial.blogspot.com

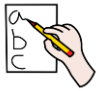

1 2 3

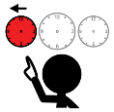

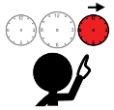

ESCRIBE EL NÚMERO QUE VA ANTES Y EL QUE VA DESPUÉS:

1	2	3						

Autor pictogramas: Sergio Palao **Procedencia:** ARASAAC (http://arasaac.org) **Licencia:** CC (BY-NC-SA) **Propiedad:** Gobierno de Aragón
Material elaborado por: Alba Pérez Fdez. www.innovaeducacionintegral.com www.creandoenespecial.blogspot.com

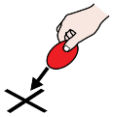

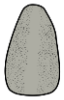

COLOCA LAS PIEDRECILLAS:

5

3

Autor pictogramas: Sergio Palao **Procedencia:** ARASAAC (http://arasaac.org) **Licencia:** CC (BY-NC-SA) **Propiedad:** Gobierno de Aragón
Material elaborado por: Alba Pérez Fdez. www.innovaeducacionintegral.com www.creandoenespecial.blogspot.com

6

2

8

Autor pictogramas: Sergio Palao **Procedencia:** ARASAAC (http://arasaac.org) **Licencia:** CC (BY-NC-SA) **Propiedad:** Gobierno de Aragón
Material elaborado por: Alba Pérez Fdez. www.innovaeducacionintegral.com www.creandoenespecial.blogspot.com

1

10

7

Autor pictogramas: Sergio Palao **Procedencia:** ARASAAC (http://arasaac.org) **Licencia:** CC (BY-NC-SA) **Propiedad:** Gobierno de Aragón
Material elaborado por: Alba Pérez Fdez. www.innovaeducacionintegral.com www.creandoenespecial.blogspot.com

4

9

3

Autor pictogramas: Sergio Palao **Procedencia:** ARASAAC (http://arasaac.org) **Licencia:** CC (BY-NC-SA) **Propiedad:** Gobierno de Aragón
Material elaborado por: Alba Pérez Fdez. www.innovaeducacionintegral.com www.creandoenespecial.blogspot.com

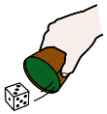
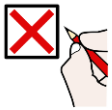

1 2 3

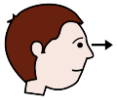
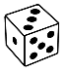

LANZA EL DADO Y TACHA EL NÚMERO QUE APARECE:

1	2	3	4	5	6
1	2	3	4	5	6
1	2	3	4	5	6
1	2	3	4	5	6

Autor pictogramas: Sergio Palao **Procedencia:** ARASAAC (http://arasaac.org) **Licencia:** CC (BY-NC-SA) **Propiedad:** Gobierno de Aragón
Material elaborado por: Alba Pérez Fdez. www.innovaeducacionintegral.com www.creandoenespecial.blogspot.com

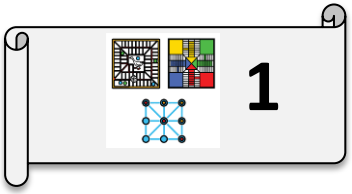

1 2 3 4 5 6

1 2 3 4 5 6

1 2 3 4 5 6

1 2 3 4 5 6

Autor pictogramas: Sergio Palao **Procedencia:** ARASAAC (http://arasaac.org) **Licencia:** CC (BY-NC-SA) **Propiedad:** Gobierno de Aragón
Material elaborado por: Alba Pérez Fdez. www.innovaeducacionintegral.com www.creandoenespecial.blogspot.com

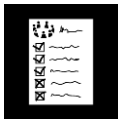

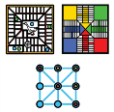

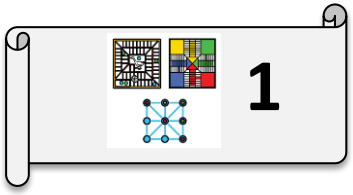

INSTRUCCIONES DEL JUEGO

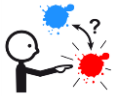

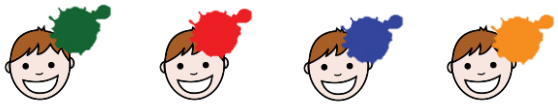

CADA NIÑO/A ELIGE UN COLOR: VERDE, ROJO , AZUL O NARANJA.

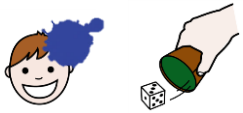

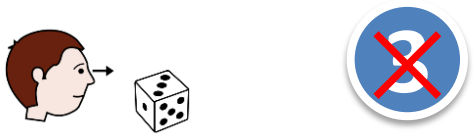

UN NIÑO/A LANZA EL DADO Y TACHA EL NÚMERO QUE APARECE EN ÉL DE SU COLOR.

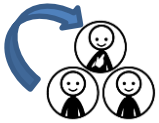

PASAMOS AL SIGUIENTE TURNO.

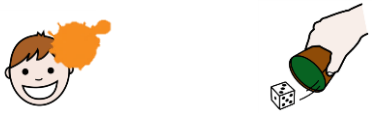

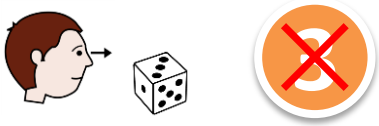

EL SIGUIENTE NIÑO/A LANZA EL DADO Y TACHA EL NÚMERO QUE APARECE EN ÉL DE SU COLOR.

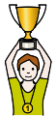

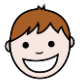

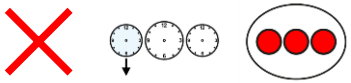

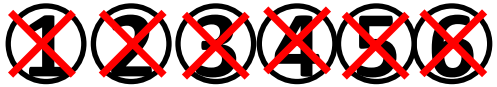

GANA AQUEL NIÑO/A QUE CONSIGA TACHAR ANTES TODOS SUS NÚMEROS.

Autor pictogramas: Sergio Palao **Procedencia:** ARASAAC (http://arasaac.org) **Licencia:** CC (BY-NC-SA) **Propiedad:** Gobierno de Aragón
Material elaborado por: Alba Pérez Fdez. www.innovaeducacionintegral.com www.creandoenespecial.blogspot.com

TARJETAS PARA RECORTAR Y PLASTIFICAR. SE PUEDE REALIZAR LA ACTIVIDAD COLOCANDO PINZA O CON ROTULADOR.

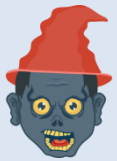

0	1	2

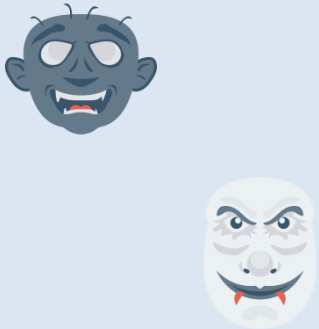

0	1	2

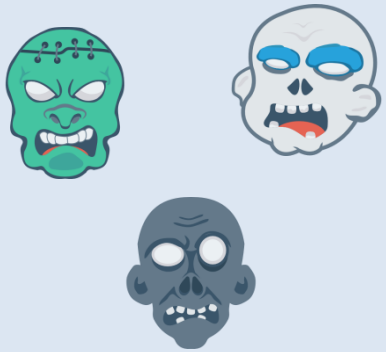

2	3	4

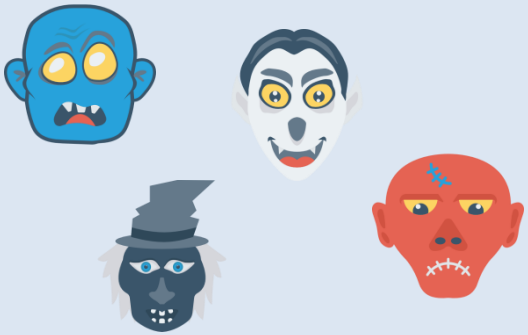

4	5	6

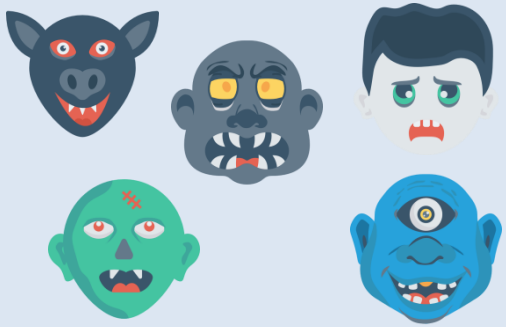

4	5	6

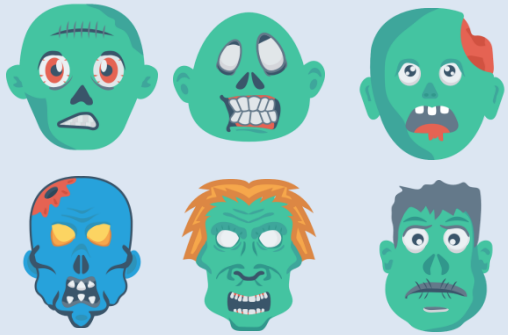

4	5	6

Autor pictogramas: Sergio Palao **Procedencia:** ARASAAC (http://arasaac.org) **Licencia:** CC (BY-NC-SA) **Propiedad:** Gobierno de Aragón
Material elaborado por: Alba Pérez Fdez. www.innovaeducacionintegral.com www.creandoenespecial.blogspot.com

TARJETAS PARA RECORTAR Y PLASTIFICAR. SE PUEDE REALIZAR LA ACTIVIDAD COLOCANDO PINZA O CON ROTULADOR.

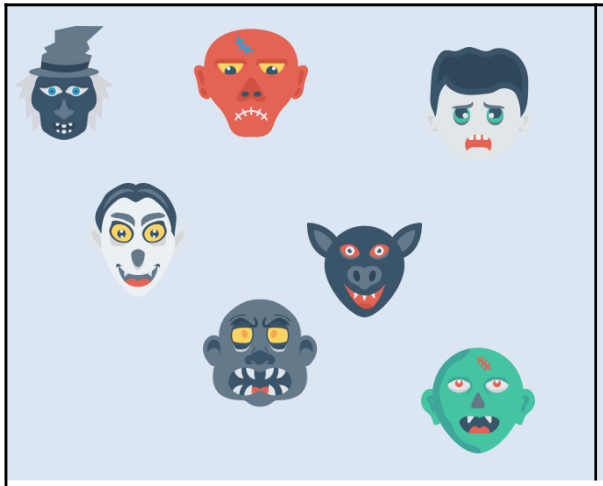

7	8	9

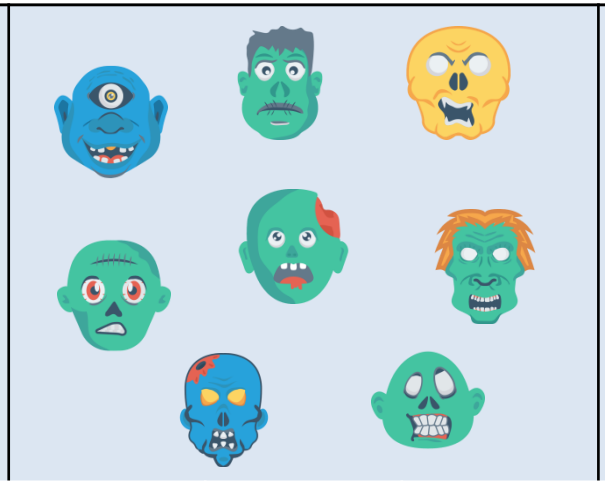

7	8	9

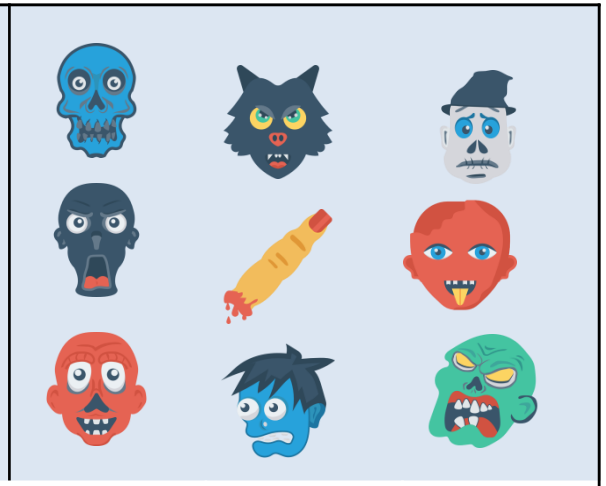

7	8	9

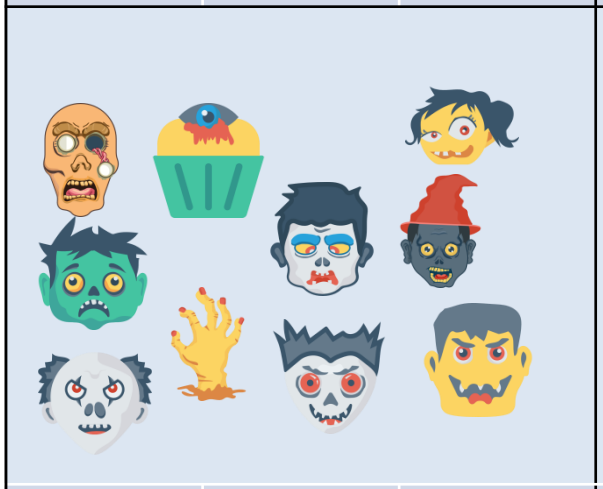

9	10	11

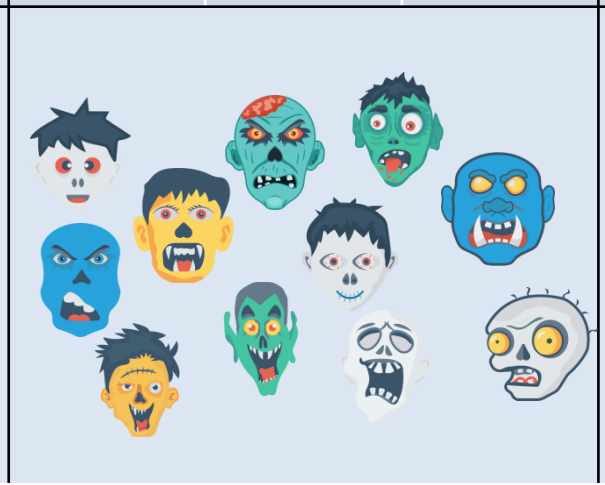

11	12	13

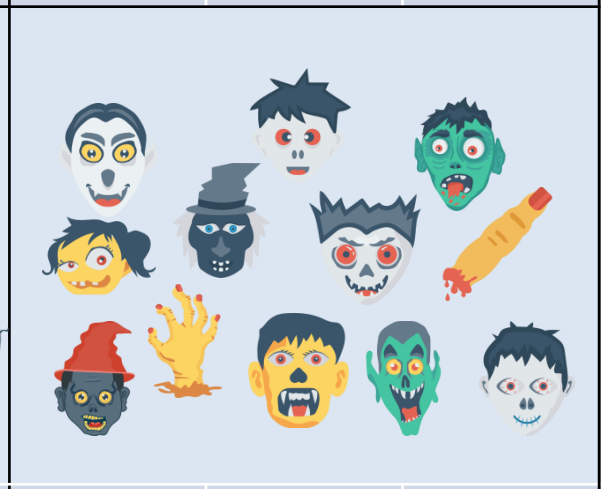

11	12	13

Autor pictogramas: Sergio Palao **Procedencia:** ARASAAC (http://arasaac.org) **Licencia:** CC (BY-NC-SA) **Propiedad:** Gobierno de Aragón
Material elaborado por: Alba Pérez Fdez. www.innovaeducacionintegral.com www.creandoenespecial.blogspot.com

TARJETAS PARA RECORTAR Y PLASTIFICAR. SE PUEDE REALIZAR LA ACTIVIDAD COLOCANDO PINZA O CON ROTULADOR.

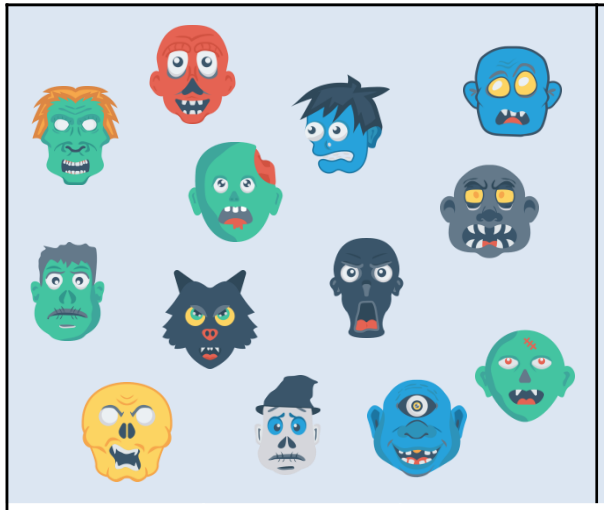

13	14	15

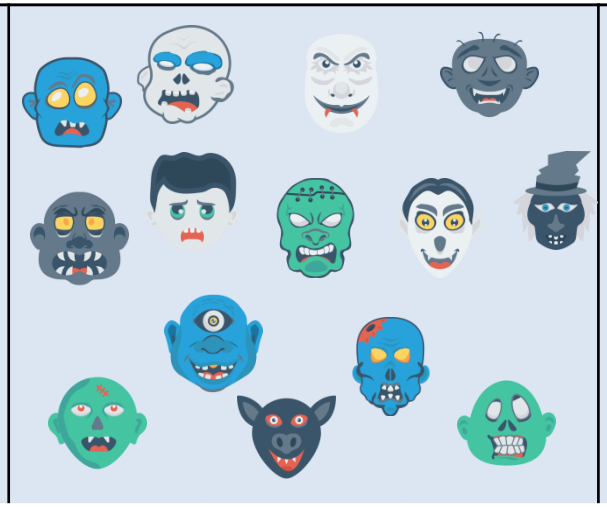

14	15	16

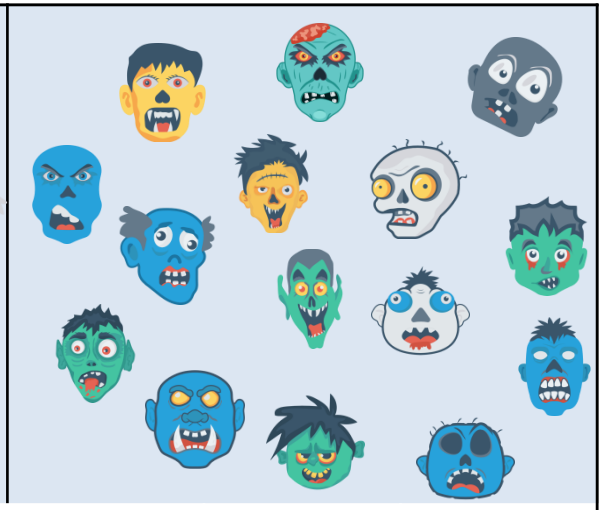

14	15	16

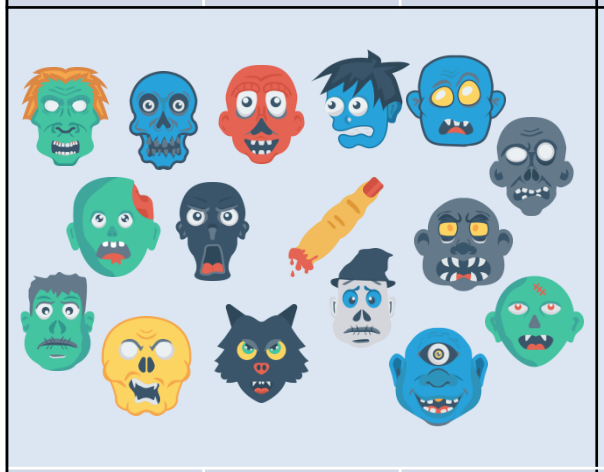

14	15	16

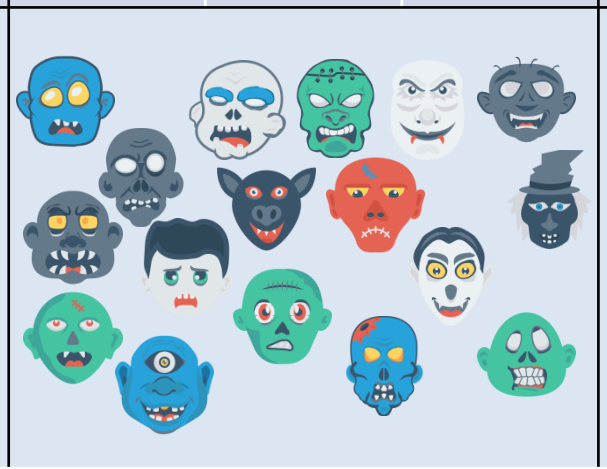

15	16	17

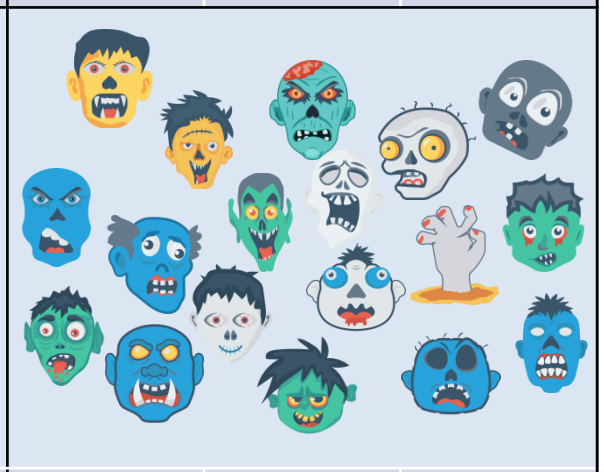

16	17	18

Autor pictogramas: Sergio Palao **Procedencia:** ARASAAC (http://arasaac.org) **Licencia:** CC (BY-NC-SA) **Propiedad:** Gobierno de Aragón
Material elaborado por: Alba Pérez Fdez. www.innovaeducacionintegral.com www.creandoenespecial.blogspot.com

TARJETAS PARA RECORTAR Y PLASTIFICAR. SE PUEDE REALIZAR LA ACTIVIDAD COLOCANDO PINZA O CON ROTULADOR.

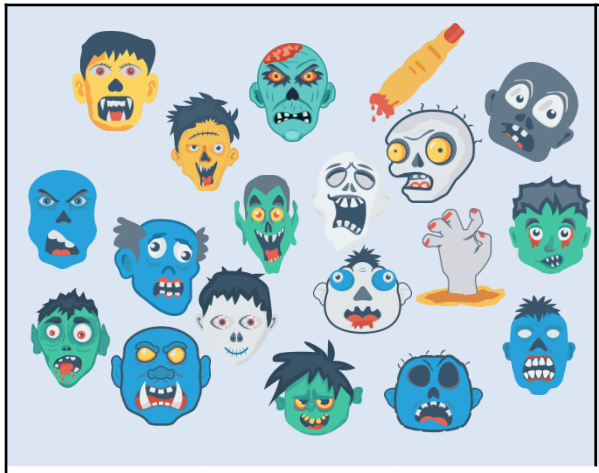			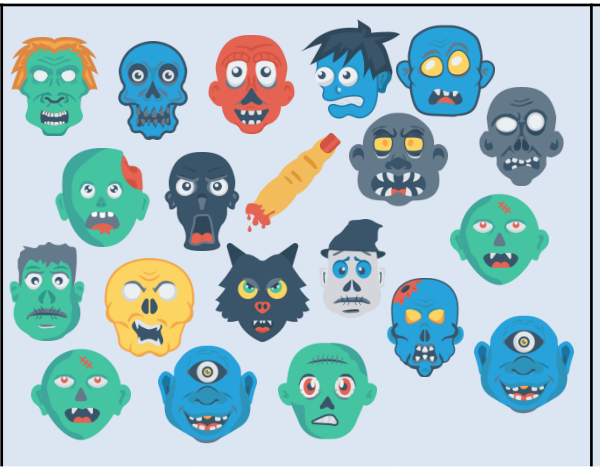					
18	19	20	18	19	20	0	1	2

Autor pictogramas: Sergio Palao **Procedencia:** ARASAAC (http://arasaac.org) **Licencia:** CC (BY-NC-SA) **Propiedad:** Gobierno de Aragón
Material elaborado por: Alba Pérez Fdez. www.innovaeducacionintegral.com www.creandoenespecial.blogspot.com

TARJETAS PARA RECORTAR. JUGAMOS COLOCANDO LOS VASOS CON PUNTOS EN EL MISMO ORDEN QUE LA TARJETA.

1-10

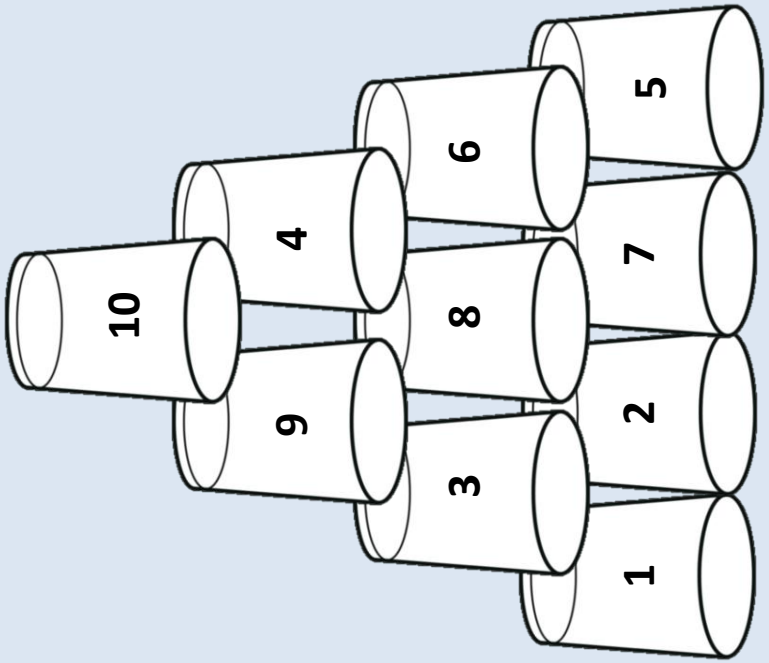

1-10

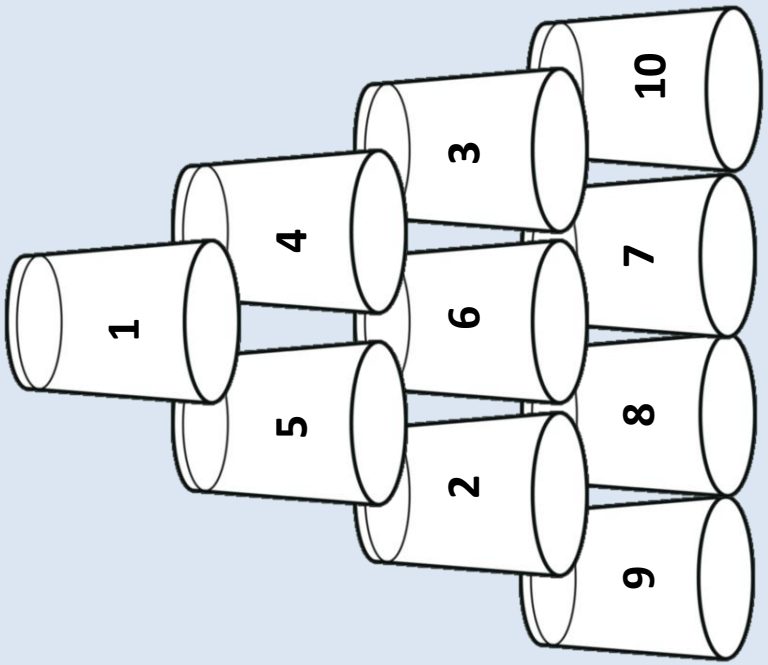

Autor pictogramas: Sergio Palao **Procedencia:** ARASAAC (http://arasaac.org) **Licencia:** CC (BY-NC-SA) **Propiedad:** Gobierno de Aragón
Material elaborado por: Alba Pérez Fdez. www.innovaeducacionintegral.com www.creandoenespecial.blogspot.com

TARJETAS PARA RECORTAR. JUGAMOS COLOCANDO LOS VASOS CON PUNTOS EN EL MISMO ORDEN QUE LA TARJETA.

1-10

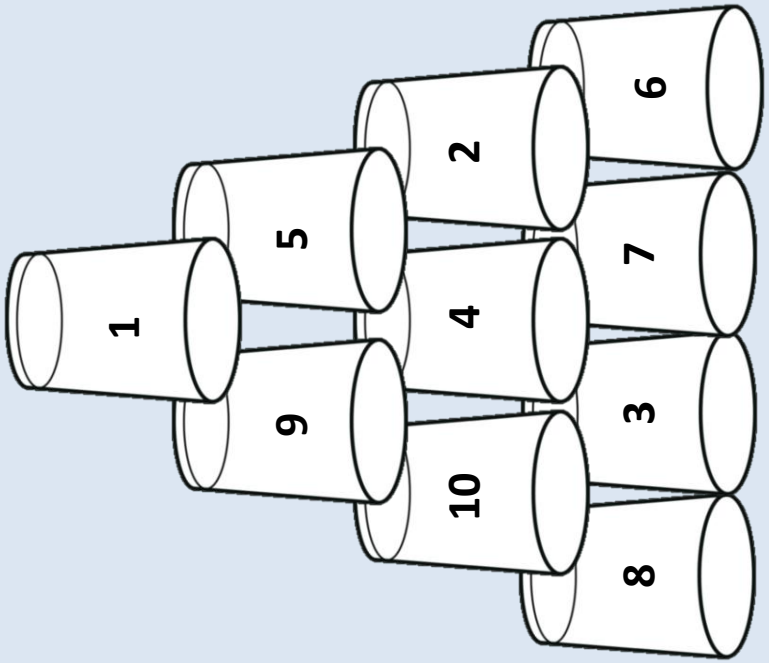

1-10

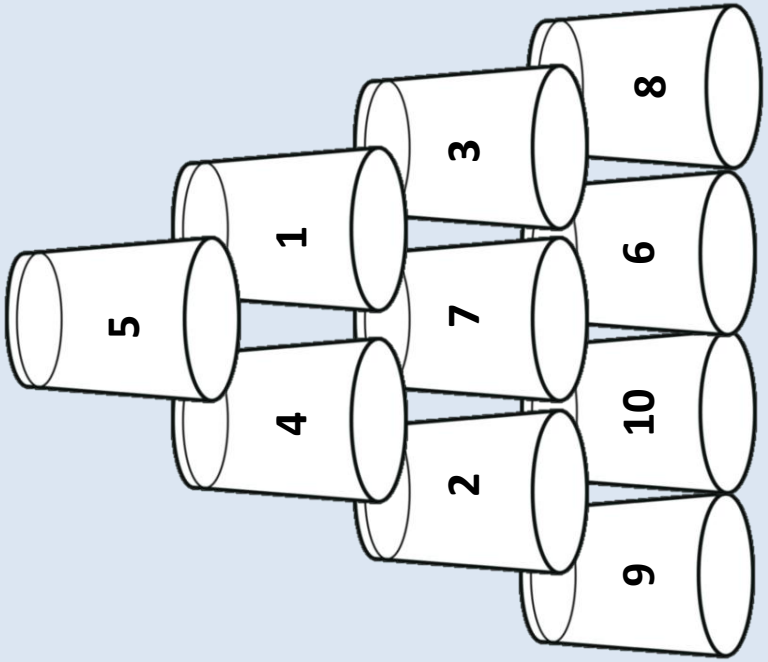

Autor pictogramas: Sergio Palao **Procedencia:** ARASAAC (http://arasaac.org) **Licencia:** CC (BY-NC-SA) **Propiedad:** Gobierno de Aragón
Material elaborado por: Alba Pérez Fdez. www.innovaeducacionintegral.com www.creandoenespecial.blogspot.com

TARJETAS PARA RECORTAR. JUGAMOS COLOCANDO LOS VASOS CON PUNTOS EN EL MISMO ORDEN QUE LA TARJETA.

1-10

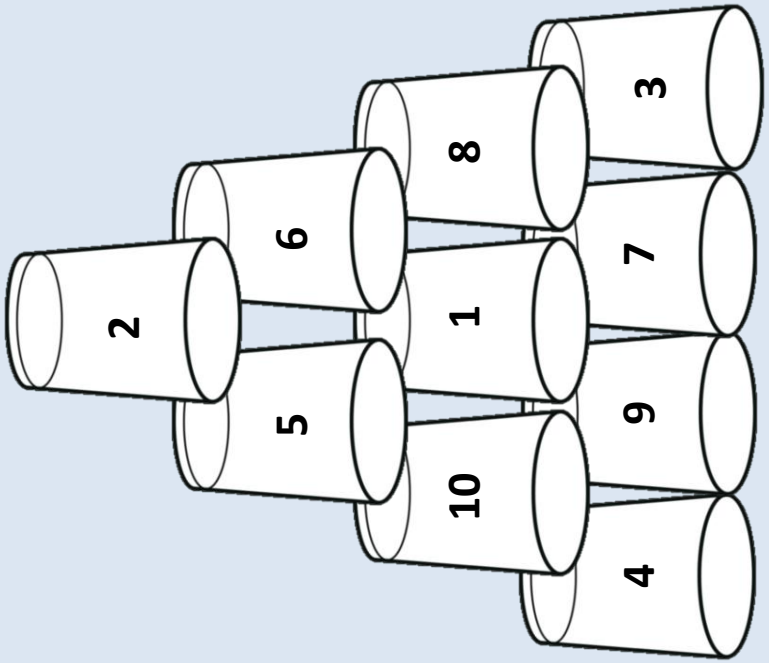

1-10

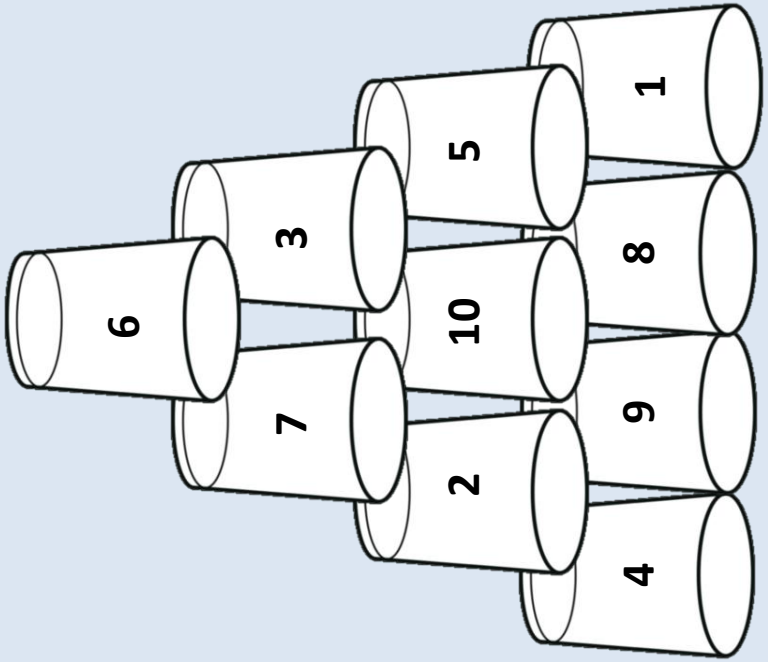

Autor pictogramas: Sergio Palao **Procedencia:** ARASAAC (http://arasaac.org) **Licencia:** CC (BY-NC-SA) **Propiedad:** Gobierno de Aragón
Material elaborado por: Alba Pérez Fdez. www.innovaeducacionintegral.com www.creandoenespecial.blogspot.com

TARJETAS PARA RECORTAR. JUGAMOS COLOCANDO LOS VASOS CON PUNTOS EN EL MISMO ORDEN QUE LA TARJETA.

1-10

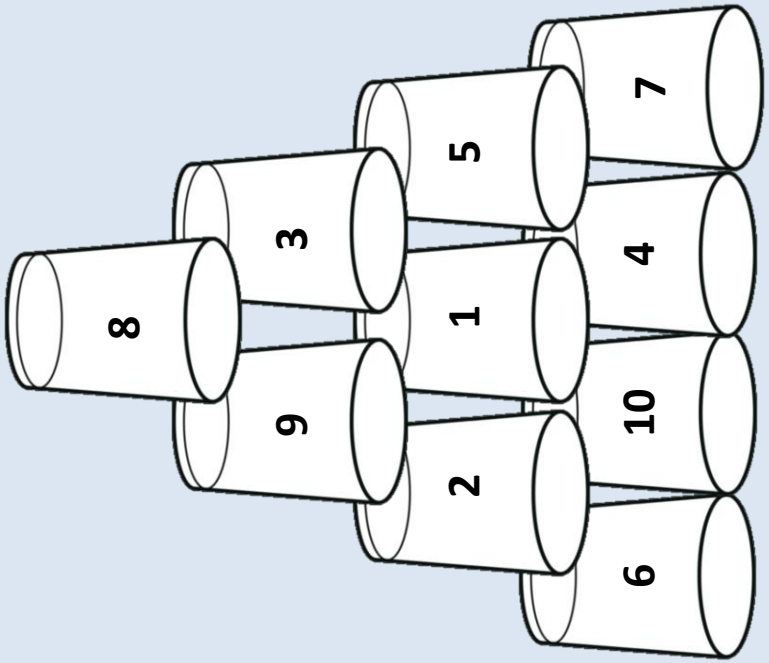

1-10

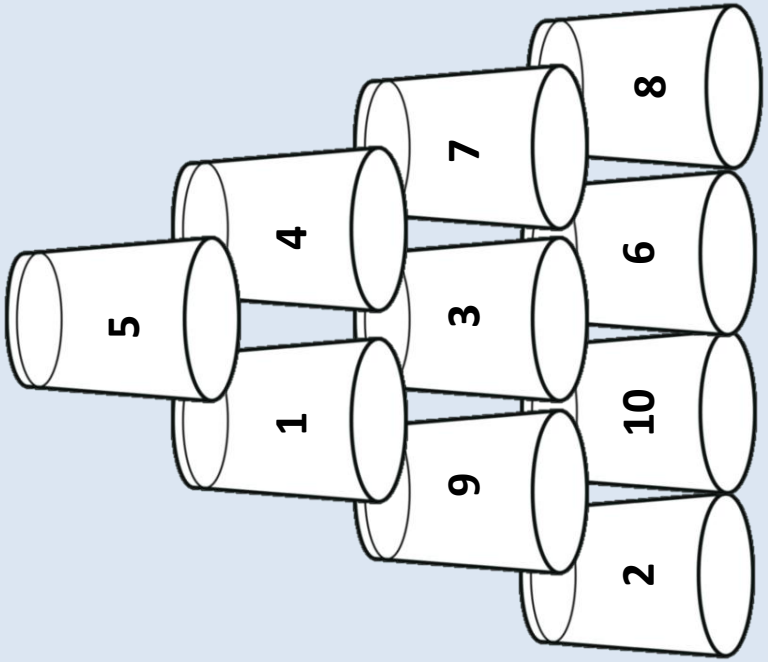

Autor pictogramas: Sergio Palao **Procedencia:** ARASAAC (http://arasaac.org) **Licencia:** CC (BY-NC-SA) **Propiedad:** Gobierno de Aragón
Material elaborado por: Alba Pérez Fdez. www.innovaeducacionintegral.com www.creandoenespecial.blogspot.com

TARJETAS PARA RECORTAR. JUGAMOS COLOCANDO LOS VASOS CON PUNTOS EN EL MISMO ORDEN QUE LA TARJETA.

1-10

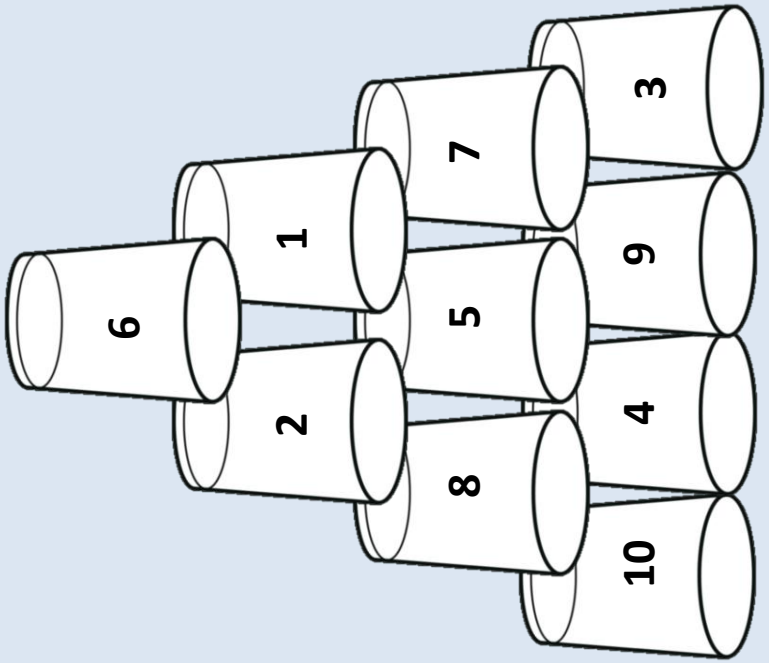

1-10

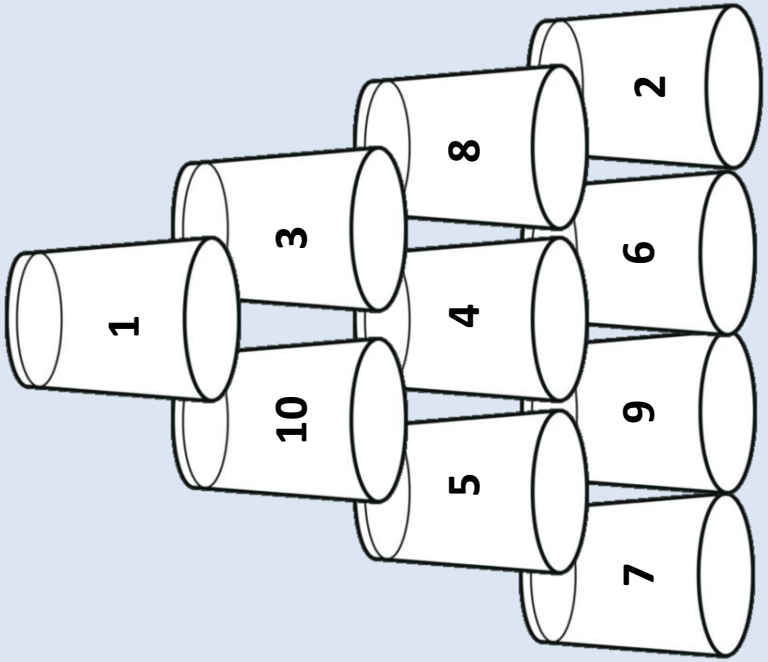

Autor pictogramas: Sergio Palao **Procedencia:** ARASAAC (http://arasaac.org) **Licencia:** CC (BY-NC-SA) **Propiedad:** Gobierno de Aragón
Material elaborado por: Alba Pérez Fdez. www.innovaeducacionintegral.com www.creandoenespecial.blogspot.com

TARJETAS PARA RECORTAR. JUGAMOS COLOCANDO LOS VASOS CON PUNTOS EN EL MISMO ORDEN QUE LA TARJETA.

1-10

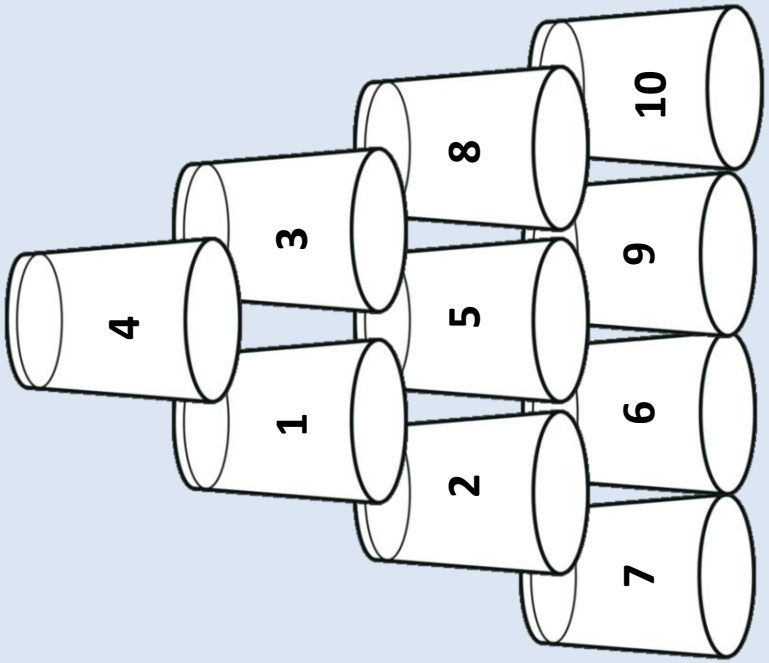

1-10

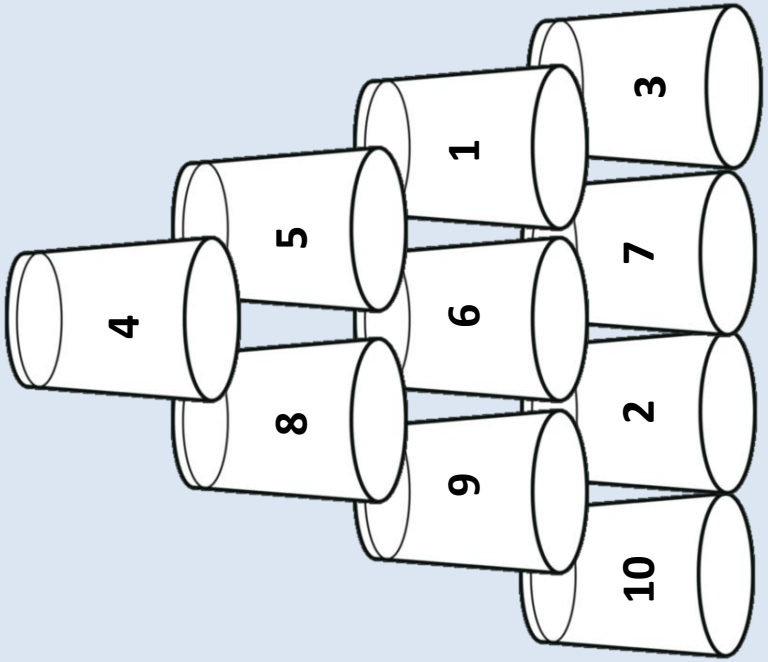

Autor pictogramas: Sergio Palao **Procedencia:** ARASAAC (http://arasaac.org) **Licencia:** CC (BY-NC-SA) **Propiedad:** Gobierno de Aragón
Material elaborado por: Alba Pérez Fdez. www.innovaeducacionintegral.com www.creandoenespecial.blogspot.com

TARJETAS PARA RECORTAR. JUGAMOS COLOCANDO LOS VASOS CON PUNTOS EN EL MISMO ORDEN QUE LA TARJETA.

11-20

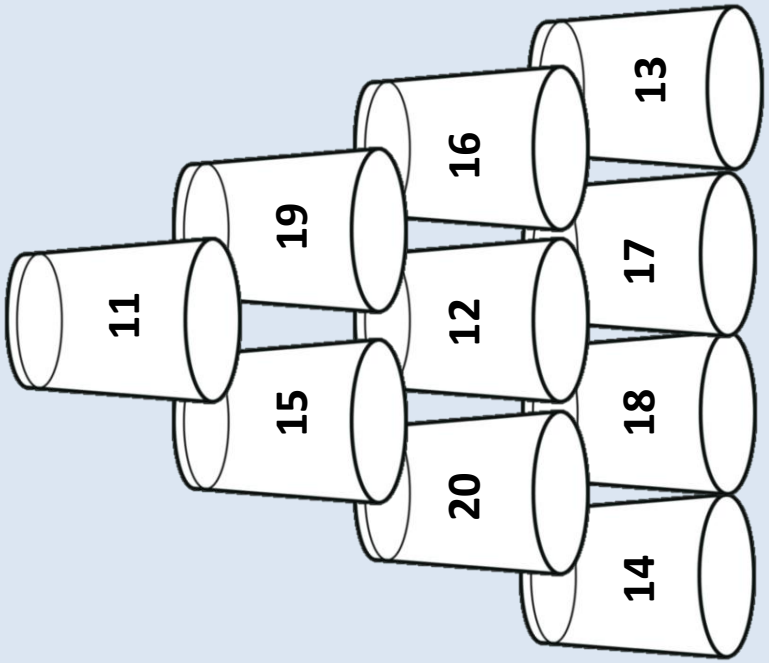

11-20

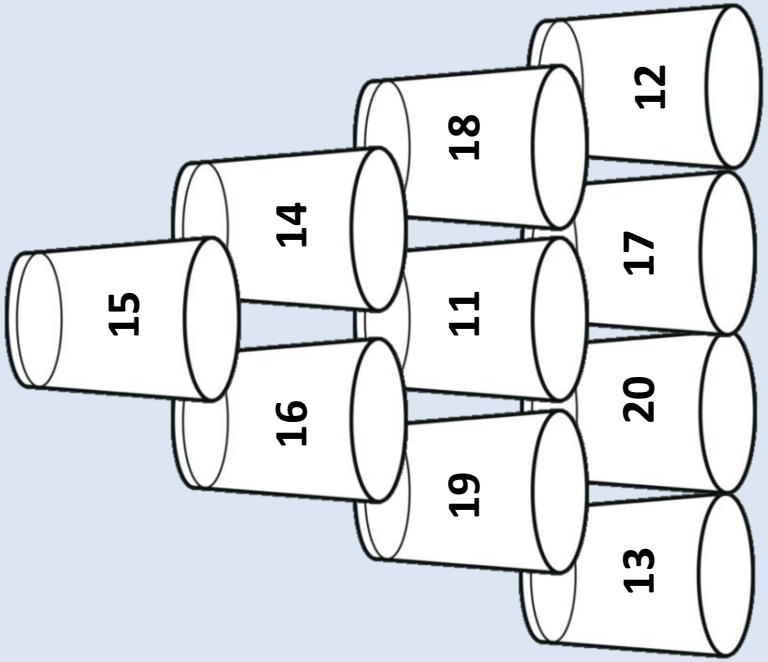

Autor pictogramas: Sergio Palao **Procedencia:** ARASAAC (http://arasaac.org) **Licencia:** CC (BY-NC-SA) **Propiedad:** Gobierno de Aragón
Material elaborado por: Alba Pérez Fdez. www.innovaeducacionintegral.com www.creandoenespecial.blogspot.com

TARJETAS PARA RECORTAR. JUGAMOS COLOCANDO LOS VASOS CON PUNTOS EN EL MISMO ORDEN QUE LA TARJETA.

11-20

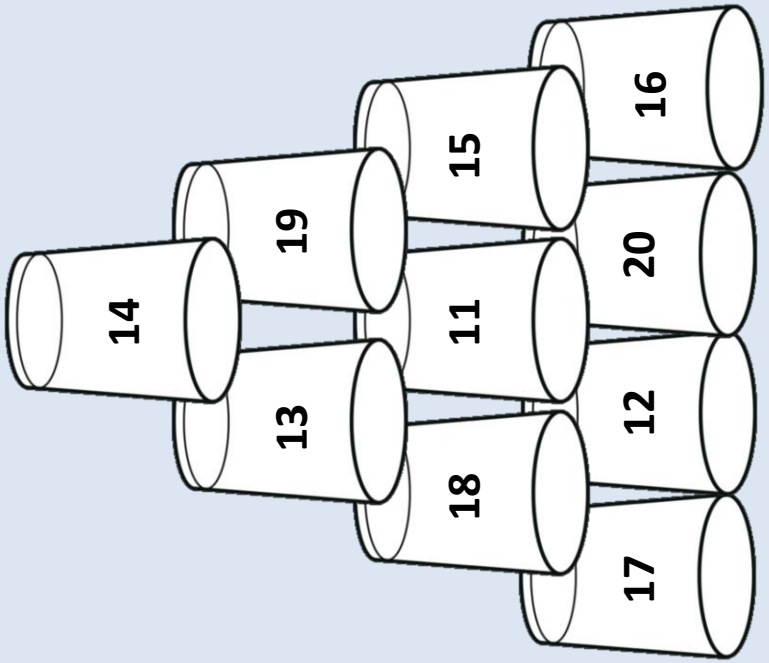

11-20

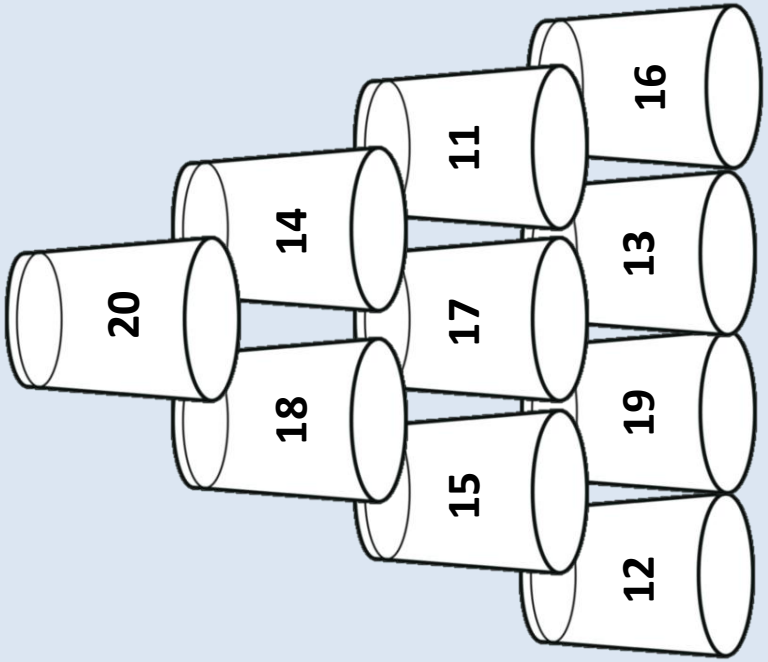

Autor pictogramas: Sergio Palao **Procedencia:** ARASAAC (http://arasaac.org) **Licencia:** CC (BY-NC-SA) **Propiedad:** Gobierno de Aragón
Material elaborado por: Alba Pérez Fdez. www.innovaeducacionintegral.com www.creandoenespecial.blogspot.com

TARJETAS PARA RECORTAR. JUGAMOS COLOCANDO LOS VASOS CON PUNTOS EN EL MISMO ORDEN QUE LA TARJETA.

11-20

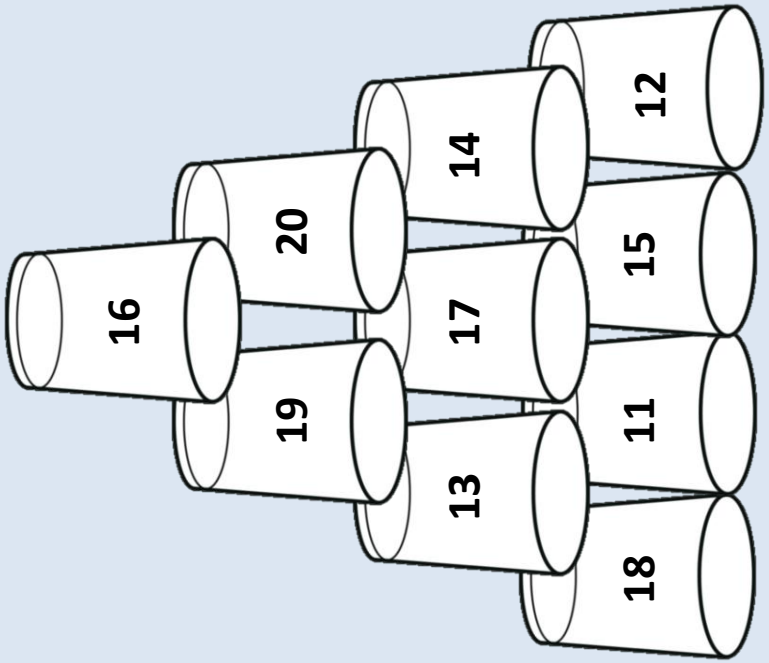

11-20

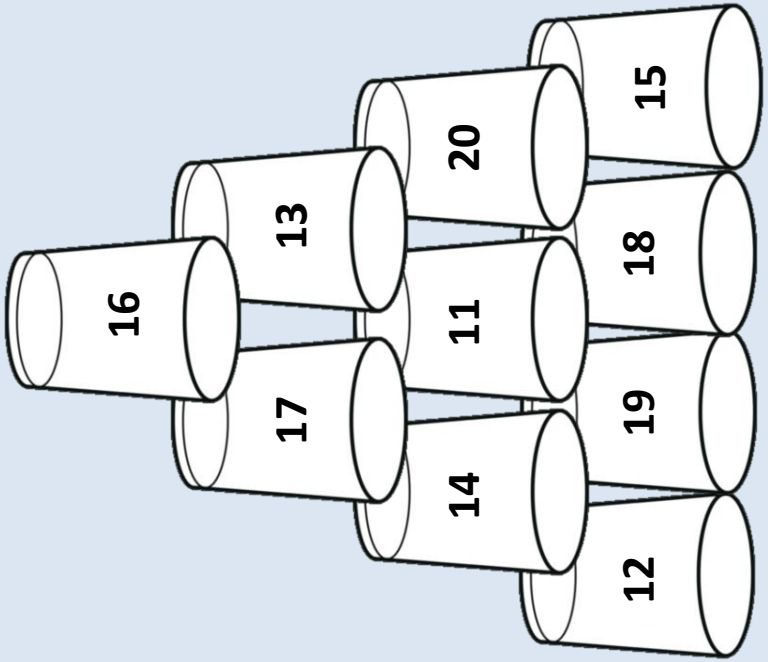

Autor pictogramas: Sergio Palao **Procedencia:** ARASAAC (http://arasaac.org) **Licencia:** CC (BY-NC-SA) **Propiedad:** Gobierno de Aragón
Material elaborado por: Alba Pérez Fdez. www.innovaeducacionintegral.com www.creandoenespecial.blogspot.com

TARJETAS PARA RECORTAR. JUGAMOS COLOCANDO LOS VASOS CON PUNTOS EN EL MISMO ORDEN QUE LA TARJETA.

11-20

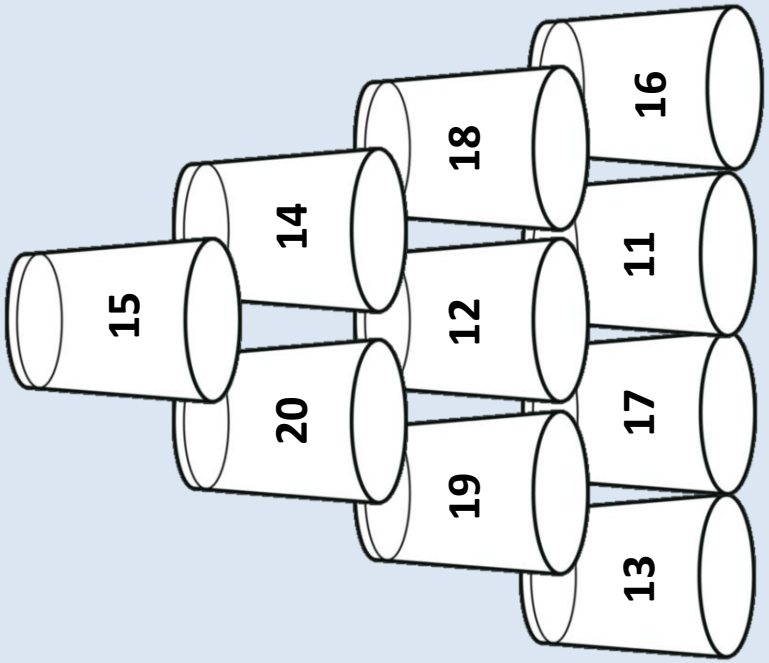

11-20

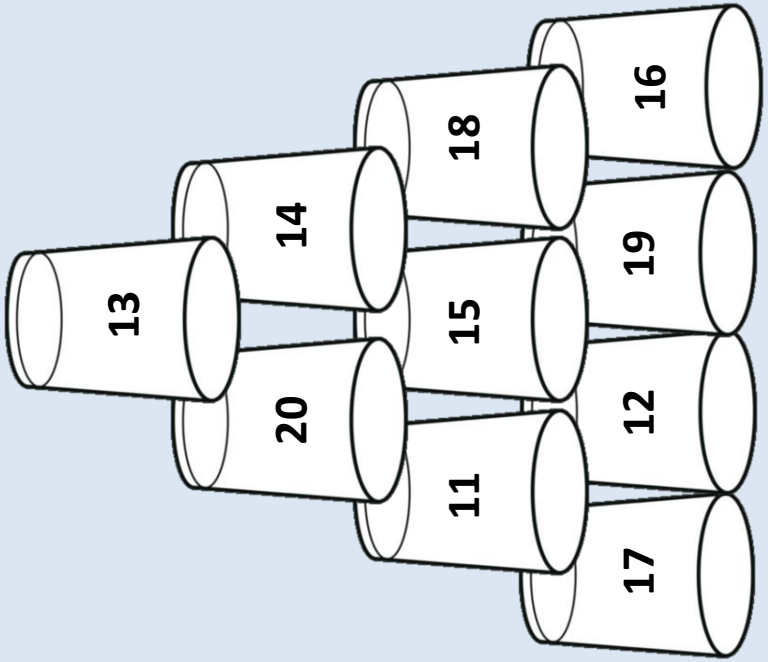

Autor pictogramas: Sergio Palao **Procedencia:** ARASAAC (http://arasaac.org) **Licencia:** CC (BY-NC-SA) **Propiedad:** Gobierno de Aragón
Material elaborado por: Alba Pérez Fdez. www.innovaeducacionintegral.com www.creandoenespecial.blogspot.com

TARJETAS PARA RECORTAR. JUGAMOS COLOCANDO LOS VASOS CON PUNTOS EN EL MISMO ORDEN QUE LA TARJETA.

11-20

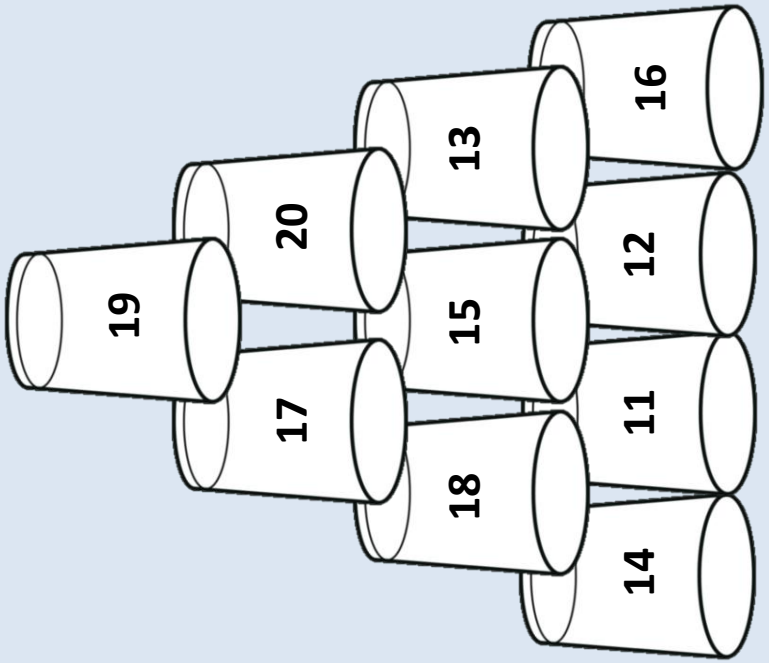

11-20

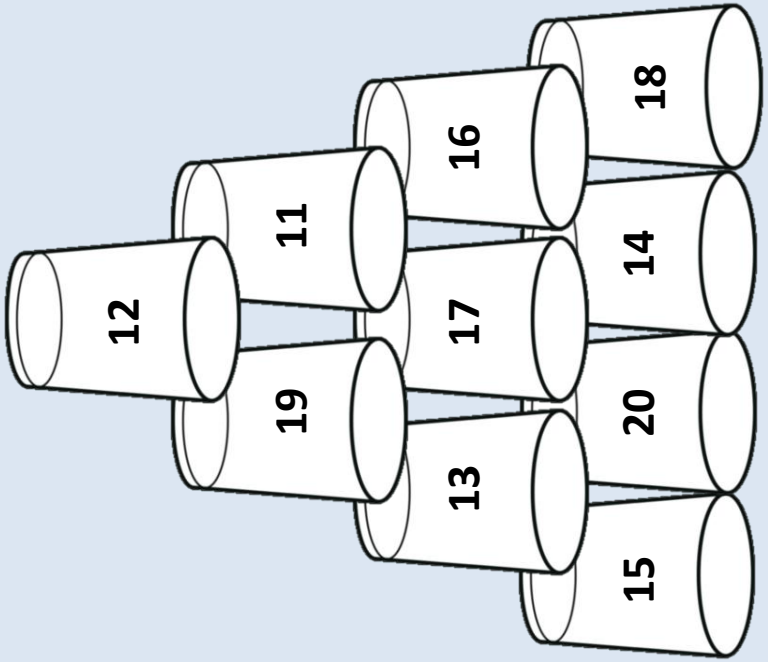

Autor pictogramas: Sergio Palao **Procedencia:** ARASAAC (http://arasaac.org) **Licencia:** CC (BY-NC-SA) **Propiedad:** Gobierno de Aragón
Material elaborado por: Alba Pérez Fdez. www.innovaeducacionintegral.com www.creandoenespecial.blogspot.com

TARJETAS PARA RECORTAR. JUGAMOS COLOCANDO LOS VASOS CON PUNTOS EN EL MISMO ORDEN QUE LA TARJETA.

11-20

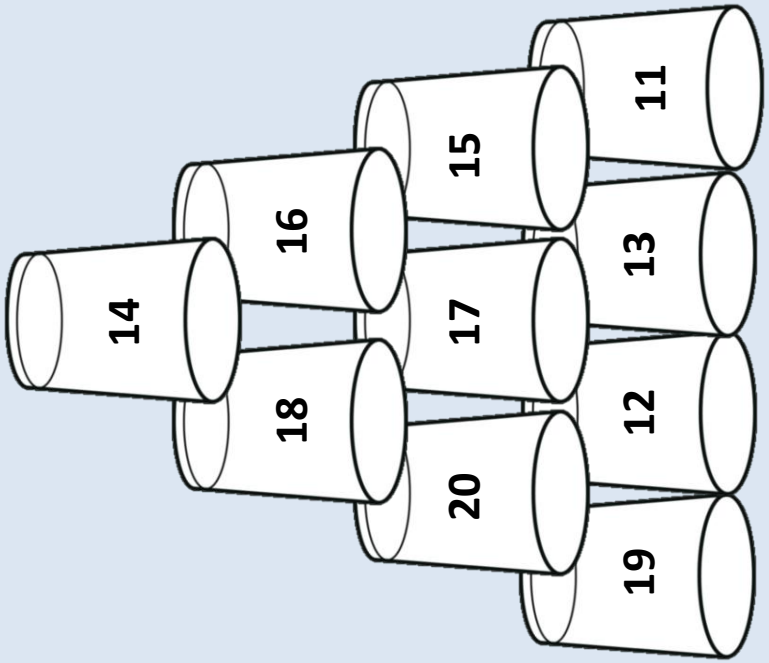

11-20

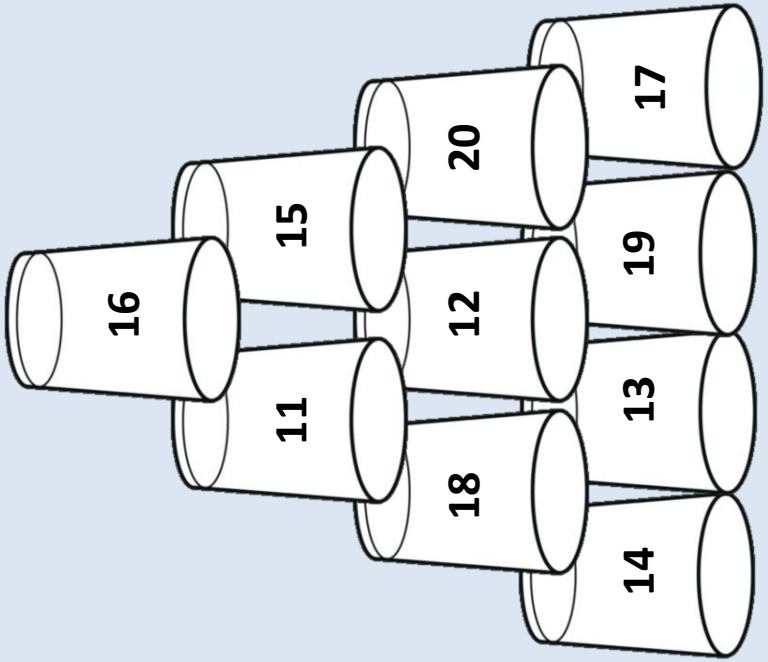

Autor pictogramas: Sergio Palao **Procedencia:** ARASAAC (http://arasaac.org) **Licencia:** CC (BY-NC-SA) **Propiedad:** Gobierno de Aragón
Material elaborado por: Alba Pérez Fdez. www.innovaeducacionintegral.com www.creandoenespecial.blogspot.com

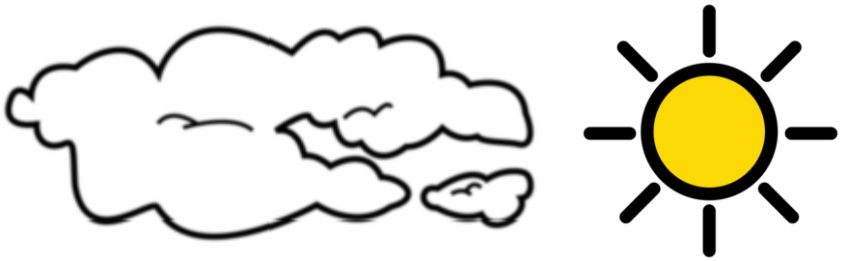

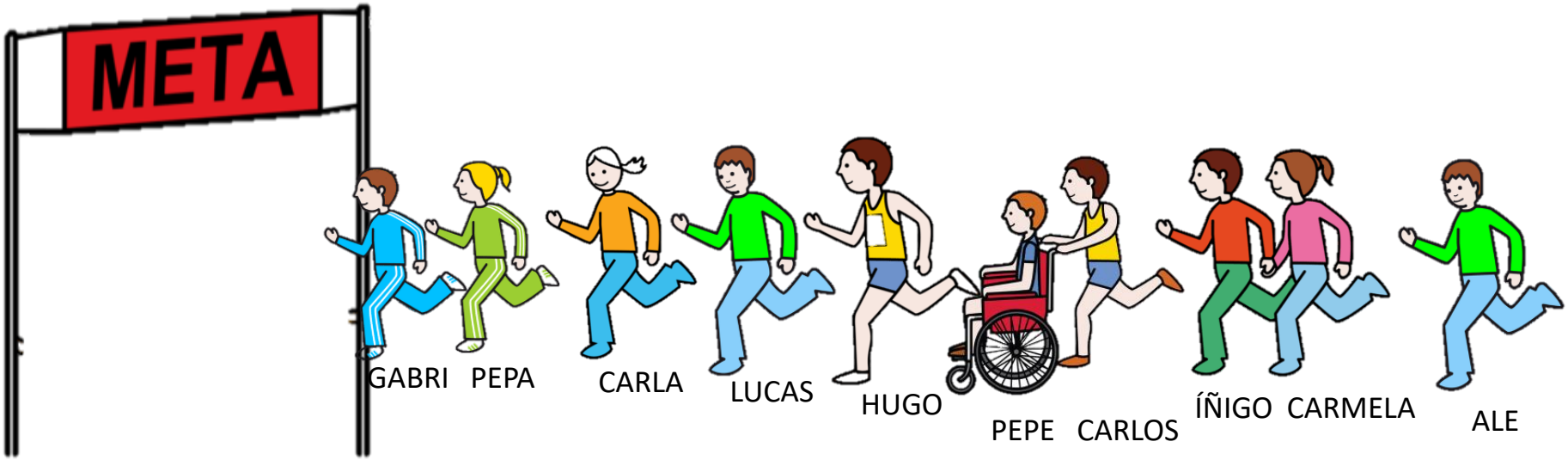

Autor pictogramas: Sergio Palao **Procedencia:** ARASAAC (http://arasaac.org) **Licencia:** CC (BY-NC-SA) **Propiedad:** Gobierno de Aragón
Material elaborado por: Alba Pérez Fdez. www.innovaeducacionintegral.com www.creandoenespecial.blogspot.com

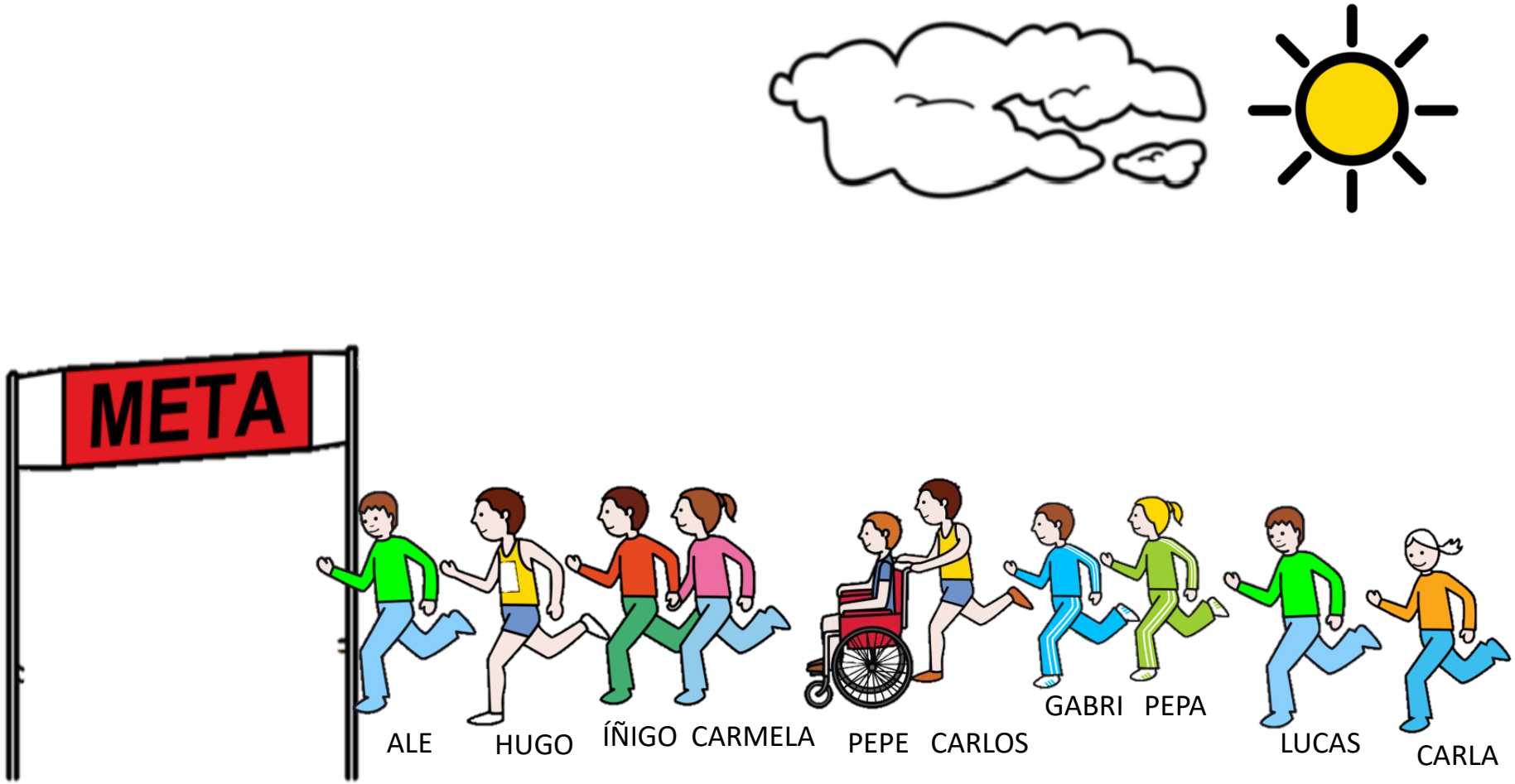

Autor pictogramas: Sergio Palao **Procedencia:** ARASAAC (http://arasaac.org) **Licencia:** CC (BY-NC-SA) **Propiedad:** Gobierno de Aragón
Material elaborado por: Alba Pérez Fdez. www.innovaeducacionintegral.com www.creandoenespecial.blogspot.com

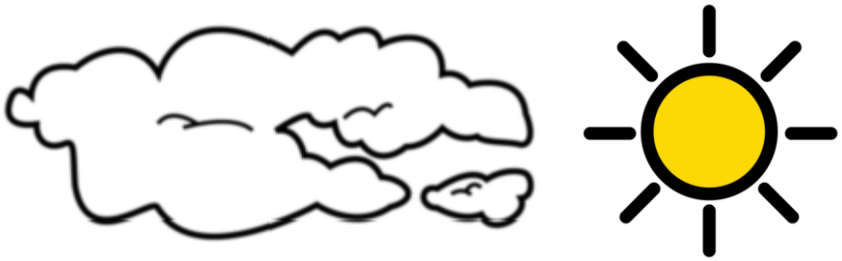

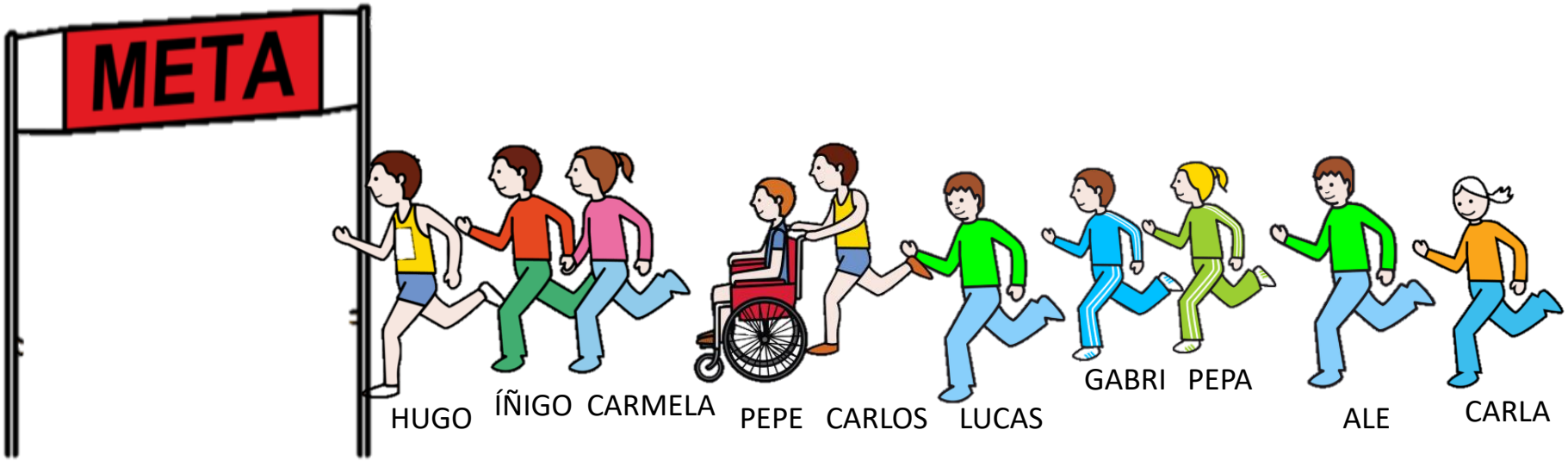

Autor pictogramas: Sergio Palao **Procedencia:** ARASAAC (http://arasaac.org) **Licencia:** CC (BY-NC-SA) **Propiedad:** Gobierno de Aragón
Material elaborado por: Alba Pérez Fdez. www.innovaeducacionintegral.com www.creandoenespecial.blogspot.com

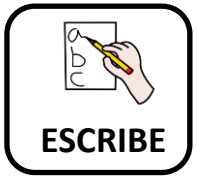

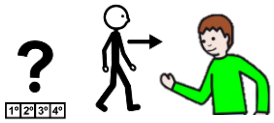

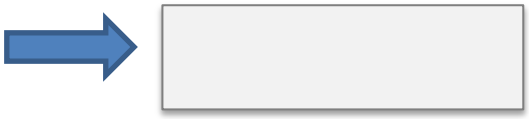

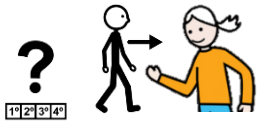

¿DE QUÉ VA ALE?

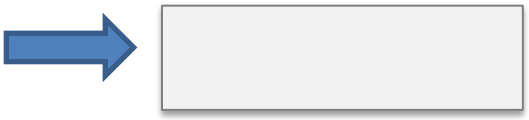

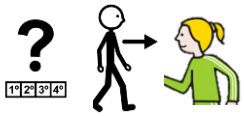

¿DE QUÉ VA CARLA?

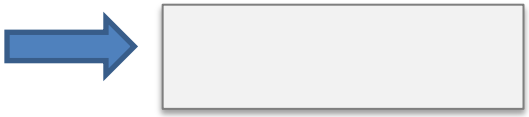

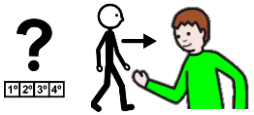

¿DE QUÉ VA PEPA?

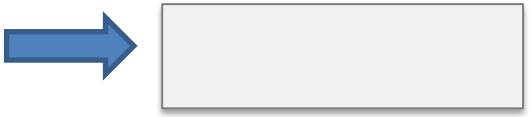

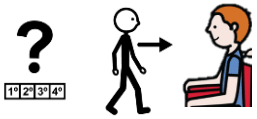

¿DE QUÉ VA LUCAS?

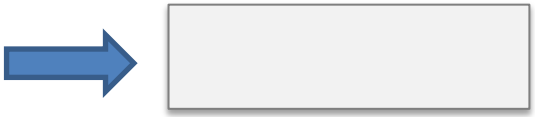

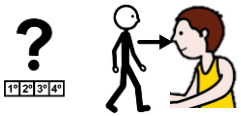

¿DE QUÉ VA PEPE?

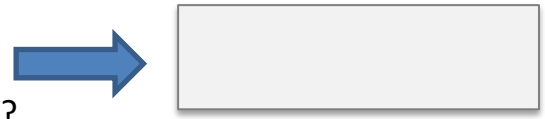

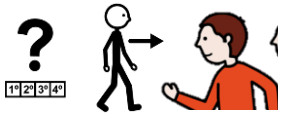

¿DE QUÉ VA CARLOS?

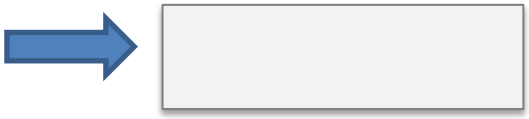

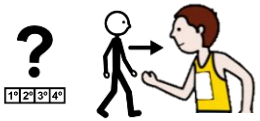

¿DE QUÉ VA ÍÑIGO?

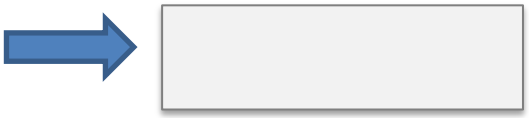

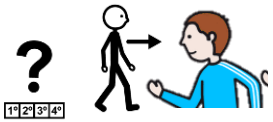

¿DE QUÉ VA HUGO?

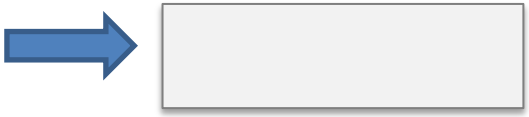

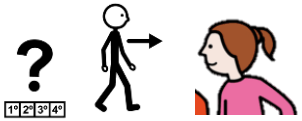

¿DE QUÉ VA GABRI?

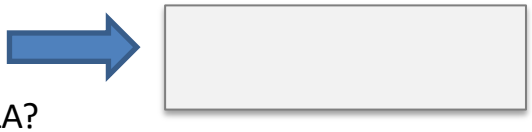

¿DE QUÉ VA CARMELA?

Autor pictogramas: Sergio Palao **Procedencia:** ARASAAC (http://arasaac.org) **Licencia:** CC (BY-NC-SA) **Propiedad:** Gobierno de Aragón
Material elaborado por: Alba Pérez Fdez. www.innovaeducacionintegral.com www.creandoenespecial.blogspot.com

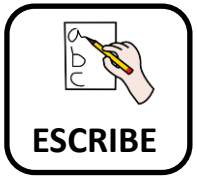

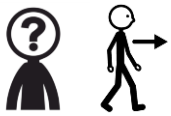

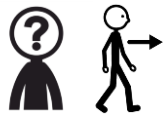

2º
¿QUIÉN VA DE SEGUNDO?

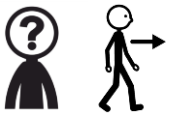

1º
¿QUIÉN VA DE PRIMERO?

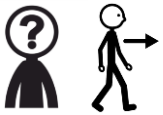

5º
¿QUIÉN VA DE QUINTO?

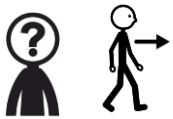

9º
¿QUIÉN VA DE NOVENO?

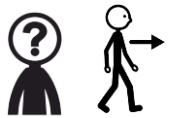

10º
¿QUIÉN VA DE DÉCIMO?

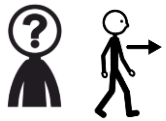

4º
¿QUIÉN VA DE CUARTO?

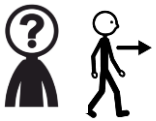

8º
¿QUIÉN VA DE OCTAVO?

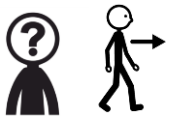

6º
¿QUIÉN VA DE SEXTO?

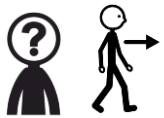

3º
¿QUIÉN VA DE TERCERO?

7º
¿QUIÉN VA DE SÉPTIMO?

Autor pictogramas: Sergio Palao **Procedencia:** ARASAAC (http://arasaac.org) **Licencia:** CC (BY-NC-SA) **Propiedad:** Gobierno de Aragón
Material elaborado por: Alba Pérez Fdez. www.innovaeducacionintegral.com www.creandoenespecial.blogspot.com

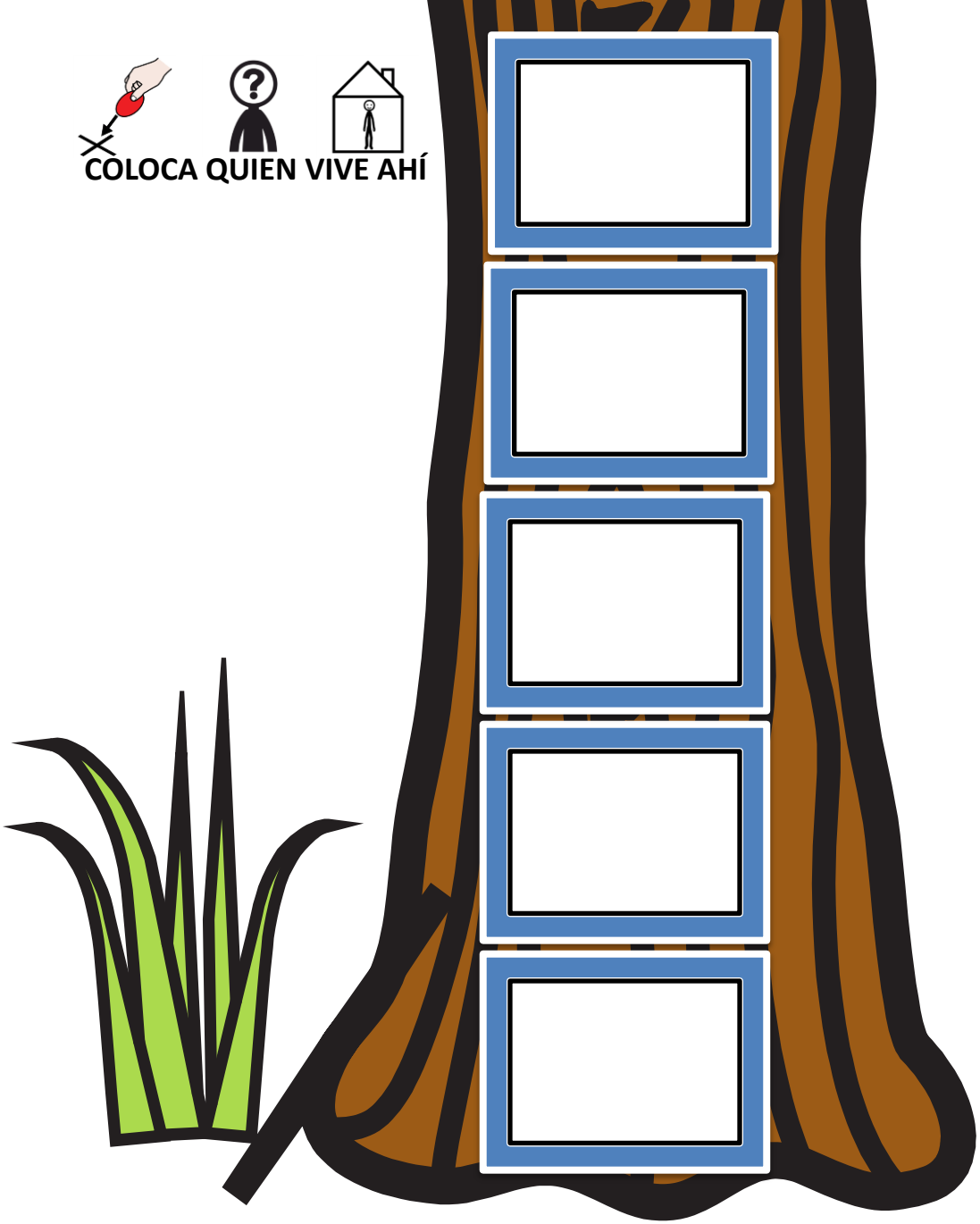

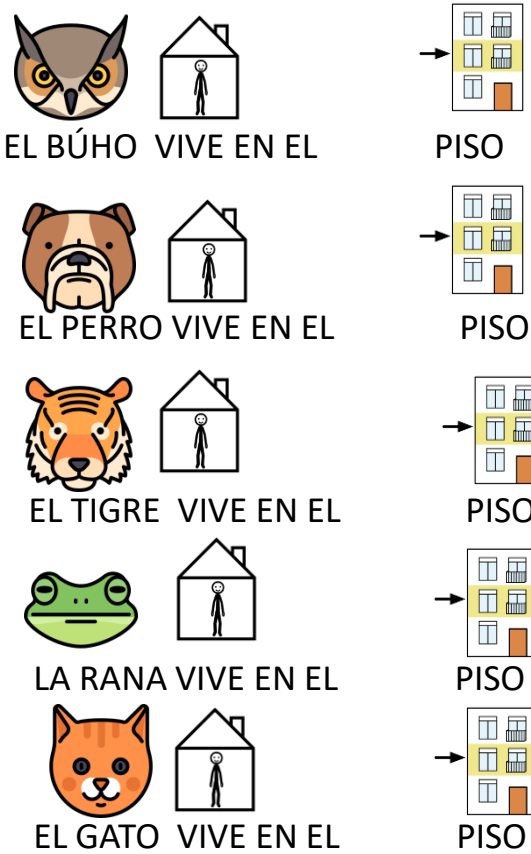

COLOCA QUIEN VIVE AHÍ

Autor pictogramas: Sergio Palao **Procedencia:** ARASAAC (http://arasaac.org) **Licencia:** CC (BY-NC-SA) **Propiedad:** Gobierno de Aragón
Material elaborado por: Alba Pérez Fdez. www.innovaeducacionintegral.com www.creandoenespecial.blogspot.com

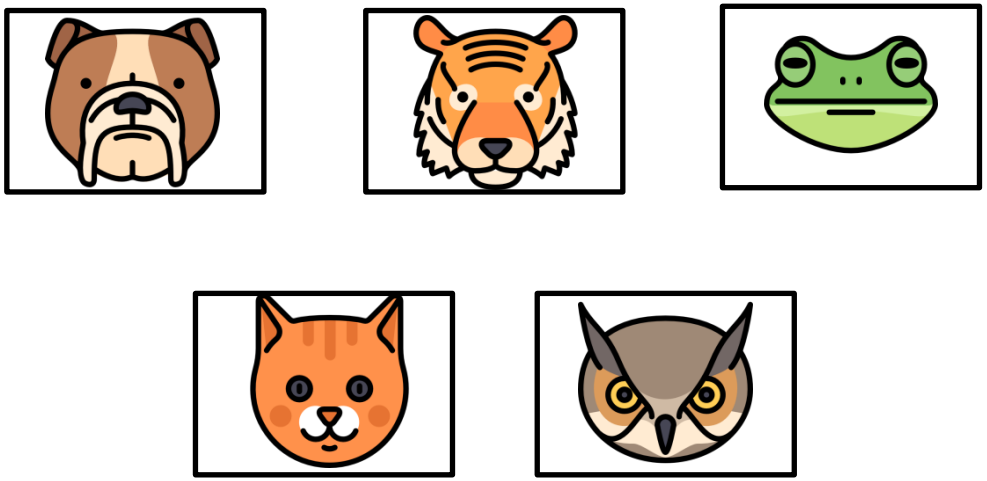

MATERIAL PARA PLASTIFICAR Y RECORTAR. SE COLOCA VELCRO DETRÁS Y EN EL TRONCO DEL ÁRBOL A MODO DE PISOS.

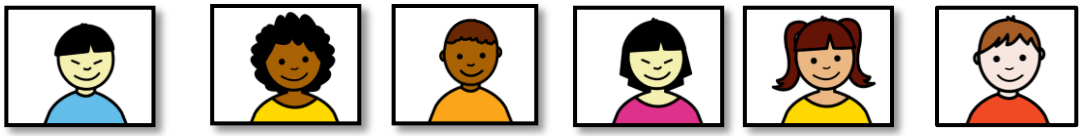

MATERIAL PARA PLASTIFICAR Y RECORTAR. SE COLOCA VELCRO DETRÁS Y TAMBIÉN EN EL AUTOBÚS PARA COLOCAR LOS PASAJEROS.

Autor pictogramas: Sergio Palao **Procedencia:** ARASAAC (http://arasaac.org) **Licencia:** CC (BY-NC-SA) **Propiedad:** Gobierno de Aragón
Material elaborado por: Alba Pérez Fdez. www.innovaeducacionintegral.com www.creandoenespecial.blogspot.com

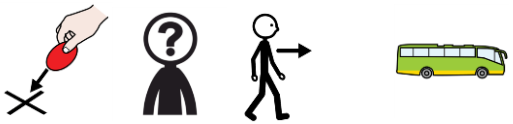

COLOCA QUIÉN VA EN EL AUTOBÚS

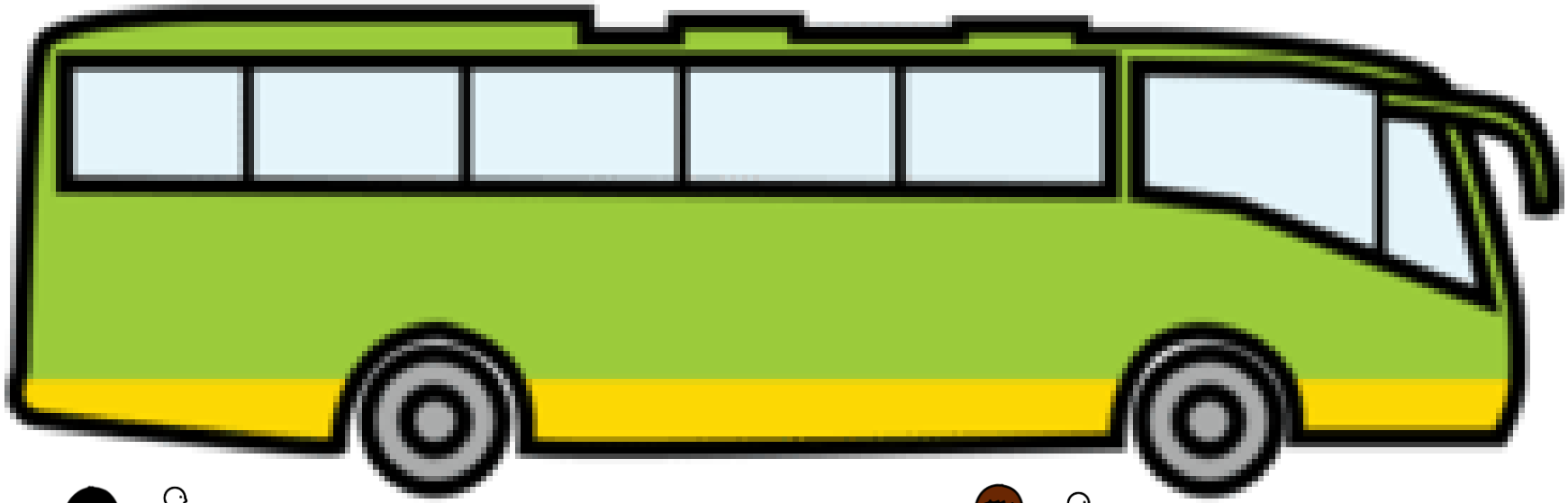

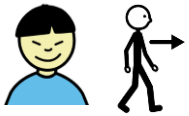

SHAKI VA DE

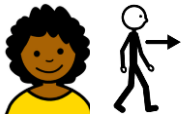

ANA VA DE

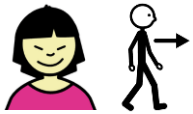

MARÍA VA DE

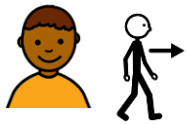

XABI VA DE

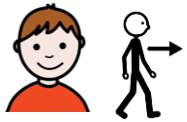

PEDRO VA DE

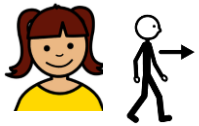

ELENA VA DE

Autor pictogramas: Sergio Palao **Procedencia:** ARASAAC (http://arasaac.org) **Licencia:** CC (BY-NC-SA) **Propiedad:** Gobierno de Aragón
Material elaborado por: Alba Pérez Fdez. www.innovaeducacionintegral.com www.creandoenespecial.blogspot.com

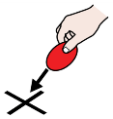

COLOCA:

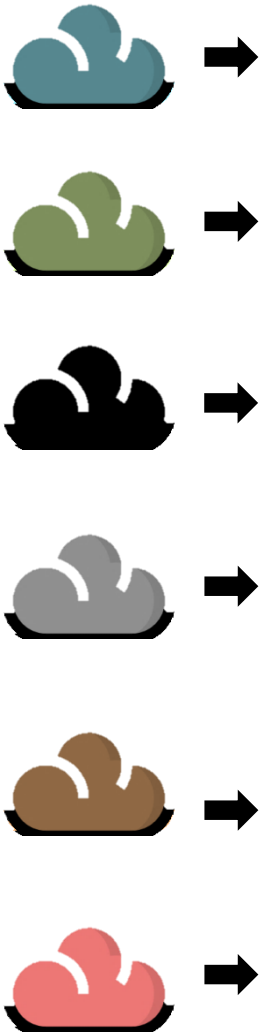

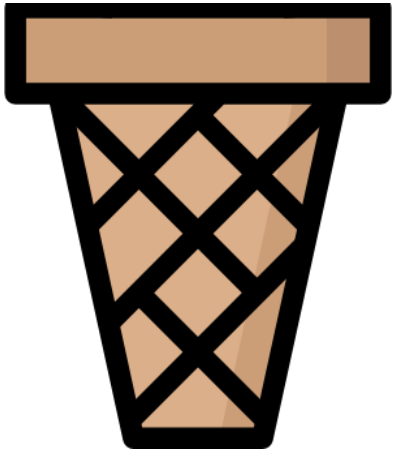

Autor pictogramas: Sergio Palao **Procedencia:** ARASAAC (http://arasaac.org) **Licencia:** CC (BY-NC-SA) **Propiedad:** Gobierno de Aragón
Material elaborado por: Alba Pérez Fdez. www.innovaeducacionintegral.com www.creandoenespecial.blogspot.com

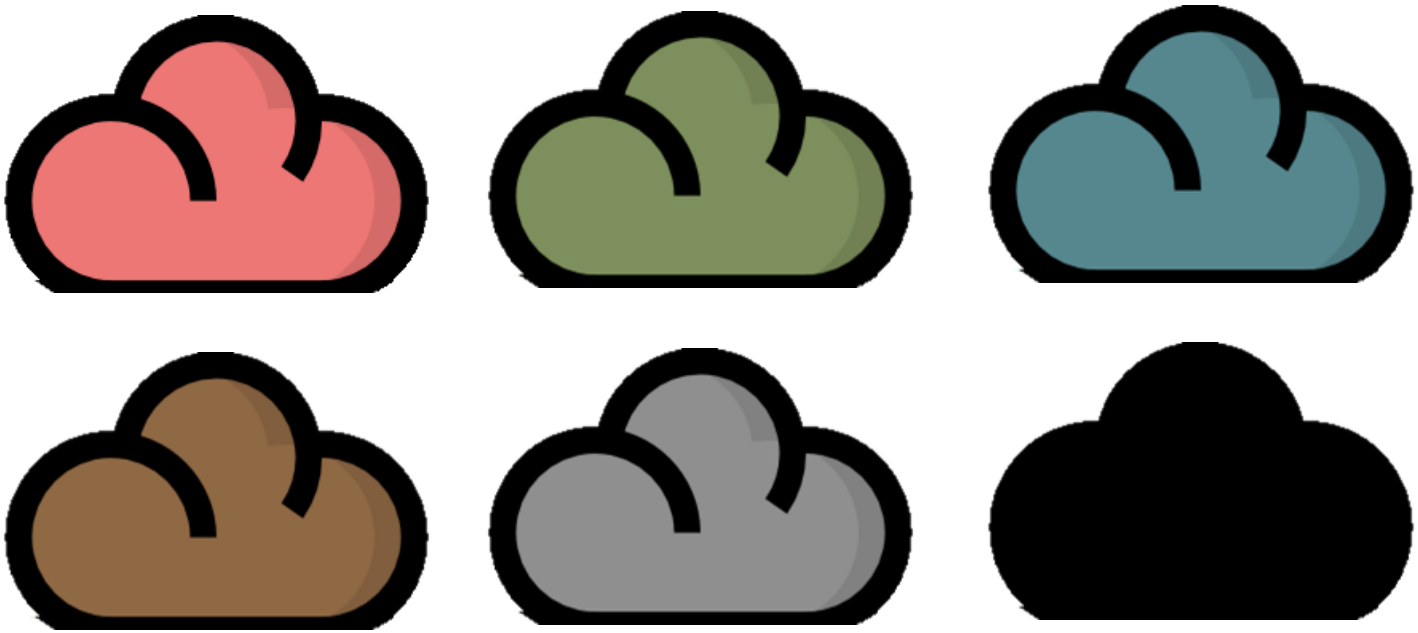

MATERIAL PARA PLASTIFICAR Y RECORTAR. SE COLOCA VELCRO DETRÁS Y ENCIMA DEL CONO DEL HELADO.

Autor pictogramas: Sergio Palao **Procedencia:** ARASAAC (http://arasaac.org) **Licencia:** CC (BY-NC-SA) **Propiedad:** Gobierno de Aragón
Material elaborado por: Alba Pérez Fdez. www.innovaeducacionintegral.com www.creandoenespecial.blogspot.com