Ficha 1: Atención

Alumno: _____ **Curso:** ____ **Fecha:** _____

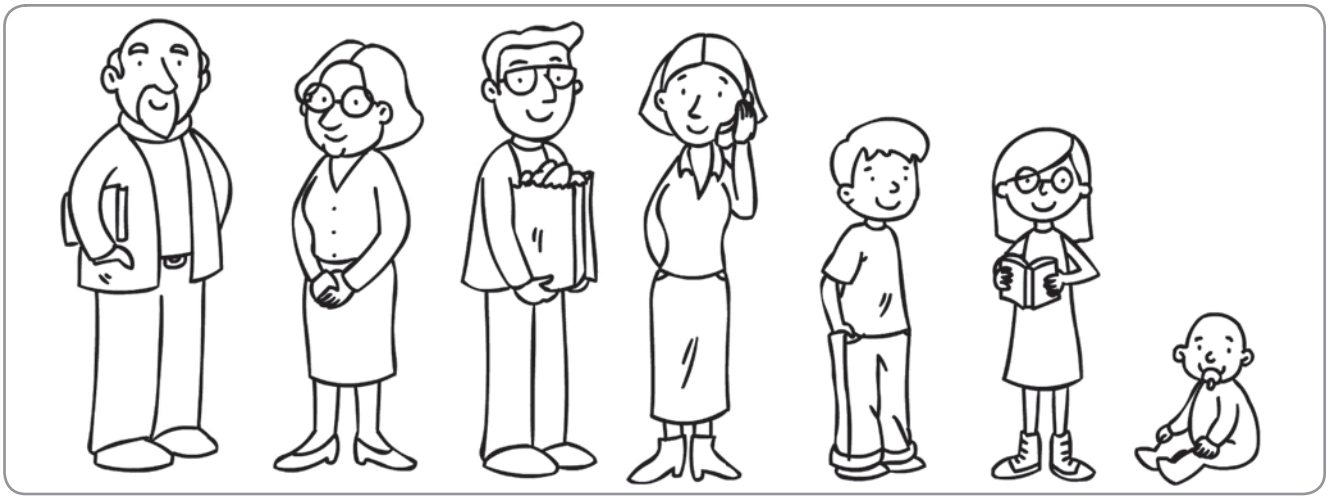

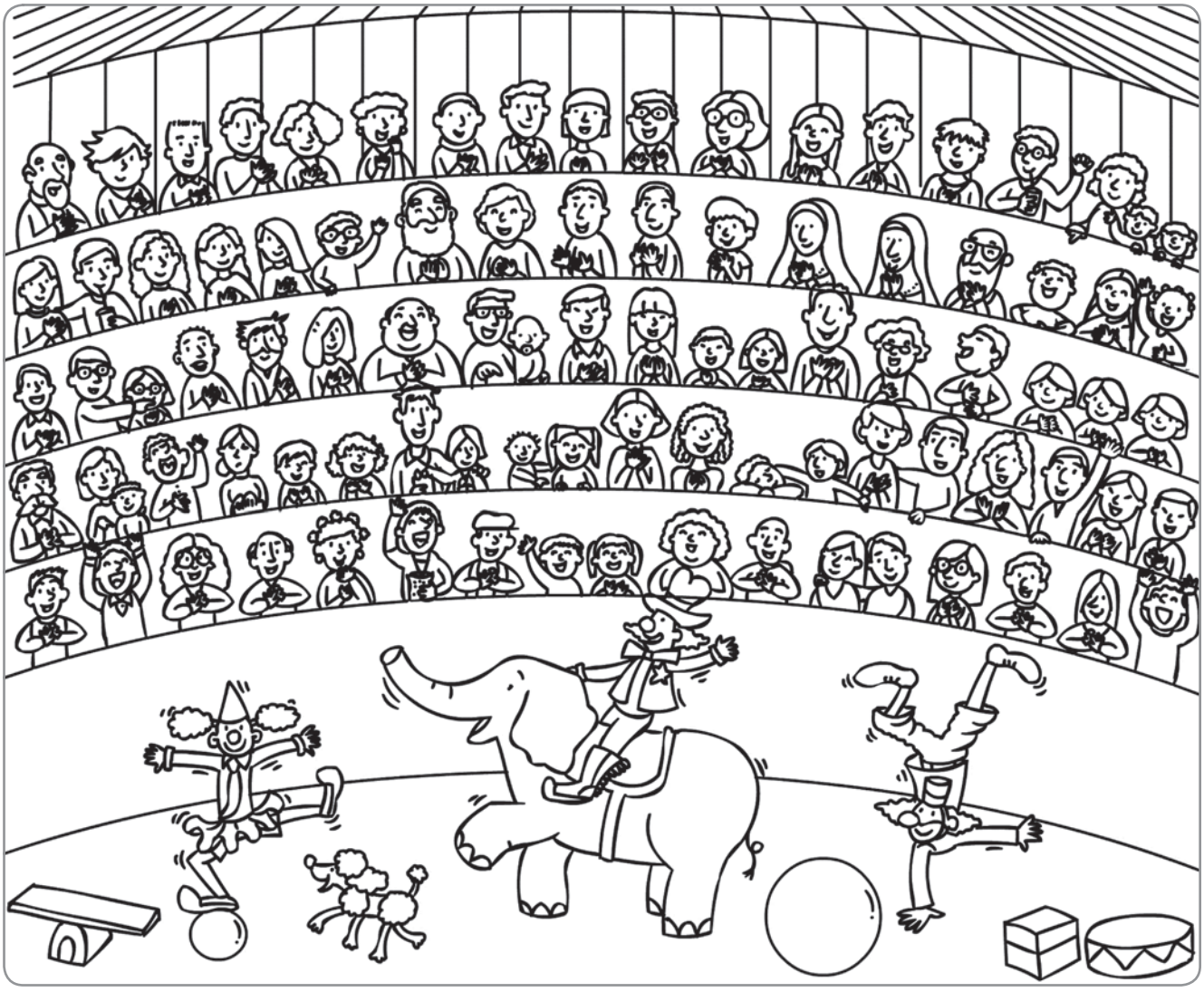

❶ Busca y rodea los miembros de esta familia.

Ficha 2: Atención

Alumno: _____ **Curso:** ____ **Fecha:** _____

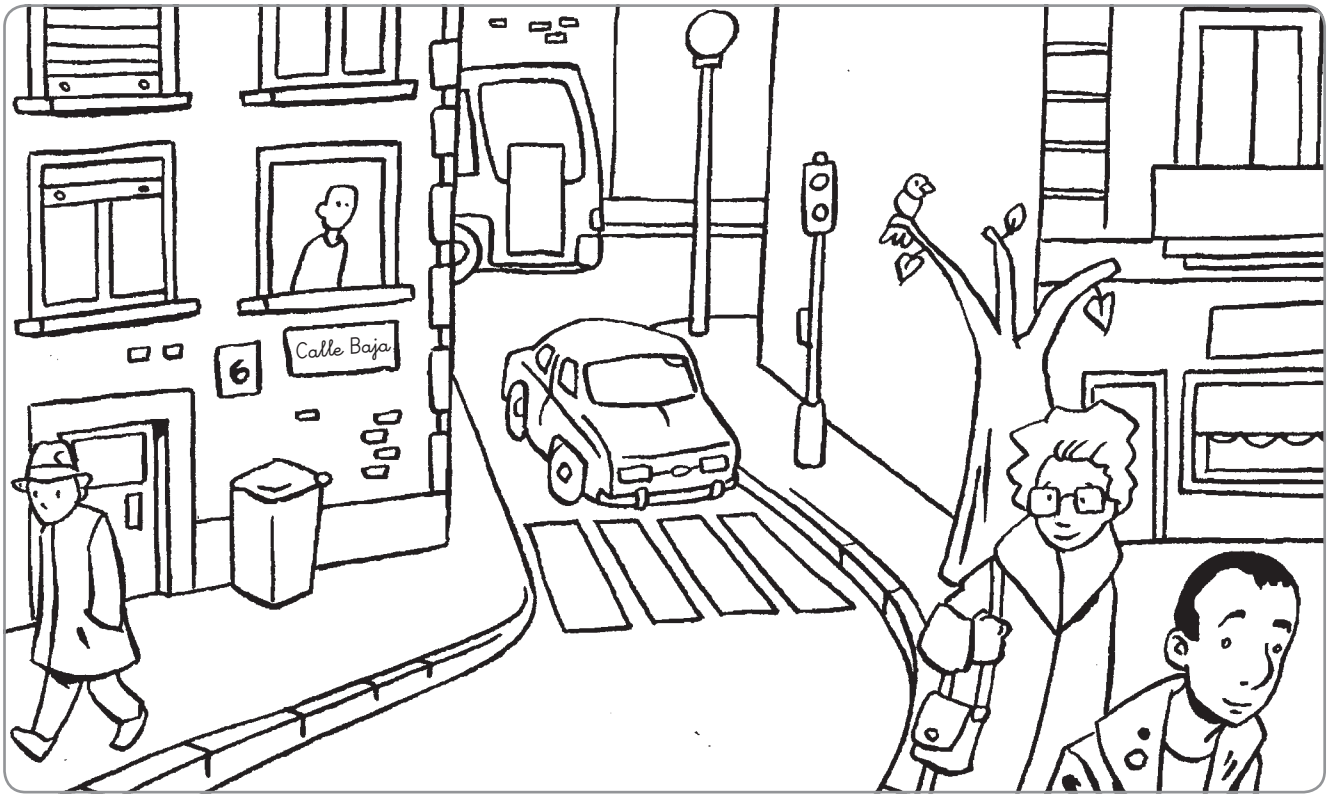

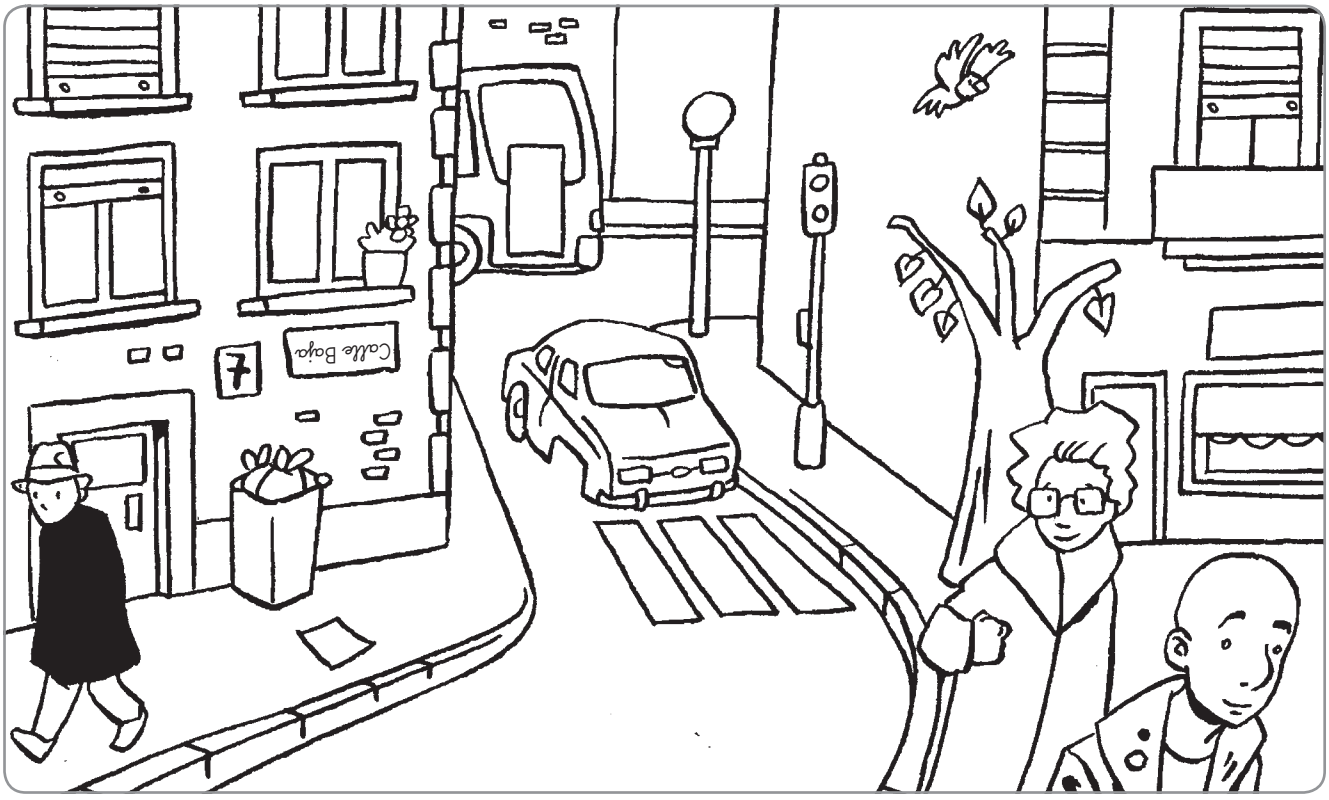

❶ Rodea las dieciséis diferencias en el dibujo de abajo.

Ficha 3: Atención

Alumno: _____ **Curso:** ____ **Fecha:** _____

❶ Rodea las ocho naranjas que cuelgan de estos árboles.

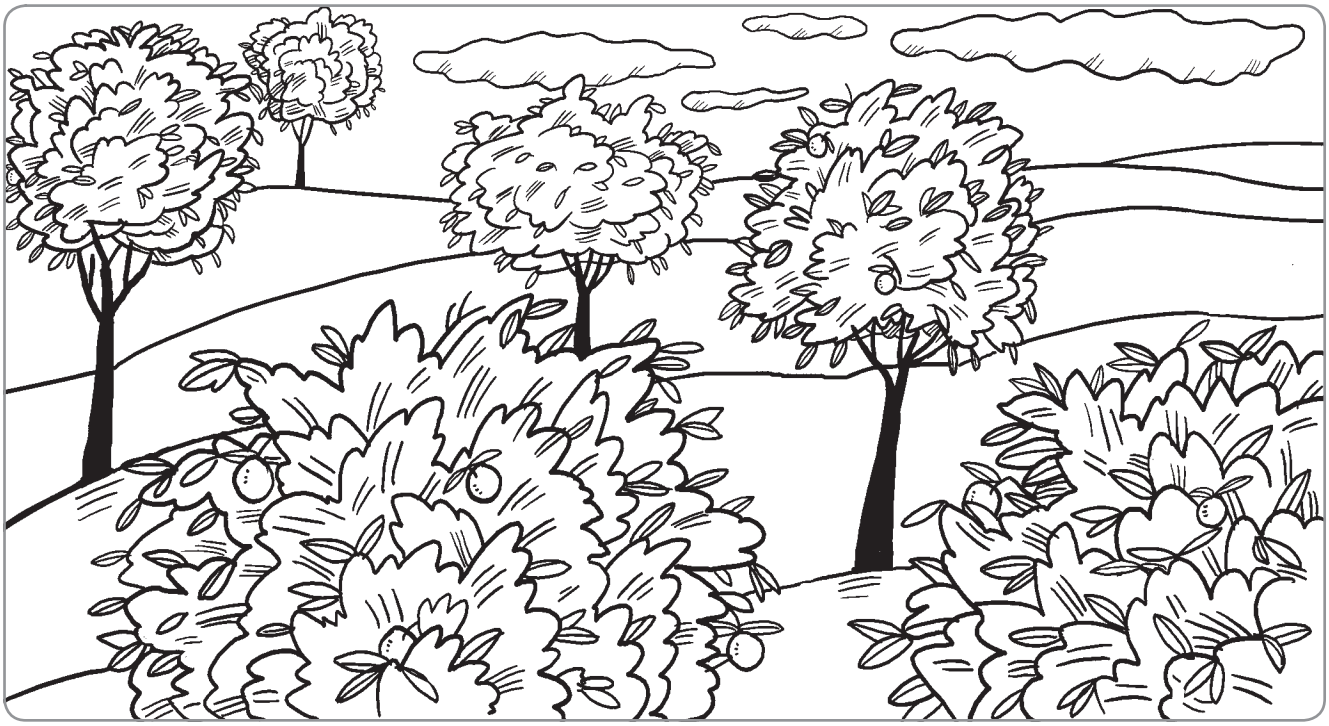

❷ Tacha las nueve hormigas escondidas en el paisaje.

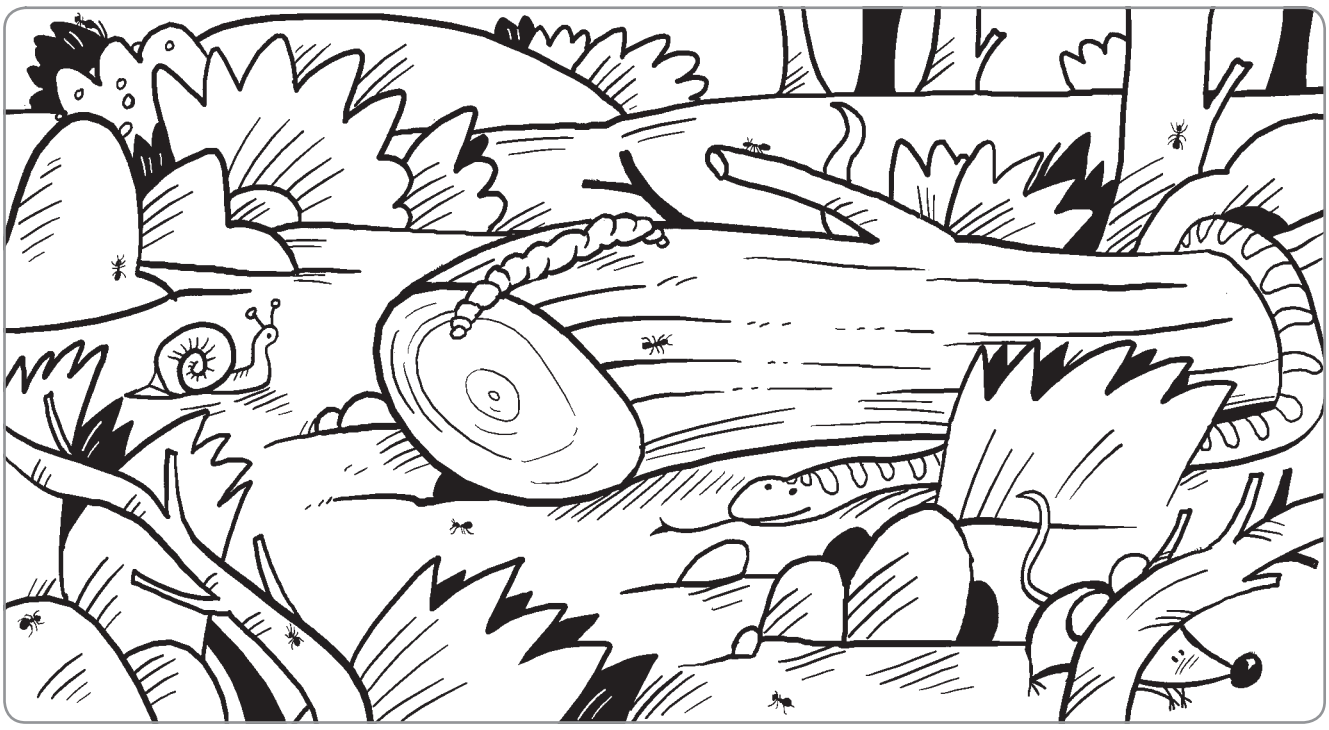

Ficha 4: Atención

Alumno: _____ **Curso:** ____ **Fecha:** _____

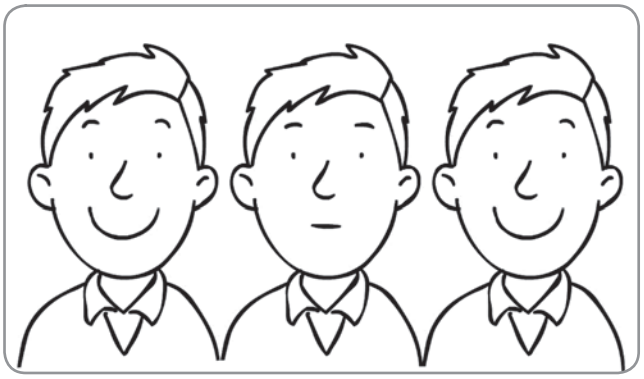

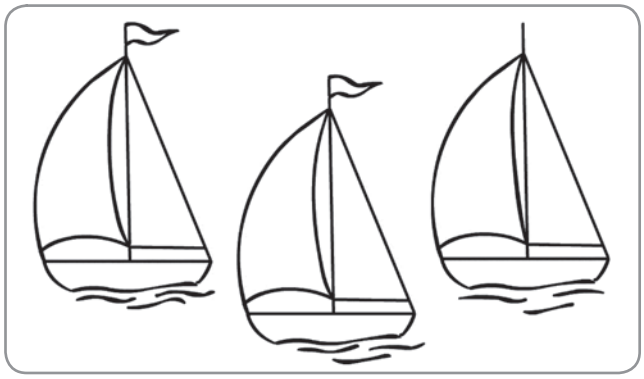

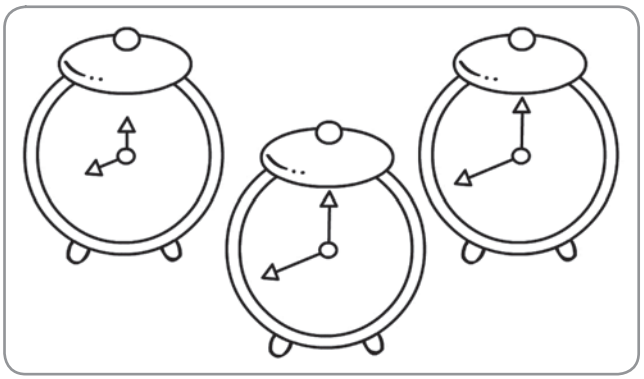

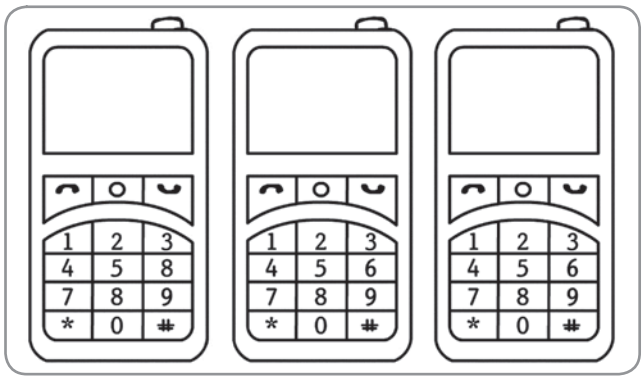

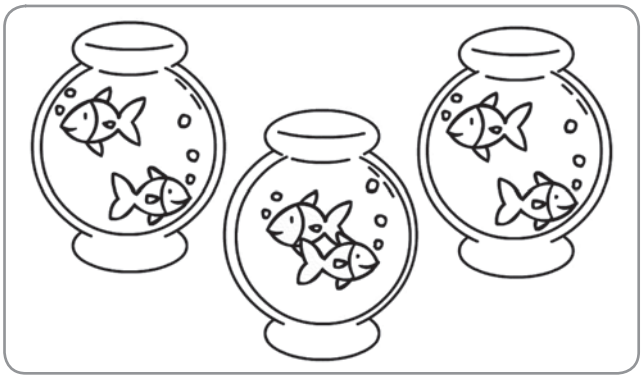

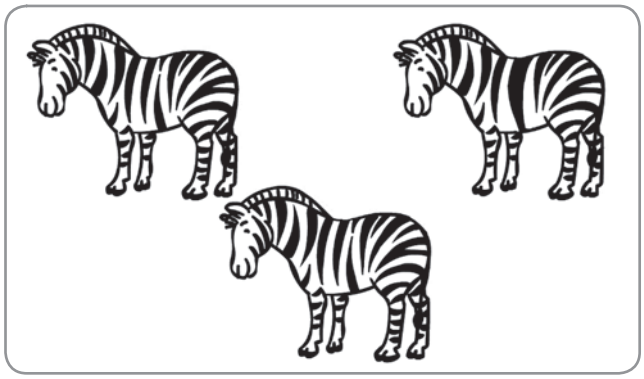

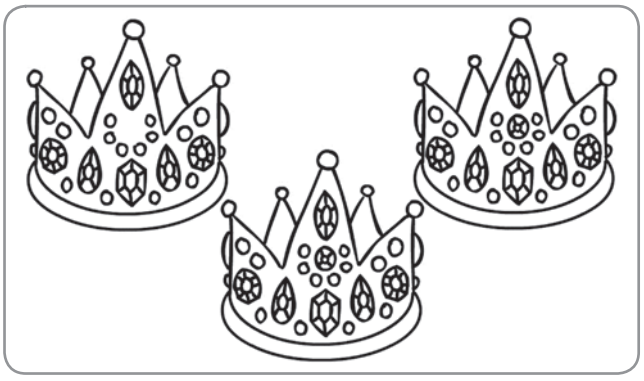

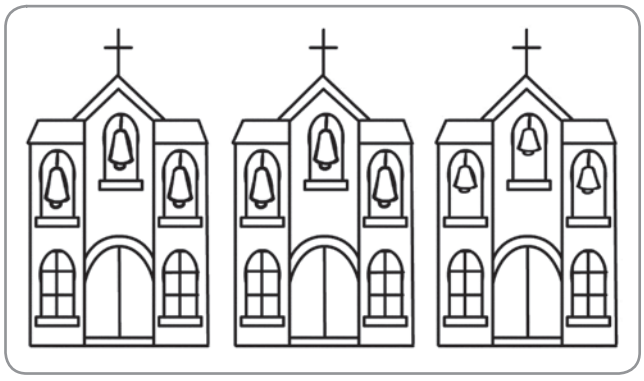

❶ Tacha el objeto que es distinto a los otros dos.

Ficha 5: Atención

Alumno: _____ **Curso:** ____ **Fecha:** _____

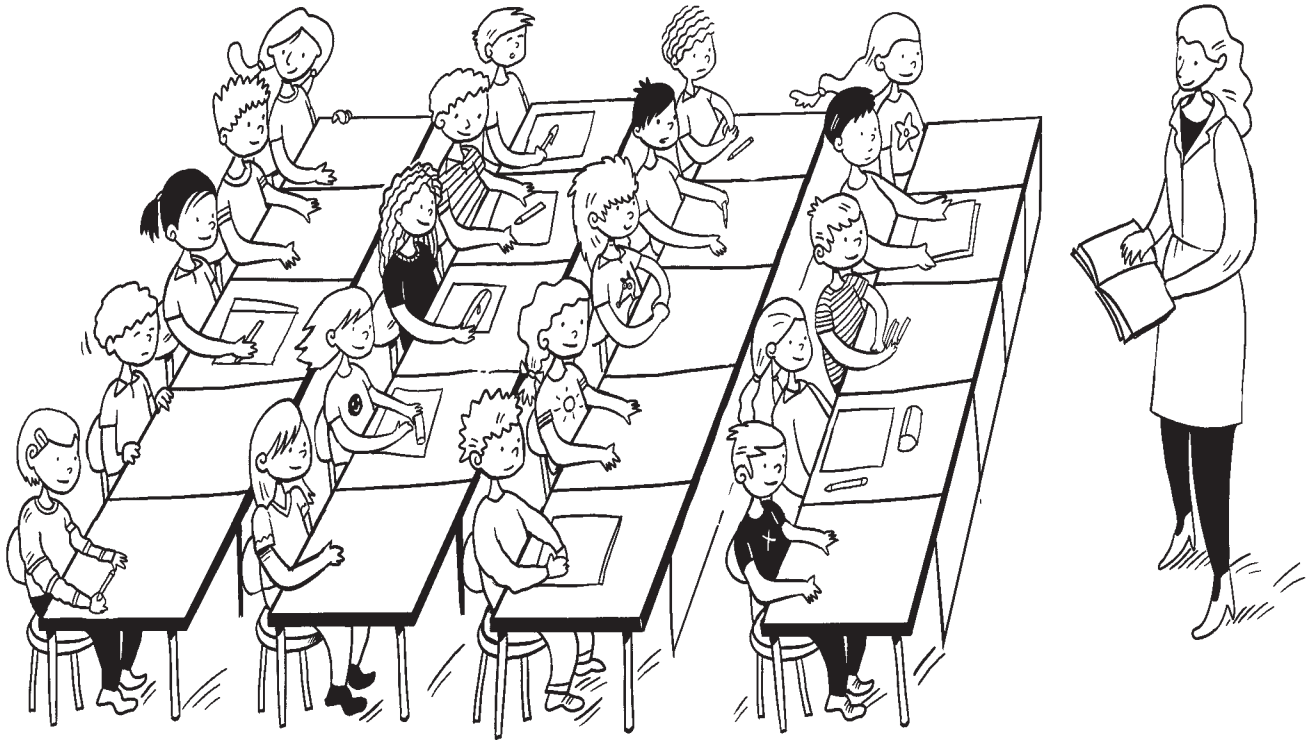

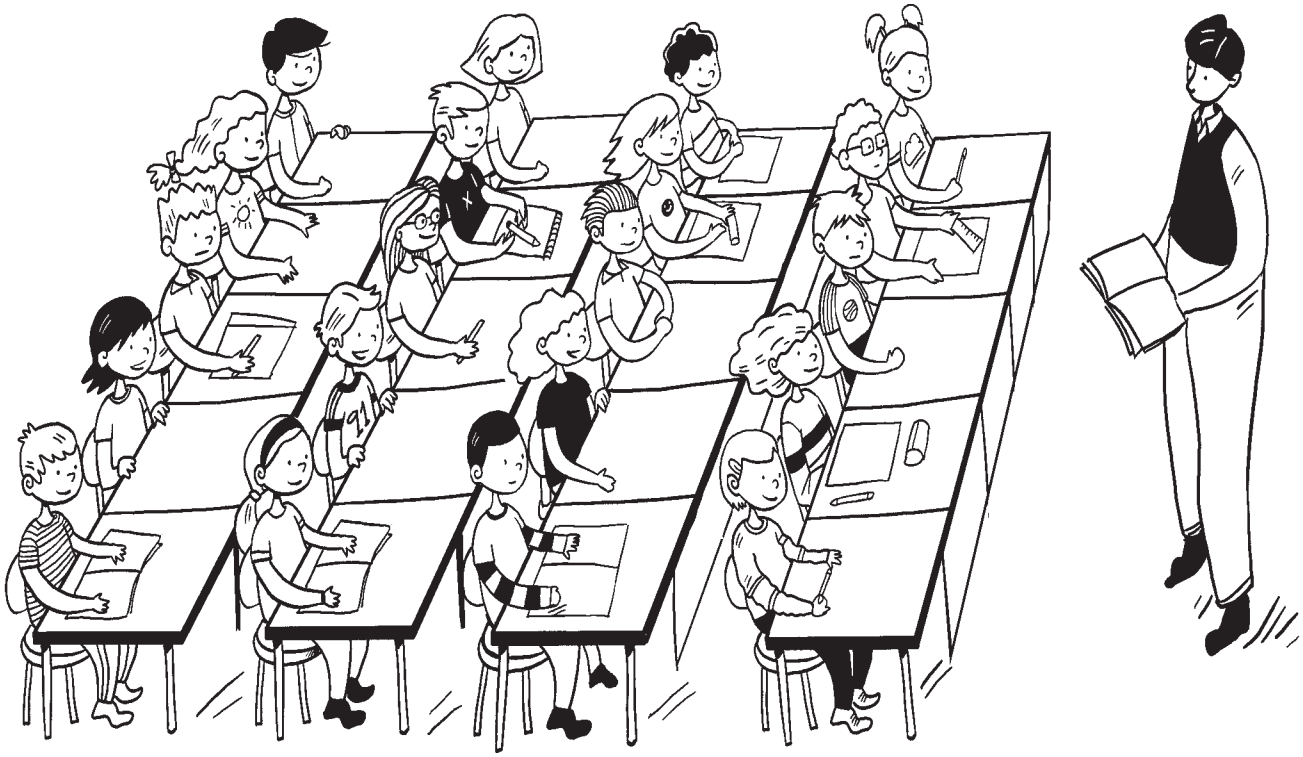

❶ Colorea a los cinco niños que se repiten en los dibujos.

Ficha 6: Atención

Alumno: _____ **Curso:** ____ **Fecha:** _____

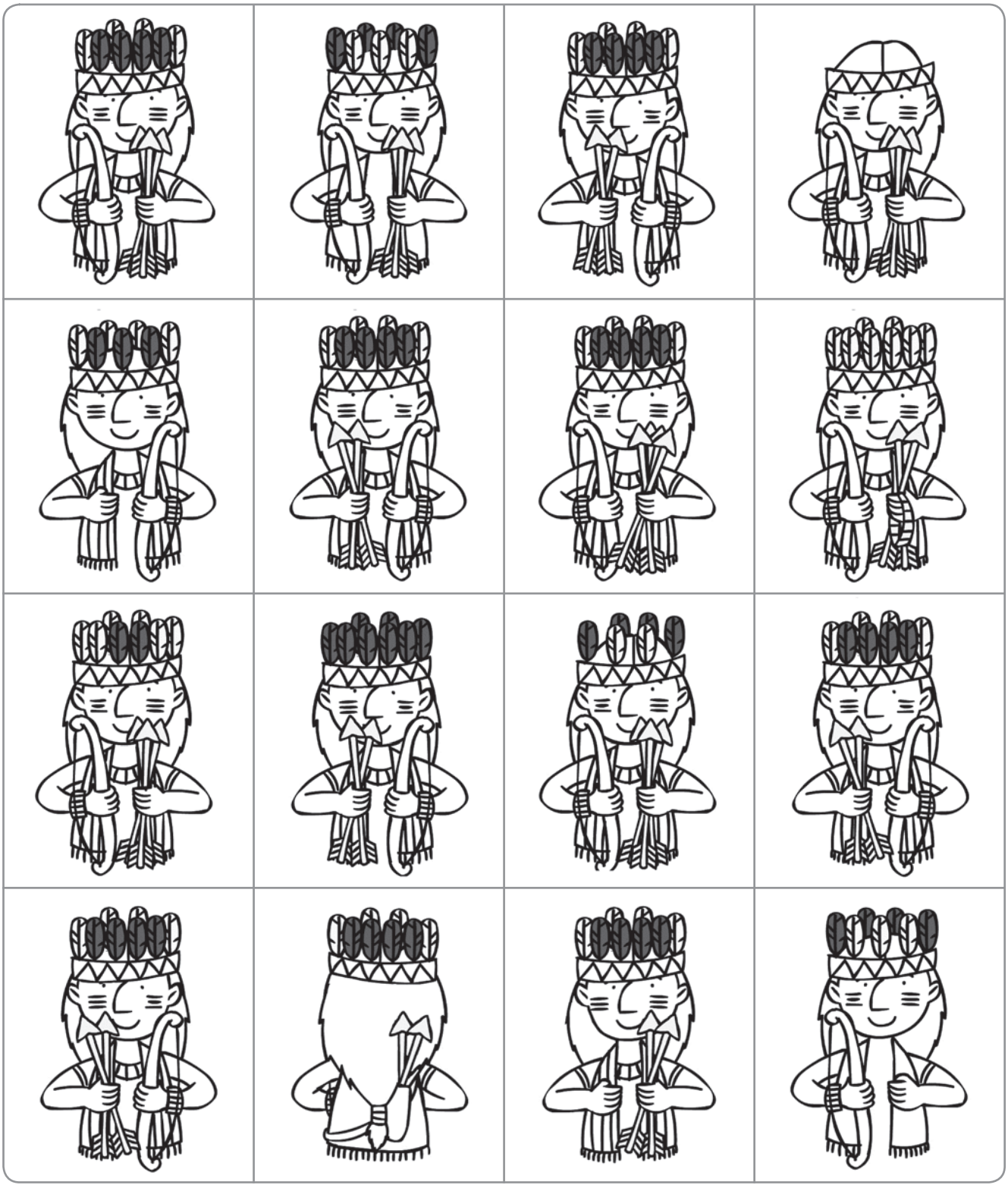

❶ Rodea con el mismo color los cuatro personajes que son iguales entre sí.

Ficha 7: Memoria

Alumno: _____ **Curso:** ____ **Fecha:** _____

❶ Recuerda y escribe.

Los nombres de los alimentos que has desayunado hoy.

Los nombres de tres objetos que son blancos.

❷ Colorea lo que hay en el salón de tu casa.

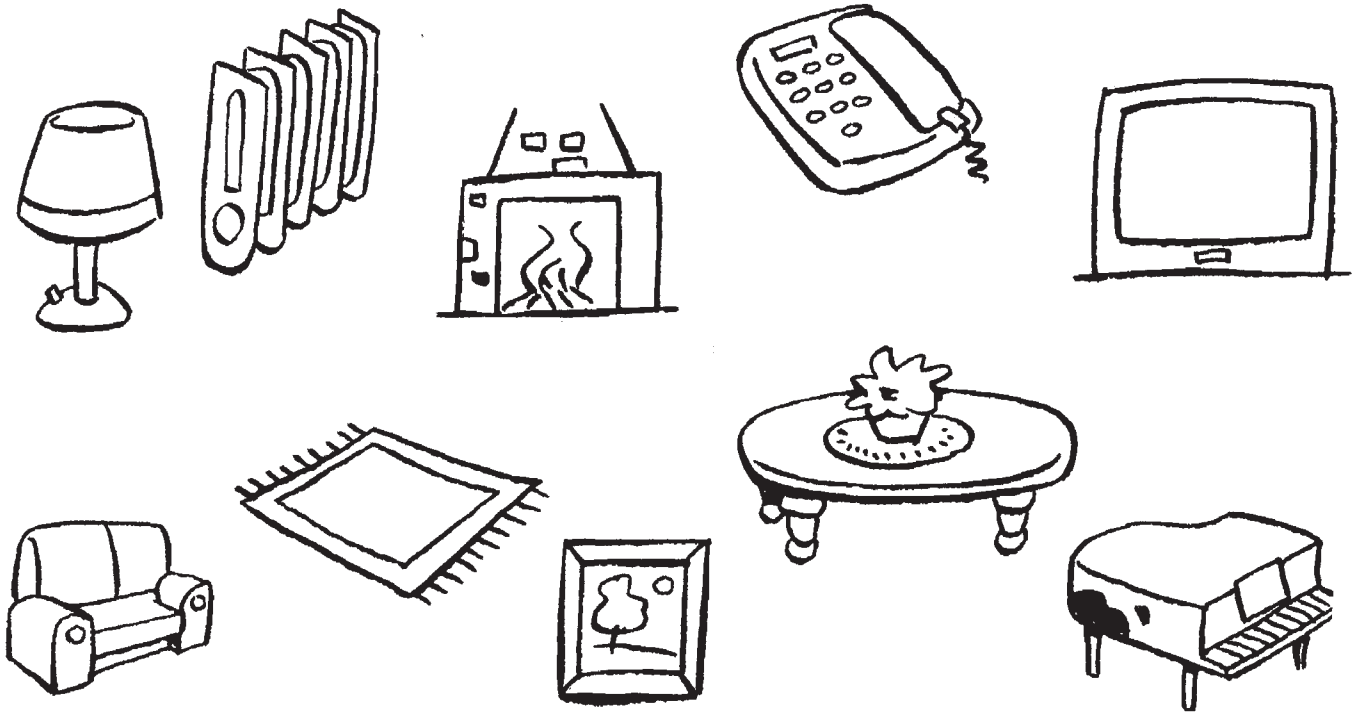

Ficha 8: Memoria

Alumno: _____ **Curso:** ____ **Fecha:** _____

❶ Copia exactamente igual estos números y letras.

ASD851FGL423BMX978ÑSP481

A9G7M3V6L1S0H5Y2Z7C4Q8D2

❷ Ahora, cópialos empezando por el final.

ñl96po43mn23cx76as67hj83

❸ Relaciona los que son iguales.

gkfmvu59 ●	● gkfñvu59
gkfñvu59 ●	● gbfmvu59
gbfmvu59 ●	● gkfmvu50
gkfmvu50 ●	● gkfmvu59

Ficha 9: Memoria

Alumno: _____ **Curso:** ____ **Fecha:** _____

1 Observa el código que se asocia a cada dibujo. Luego, completa donde corresponde.

1D4	3F3	HH7	0L1	A2J	PCR	965
4KW	Q83	U6Y	BXZ	GT9	7S2	IE6

Ficha 10: Memoria

Alumno: _____ **Curso:** ____ **Fecha:** _____

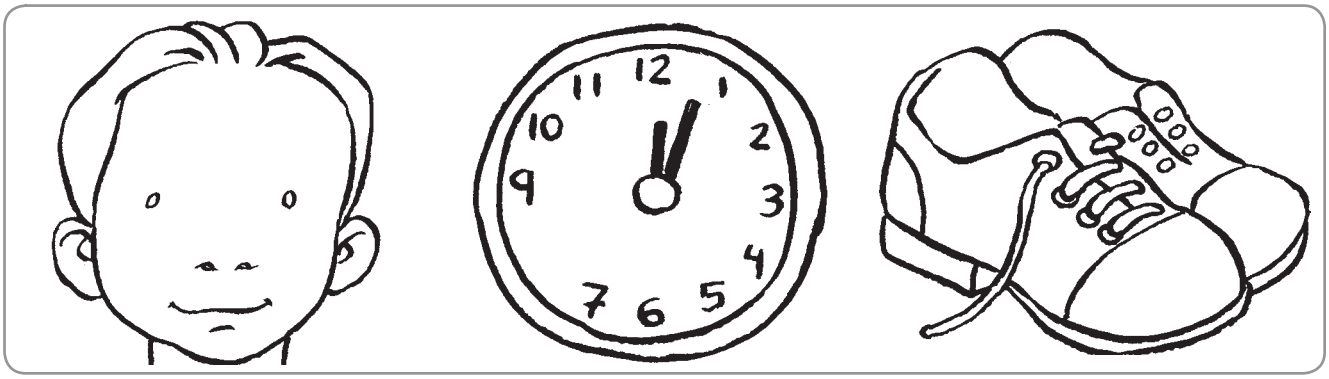

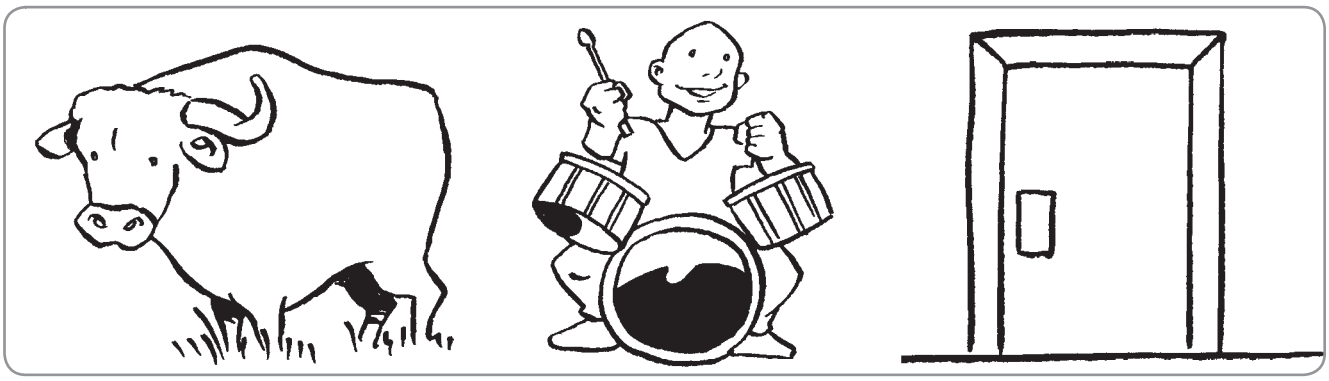

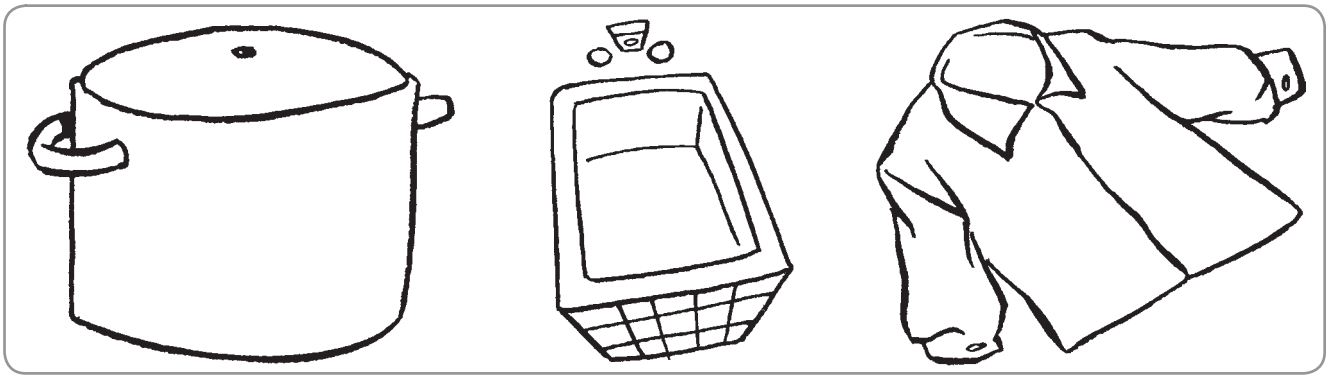

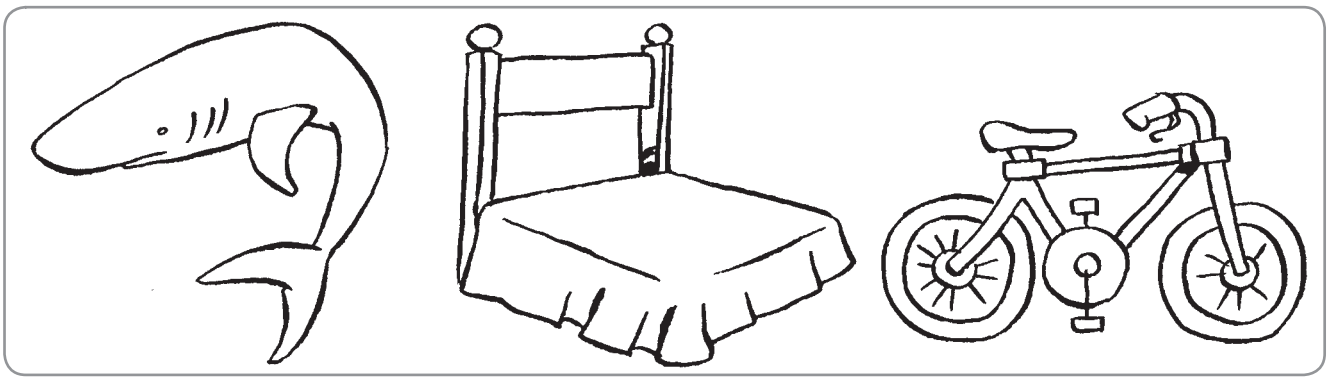

❶ Dibuja lo que le falta a cada imagen.

Ficha 11: Orientación espacial

Alumno: _____ **Curso:** ____ **Fecha:** _____

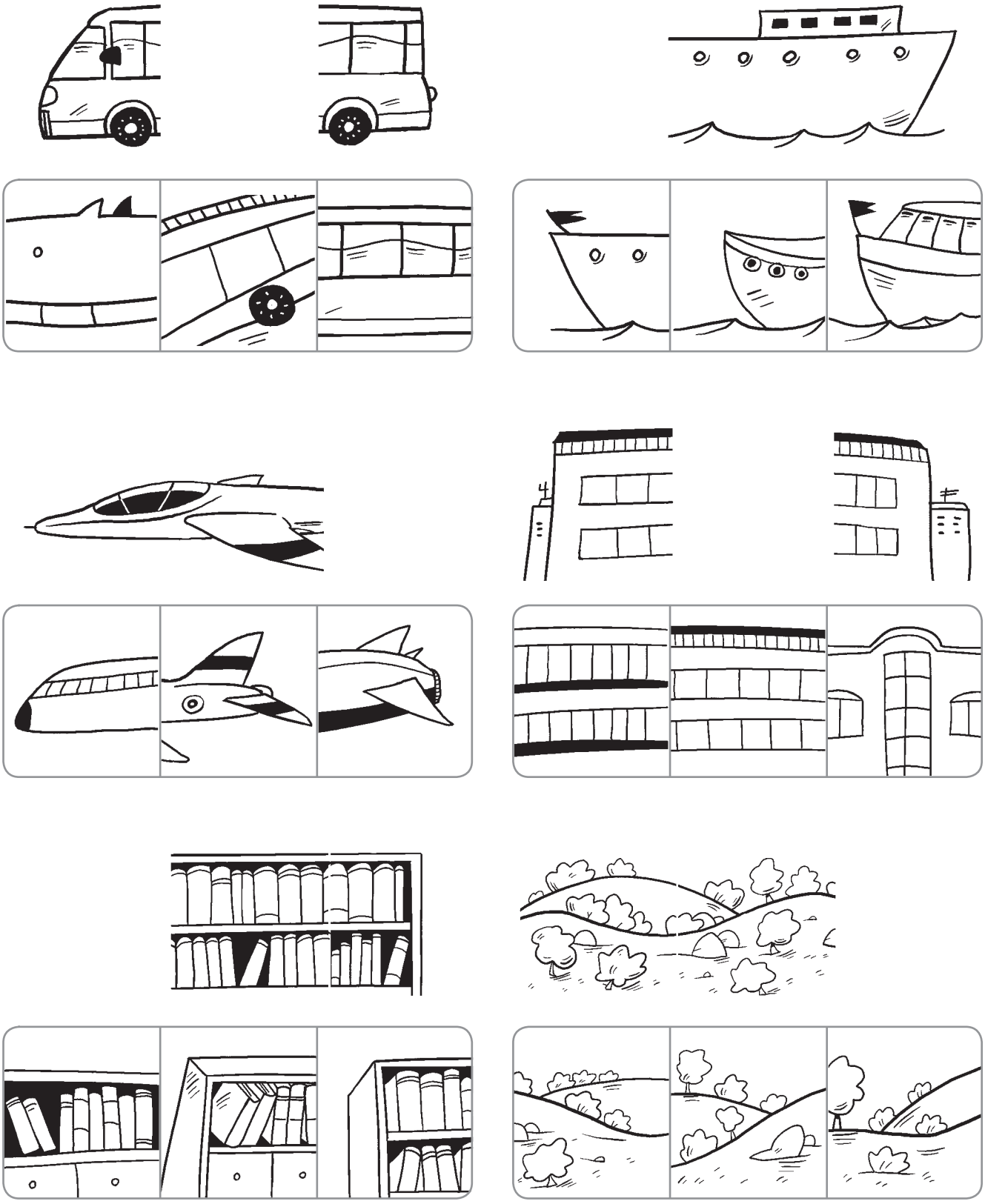

❶ Colorea la pieza que encaja en cada dibujo.

Ficha 12: Orientación espacial

Alumno: _____ **Curso:** ____ **Fecha:** _____

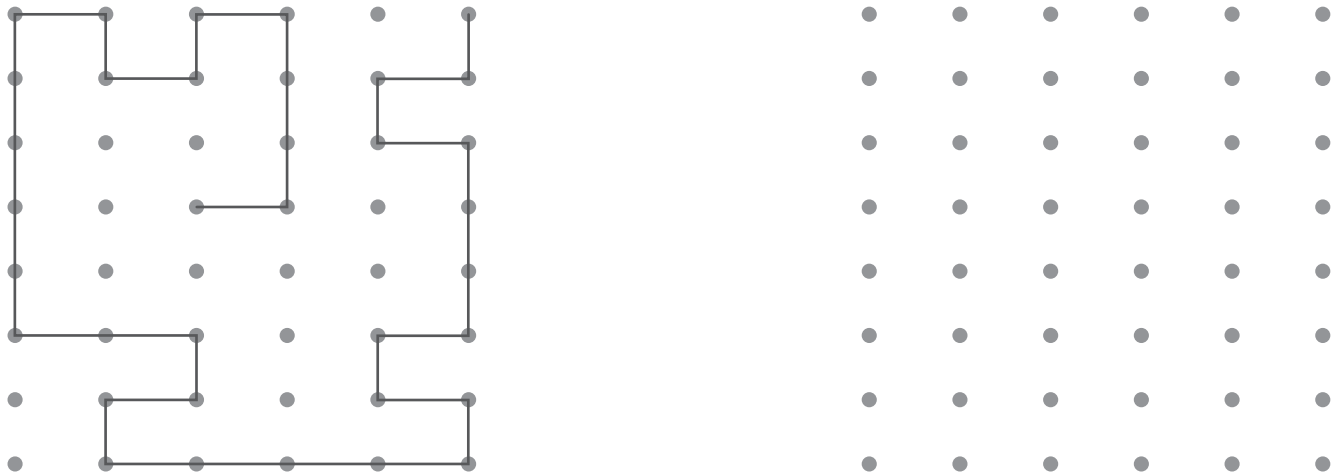

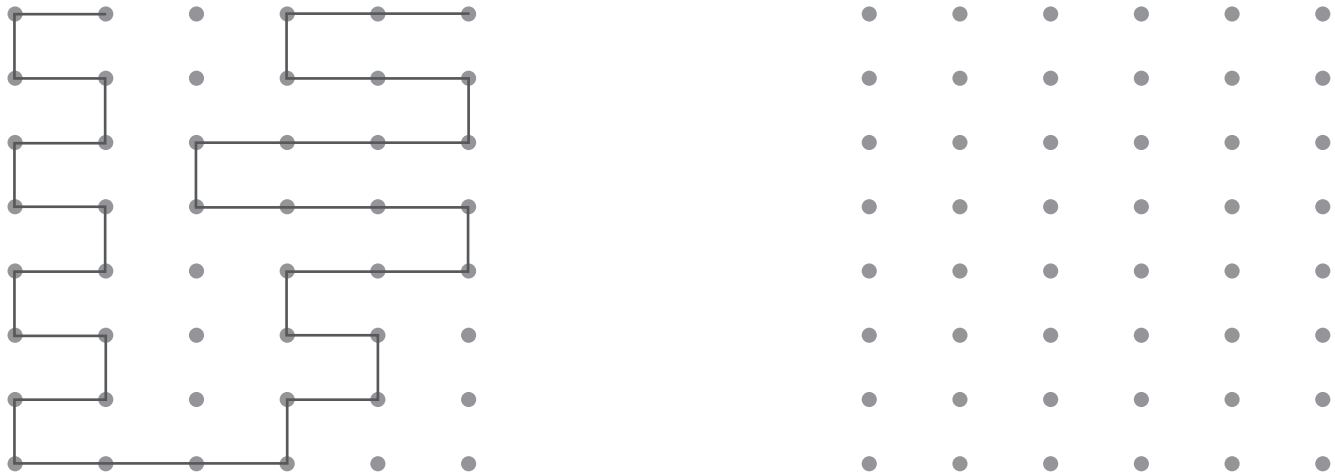

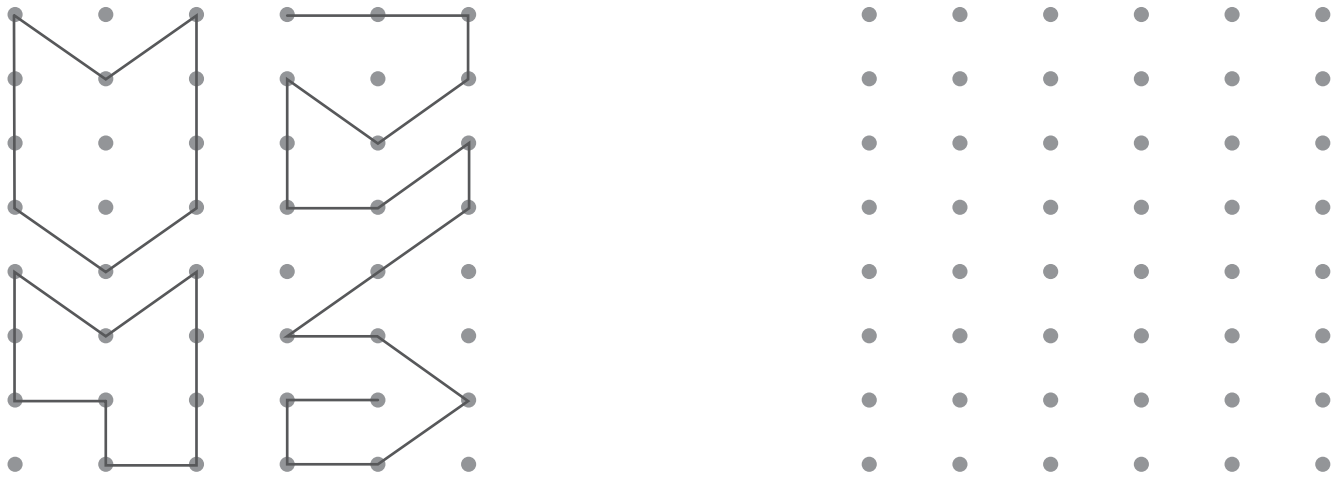

❶ Copia las figuras. Deben quedar iguales al modelo.

Ficha 13: Orientación temporal

Alumno: _____ **Curso:** ____ **Fecha:** _____

1

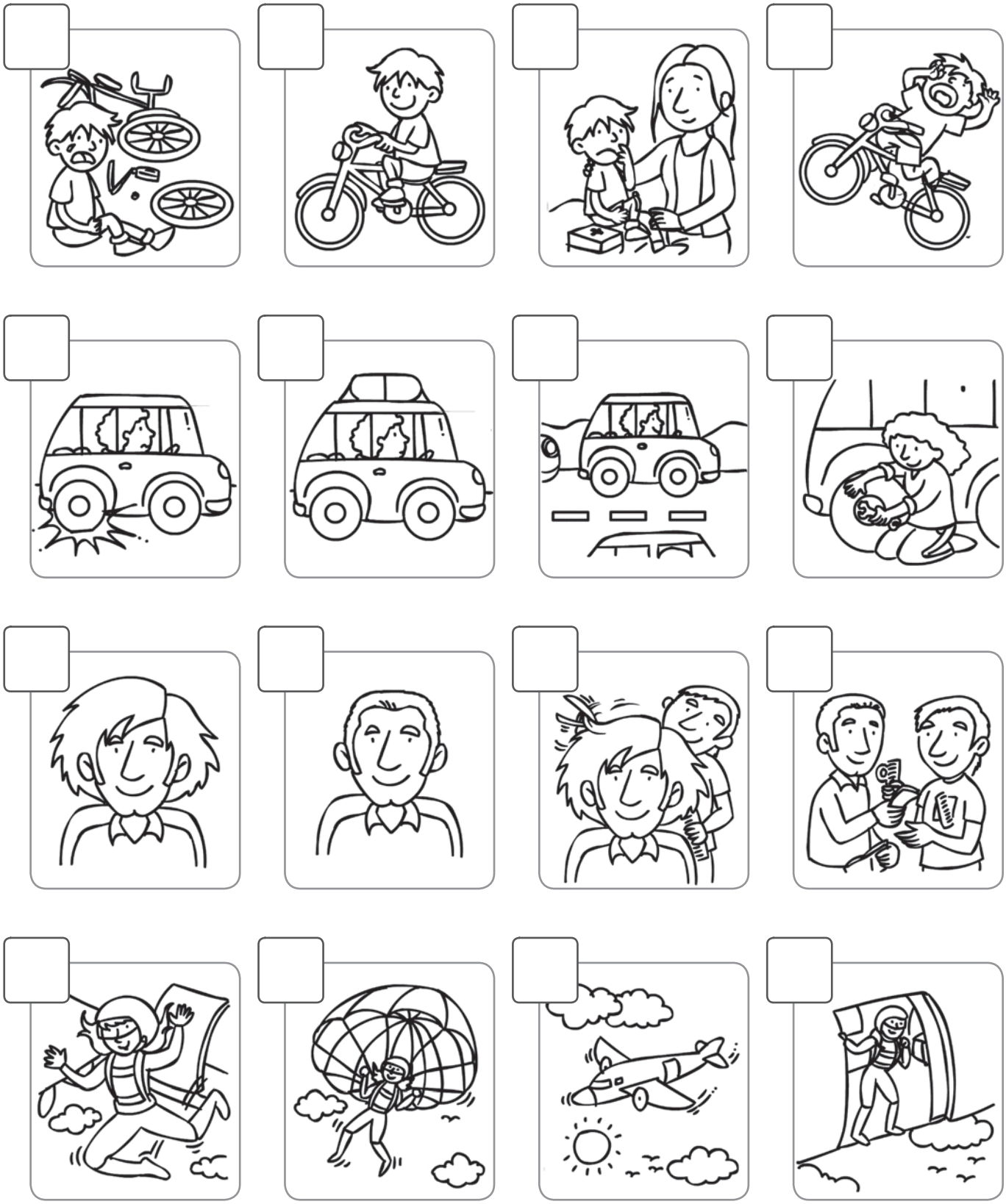

Ordena las viñetas escribiendo 1, 2, 3 y 4.

Ficha 14: Orientación temporal

Alumno: _____ **Curso:** ____ **Fecha:** _____

❶ Escribe en cada caja lo que sucede antes y después.

aplaudir
concierto

ducharse
secarse

perro
cachorro

niño
bebé

desayuno
comida

antes	después

❷ Colorea las palabras que tienen relación con el tiempo.

juguete | campanada | media hora | día

rueda | martes | metro | calendario | litro

Ficha 15: Razonamiento verbal

Alumno: _____ **Curso:** ____ **Fecha:** _____

1 Escribe un número en cada palabra según el dibujo con el que tengan relación.

1

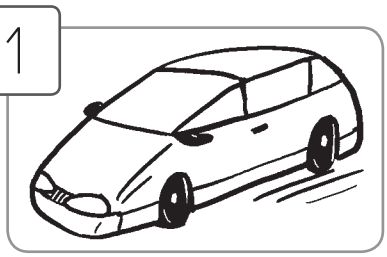

crecer	rueda	cubierto
	1	

2

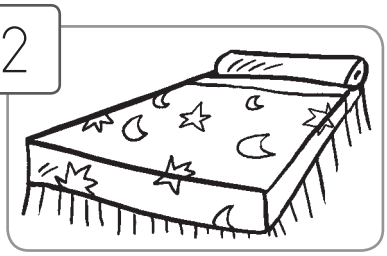

comer	hojas	fruta

3

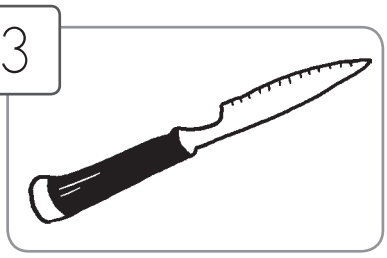

viajar	sábanas	prenda
1		

4

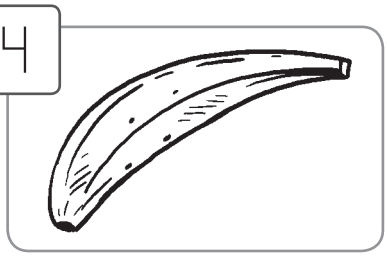

vestir	seda	vehículo
		1

5

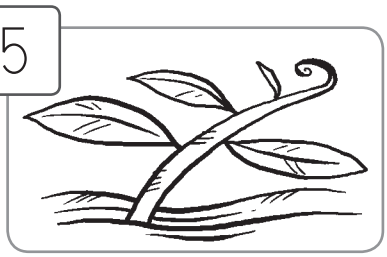

dormir	cáscara	vegetal

6

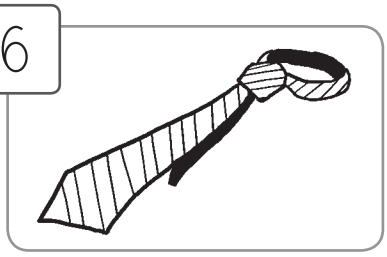

cortar	filo	mueble

Ficha 16: Razonamiento verbal

Alumno: _____ **Curso:** ____ **Fecha:** _____

❶ Rodea la palabra que mejor completa la oración.

El cuento me | mira | gusta | regala | cuentan

La sopa está | congelada | estropeada | sucia

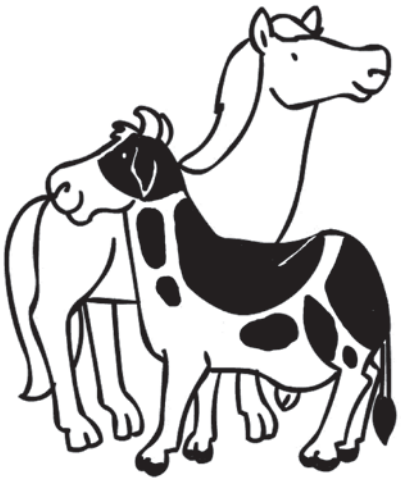

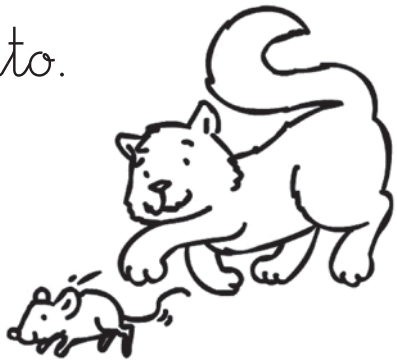

❷ Observa y subraya la oración que mejor expresa lo que sucede.

- La vaca es igual que el caballo.
- La vaca es más grande que el caballo.
- El caballo es más grande que la vaca.

- El ratón es perseguido por el gato.
- Al gato lo persigue el ratón.
- El ratón persigue al gato.

Ficha 17: Razonamiento verbal

Alumno: _____ **Curso:** ____ **Fecha:** _____

❶ Colorea el dibujo que mejor se corresponde.

La vivienda →

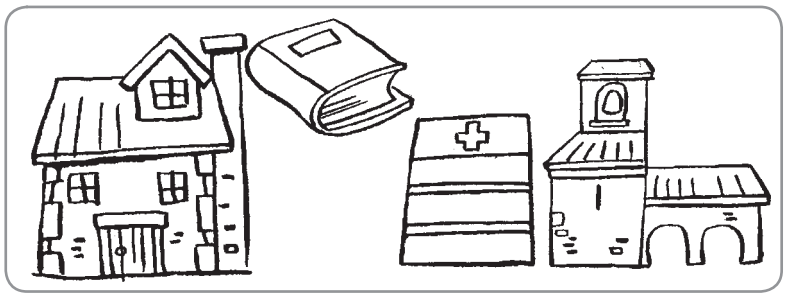

Lo que pincha →

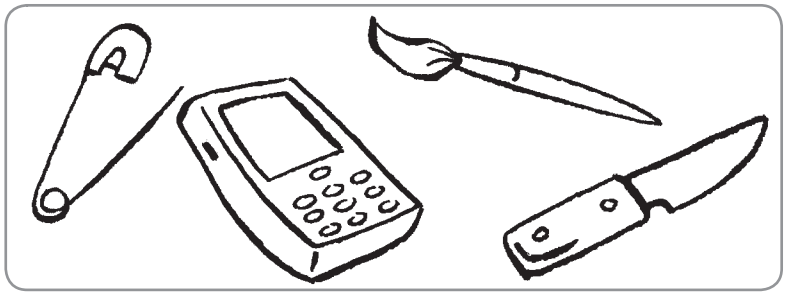

Lo más ligero →

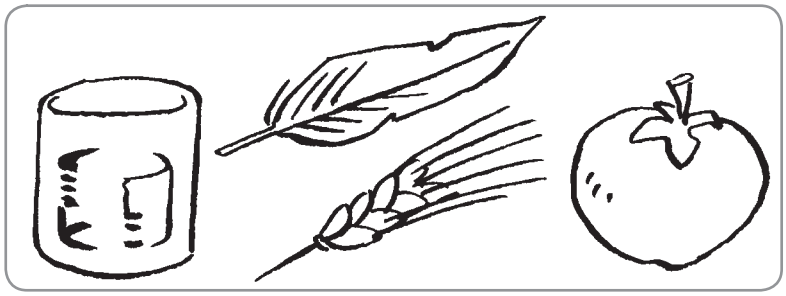

Lo que se come →

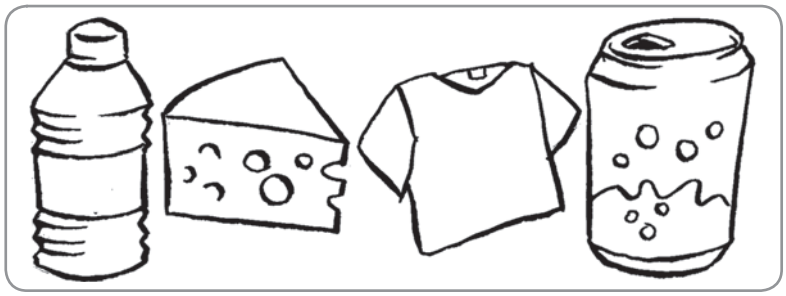

Lo que ondea →

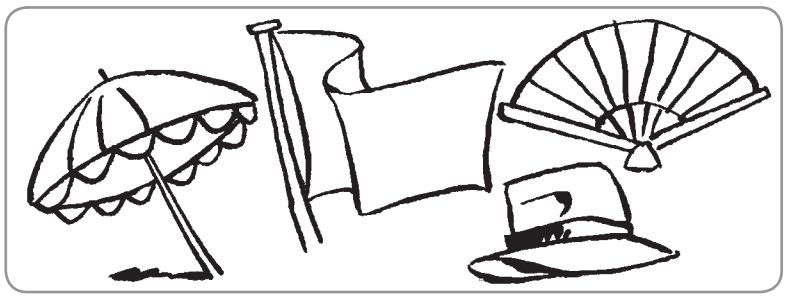

Ficha 18: Razonamiento verbal

Alumno: _____ **Curso:** ____ **Fecha:** _____

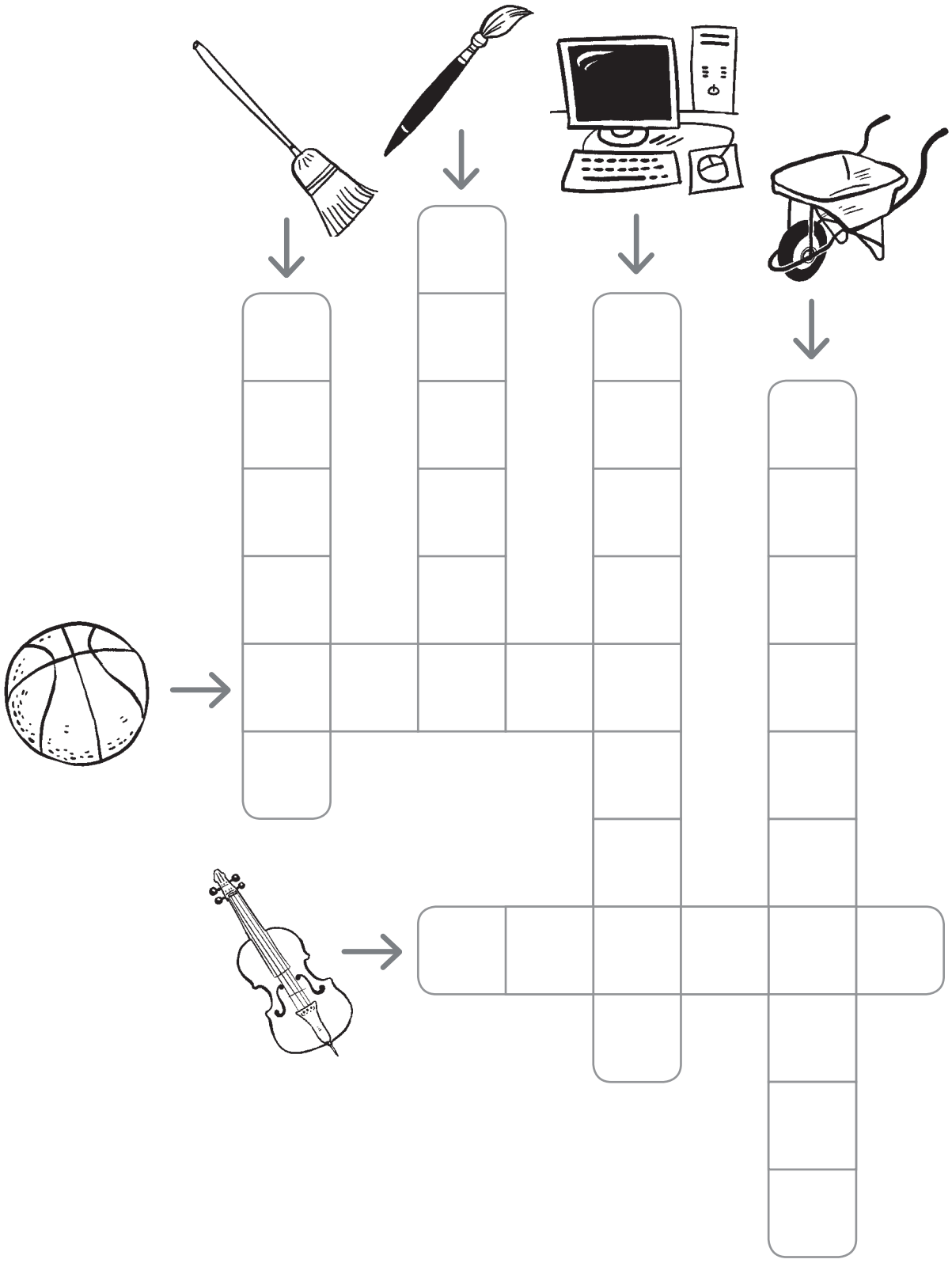

❶ Resuelve el crucigrama.

Ficha 19: Razonamiento verbal

Alumno: _____ **Curso:** ____ **Fecha:** _____

❶ Ordena las letras siguiendo el orden numérico y encontrarás un mensaje.

A 19	J 5	R 29	U 14	N 9	E 15	I 2	A 23	F 22	A 6
S 24	D 1	R 28	G 20	Ñ 11	U 7	E 17	G 26	V 18	A 30
O 12	U 4	O 27	LL 16	Q 13	B 3	I 10	Y 25	A 21	N 8

❷ Escribe el mensaje.

❸ Haz lo que pide el mensaje.

Ficha 20: Razonamiento verbal

Alumno: _____ **Curso:** ____ **Fecha:** _____

❶ Elige y rodea la palabra adecuada.

- Ojos es a mirar como oídos es a...

leer sentir tocar oler escuchar hablar

- Patas es a perro como piernas es a...

persona pato silla mesa gato delfín

- Motor es a coche como pedales es a...

patinete autobús camión árbol bicicleta

- Sol es a día como luna es a...

mediodía noche amanecer temprano tarde

❷ Dibuja los seres vivos que han aparecido en la actividad anterior.

Ficha 21: Razonamiento numérico

Alumno: _____ **Curso:** ____ **Fecha:** _____

1

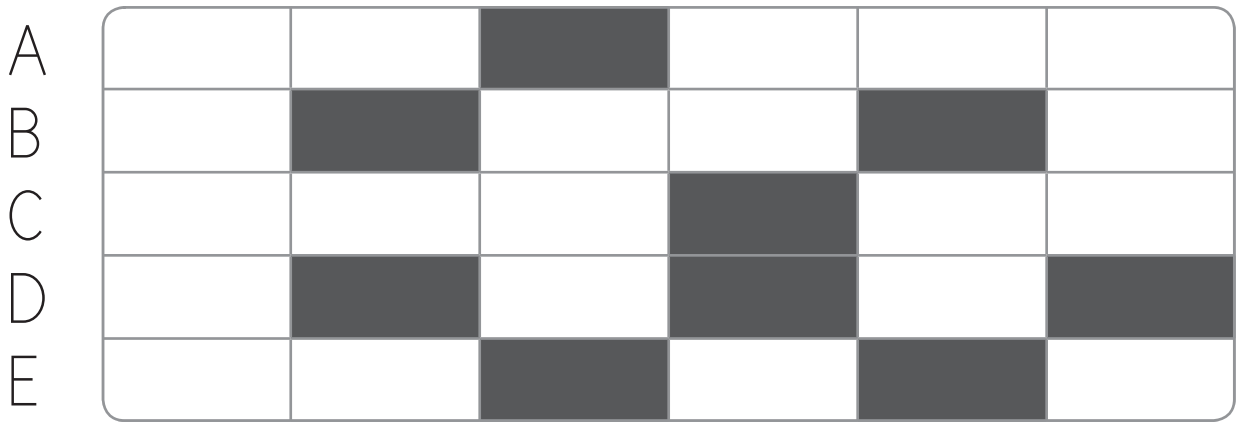

Resuelve los crucigramas escribiendo los números donde corresponda.

A: Suma del número de dedos de las manos. / Tres números iguales que, si los pones boca abajo, formarían el número 999.

B: Tres más uno. / Cuatro más ocho. / Cinco menos uno.

C: Quedar 1.º, 2.º y 3.º. / Uno menos de 50.

D: Número de tus narices. / Siete menos dos. / Número más grande menor de diez.

E: Resultado de unir 2 decenas y 4 unidades. / Número de patas que tienen tres patos. / Este número significa no tener nada.

Ficha 22: Razonamiento numérico

Alumno: _____ **Curso:** ____ **Fecha:** _____

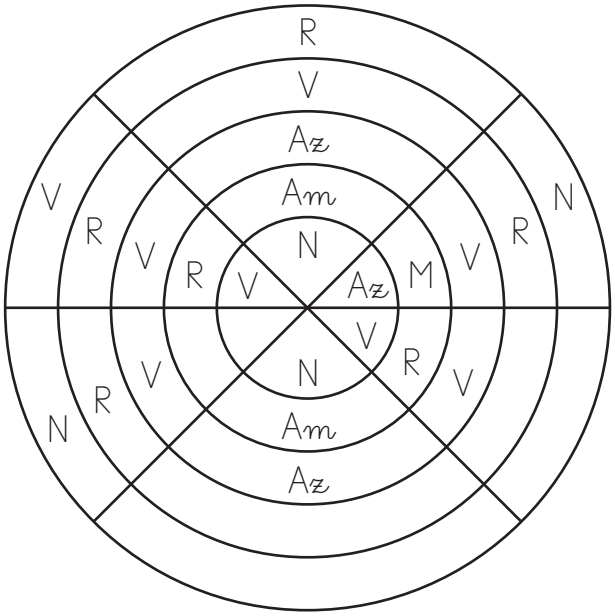

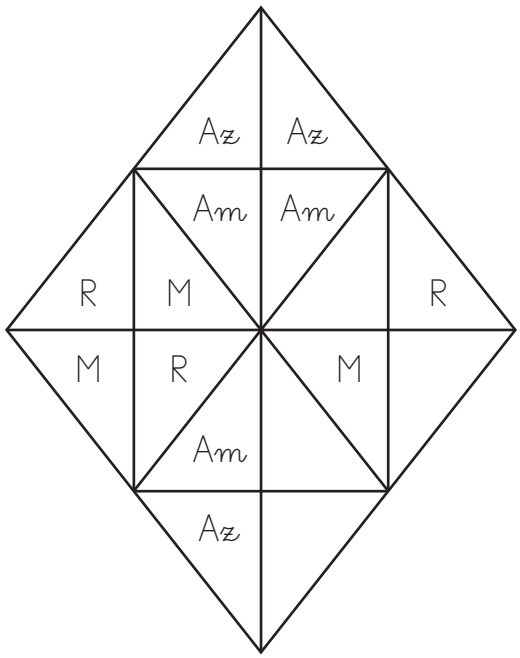

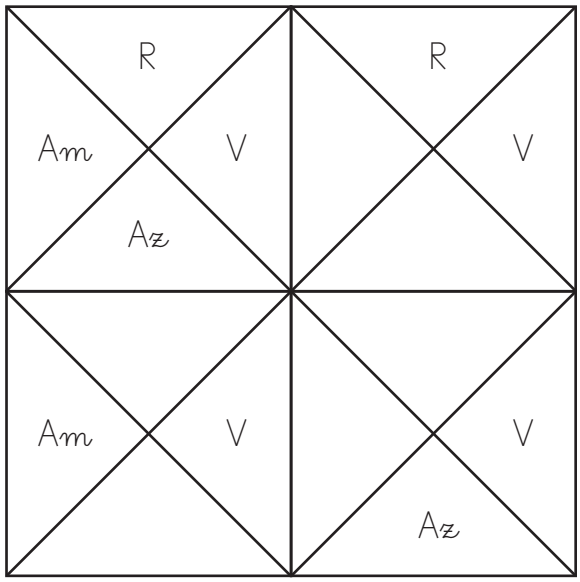

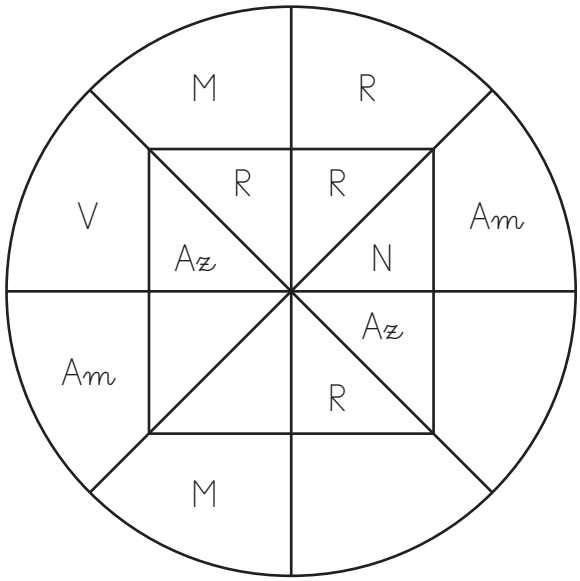

❶ Colorea según el código. Donde no se indica color, escoge el adecuado.

R → rojo V → verde Az → azul

M → marrón N → negro Am → amarillo

Ficha 23: Razonamiento numérico

Alumno: _____ **Curso:** ____ **Fecha:** _____

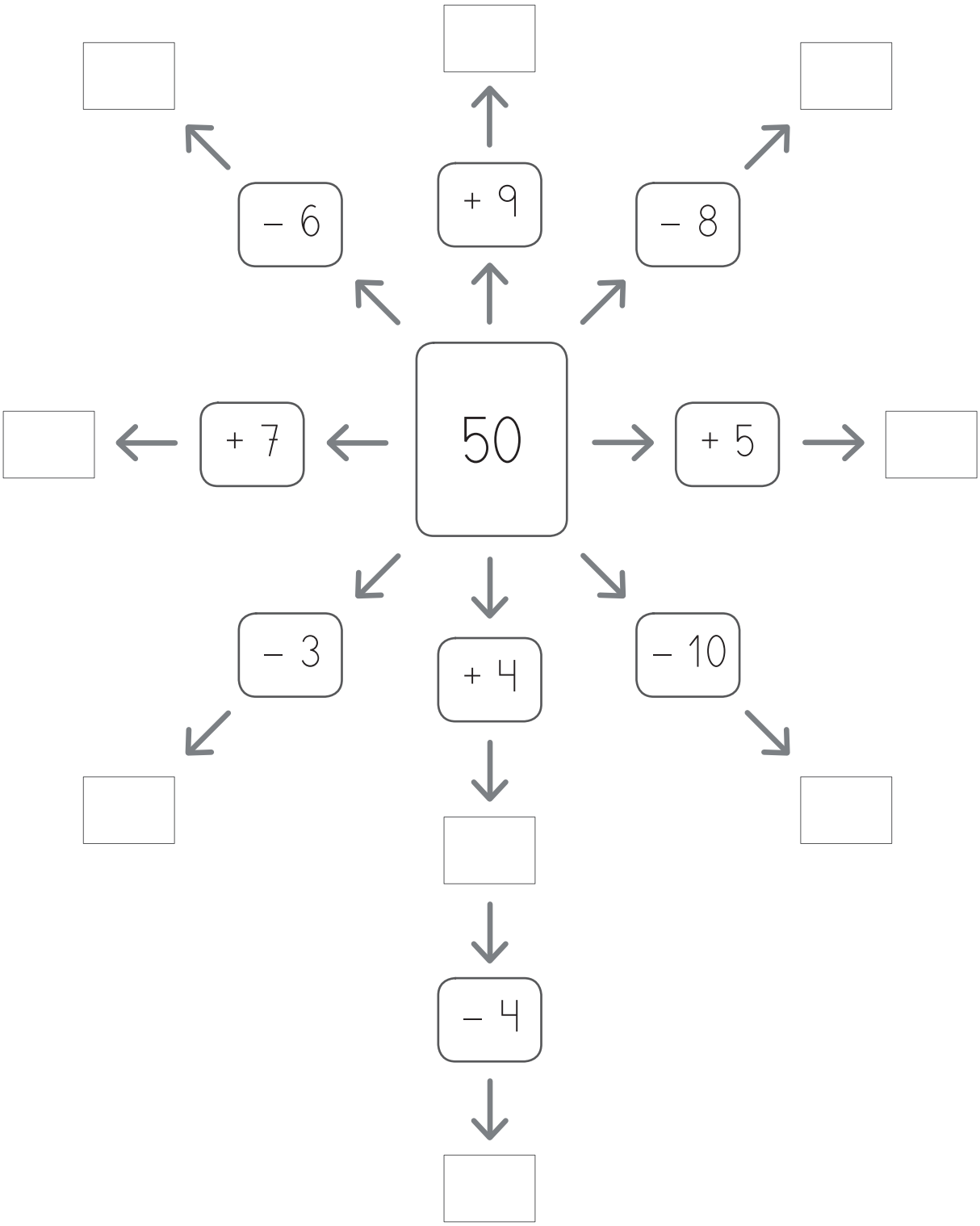

❶ Completa la tela de araña con los números que faltan.

Ficha 24: Razonamiento numérico

Alumno: _____ **Curso:** ____ **Fecha:** _____

❶ Colorea los cuatro elementos de cada fila que más relación tienen entre sí.

90 − 50 = 40	20 − 10 = 10	70 − 20 = 50	9 − 3 = 6	60 − 30 = 30

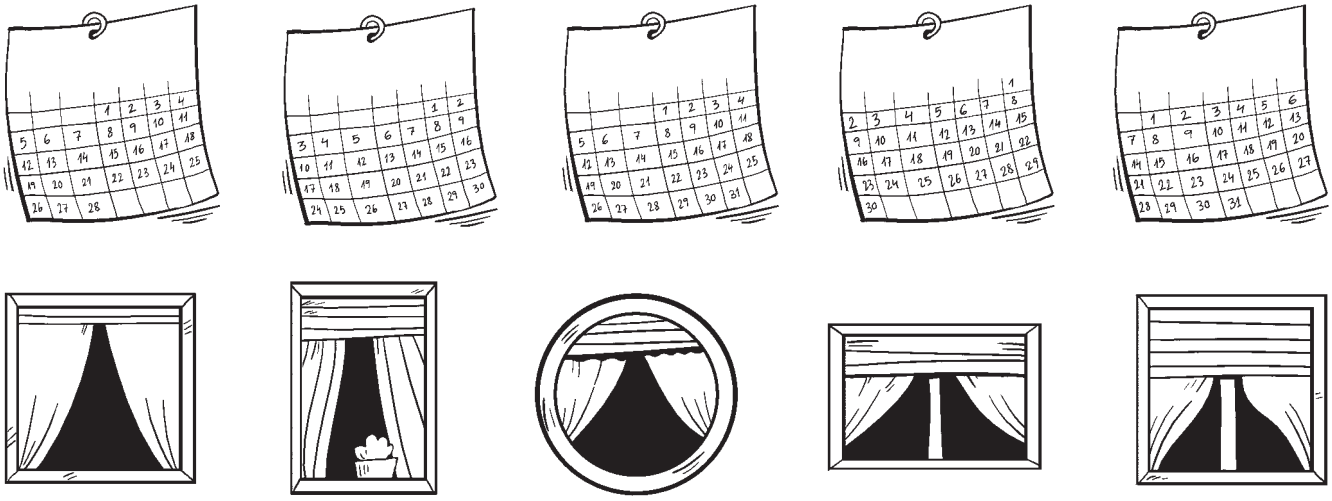

❷ Ahora, rodea el que menos tiene que ver con los otros cuatro.

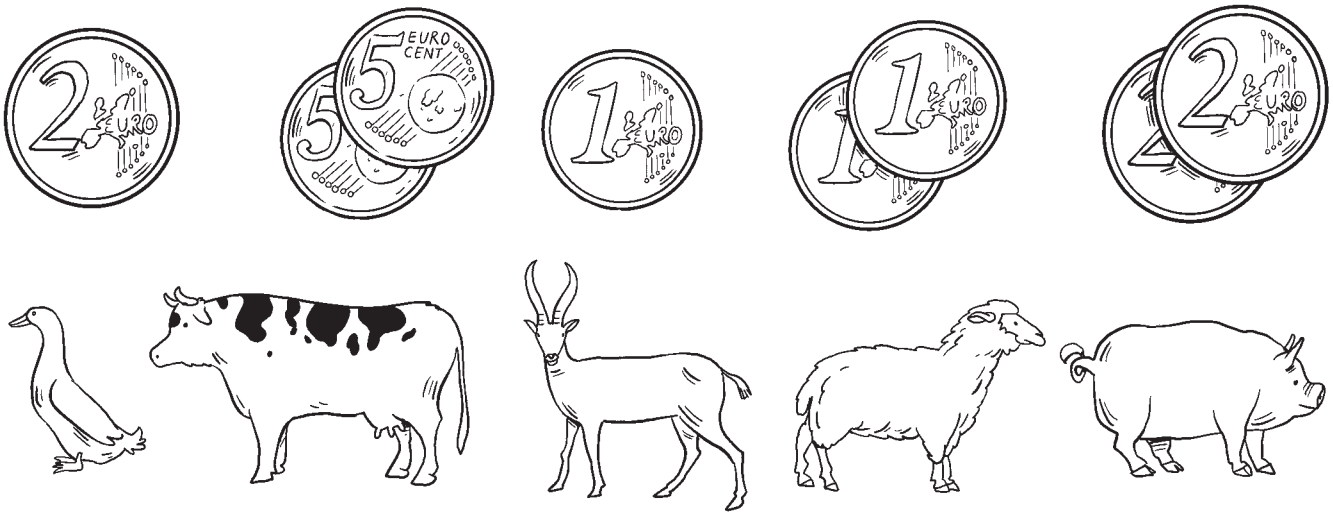

Ficha 25: Razonamiento numérico

Alumno: _____ **Curso:** ____ **Fecha:** _____

❶ ¿Qué cuatro números faltan en esta caja si cuentas de dos en dos de 0 a 50?

36 0 22 16 42 4 32 46
14 34 40 24 12 44
2 48 30 6 8 18 20 28

Faltan los números ☐, ☐, ☐ y ☐.

❷ Rodea los números que están repetidos.

13 1 34 3 56
42 16 13
26 82 48 26
81 71 68 27

6 57 34 41
9 60 53 5 76
76 84 85 38
12 29 36 41

❸ Colorea el número que no se repite.

41 58 92 3 83
98 75 72
64
75 64 83 98
41
3 58 72 41

90 89 18 49
25 6 25 6
22
18 49 30
89
30 4 90 22

Ficha 26: Razonamiento numérico

Alumno: _____ **Curso:** ____ **Fecha:** _____

1

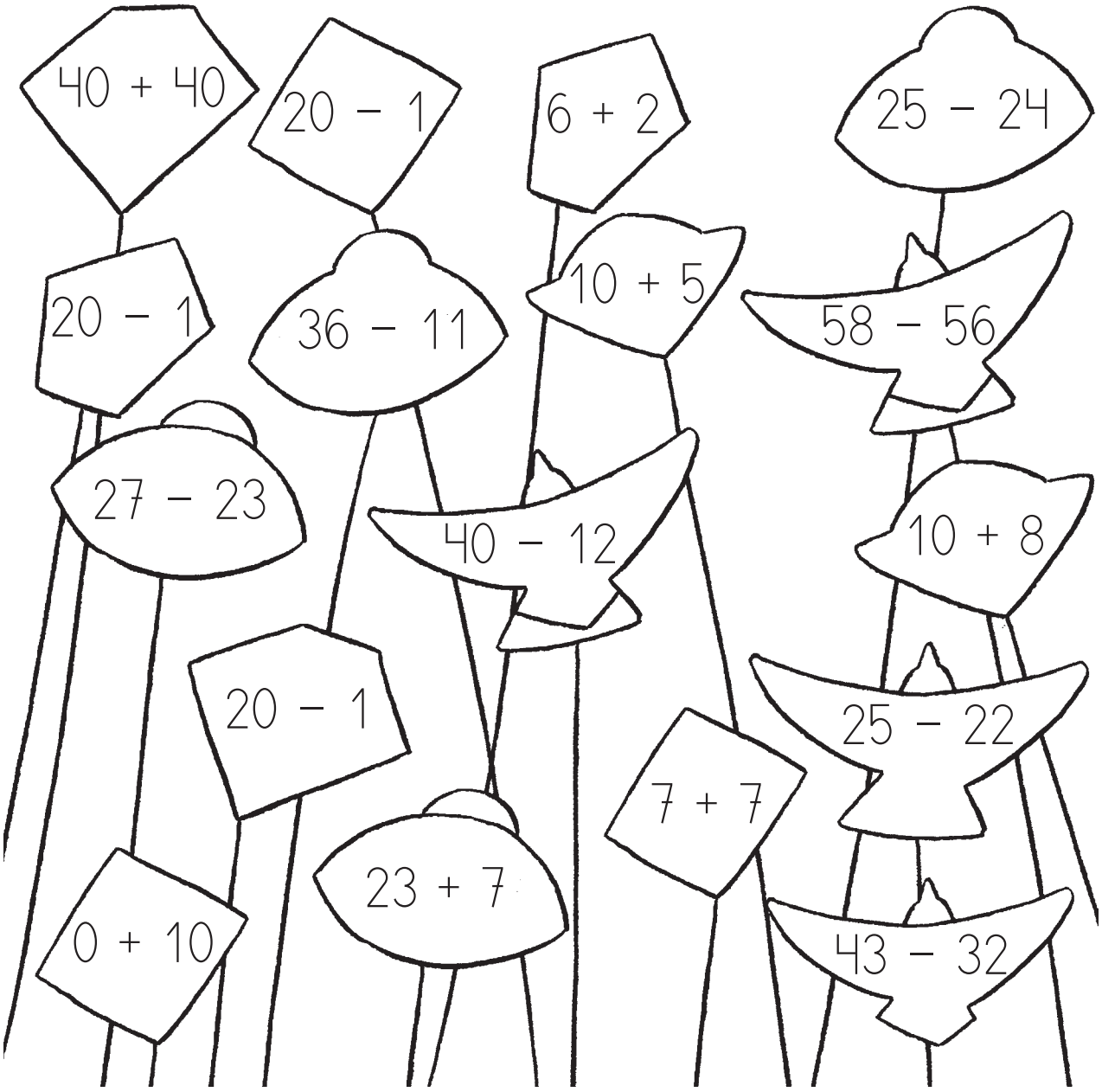

Resuelve y colorea las cometas según el código.

De rojo, si el resultado es mayor que 20.

De azul, si es mayor que 13 y menor que 20.

De amarillo, si es menor que 5.

De verde, si es menor que 12 y mayor que 6.

Ficha 27: Pensamiento creativo

Alumno: _____ **Curso:** ____ **Fecha:** _____

❶ Inventa un nombre para cada cuadro.

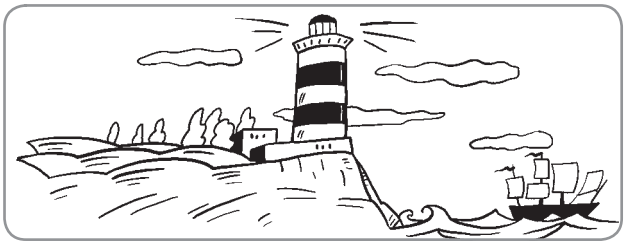

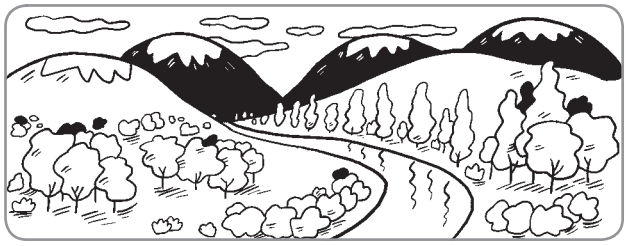

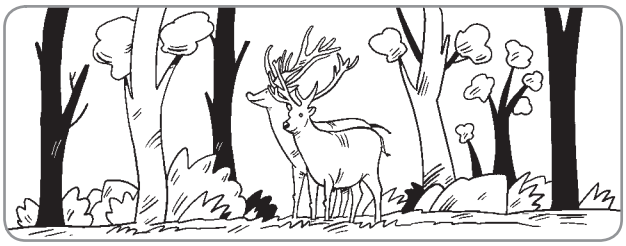

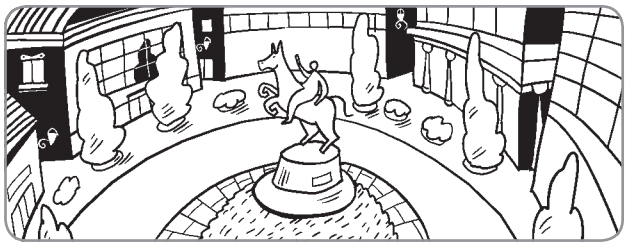

❷ Imagina y dibuja lo que corresponda.

Juego con mis amigos.

Paseo con mi familia.

Ficha 28: Pensamiento creativo

Alumno: _____ **Curso:** ____ **Fecha:** _____

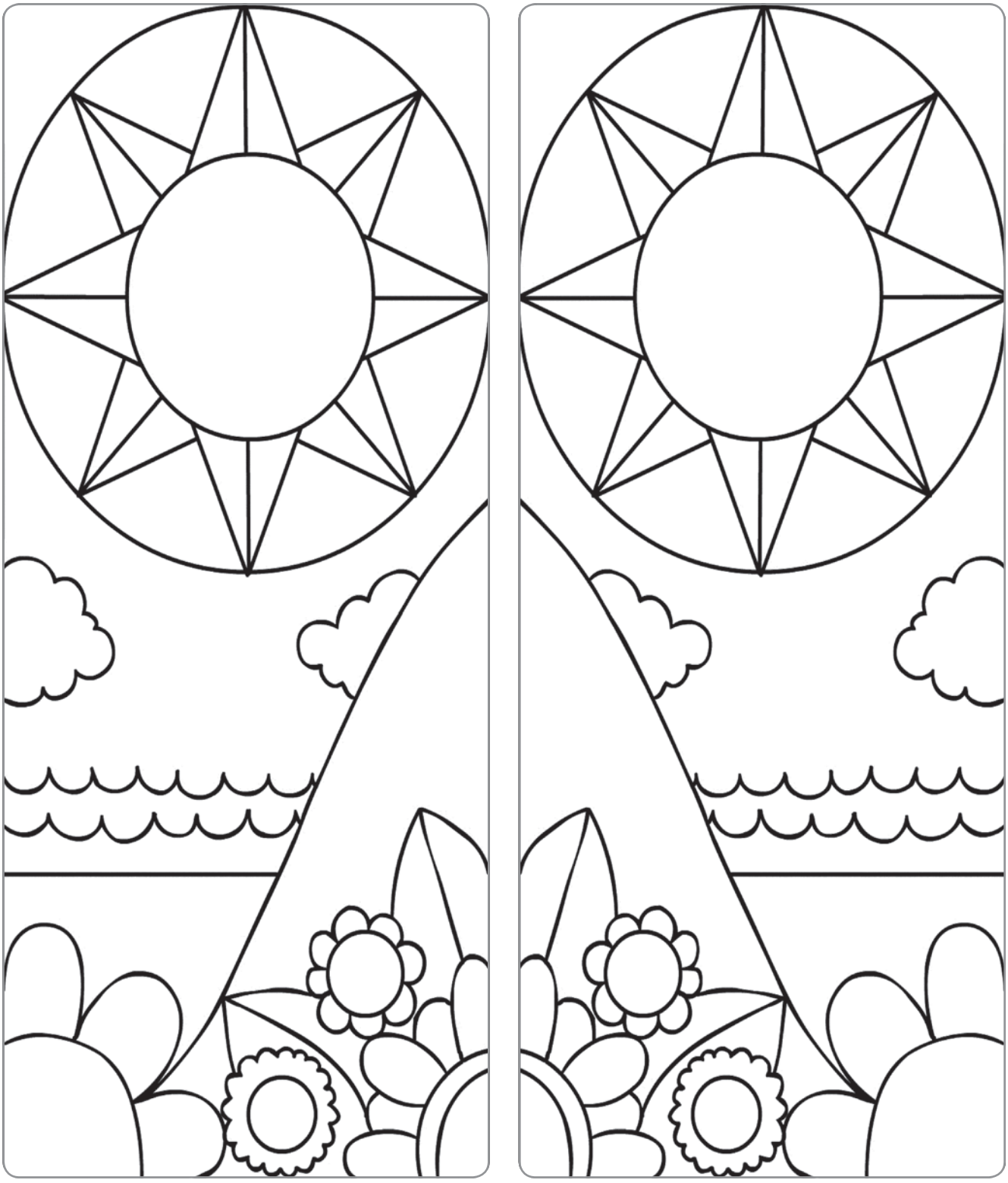

❶ Colorea las vidrieras de la catedral de forma que queden diferentes.

Ficha 29: Pensamiento creativo

Alumno: _____ **Curso:** ____ **Fecha:** _____

❶ Escribe el nombre de cosas que cumplan estas condiciones.

Son de color verde.

Son redondas.

Son frías.

Se ven de noche.

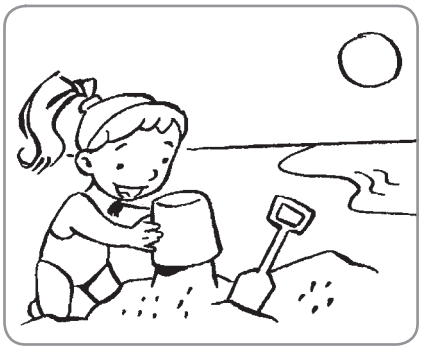

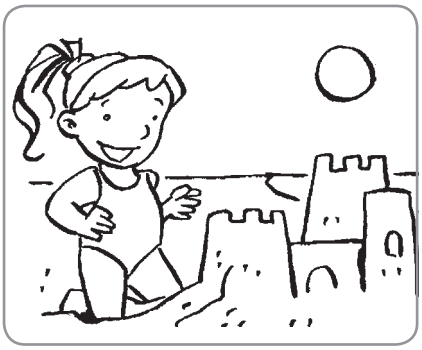

❷ Dibuja un final para esta historia.

Ficha 30: Pensamiento creativo

Alumno: _____ **Curso:** ____ **Fecha:** _____

❶ Dibuja lo que falta en cada imagen.

El tronco del árbol.

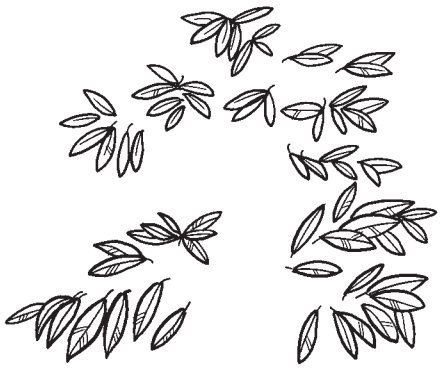

La cara de la persona.

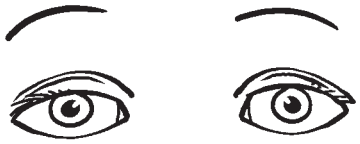

La ropa del armario.

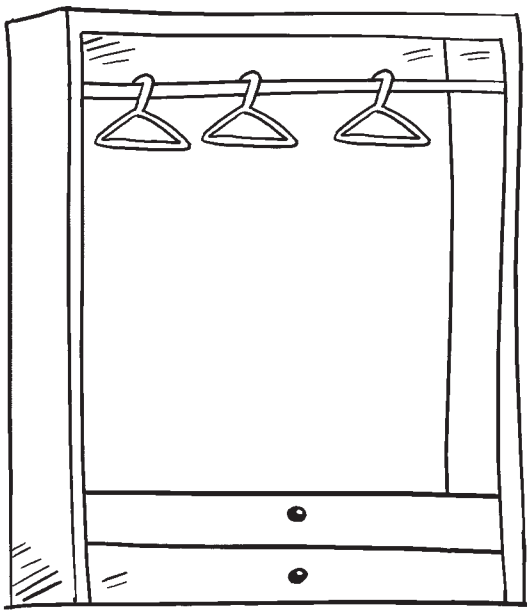

Los platos para comer.

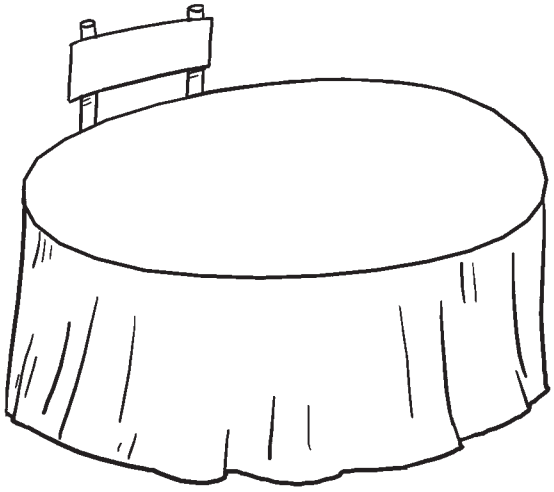

Ficha 31: Pensamiento creativo

Alumno: _____ **Curso:** ____ **Fecha:** _____

❶ Combina las letras y escribe tres palabras distintas.

i a v a b r a ll s m e p ñ f c rr t o l o

t a q r a o d s m e b v ch c y r n u i

i o e c t o n r a g b h m ch y p u j s

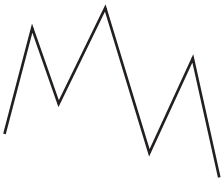

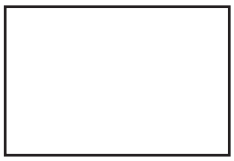

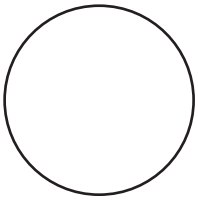

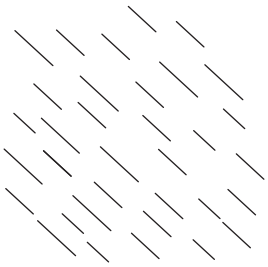

❷ ¿A qué te recuerdan estas líneas? Escribe.

Ficha 32: Pensamiento creativo

Alumno: _____ **Curso:** ____ **Fecha:** _____

❶ Inventa y dibuja nuevos animales mezclando las características de los que aparecen.

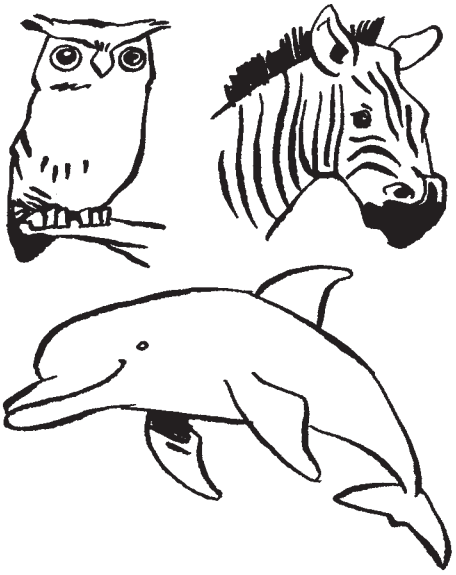

Se llama _____.

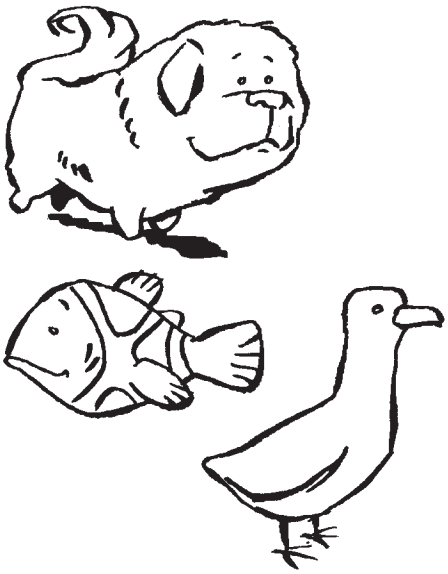

Se llama _____.