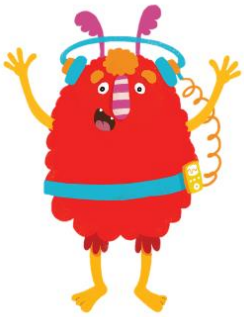
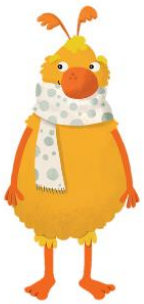
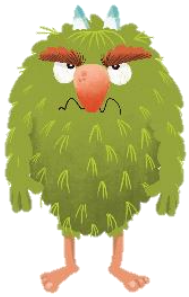
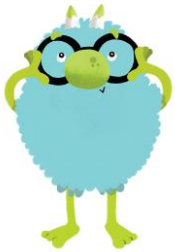

LOS LUMBAS

Marina Fernández Delgado y Pablo Lorenzo Fernández

Cuaderno de actividades

3-4 años

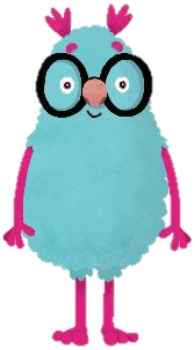
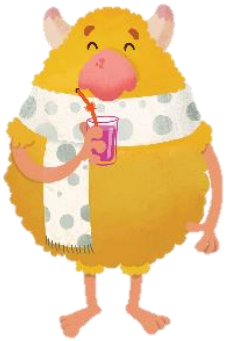

Marina Fernández Delgado y Pablo Lorenzo Fernández. Ilustraciones de Pilar Iglesias.

© Los lumbas

CONTAMOS LUMBAS

¿Cuántos lumbas hay de cada? Observa, cuenta y marca el número que corresponde.

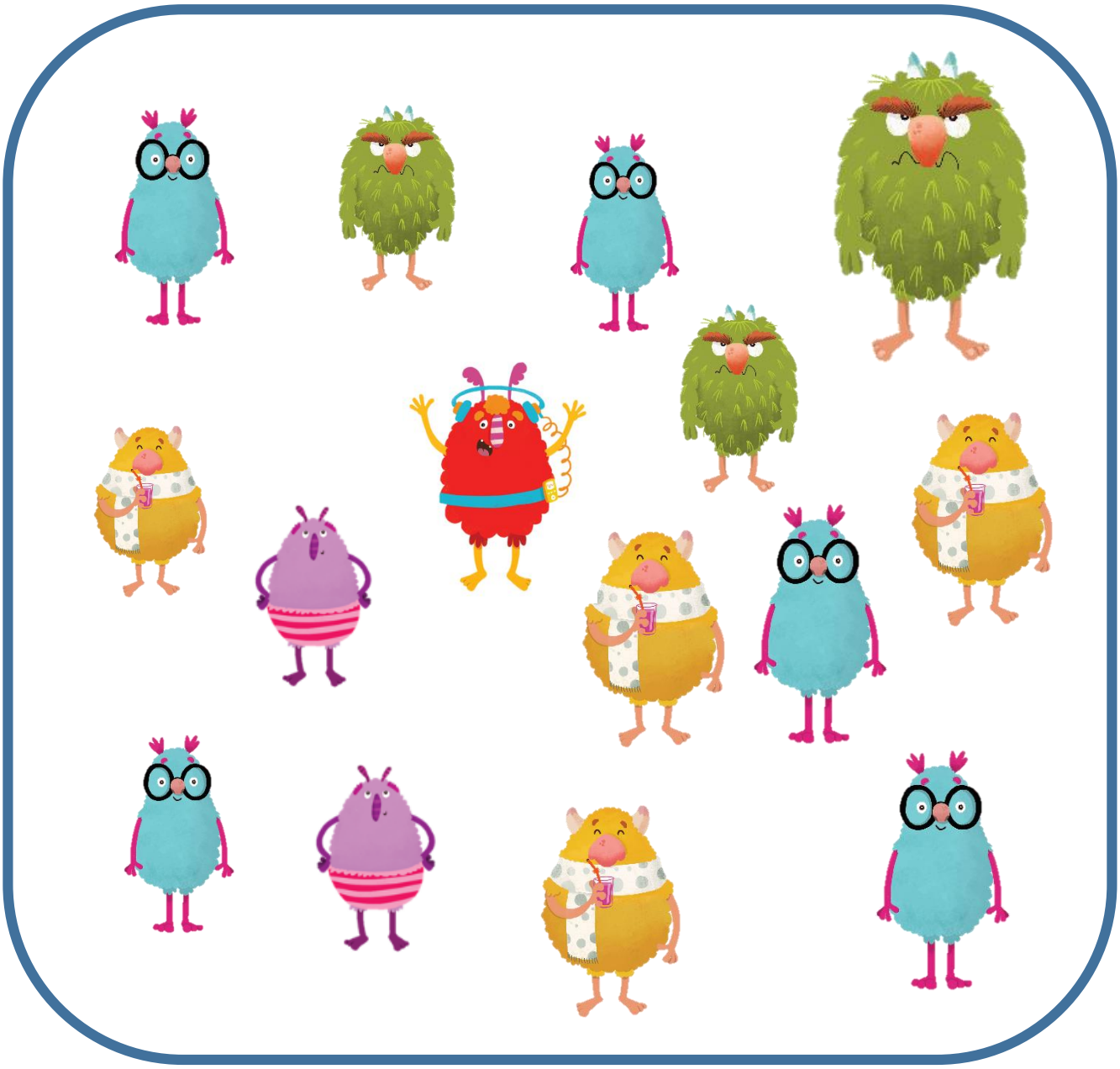

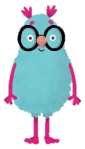

1 2 3 4 5

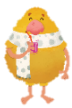

1 2 3 4 5

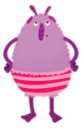

1 2 3 4 5

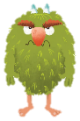

1 2 3 4 5

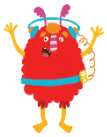

1 2 3 4 5

Marina Fernández Delgado y Pablo Lorenzo Fernández. Ilustraciones de Pilar Iglesias.

© Los lumbas

CONTINÚA LA SERIE DE LUMBAS

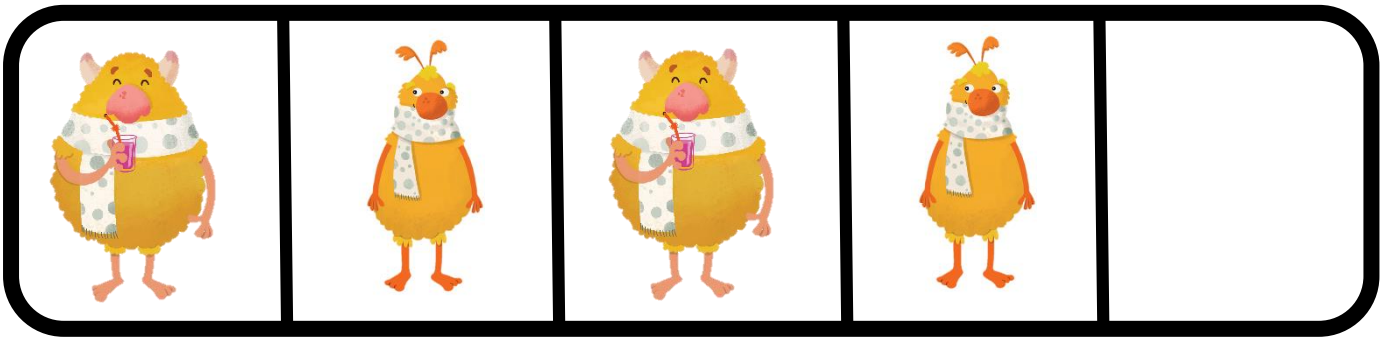

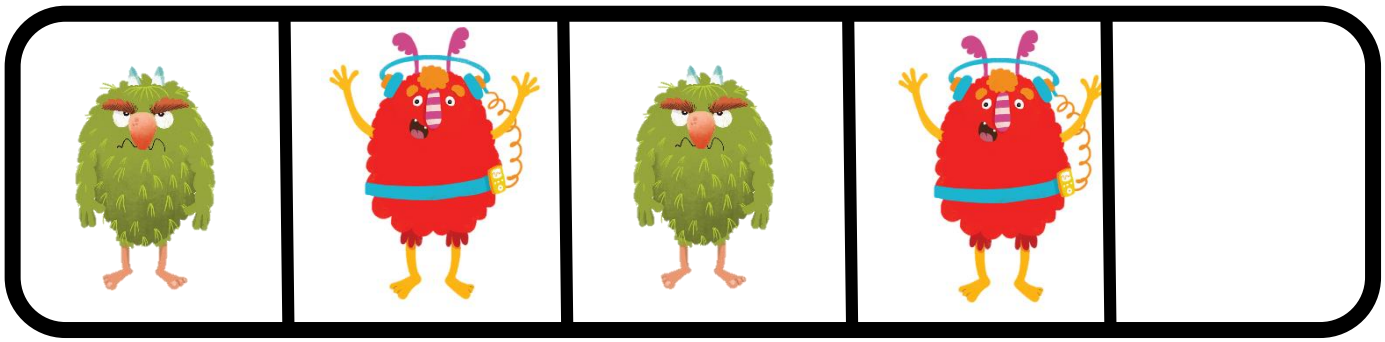

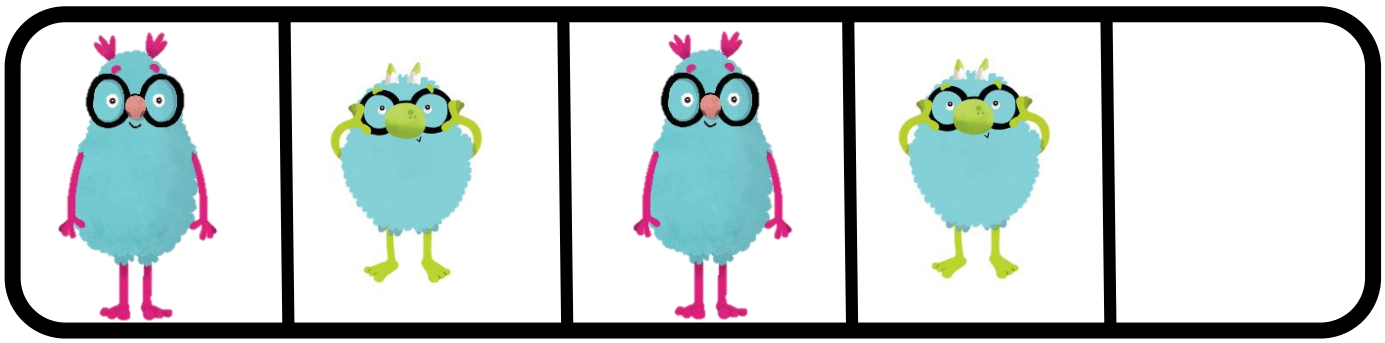

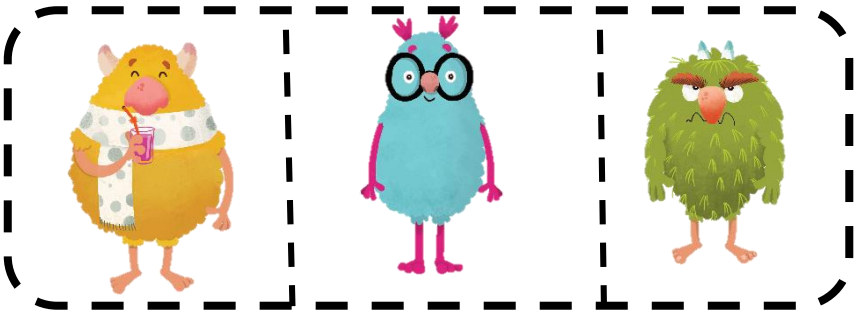

Recorta y pega el personaje que continúa la serie.

Marina Fernández Delgado y Pablo Lorenzo Fernández. Ilustraciones de Pilar Iglesias.

© Los lumbas

LUMBAS DIVIDIDOS

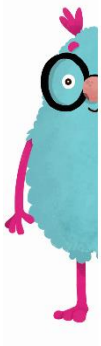

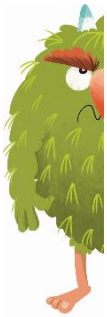

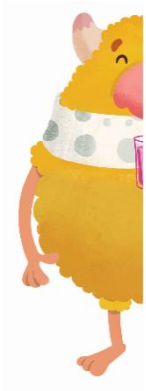

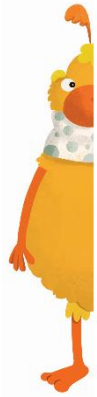

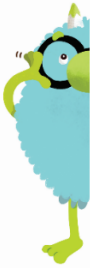

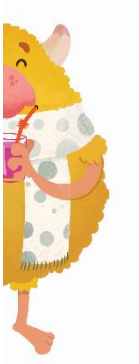

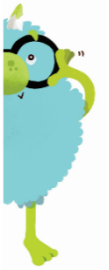

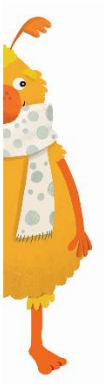

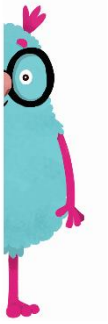

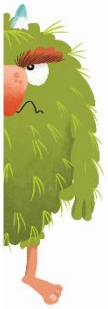

Busca y une la mitad que corresponde

Marina Fernández Delgado y Pablo Lorenzo Fernández. Ilustraciones de Pilar Iglesias.

© Los lumbas

DE MENOR A MAYOR

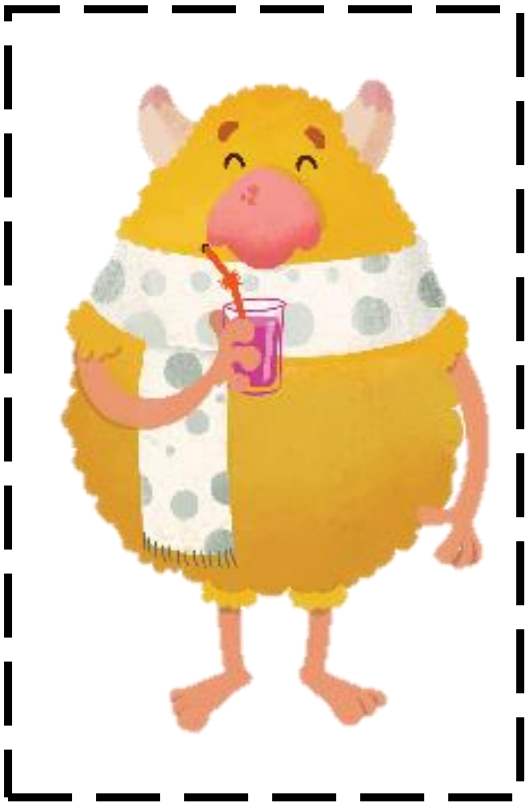

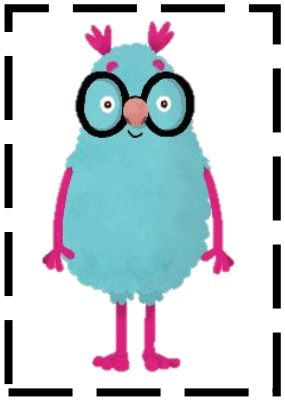

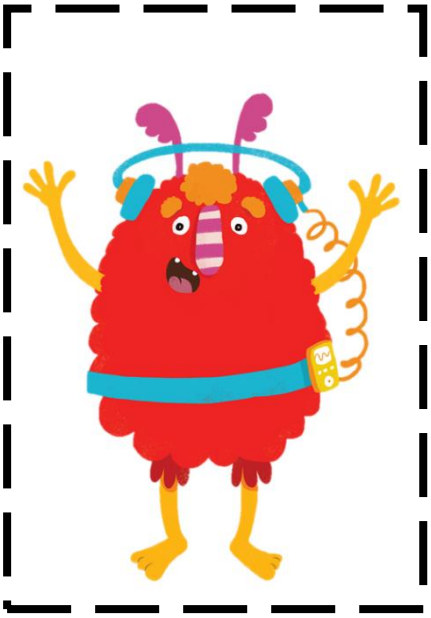

Recorta por las líneas y luego ordena a los lumbas de más pequeño a más grande pegándolos en la siguiente página..

Marina Fernández Delgado y Pablo Lorenzo Fernández. Ilustraciones de Pilar Iglesias.

© Los lumbas

DE MENOR A MAYOR

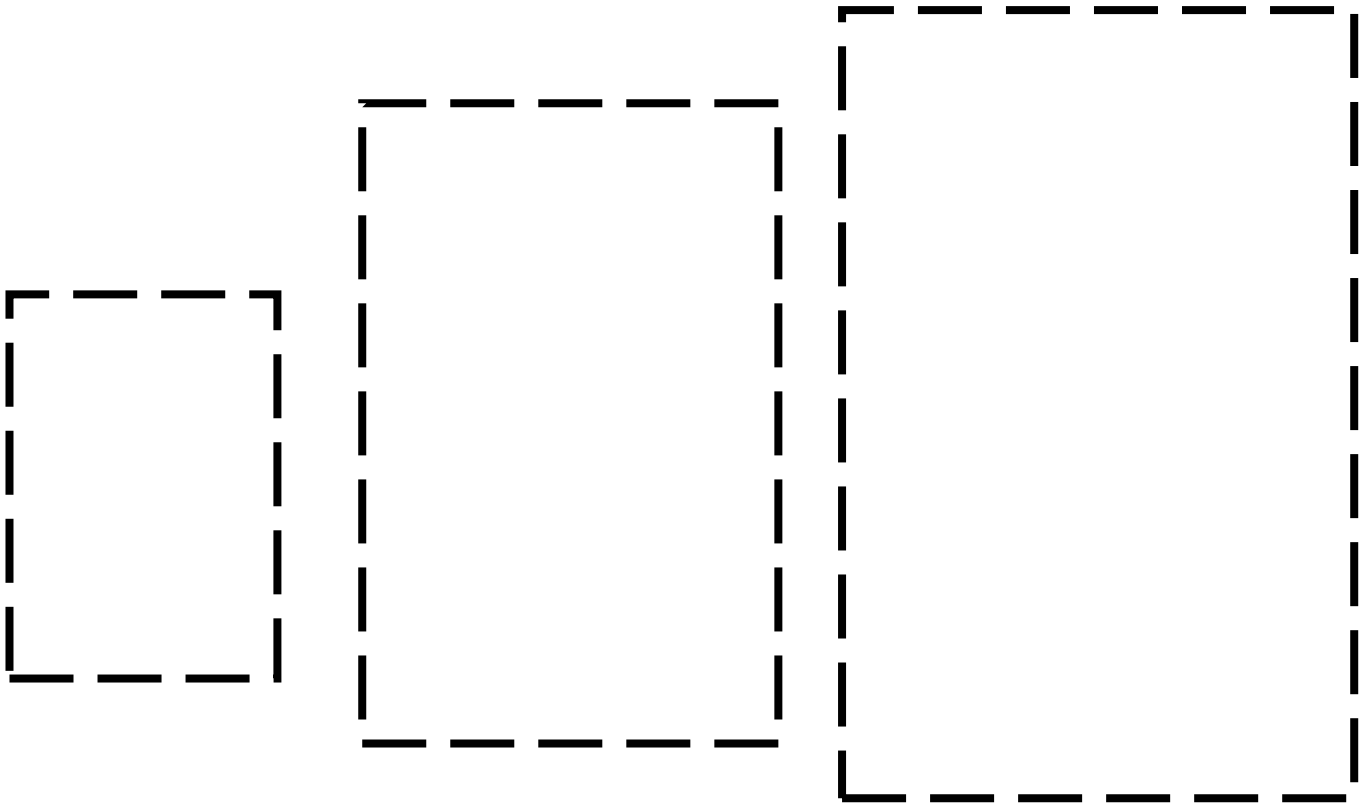

Pega a los lumbas ordenándolos de más pequeño a más grande.
Luego, di en alto cuál es el pequeño, el mediano y el grande.

Marina Fernández Delgado y Pablo Lorenzo Fernández. Ilustraciones de Pilar Iglesias.

© Los lumbas

SOMBRAS

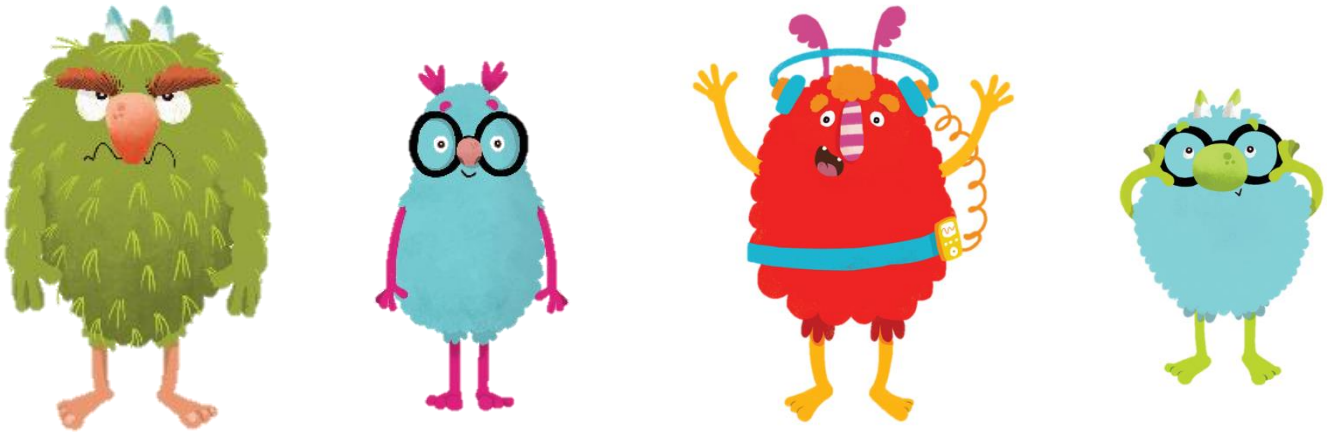

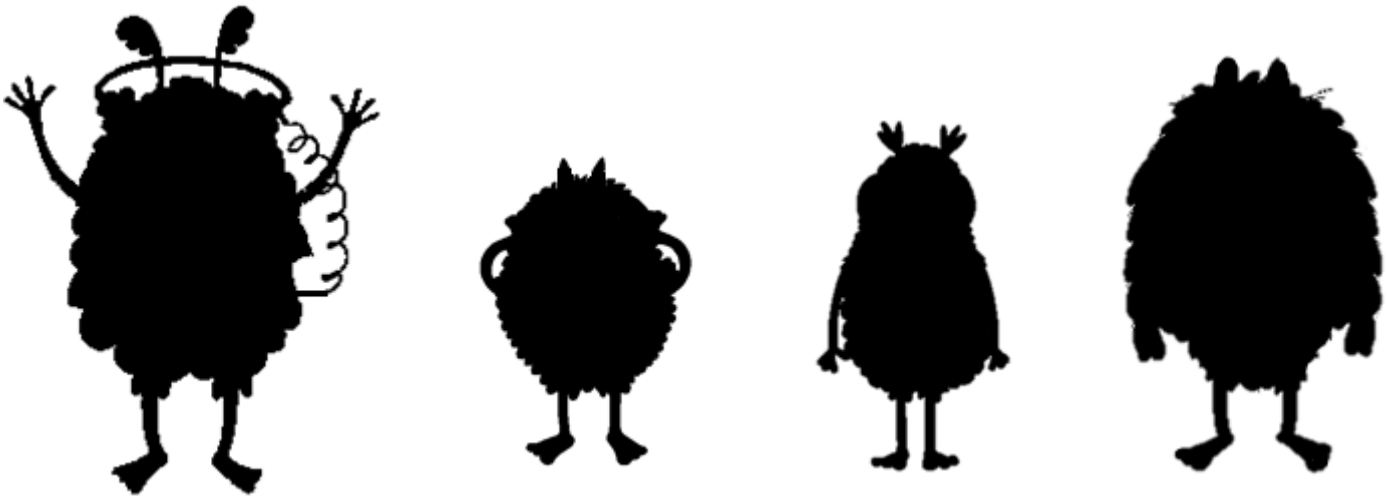

Une a cada personaje con su sombra.

Marina Fernández Delgado y Pablo Lorenzo Fernández. Ilustraciones de Pilar Iglesias.

© Los lumbas