mundo primaria

CUADERNO DE VACACIONES

para Educación primaria

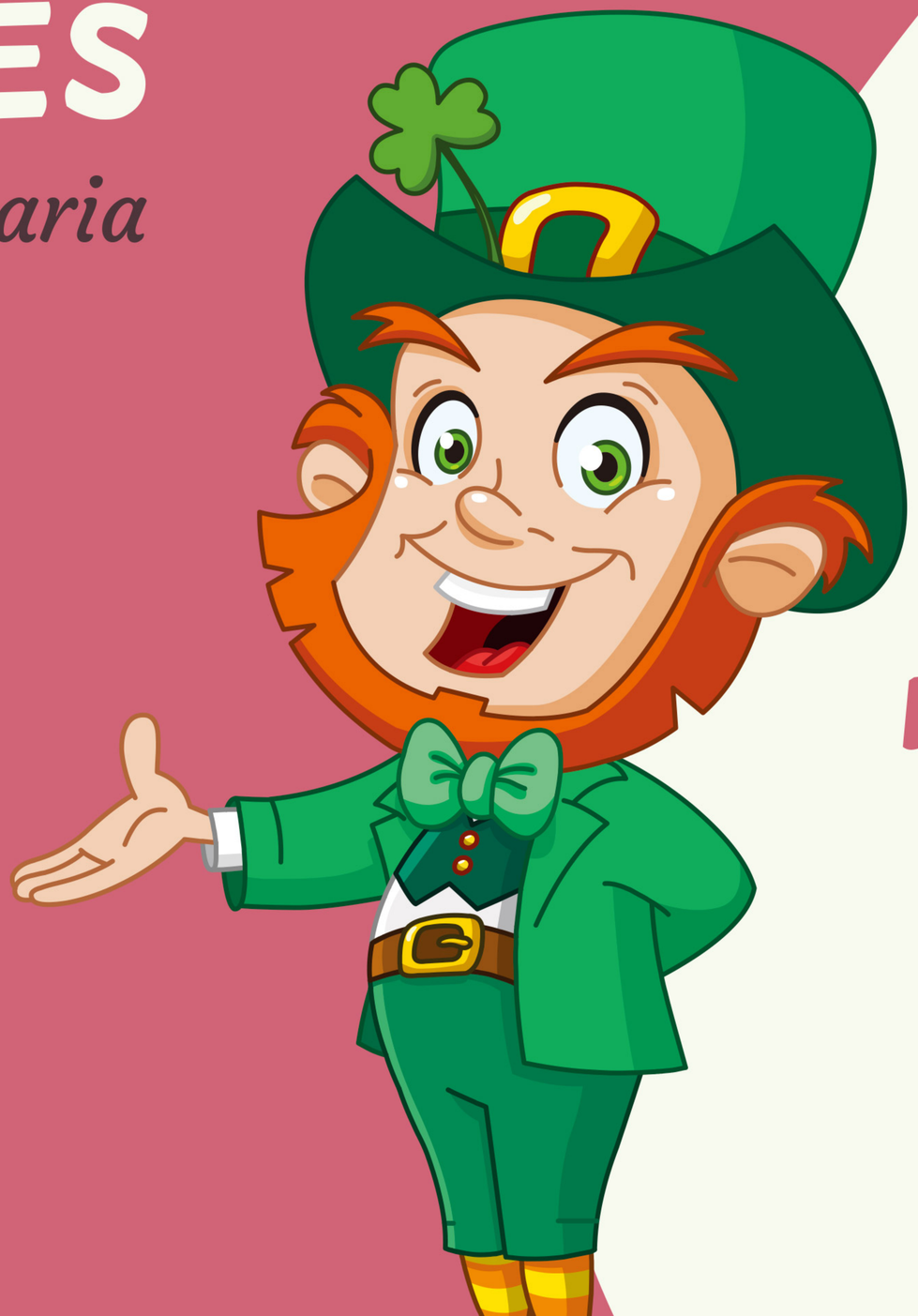

2º DE PRIMARIA

50 FICHAS

PARA TRABAJAR

MATEMÁTICAS
LENGUAJE
INGLÉS
CIENCIAS

www.mundoprimaria.com

FICHAS DE

MATEMÁTICAS

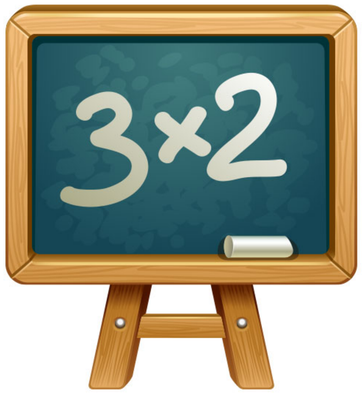

Marca con una cruz el número que te preguntamos

¿Qué número es el quinientos treinta y siete?

573 357 753 537

¿Qué número es el cuatrocientos doce?

214 124 421 412

¿Qué número es el setecientos cuarenta y siete?

477 744 774 747

¿Qué número es el seiscientos cincuenta y cuatro?

645 564 654 465

¿Qué número es el novecientos tres?

309 930 903 390

¿Qué número es el ciento noventa y cinco?

159 195 591 915

Escribe los números en las casillas vacías ordenándolos según se te pide

Coloca los números pares a la izquierda y los impares a la derecha.
Ordenándolos de mayor a menor.

91 58 16 25 32 84

Coloca los números imparesa la izquierda y los paresa la derecha.
Ordenándolos de menor a mayor.

13 38 92 85 60 77

Escribe en las casillas vacías los números que cumplen los requisitos que se piden

Coloca los 4 números mayores que 157 y menores que 398

128 267 183 305 400 399 358

Coloca los 4 números mayores que 256 y menores que 405

302 835 287 364 407 250 394

Marca con una cruz la casilla donde está la respuesta correcta

¿Qué número está más cerca de 400 que de 300?

- 391
- 332
- 365
- 364

¿Qué número está más cerca de 200 que de 300?

- 203
- 295
- 280
- 264

¿Qué número está más cerca de 500 que de 600?

- 547
- 559
- 516
- 580

¿Qué número está más cerca de 600 que de 700?

- 529
- 670
- 621
- 708

Marca con una cruz la casilla donde está la respuesta correcta

¿Qué número va después del octavo?

- ◯ Noveno
- ◯ Sexto
- ◯ Décimo
- ◯ Cuarto

¿Qué número va antes del quinto?

- ◯ Séptimo
- ◯ Octavo
- ◯ Tercero
- ◯ Cuarto

¿Qué número va después del quinto?

- ◯ Séptimo
- ◯ Sexto
- ◯ Décimo
- ◯ Cuarto

¿Qué número va después del noveno?

- ◯ Octavo
- ◯ Quinto
- ◯ Décimo
- ◯ Cuarto

¿Qué número va antes del octavo?

- ◯ Noveno
- ◯ Sexto
- ◯ Séptimo
- ◯ Cuarto

¿Qué número va después del cuarto?

- ◯ Quinto
- ◯ Segundo
- ◯ Tercero
- ◯ Octavo

Realiza las siguientes operaciones

$$\begin{array}{r} 357 \\ +\ 241 \\ \hline \end{array}$$

$$\begin{array}{r} 412 \\ +\ 212 \\ \hline \end{array}$$

$$\begin{array}{r} 402 \\ +\ 245 \\ \hline \end{array}$$

$$\begin{array}{r} 307 \\ +\ 528 \\ \hline \end{array}$$

$$\begin{array}{r} 537 \\ +\ 482 \\ \hline \end{array}$$

$$\begin{array}{r} 763 \\ +\ 248 \\ \hline \end{array}$$

Realiza las siguientes operaciones

$$\begin{array}{r} 427 \\ -\ 249 \\ \hline \end{array}$$

$$\begin{array}{r} 999 \\ -\ 802 \\ \hline \end{array}$$

$$\begin{array}{r} 745 \\ -\ 304 \\ \hline \end{array}$$

$$\begin{array}{r} 824 \\ -\ 573 \\ \hline \end{array}$$

$$\begin{array}{r} 239 \\ -\ 82 \\ \hline \end{array}$$

$$\begin{array}{r} 763 \\ -\ 578 \\ \hline \end{array}$$

Marca con una cruz la casilla donde está la respuesta correcta

67 + 13

78 80 77 79

45 - 11

54 56 58 55

35 + 16

52 53 51 54

75 - 34

42 41 45 51

26 + 44

60 65 70 69

87 - 53

36 34 33 35

51 + 31

80 83 82 81

45 - 14

29 31 30 32

61 + 11

70 72 73 71

Marca con una cruz la casilla donde está la respuesta correcta

5 x 9

35 45 50 40

1 x 2

0 2 1 4

7 x 3

20 21 24 18

8 x 2

18 16 10 14

6 x 6

32 36 42 30

9 x 7

70 56 60 63

3 x 9

23 30 27 21

5 x 3

20 15 10 18

7 x 2

16 21 14 18

Realiza las siguientes operaciones

$$\begin{array}{r} 73 \\ \times \quad 4 \\ \hline \end{array}$$

$$\begin{array}{r} 56 \\ \times \quad 2 \\ \hline \end{array}$$

$$\begin{array}{r} 45 \\ \times \quad 9 \\ \hline \end{array}$$

$$\begin{array}{r} 50 \\ \times \quad 8 \\ \hline \end{array}$$

$$\begin{array}{r} 47 \\ \times \quad 3 \\ \hline \end{array}$$

$$\begin{array}{r} 63 \\ \times \quad 4 \\ \hline \end{array}$$

Ordena los siguientes objetos según se te indica

Ordena estos objetos de mayor a menor tamaño

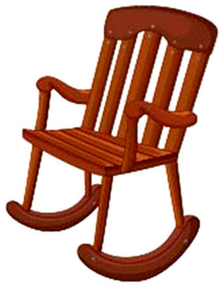
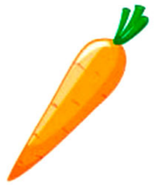
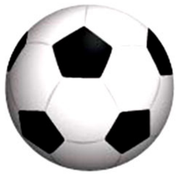
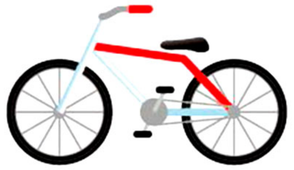
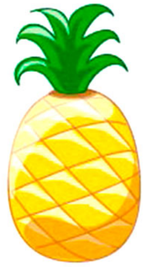
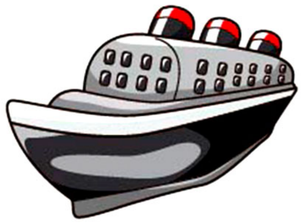

Ordena estos objetos de menor a mayor tamaño

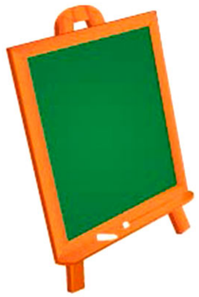
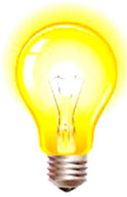
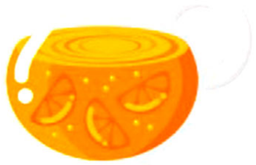
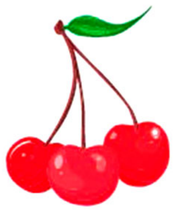
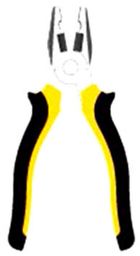
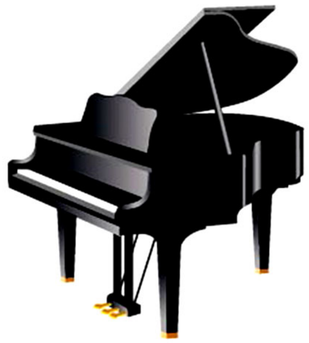

Marca con una cruz la casilla donde está la respuesta correcta

¿En qué recipiente cabe más de un litro?

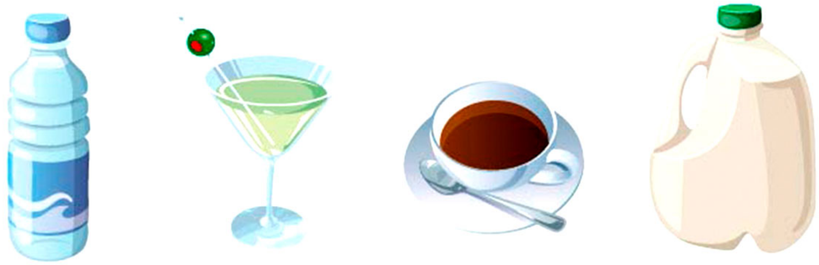

¿En qué recipiente cabe menos de un litro?

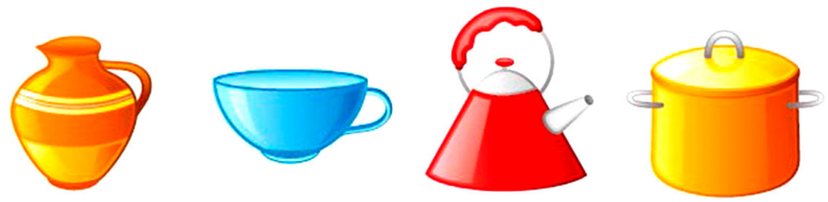

¿En qué recipiente cabe menos de un litro?

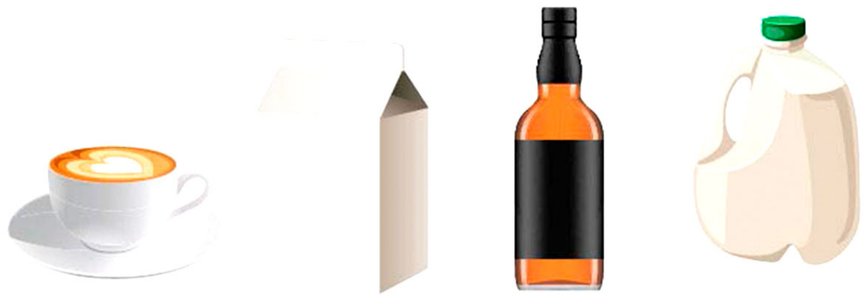

¿En qué recipiente cabe mas de un litro?

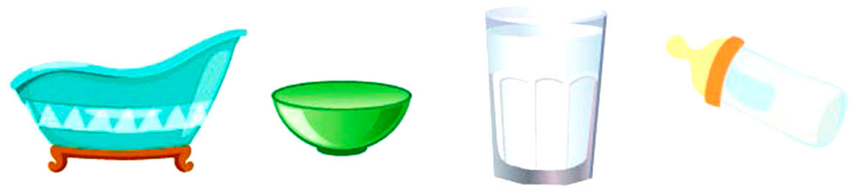

Marca con una cruz la casilla donde está la respuesta correcta

¿Cuál de estos objetos es más grande?

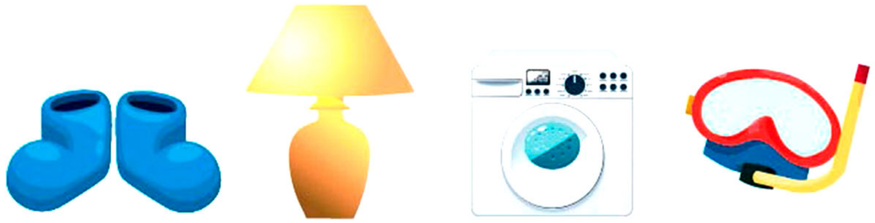

¿Cuál de estos objetos es más pequeño?

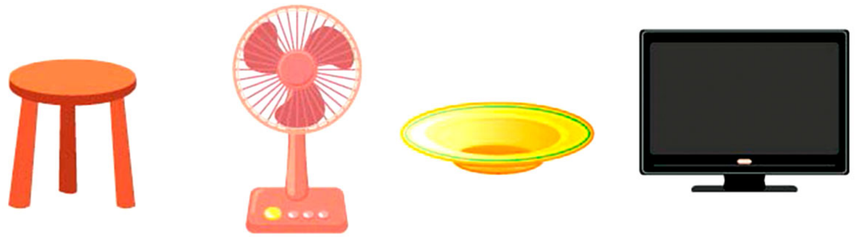

¿Qué animal es más pequeño?

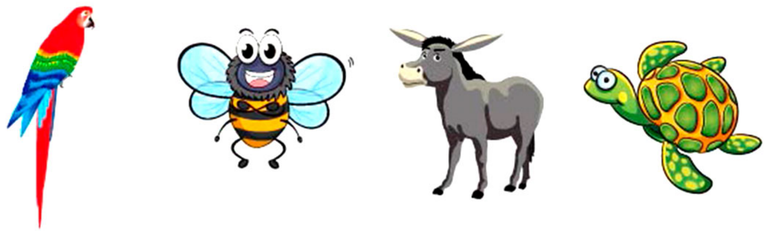

¿Que animal es más grande?

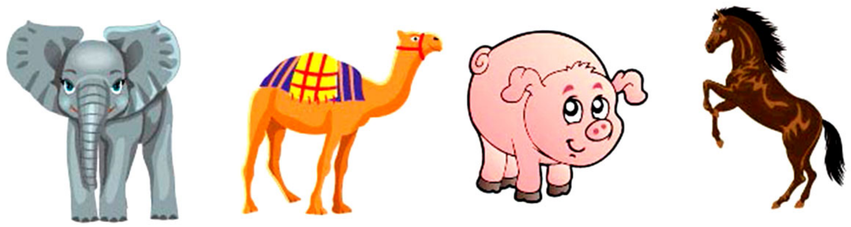

Marca con una cruz la casilla donde está la respuesta correcta

¿Qué reloj marca las 3 menos cuarto?

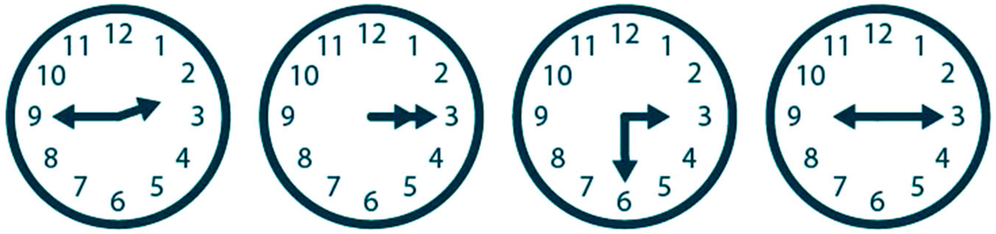

¿Qué reloj marca las 8 y media?

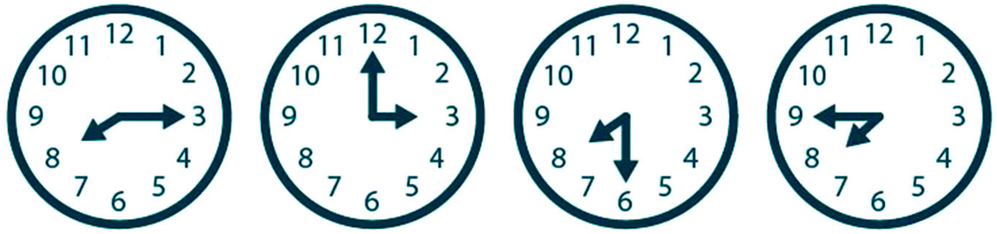

¿Qué reloj marca la 1 en punto?

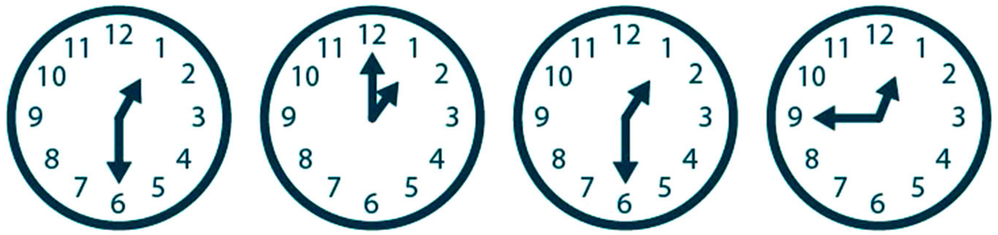

¿Qué reloj marca las 10 menos cuarto?

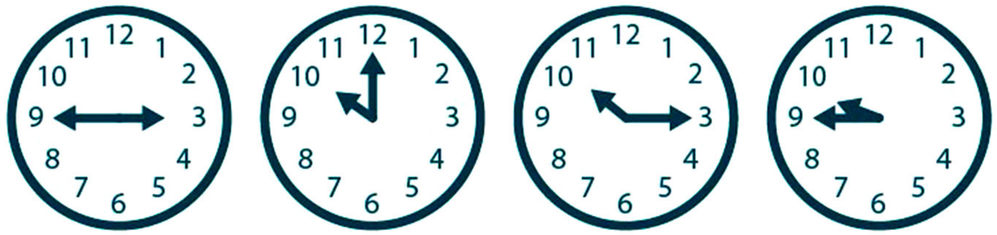

Marca con una cruz la casilla donde está la respuesta correcta

¿Qué hora marca el reloj?

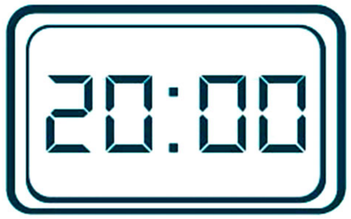

- Las 8 en punto
- Las 10 en punto
- Las 4 en punto

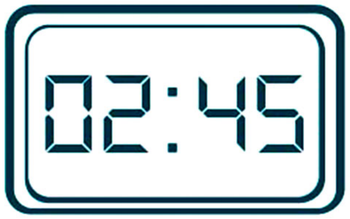

- Las 2 y diez
- Las 2 menos cuarto
- Las 3 menos cuarto

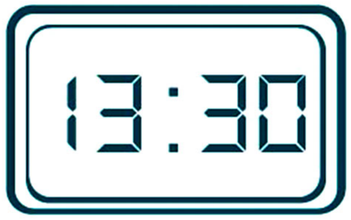

- Las 12 y media
- La 1 y media
- Las 12 menos cuarto

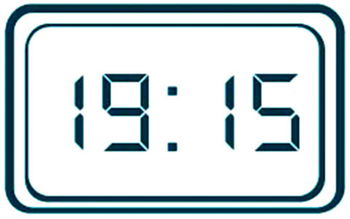

- Las 7 y cuarto
- Las 9 y cuarto
- Las 9 y media

Marca con una cruz la casilla donde está la respuesta correcta

Indica cuál de estos polígonos tiene 4 ángulos.

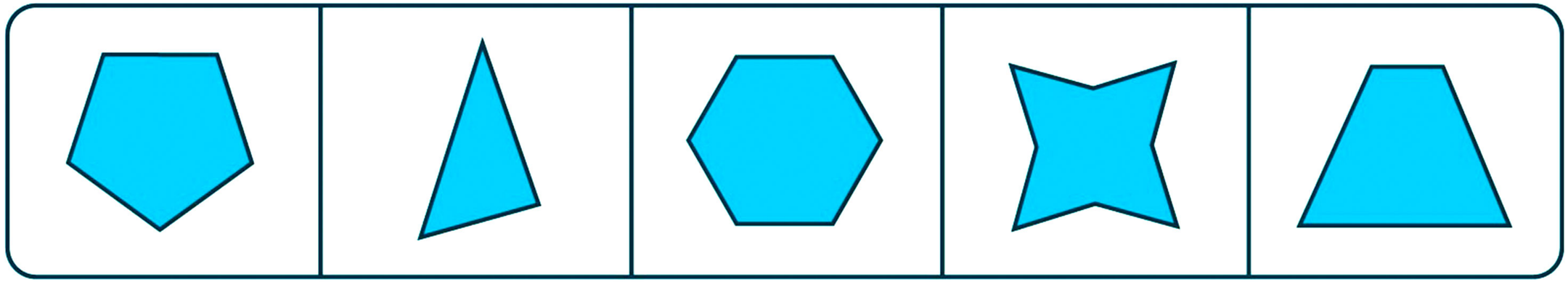

Indica cuál de estos polígonos tiene 3 vértices.

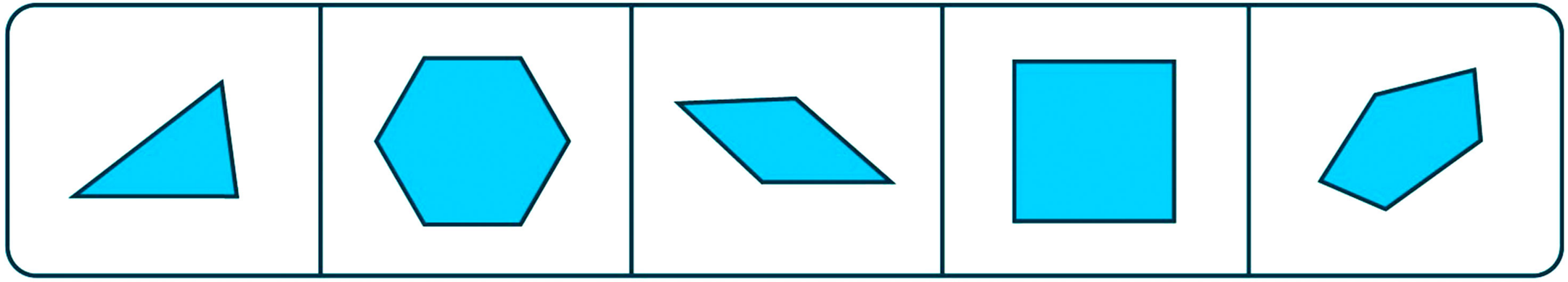

Copia las siguientes figuras ordenándolas según se indica

Copia estas figuras ordeándolas de menor a mayor según en número de ángulos

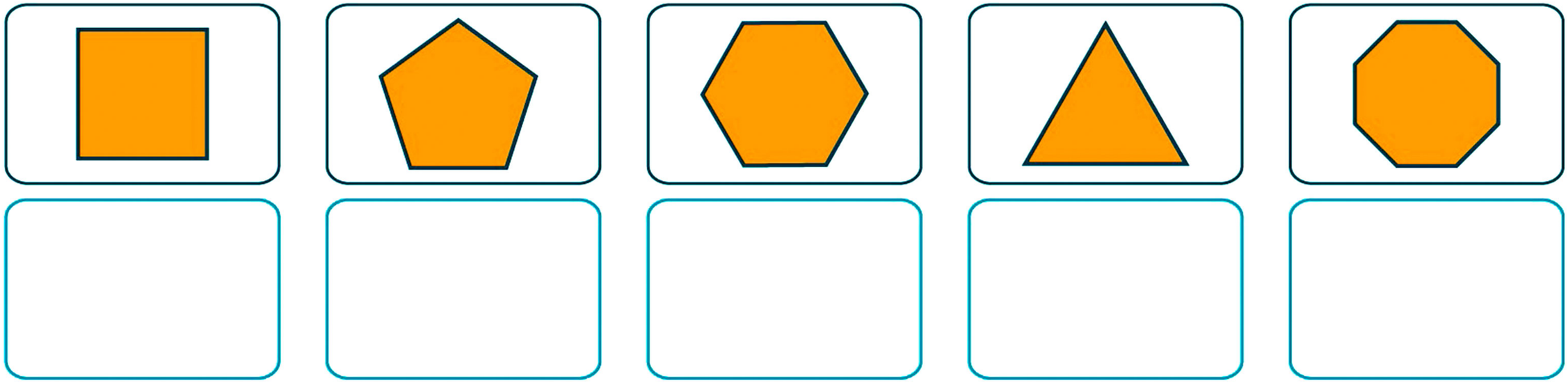

Copia estas figuras ordeándolas de mayor a menor según el número de ángulos

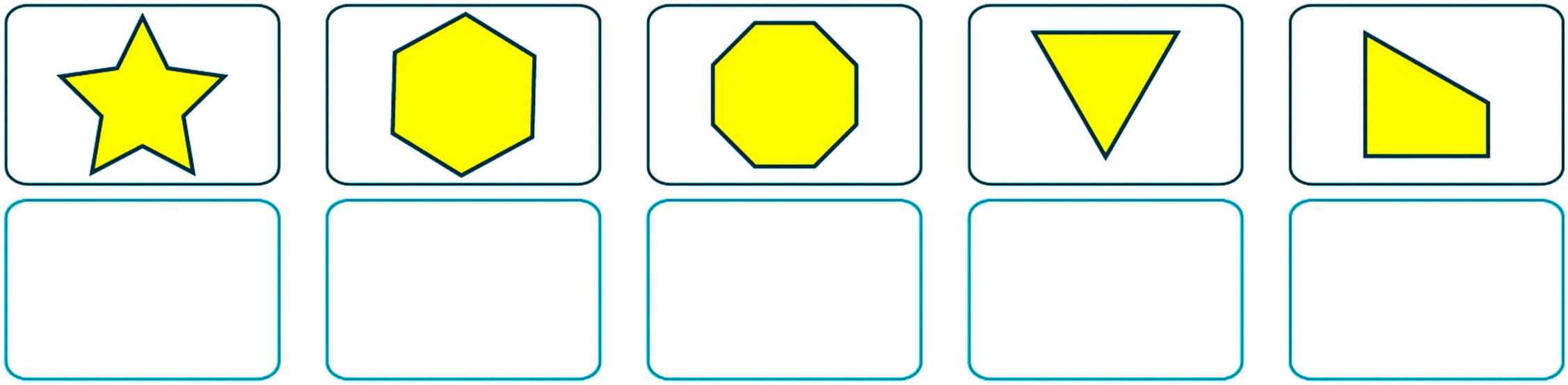

Marca con una cruz la casilla donde está la respuesta correcta

¿Cuál de estas figuras es simétrica?

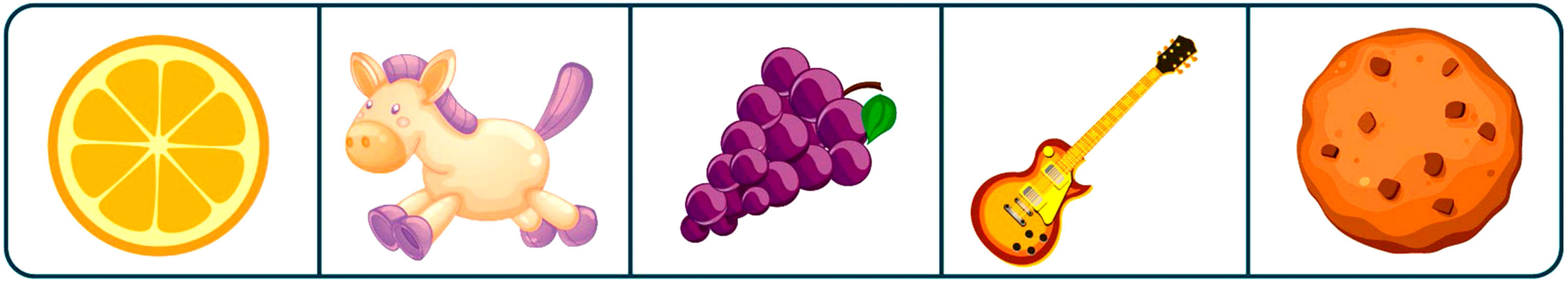

¿Cuál de estas figuras es simétrica?

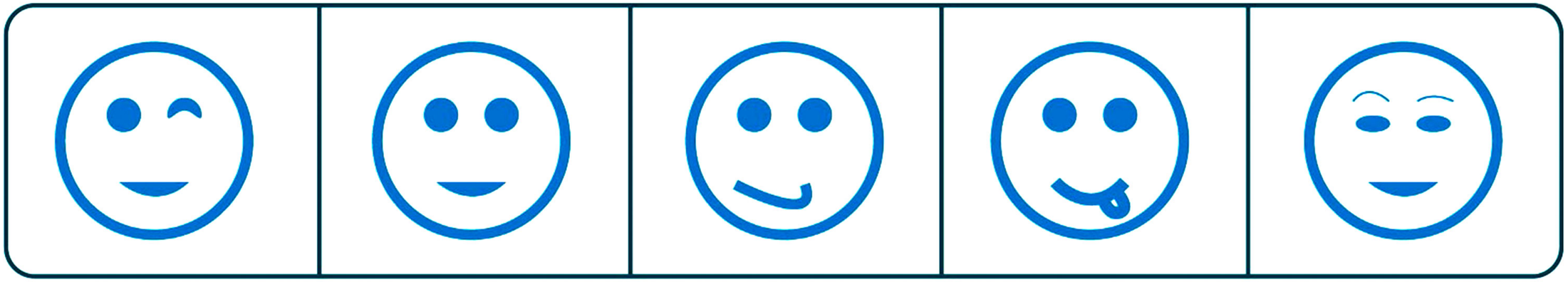

Marca con una cruz la casilla donde está la respuesta correcta

¿Qué forma aparece más veces en el dibujo?

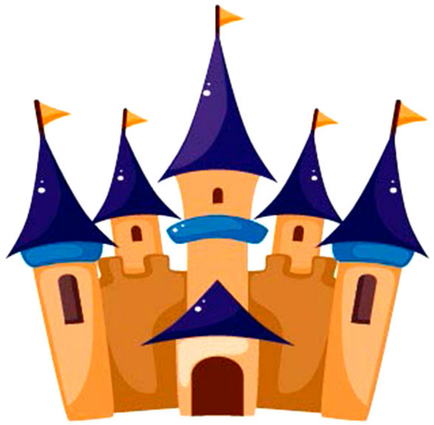

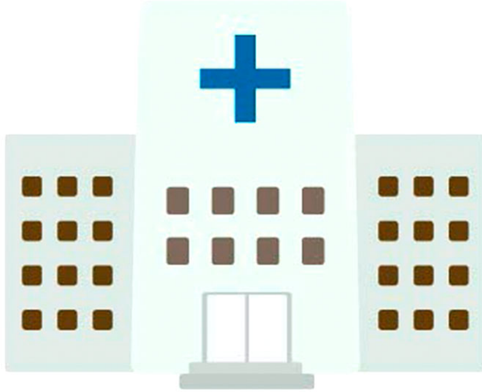

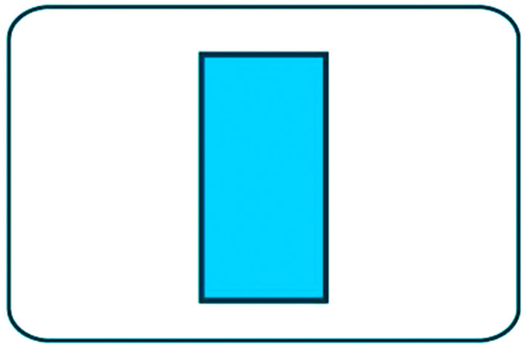

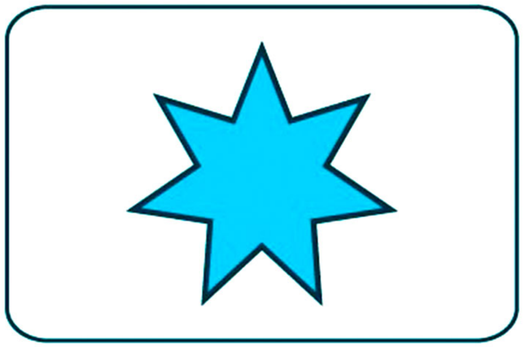

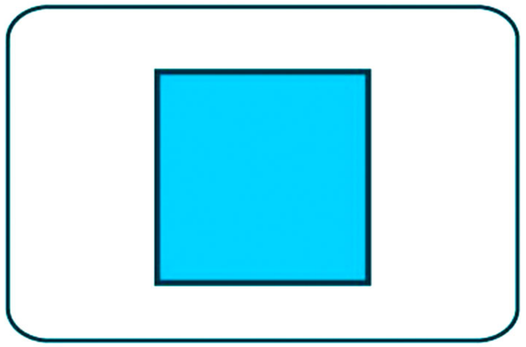

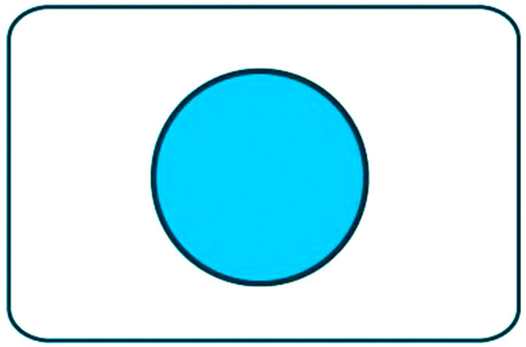

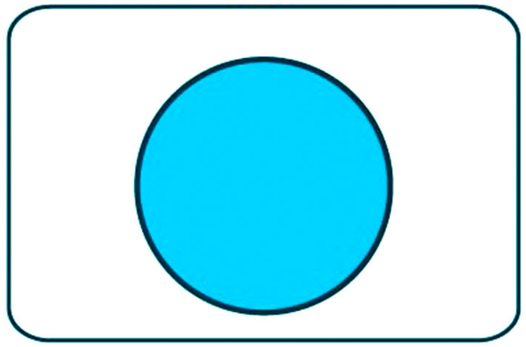

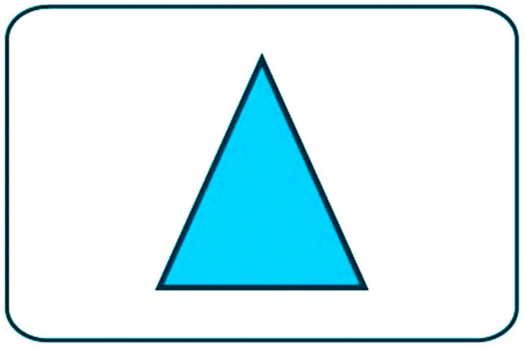

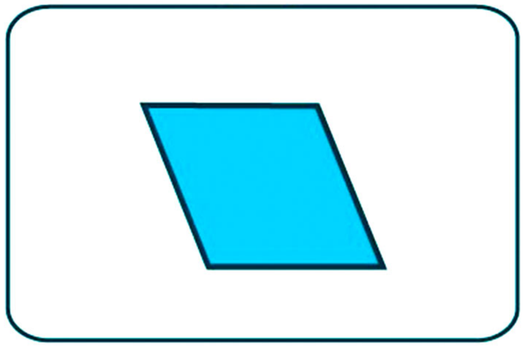

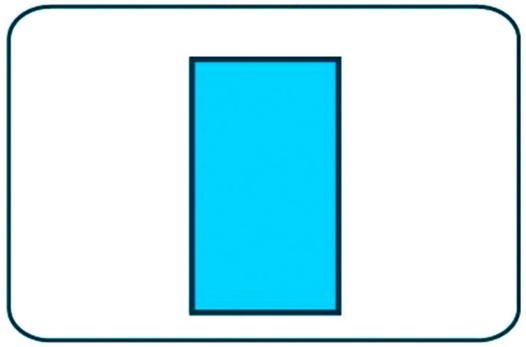

Marca con una cruz la casilla donde está la respuesta correcta

Indica cuál de estas figuras tiene más caras.

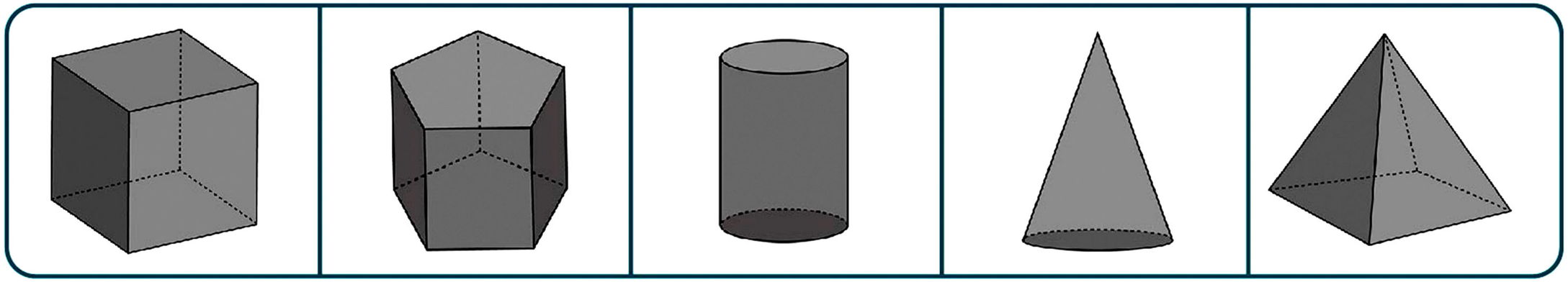

Indica cuál de estas figuras tiene caras triangulares.

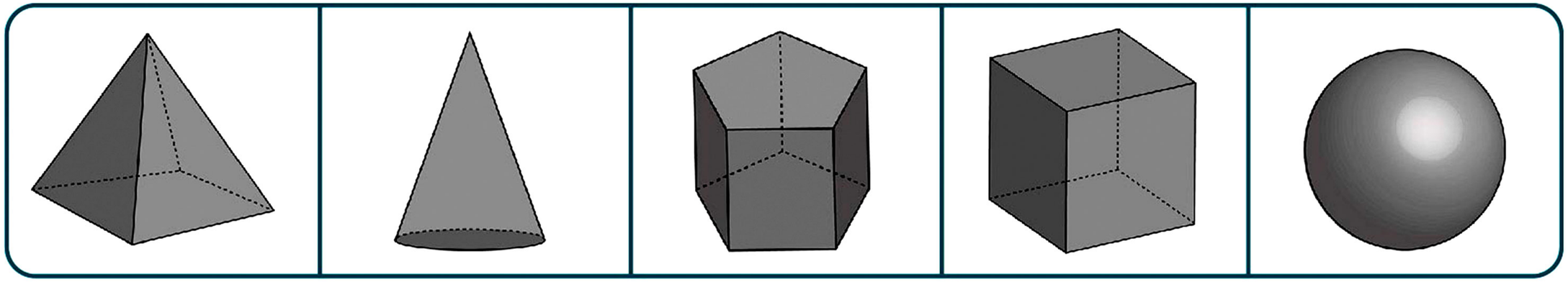

Marca la casilla correcta.

¿Cuál de estos objetos navideños es...?

Un polígono de 20 vértices

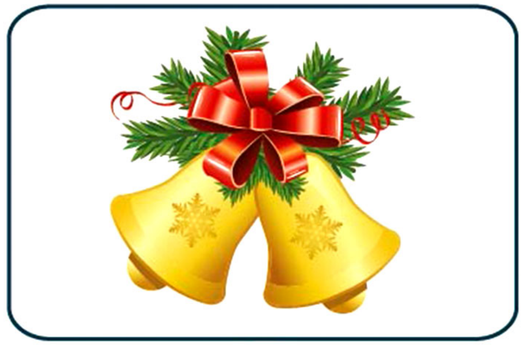

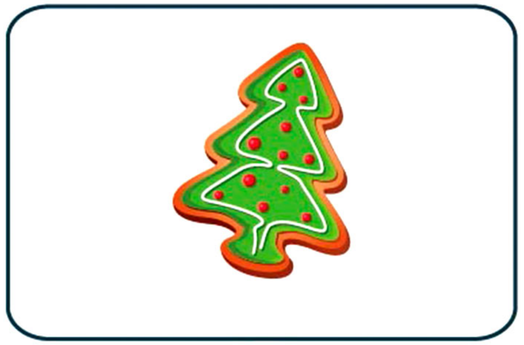

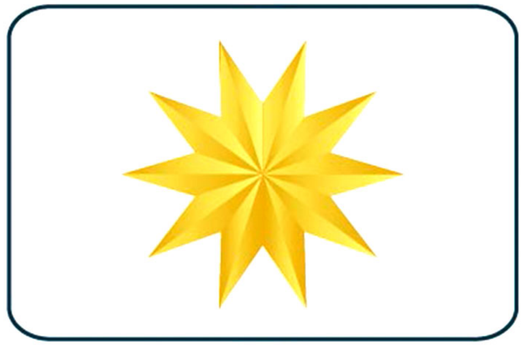

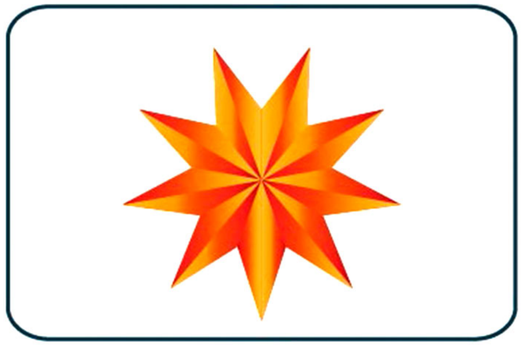

Un cono

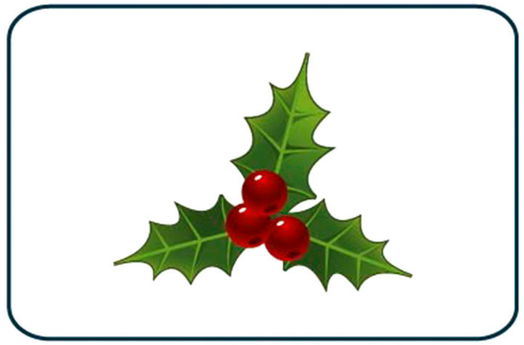

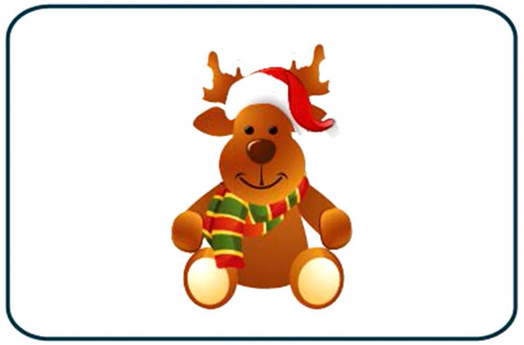

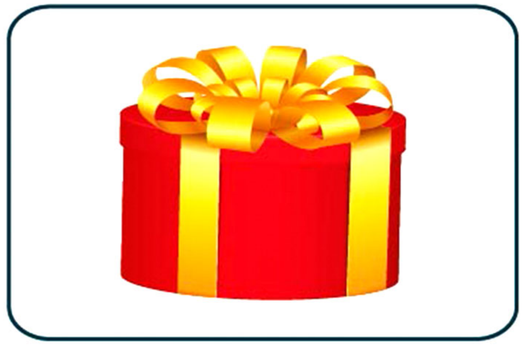

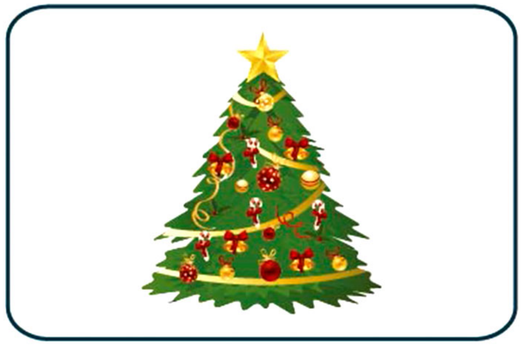

Escribe una “P” al lado de la frase si es posible y una “I” si es imposible.

Que un cuadrado tenga cinco lados.

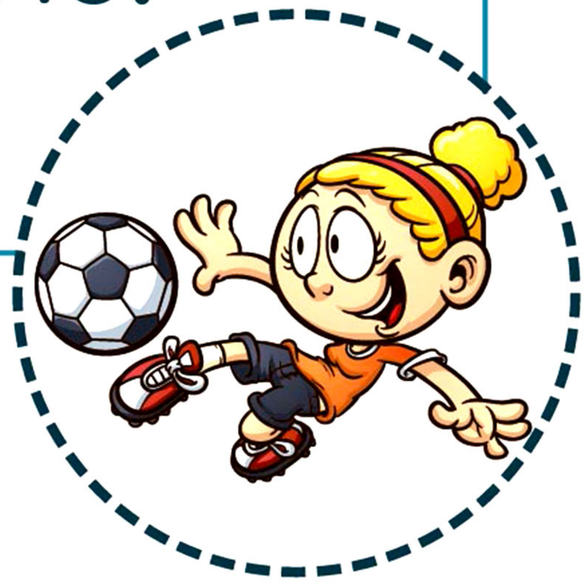

Marcar en un partido de fútbol el doble de goles que el contrario.

Vamos a resolver un problema. Lee el texto y responde a las preguntas, rodeando la respuesta correcta

Problema: Una caja tiene 5 galletas.
Si compramos 4 cajas ¿cuántas galletas tenemos?

1.- Rodea los datos del problema:

- 5 caramelos y 4 cajas.
- 5 galletas y 5 cajas.
- 5 galletas y 4 cajas.
- 4 galletas.

2.- ¿Qué nos pide calcular?:

- El número de galletas de una caja.
- El número de galletas que hay en 4 cajas.
- El número de cajas.
- Las galletas que come Isabel.

Vamos a resolver un problema. Lee el texto y responde a las preguntas, rodeando la respuesta correcta.

Problema: Un hombre tiene 6 rosas. Las reparte en partes iguales en 2 jarrones ¿Cuántas rosas debe colocar en cada jarrón?

3.- ¿Qué dibujo concuerda con el enunciado?:

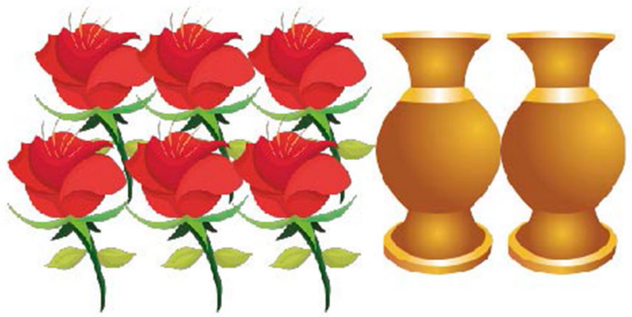

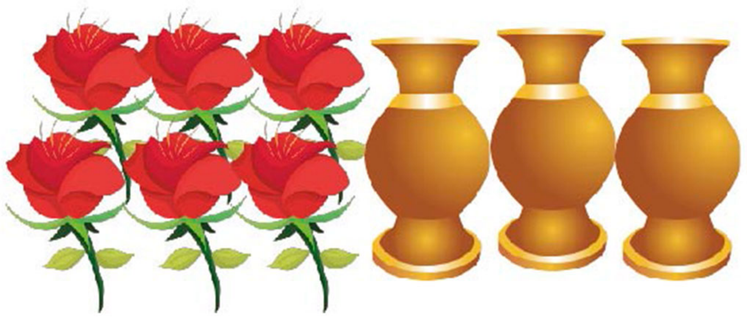

4.- ¿Qué operación debes realizar?:

- Multiplicación.
- División.
- Resta.
- Suma.

FICHAS DE

LENGUAJE

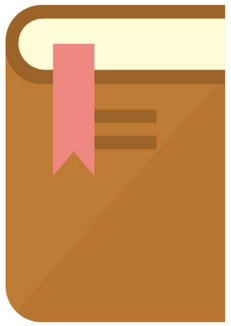

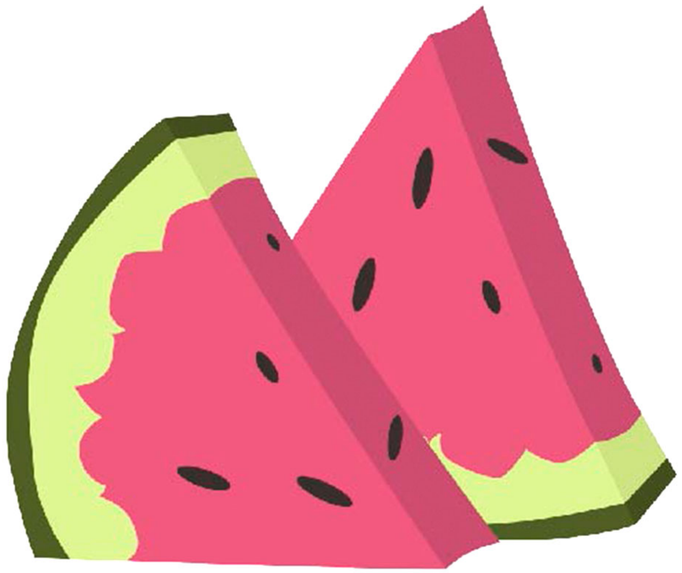

Completa la palabra con las letras que faltan.

Completa la palabra con las letras que faltan.

_ _ _ _ í a

g d a f n s o s

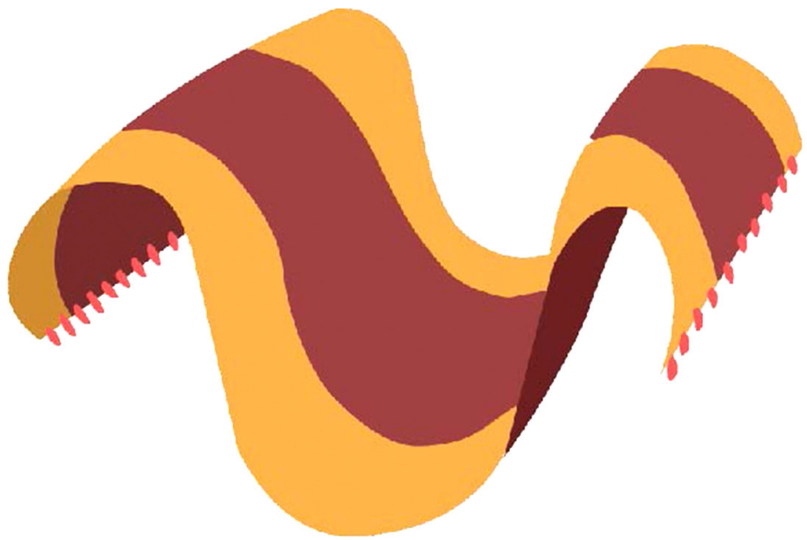

Completa la palabra con las letras que faltan.

_ _ f _ _ b _ a

t r i m a o l e

Escribe las palabras en orden para completar la oración.

El izquierda. está baño a la

La gris de mesa oscuro. es color

Escribe las palabras en orden para completar la oración.

Mi _____ _____ _____ ____ _____ ____ _____

webcam. tiene

mejor amigo

un

ordenador con

_____

____ _____ _____ ____ _____

marca

las reloj

horas. El

Señala la frase que se encuentre en pasado.

- [ ] Juana tuvo mucha suerte en los exámenes.
- [ ] Juana tendrá un bebé.
- [ ] Juana se cayó en el colegio.

Señala la frase que se encuentre en pasado.

- [ ] María y Carlos discutieron acaloradamente.
- [ ] María supo la respuesta.
- [ ] Vosotros conducíais un Mercedes.

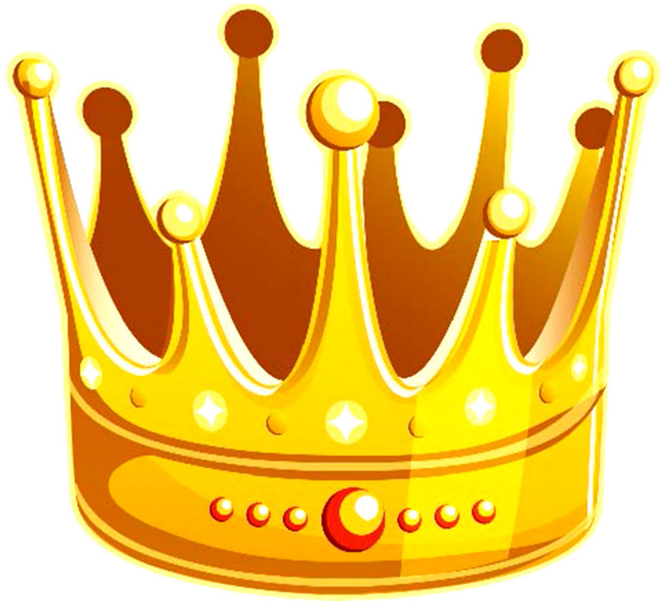

Completa la frase con el adjetivo adecuado.

La corona _____ está _____ .

dorada plateada

limpia sucia

La niña _____ está _____ .

contenta enfadada

rubia morena

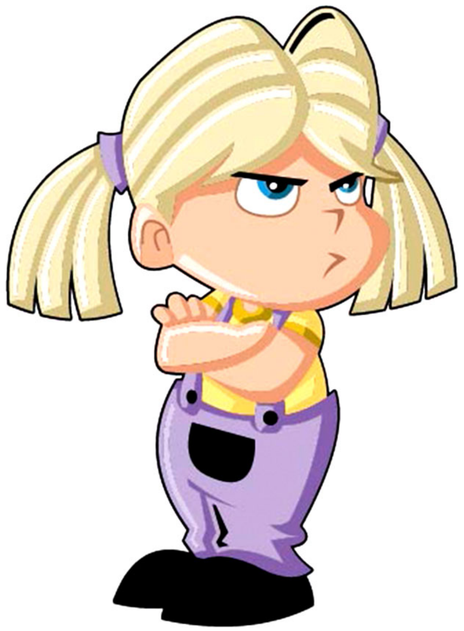

Escribe en el recuadro las palabras que sean de la misma familia

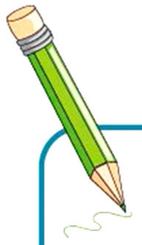

Marina

Mar

Marea

Marítimo

Pez

Rodea la palabra correcta

¿Cuál es la palabra contraria a ÚTIL?

Asustada

Capaz

Alto

Inútil

Alegre

¿Cuál es la palabra contraria a GUAPO?

Amarillo

Feo

Alto

Grande

Despreocupado

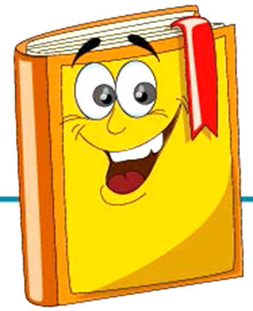

Rodea la palabra que significa...

Grupo de libros

Biblioteca

Bosque

Población

Rebaño

Grupo de músicos

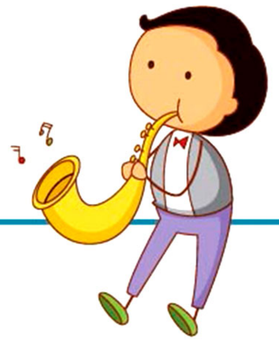

Teclado

Manada

Racimo

Orquesta

Rodea las palabras que se indiquen.

Rodea de azul las palabras que contengan "zo", y de rojo las que contengan "ci".

descalzo

ciclista

garbanzo

cine

cocina

almuerzo

cicatriz

garbanzo

Adivina: vehículo muy adornado tirado por caballos.

zanahoria

danza

carroza

caperucita

Adivina: recipiente donde se guarda un producto muy dulce.

zumo

azúcar

azucena

azucarero

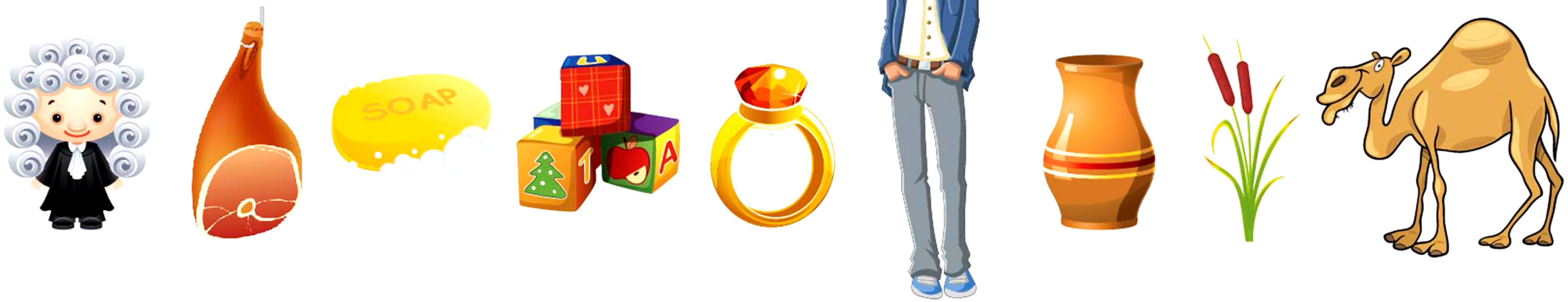

Une las palabras con su imagen.

juguete

juez

junco

joya

jarrón

jamón

joroba

joven

jabón

Une las palabras con su imagen.

bomba

lámpara

trompeta

hombre

sombrero

champiñón

vampiro

gambas

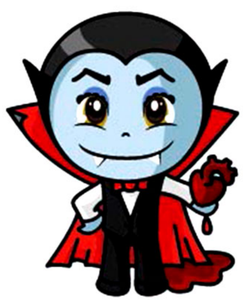

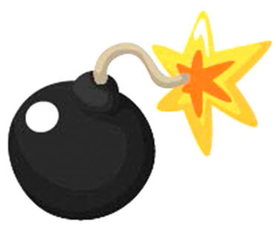

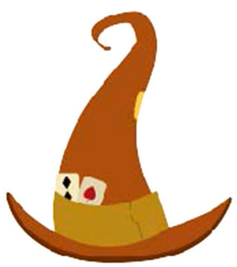

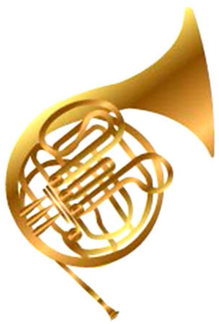

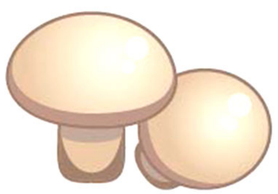

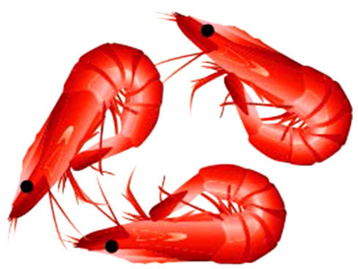

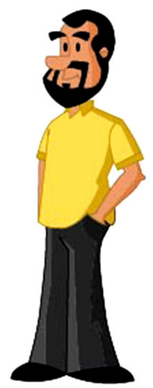

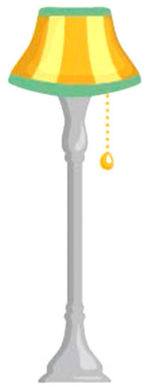

Contesta a estas preguntas.

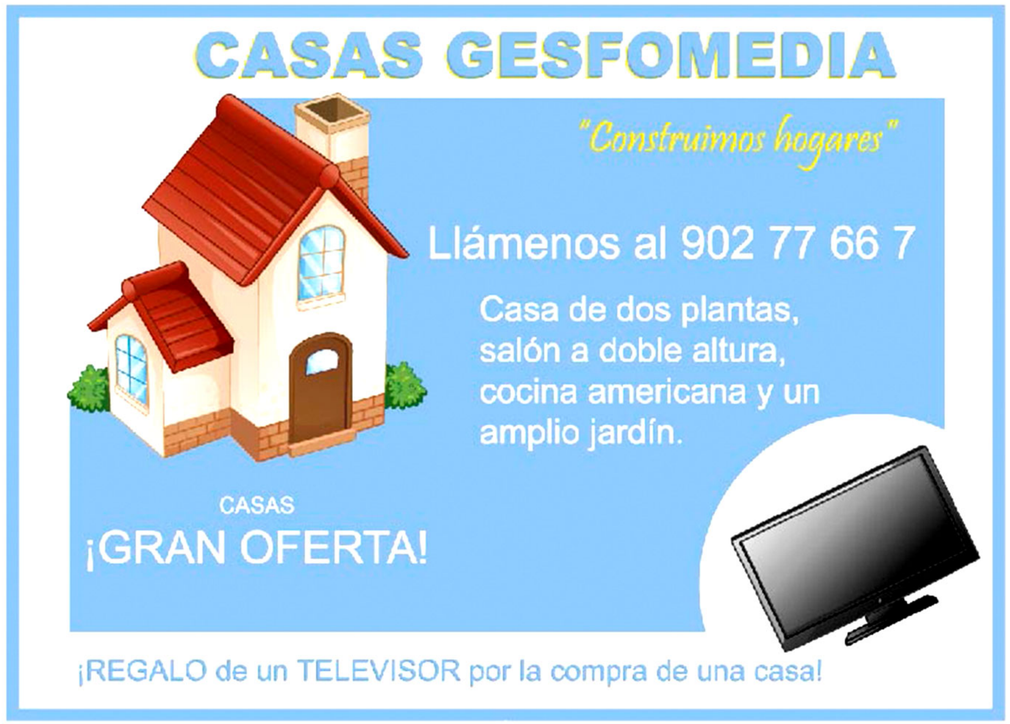

1) Regalar algo en un anuncio sirve para convencer al cliente. ¿Qué regala este anuncio?

- ○ Casa
- ○ Jardín
- ○ Televisor
- ○ Muebles

2) ¿Cuántas plantas tiene la casa?

- ○ 1 planta
- ○ 2 plantas
- ○ 5 plantas
- ○ 3 plantas

3) ¿Cómo crees que se llama la empresa que vende las casas?

- ○ Desde 200.000
- ○ Televisor de regalo
- ○ Casas Gesfomedia
- ○ Gran Oferta

4)¿Cómo suelen ser las imágenes en los anuncios?

- ○ En color
- ○ En blanco y negro
- ○ Discretas
- ○ Llamativas
- ○ Pequeñas
- ○ De gran tamaño

FICHAS DE

INGLÉS

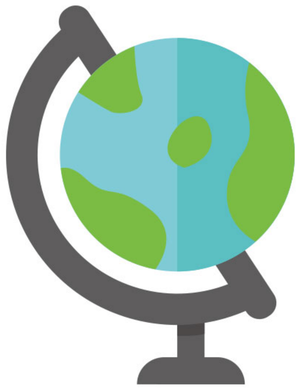

Completa las frases

What's _____ _____?

My name is Charlie.

How old are you?

_____ 7 years old.

Oh! Me too.

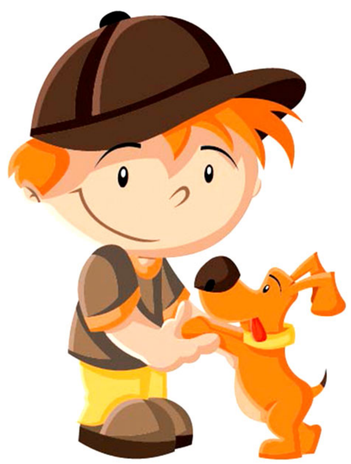

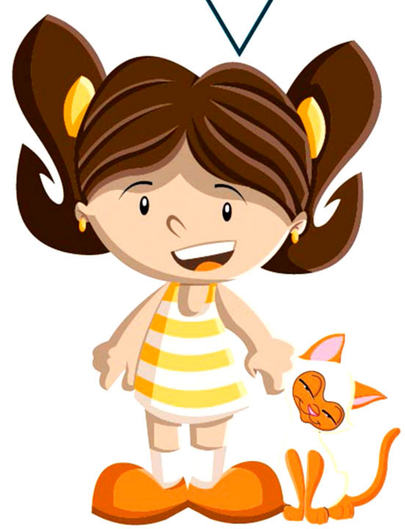

Contesta a las siguientes preguntas.

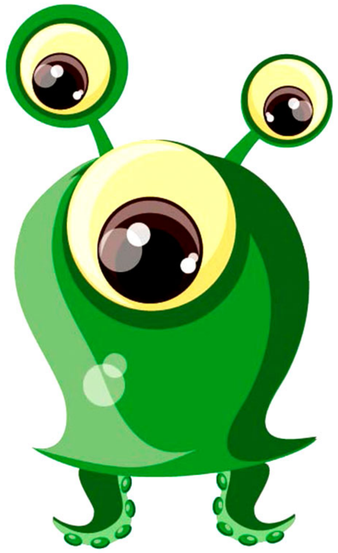

Hello! I'm Sunny.

a) What is its name?

_____.

b) What colour is Sunny?

_____.

c) How many tentacles does it have?

_____.

d) Does it have any ears?

____, _____.

e) How many eyes does it have?

_____.

¿Qué pueden hacer estos animales? Completa con “can”o “can´t”.

a)

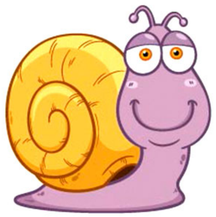

I’m a snail. I _____ run,
but I _____ crawl.

b)

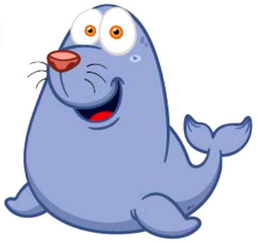

I’m a seal. I _____ swim,
but I _____ fly.

c)

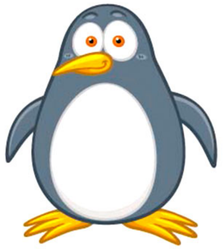

I’m a penguin. I _____ swim,
but I _____ fly.

d)

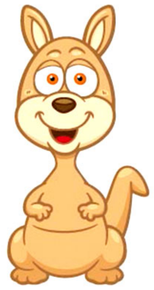

I’m a kangaroo. I _____ jump,
but I _____ climb.

e)

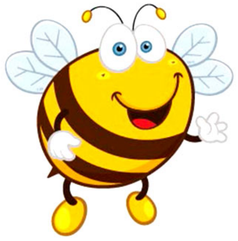

I’m a bee. I _____ fly,
but I _____ swim.

Mira el test y responde a las preguntas como si fueras Mary.

✓ like	✗ don't like
✓ Football	✗ Basketball
✗ Baseball	✓ Hiking
✗ Golf	✗ Cycling
✓ Hockey	✓ Tennins
✓ Judo	✓ Swimming

Mary, do you like basketball?

No, I don't.

Do you like football?

Yes, I do.

-Do you like judo?

-_____

-Do you like hiking?

-_____

-Do you like cycling?

-_____

-Do you like baseball?

-_____

-Do you like swimming?

-_____

-Do you like tennis?

-_____

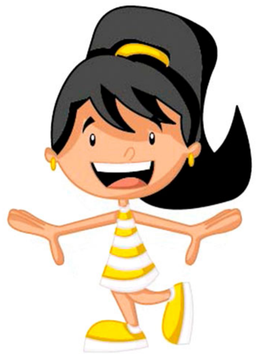

Observa la imagen y marca las respuestas correctas.

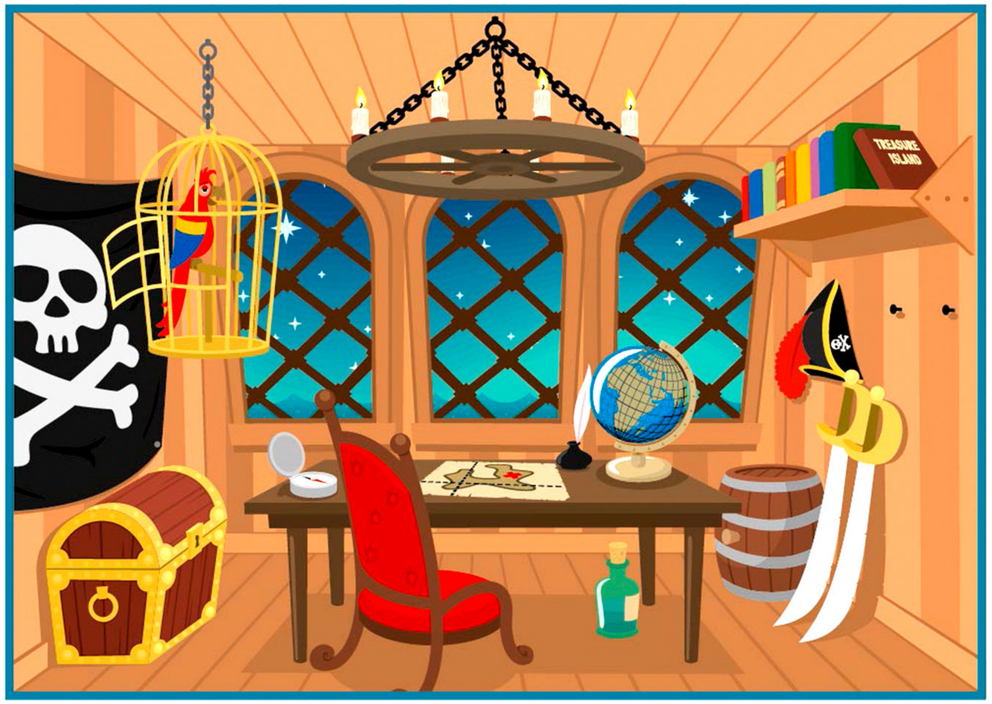

a) What is on the table?
- ☐ There is a map.
- ☐ There is a chair.
- ☐ There is a lamp.

b) What is behind the table?
- ☐ There is a flag.
- ☐ There is a chair.
- ☐ There are windows.

c) What is front of the table?
- ☐ There is a treasure chest.
- ☐ There is a chair.
- ☐ There is a bottle.

d) What is under the table?
- ☐ There is a bottle.
- ☐ There is a chair.
- ☐ There is a flag.

e) Where is the parrot?
- ☐ It's on the cage.
- ☐ It's in the cage.
- ☐ It's behind the cage.

f) Where is the flag?
- ☐ It's under the wall.
- ☐ It's behind the wall.
- ☐ It's on the wall.

g) Where is the bottle?
- ☐ It's under the table.
- ☐ It's in the table.
- ☐ It's on the table.

h) Where are the swords?
- ☐ They are next to the table.
- ☐ They are under the shelf.
- ☐ They are under the table.

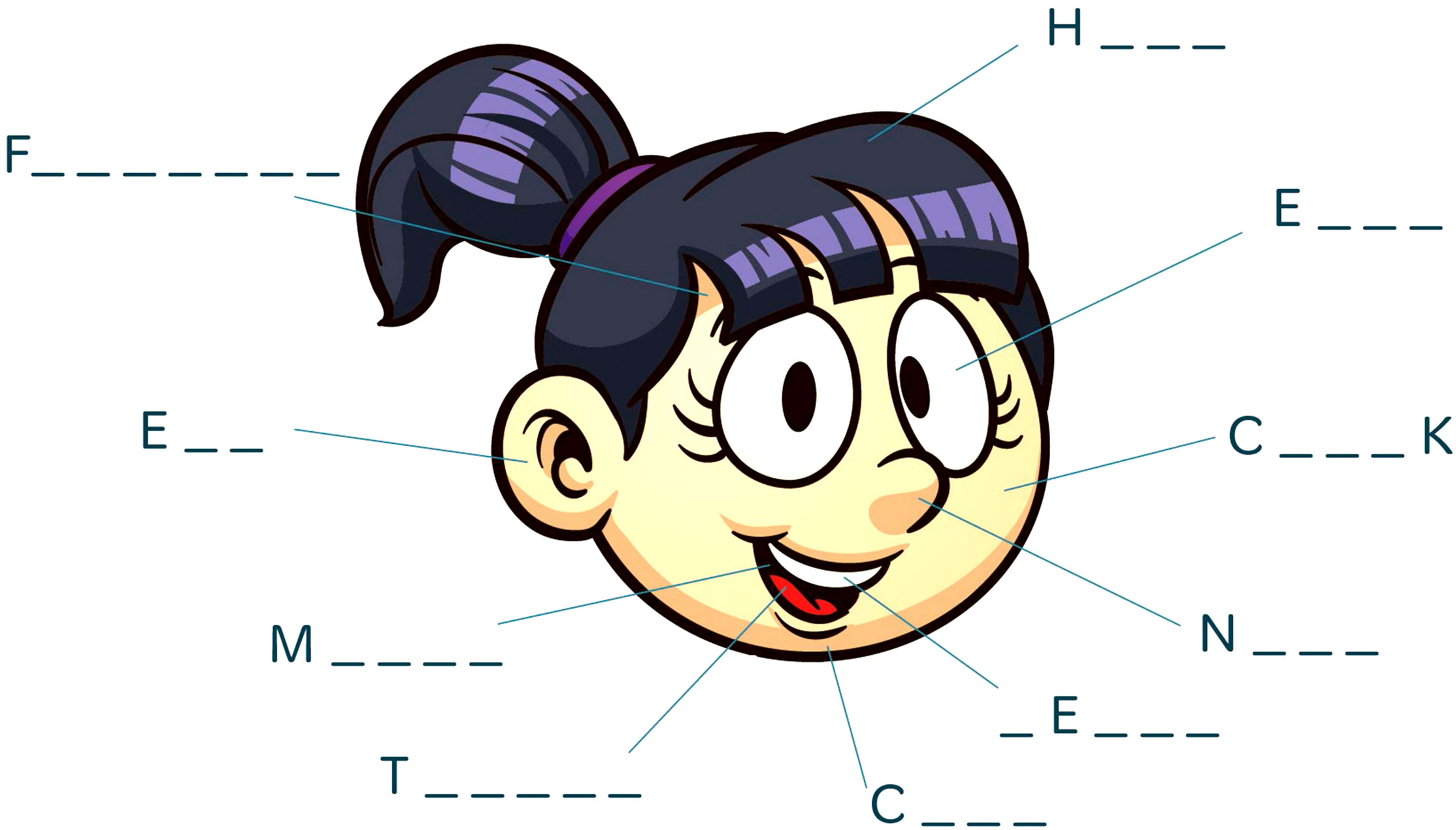

Write the parts of the body.

Where do they live?

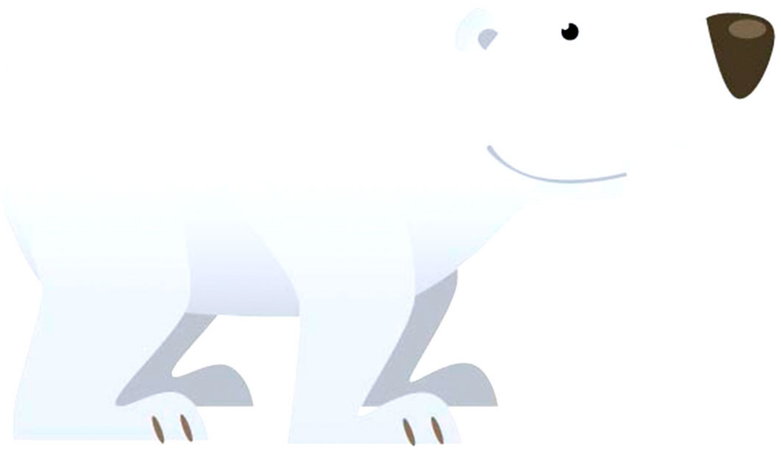

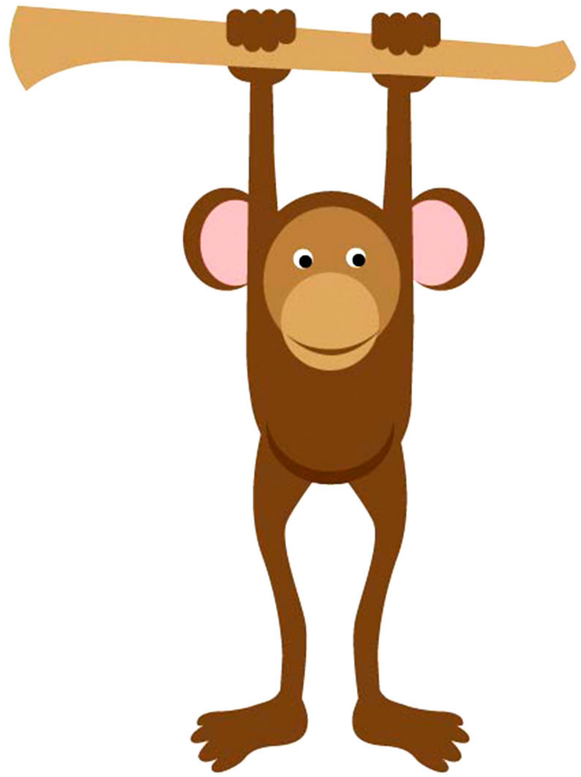

Polar bears live
in the North Pole.

_____ live
in the jungle.

Ordena las letras para escribir los números.

a) _ _ _ _ _ _

e l e t v w

12

b) _ _ _

x s i

6

c) _ _ _ _ _ _ _

i e n x e s t

16

d) _ _ _ _ _

s e e v n

7

Fíjate en los dibujos. Ordena las letras para escribir los meses.

a)

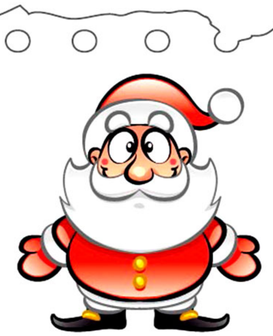

_ _ _ _ _ _ _ _

m r e e c e b D

b)

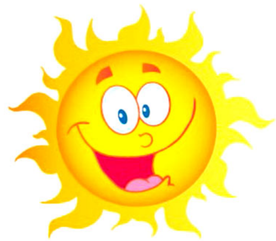

_ _ _ _

J n u e

c)

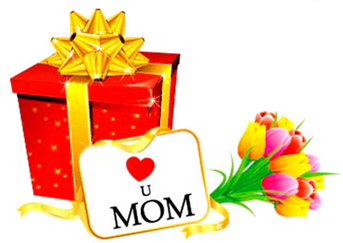

_ _ _

M a y

d)

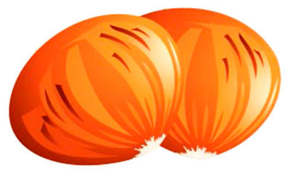

_ _ _ _ _ _ _ _

v N e o m r b e

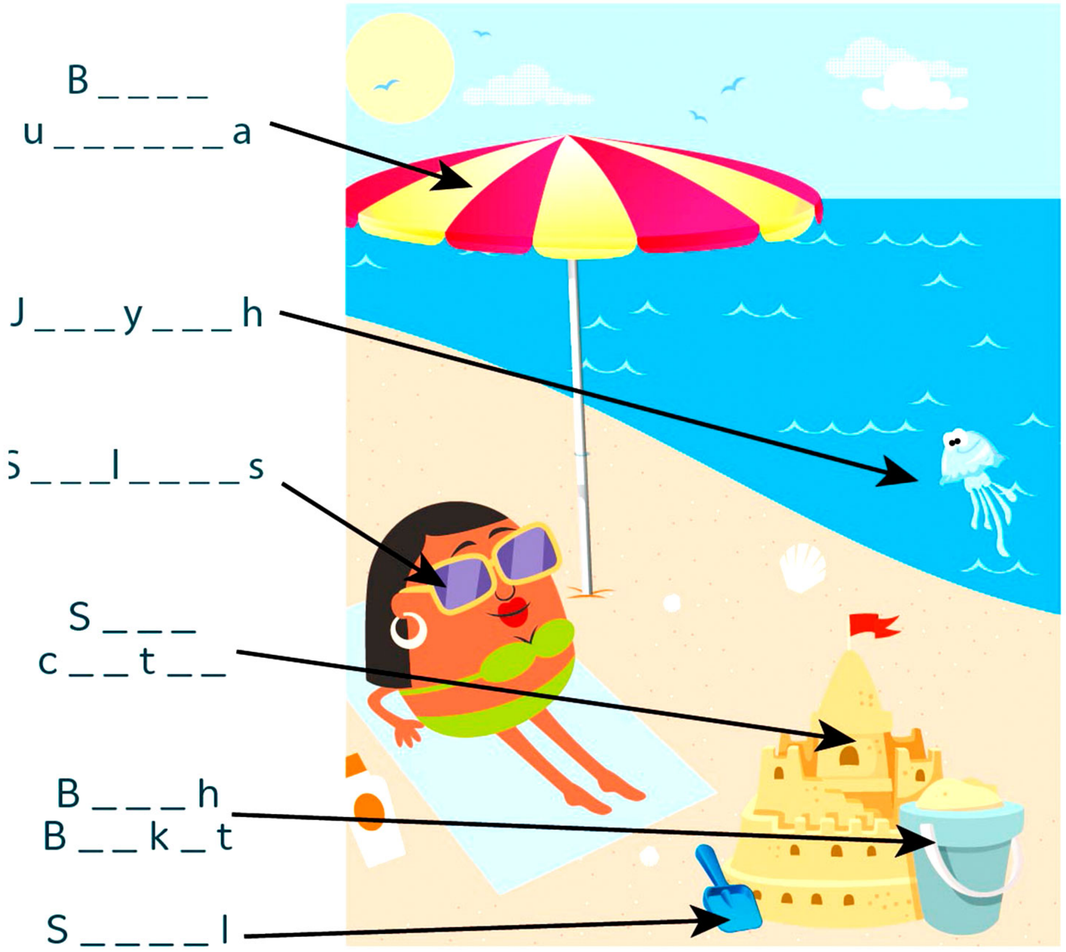

Completa las palabras y escríbelas en la lista de abajo.

Circle the correct one.

It’s got one eye.

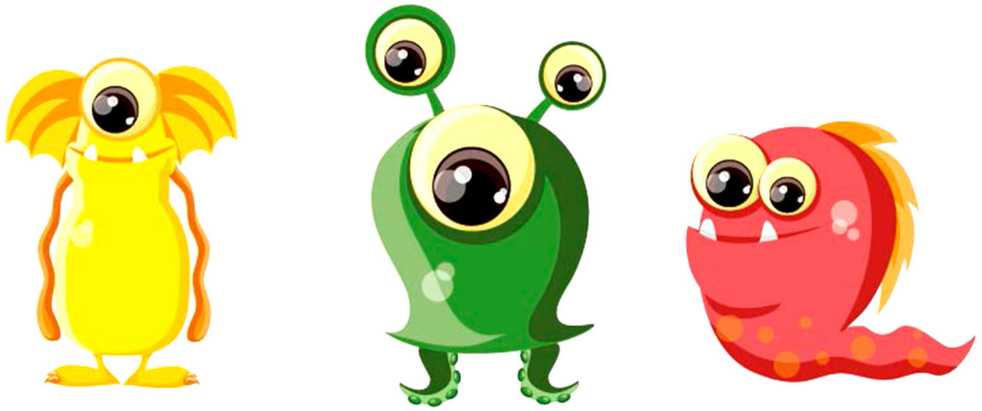

It’s got four arms.

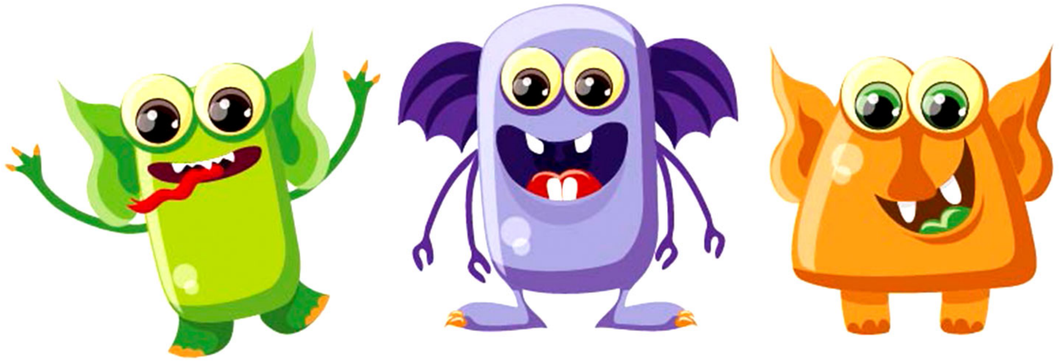

It hasn’t got feet.

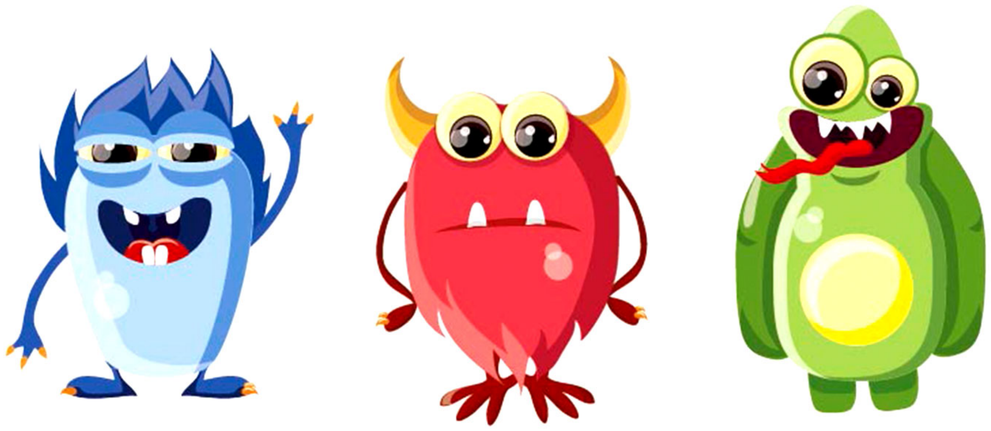

It’s got a pink body.

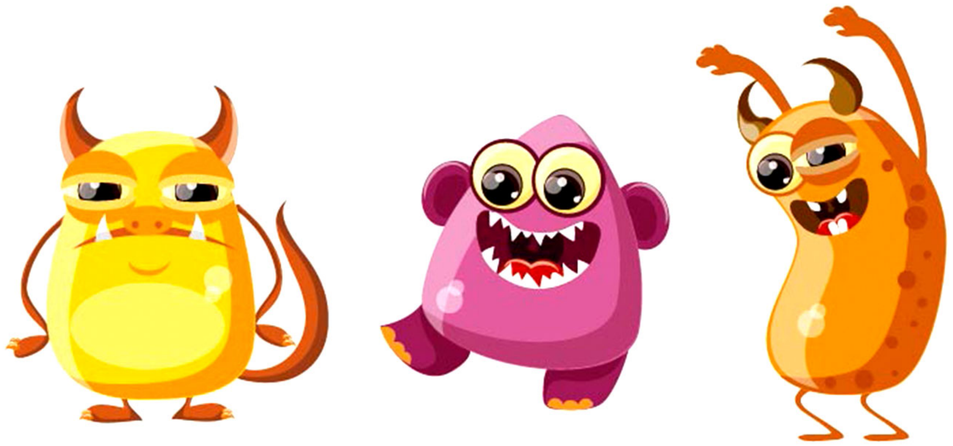

True or false: observa la imagen y marca las frases verdaderas (true) y falsas (false).

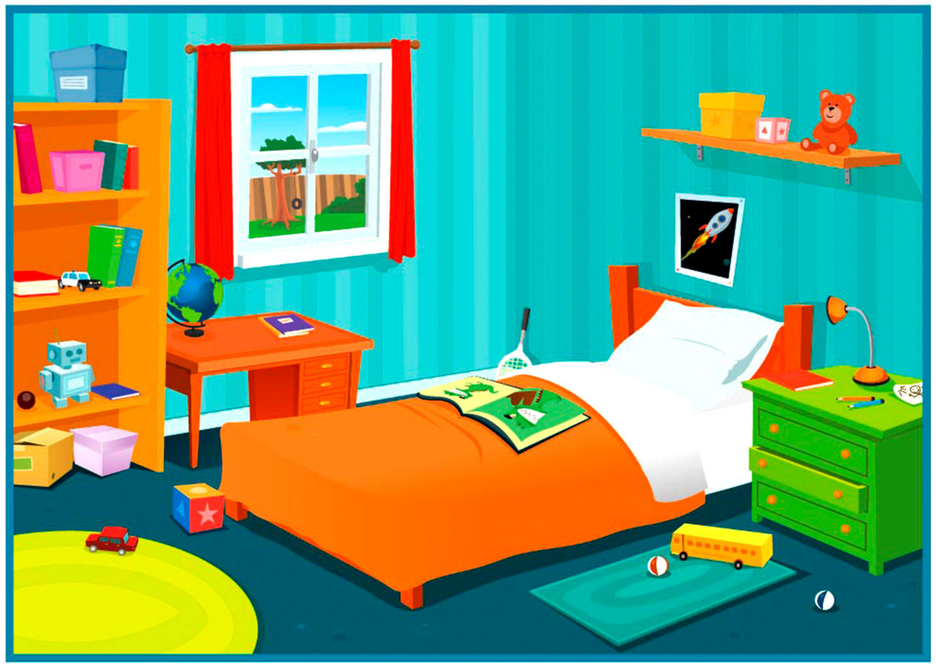

This is my bedroom. There are many toys and objects I like:

False -The police car is in the blue box.

True -The book is on the bed.

_____ -The pencils are on the desk.

_____ -The blue carpet is under the bed.

_____ -The tree is behind the window.

_____ -The blue carpet is in front of the green table.

_____ -The blue carpet is next to the bed.

_____ -The teddy bear in the drawer.

_____ -The teddy bear is on the shelf.

_____ -The red car is on the green carpet.

_____ -The yellow bus is on the green carpet.

_____ -The yellow box is on the shelf.

_____ -The pink box is next to the yellow box.

FICHAS DE

CIENCIAS

NATURALES Y SOCIALES

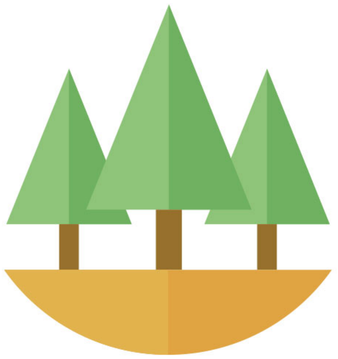

Une cada ser vivo con el paisaje que habita.

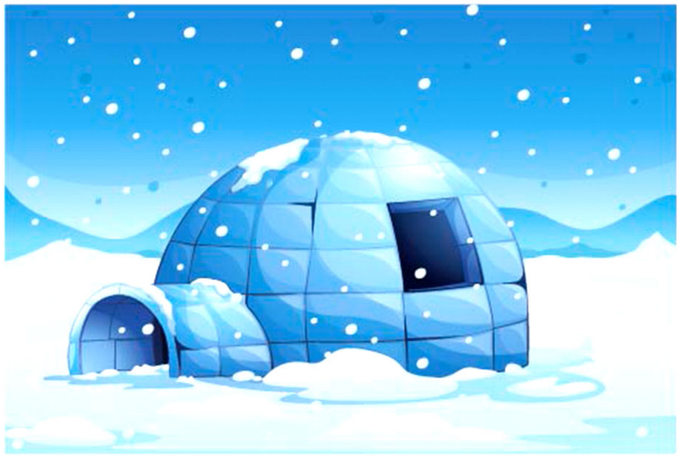

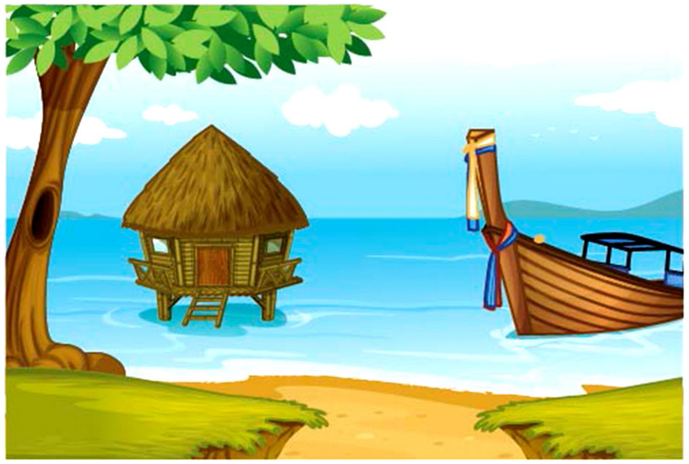

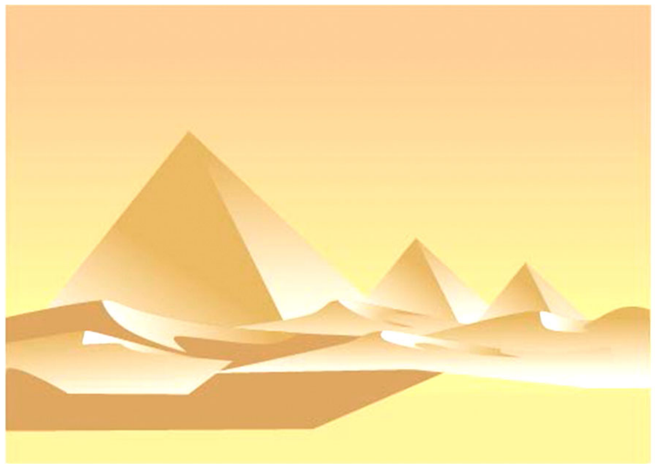

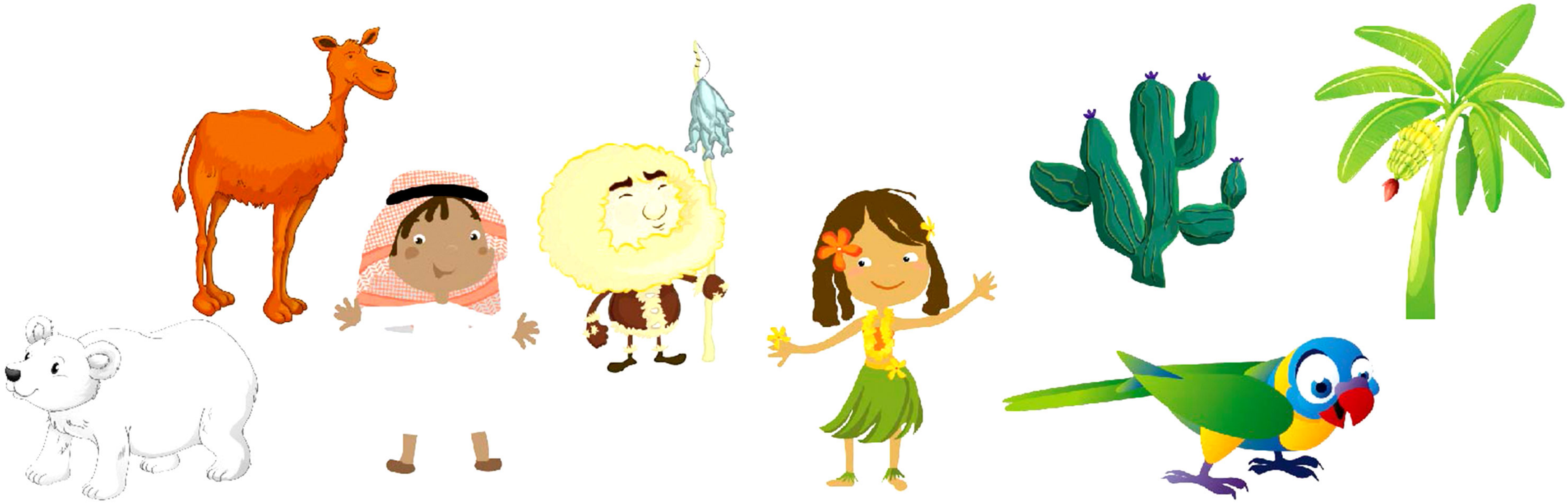

Completa las frases.

- Un coche nos ayuda a _____ de un lugar a otro.
- Una lavadora nos ayuda a _____ la ropa.
- Una grúa nos ayuda a _____ y _____objetos pesados.

lavar | subir | movernos | trasladar

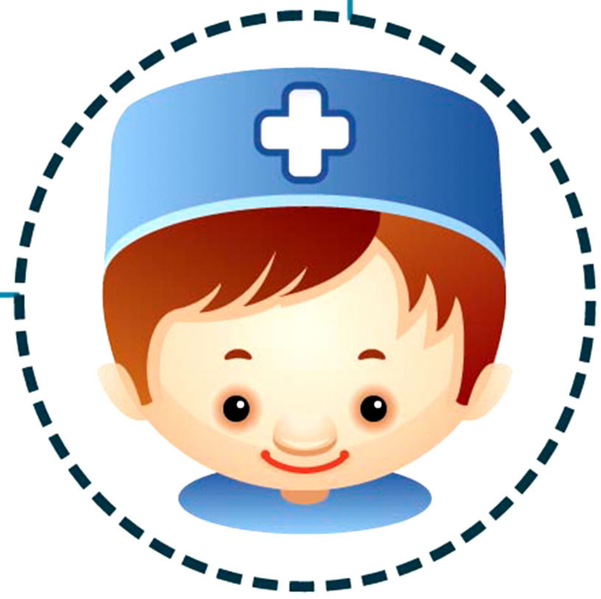

Tacha las frases que sean falsas.

Los huesos son blandos y muy frágiles.

Los músculos pueden contraerse pero no relajarse.

Los huesos no pesan mucho y son resistentes.

Los músculos recubren el esqueleto.

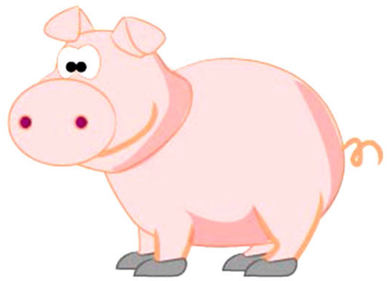

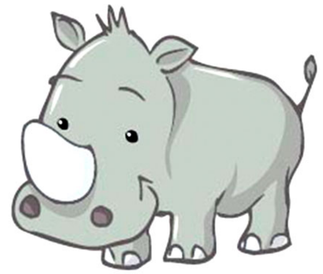

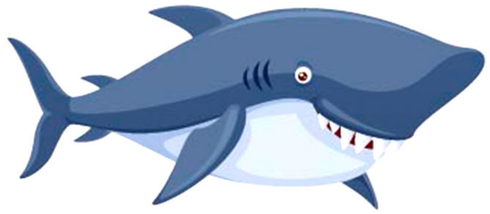

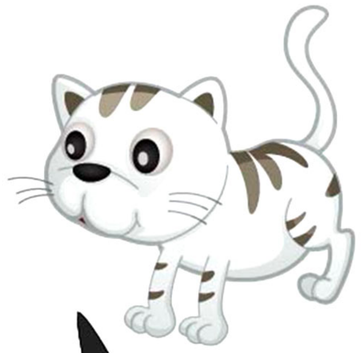

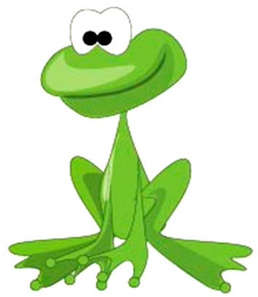

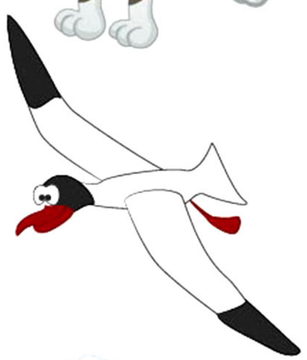

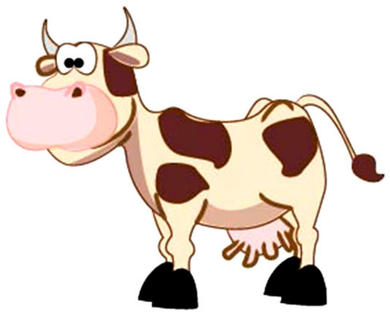

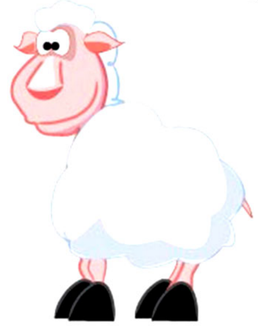

Escribe el nombre de los animales en los recuadros según sean salvajes o domésticos.

Salvajes	Domésticos

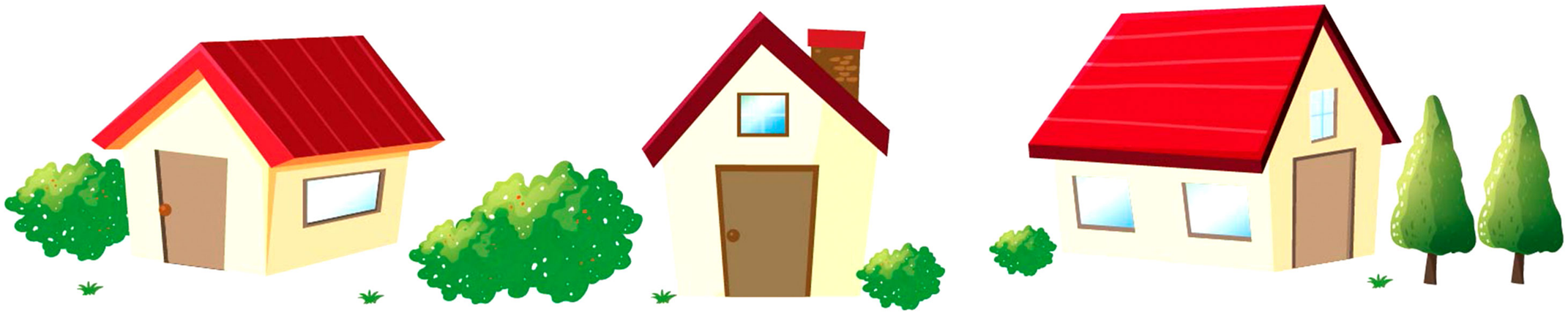

Escribe una C al lado de las afirmaciones que corresponden a las ciudades y una P en las que corresponden a los pueblos.

- Hay menos tráfico.
- Hay polígonos y centros comerciales.
- Se genera más basura.
- Existen más espacios naturales en los alrededores.

Completa las frases con “inventó” o “descubrió” según corresponda.

- Juan de la Cierva _____ el helicóptero.

- Cristóbal Colón _____ América.

- Manuel Jalón _____ la fregona.

- Alejandro Finisterre _____ el futbolín.

- Mary Leakey _____ las huellas humanas más antiguas.

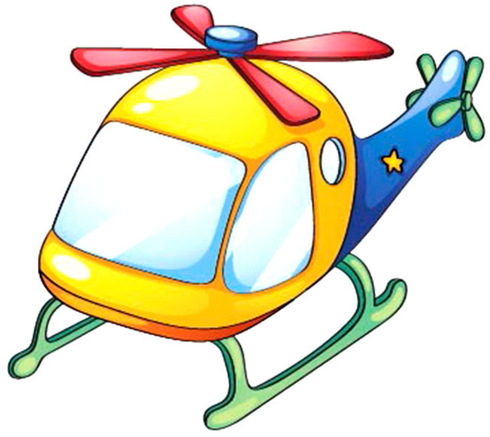

Colorea de azul el Mar Mediterráneo y rodea los ríos que desemboquen en él.

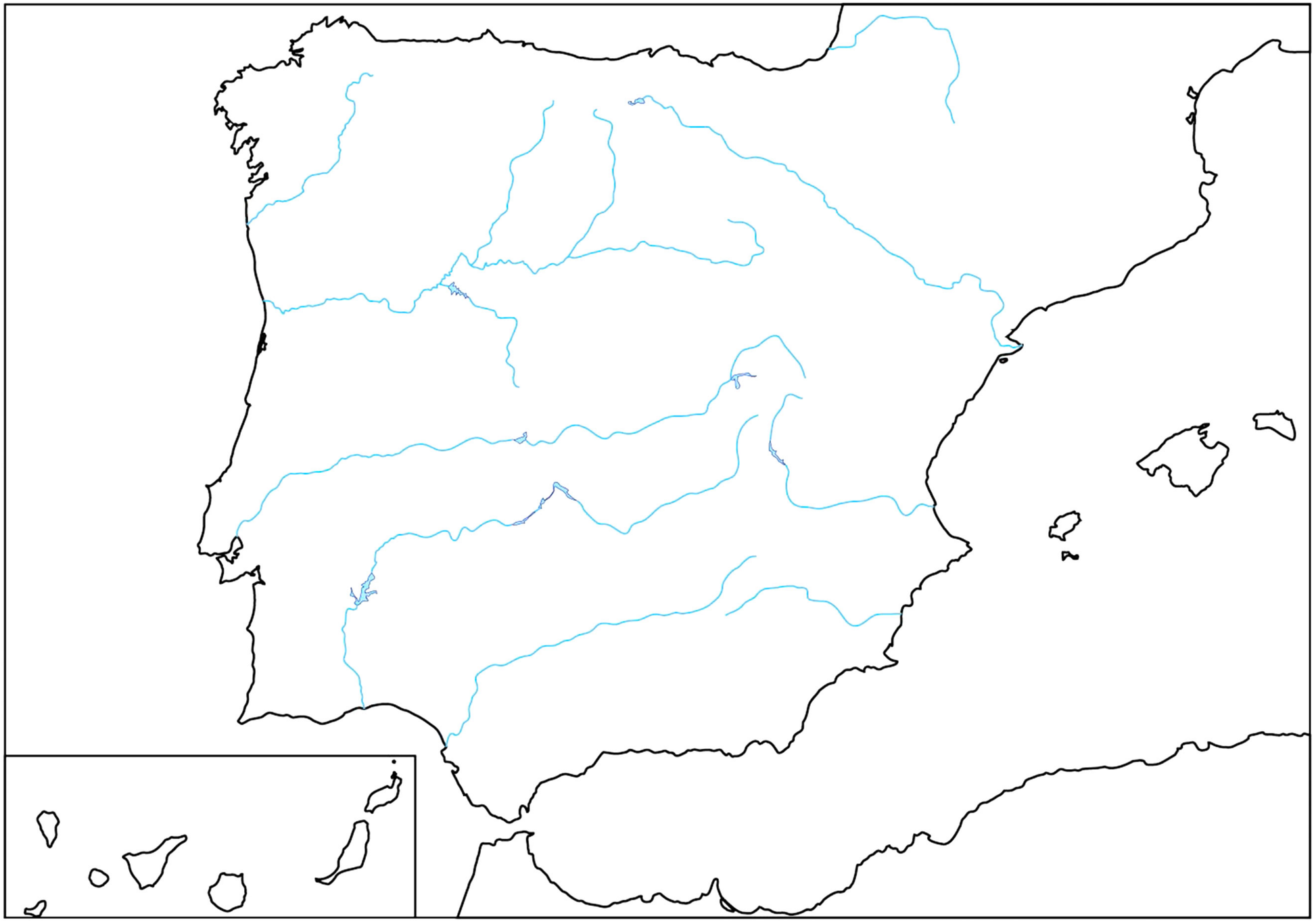