EL DOBLE

Observa el número de caballeros que se indica en la tabla y calcula el número de piernas que tendrá cada caballero.

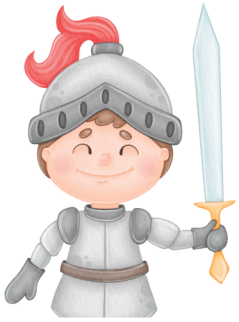	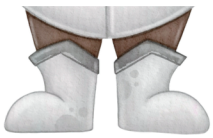
1	
2	
3	
4	
5	
6	
7	
8	

@ensenarparacambiar

LA MITAD

Observa el número de piernas que se indica en la tabla y calcula el número de caballeros que tendrá dicho número de piernas.

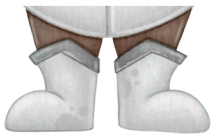	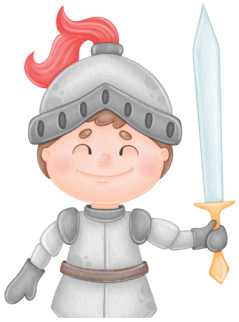
2	
4	
6	
8	
10	
12	
14	
16	

1	2
2	4
3	6
4	8
5	10
6	12
7	14
8	16

@ensenarparacambiar