MI CUADERNO DE MATEMÁTICAS I

Cuaderno para atender a la diversidad y a las diferencias individuales

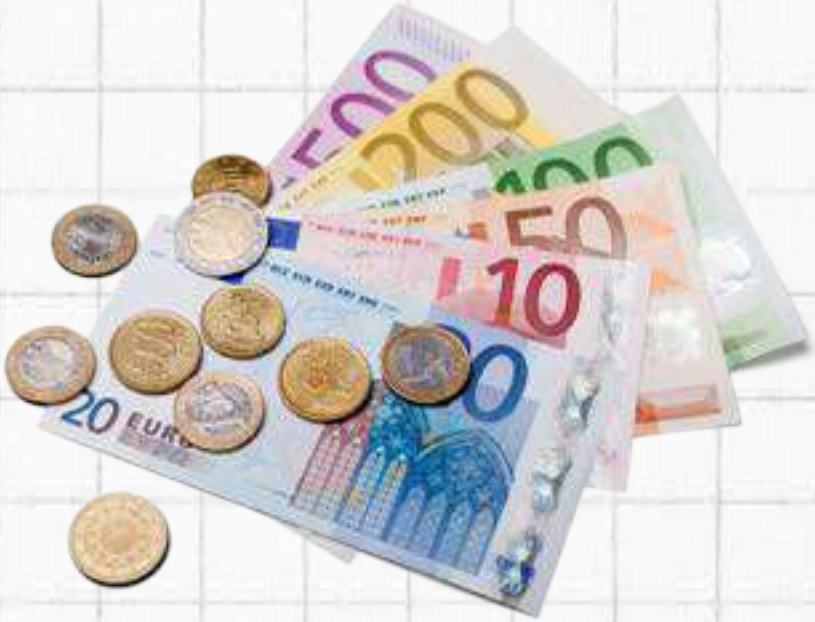

MI DINERO Y YO

Cuaderno de:

@miprimerbabiazul @lolagalanpt

MI CUADERNO DE MATEMÁTICAS I

Este cuaderno nace con el objetivo de que cada alumno y alumna aprenda a su ritmo, disfrutando del camino y sintiéndose capaz de todo. Porque en la diversidad está la verdadera riqueza del aula.

Un material diseñado con mimo para facilitar el aprendizaje de las matemáticas básicas.

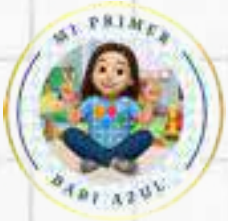

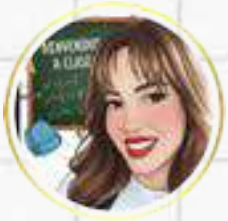

MAESTRAS:
LOLA GALÁN Y ALBA GONZÁLEZ

CONOCEMOS LOS EUROS

1. CONOZCO MIS MONEDAS Y BILLETES

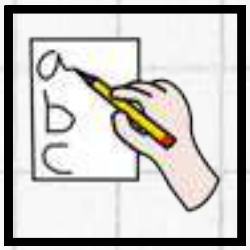

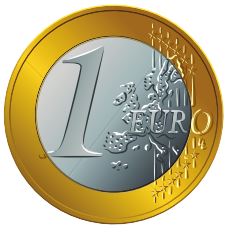

Un euro

Un euro

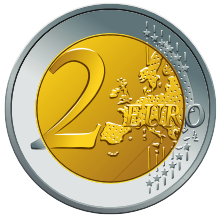

Dos euros

Dos euros

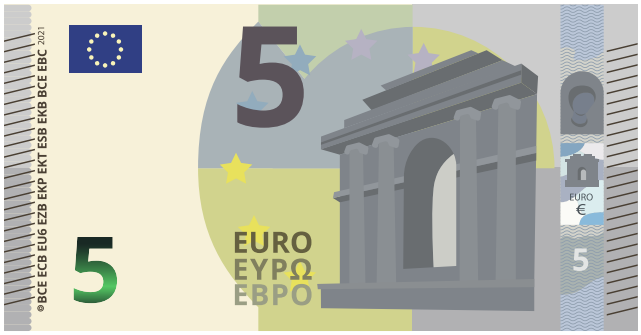

Cinco euros

Cinco euros

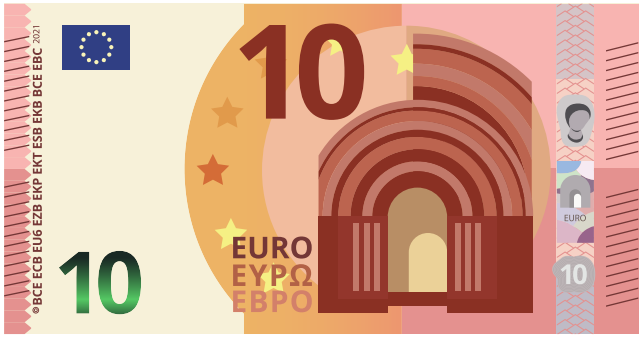

Diez euros

Diez euros

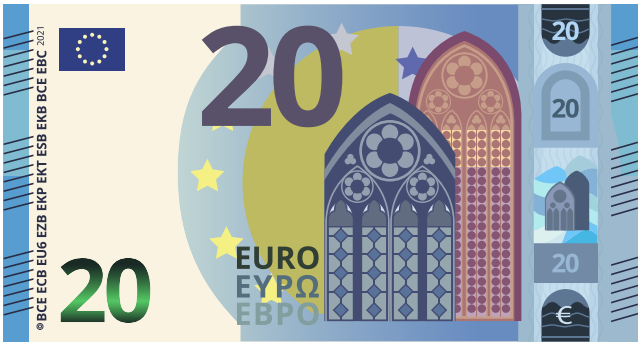

Veinte euros

Veinte euros

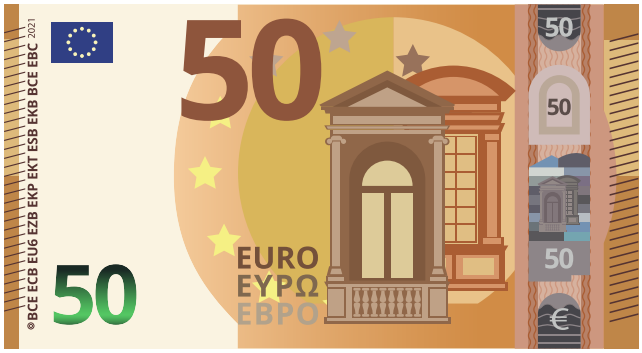

Cincuenta euros

Cincuenta euros

1. CONOZCO MIS MONEDAS Y BILLETES

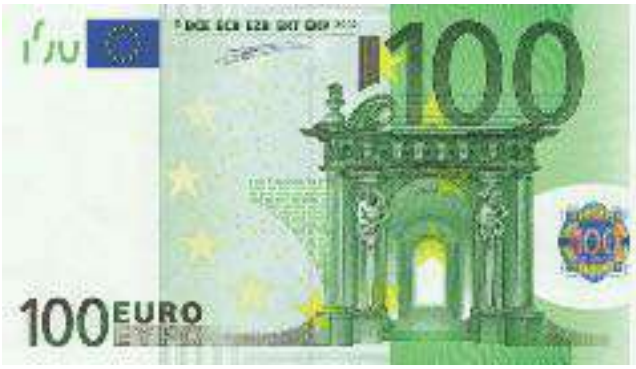

Cien euros

Cien euros

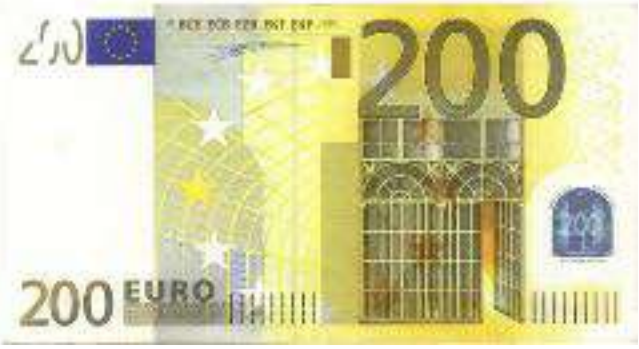

Doscientos euros

Doscientos euros

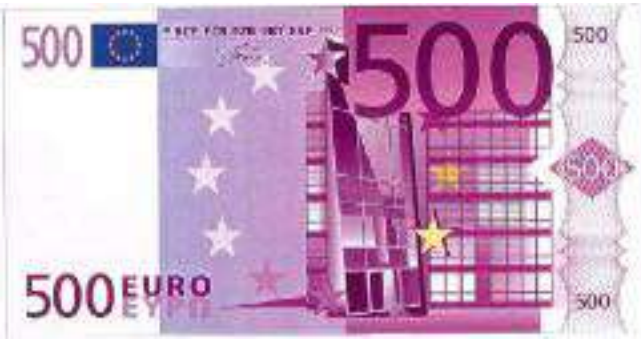

Quinientos euros

Quinientos euros

@miprimerbabiazul @lolagalanpt

2.

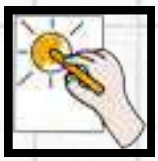

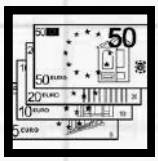

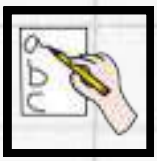

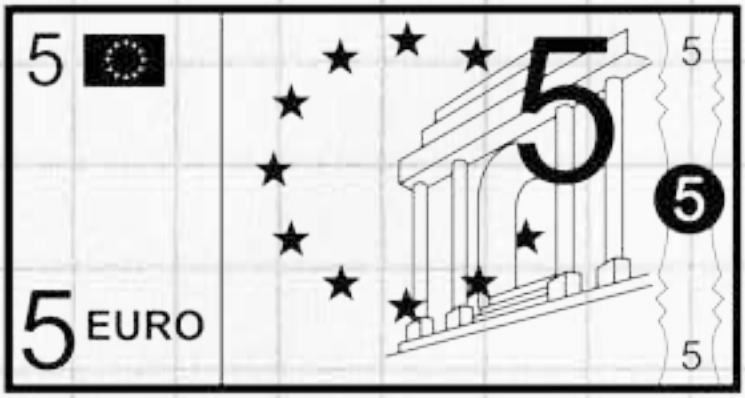

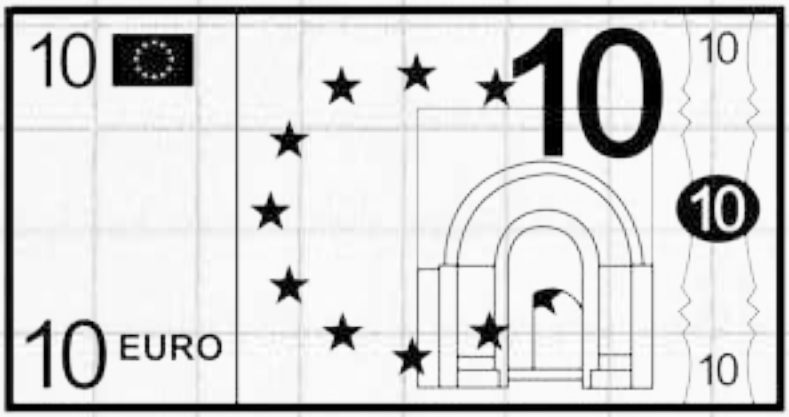

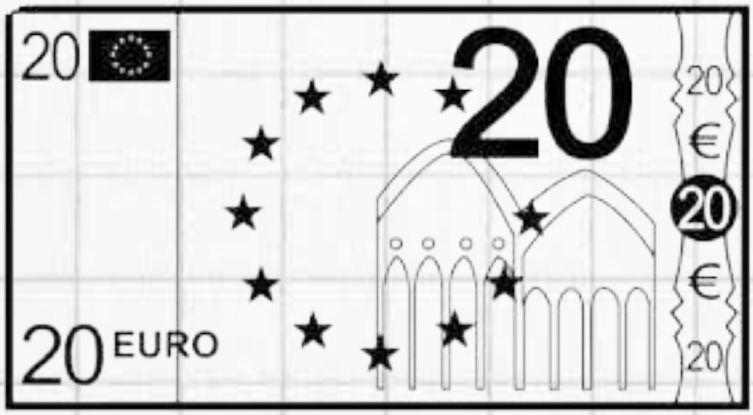

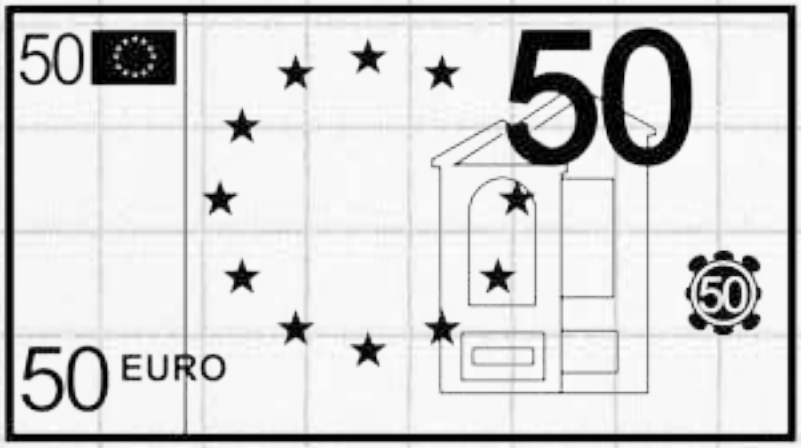

COLOREA LOS BILLETES DE SU COLOR REAL Y ESCRIBE CÓMO SE NOMBRAN

@miprimerbabiazul @lolagalanpt

2.

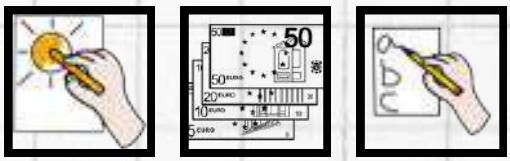

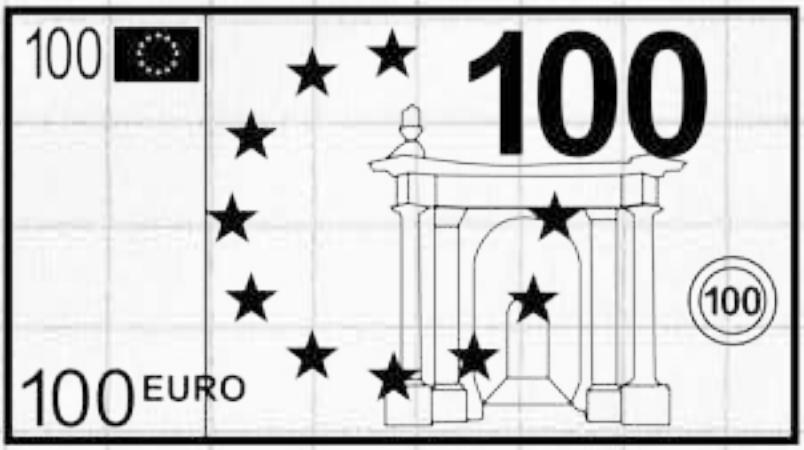

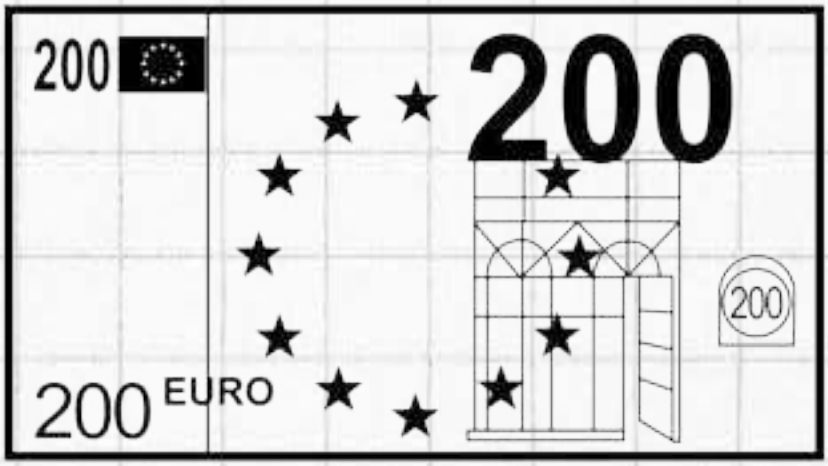

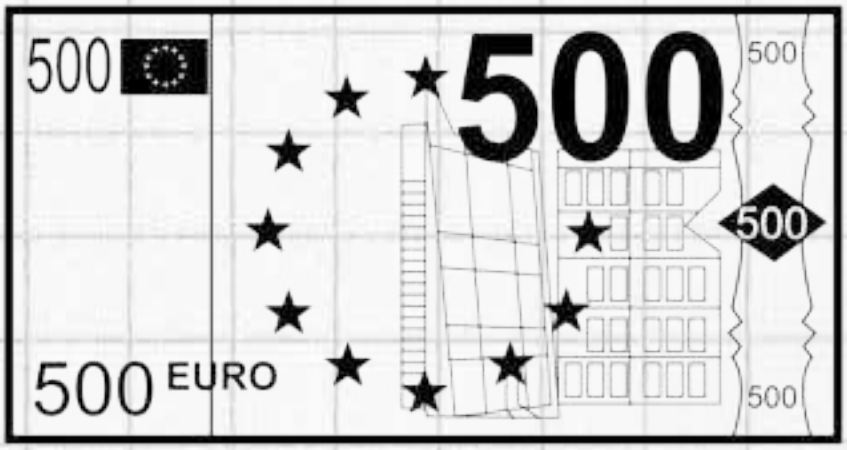

COLOREA LOS BILLETES DE SU COLOR REAL Y ESCRIBE CÓMO SE NOMBRAN

@miprimerbabiazul @lolagalanpt

3.

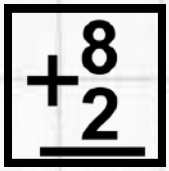

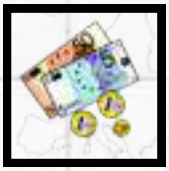

SUMAR EUROS

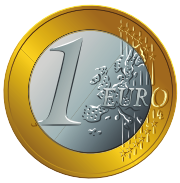 + 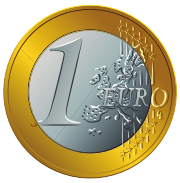 =

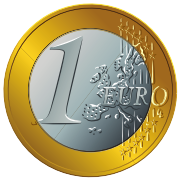 + 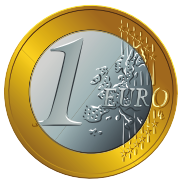 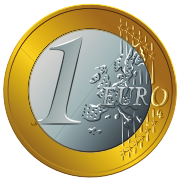 =

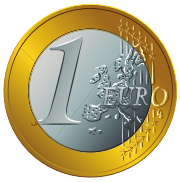 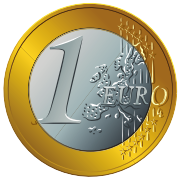 + 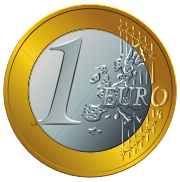 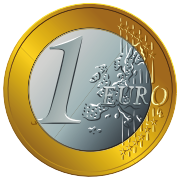 =

SUMAR EUROS

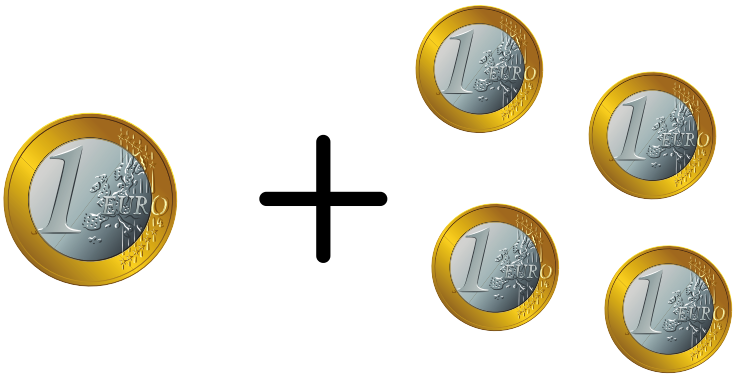

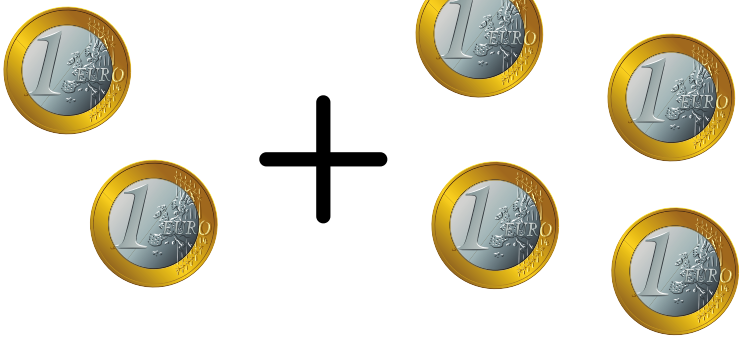

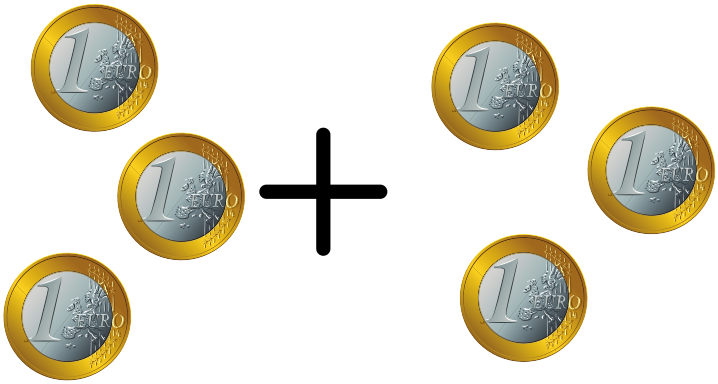

SUMAR EUROS

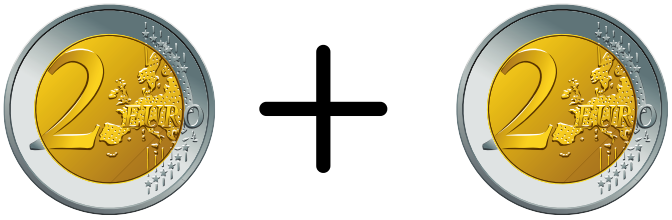

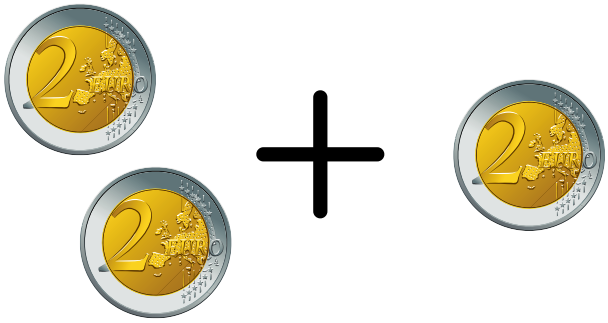

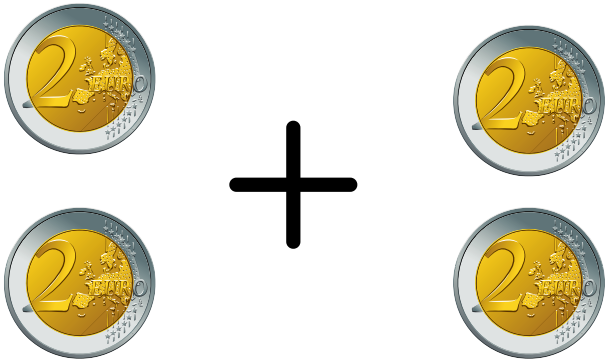

SUMAR EUROS

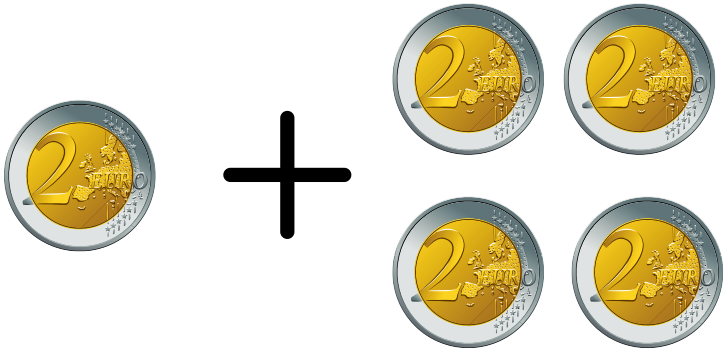

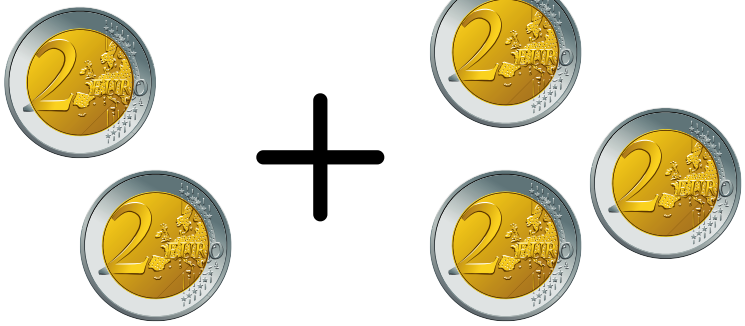

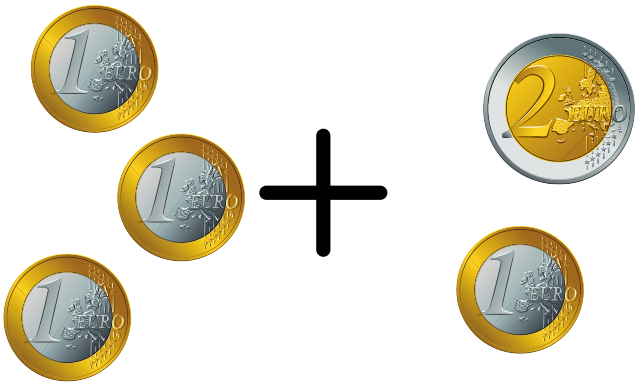

SUMAR EUROS

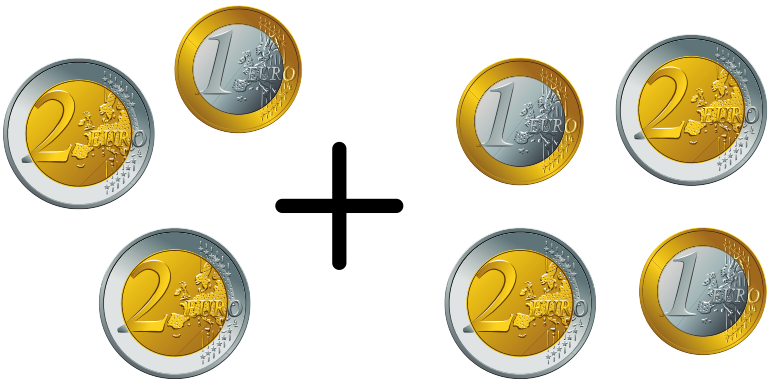

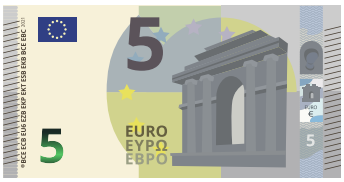

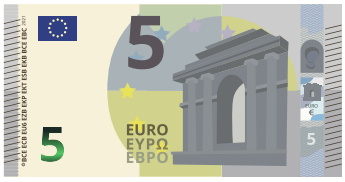

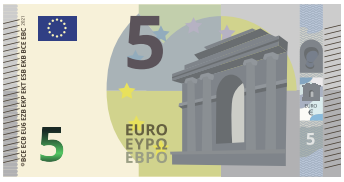

SUMAR EUROS

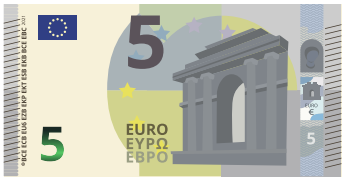

+

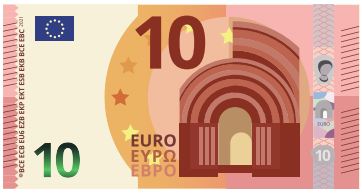

=

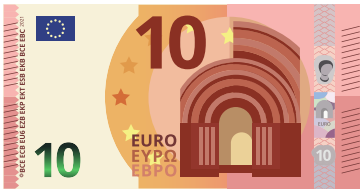

+

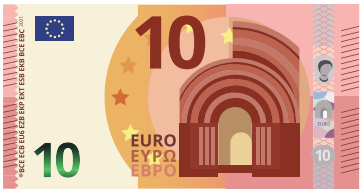

=

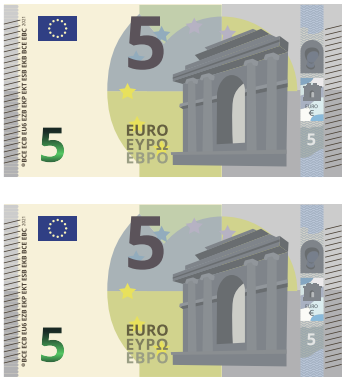

+

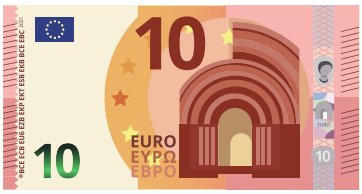

=

@miprimerbabiazul @lolagalanpt

SUMAR EUROS

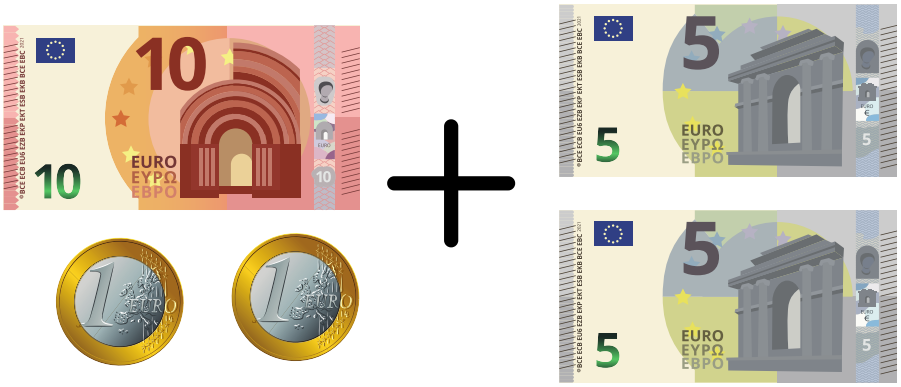
10

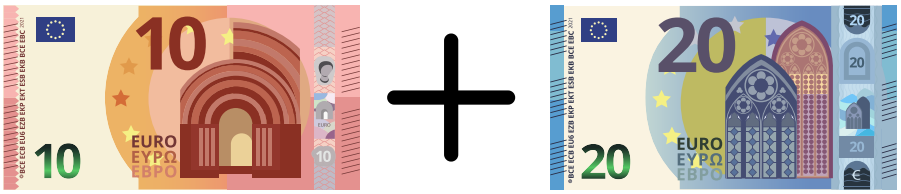

10
EURO
EYPΩ
EBPO
5
5
EURO
EYPΩ
EBPO
5
5
EURO
EYPΩ
EBPO

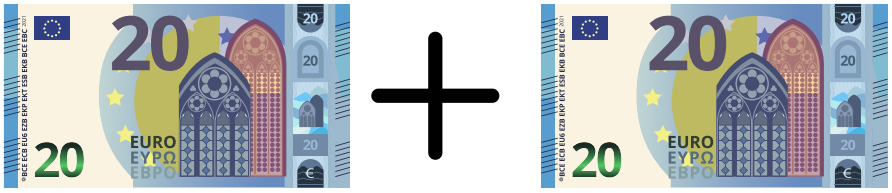

10
10
EURO
EYPΩ
EBPO
20
20
EURO
EYPΩ
EBPO

20
20
EURO
EYPΩ
EBPO
20
20
EURO
EYPΩ
EBPO

SUMAR EUROS

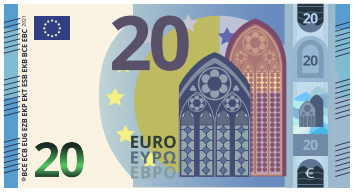
20
20
EURO
EYPΩ
EBPO

+

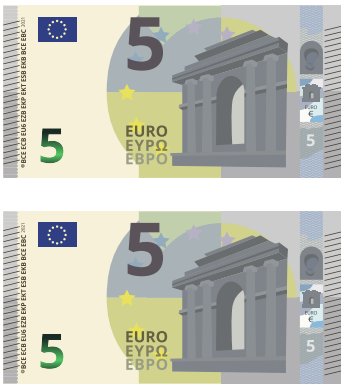
5
5
EURO
EYPΩ
EBPO
5
5
EURO
EYPΩ
EBPO

=

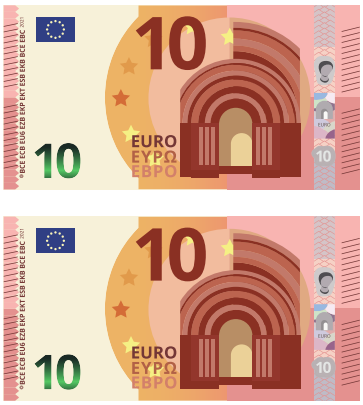
10
10
EURO
EYPΩ
EBPO
10
10
EURO
EYPΩ
EBPO

+

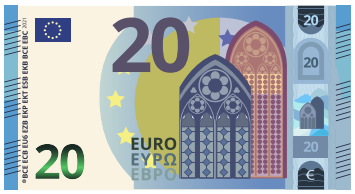
20
20
EURO
EYPΩ
EBPO

=

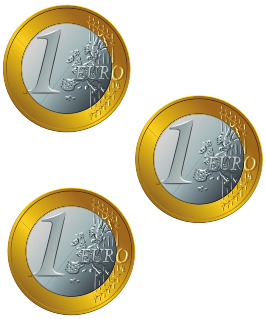

+

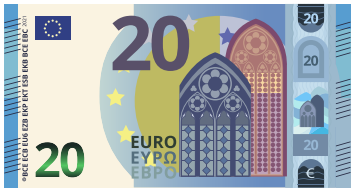
20
20
EURO
EYPΩ
EBPO

=

SUMAR EUROS

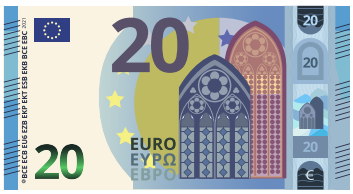

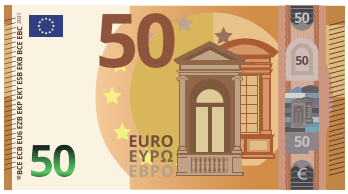

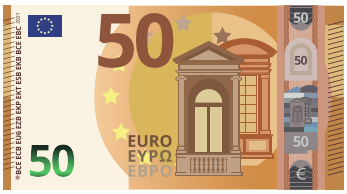

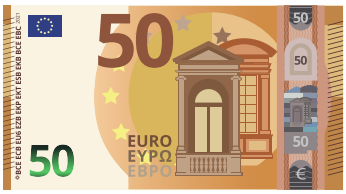

20
EURO
EYPΩ
EBPO

+

50
EURO
EYPΩ
EBPO

=

50
EURO
EYPΩ
EBPO

+

50
EURO
EYPΩ
EBPO

=

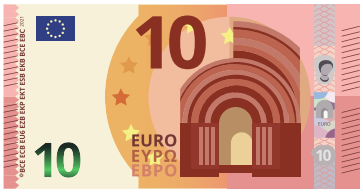
10
EURO
EYPΩ
EBPO

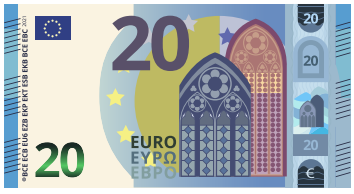
20
EURO
EYPΩ
EBPO

+

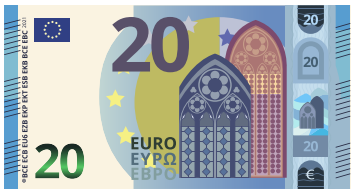
20

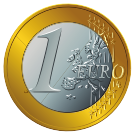

EURO
EYPΩ
EBPO

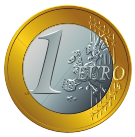

=

SUMAR EUROS

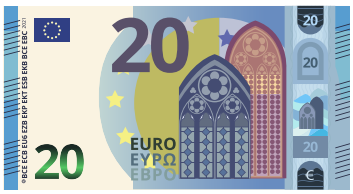
20
20
EURO

+

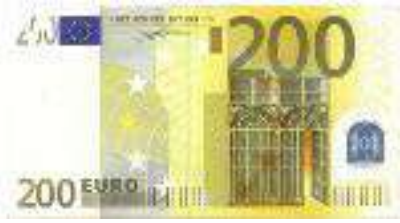

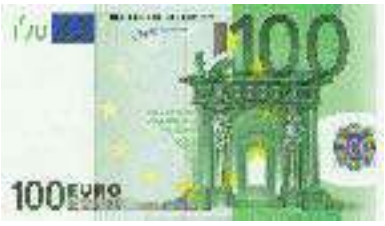

200
200 EURO

=

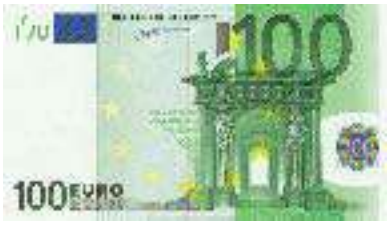

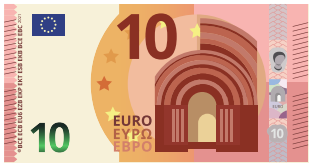

100
100 EURO

+

100
100 EURO

=

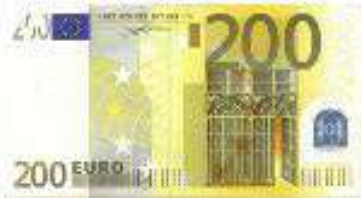

10
10
EURO

200
200 EURO

+

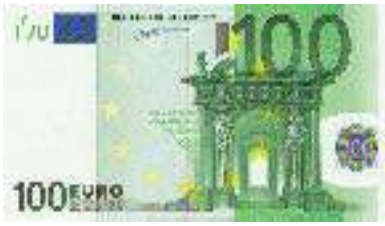

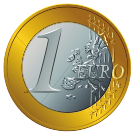

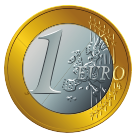

100
100 EURO

=

SUMAR EUROS

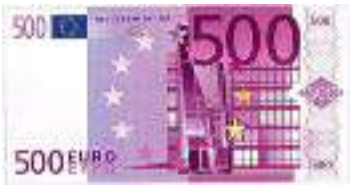

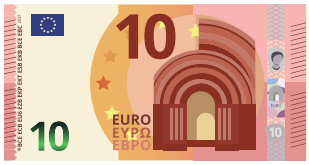

500
500
500 EURO

10
10
EURO
EYPΩ
EBPO

+

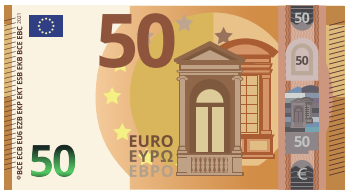
50
50
EURO
EYPΩ
EBPO

=

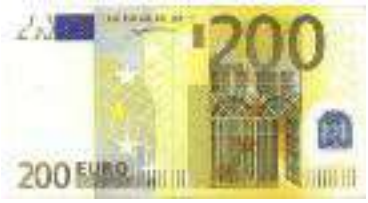

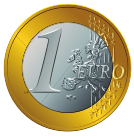

200
200 EURO

1
EURO

+

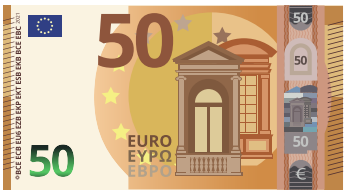
50
50
EURO
EYPΩ
EBPO

=

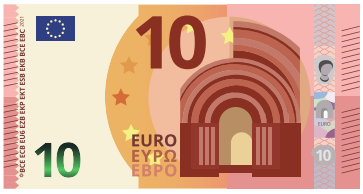
10
10
EURO
EYPΩ
EBPO

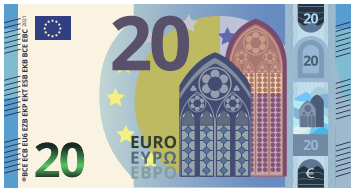
20
20
EURO

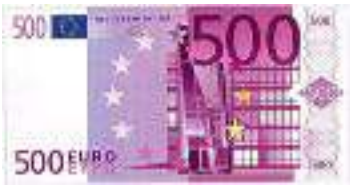

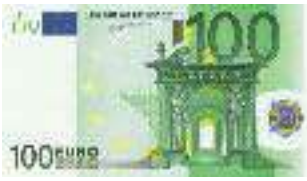

EYPΩ
EBPO

+

500
500
500 EURO

100
100 EURO

=

4. PRECIO JUSTO

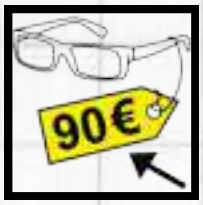

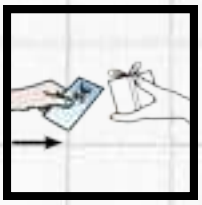

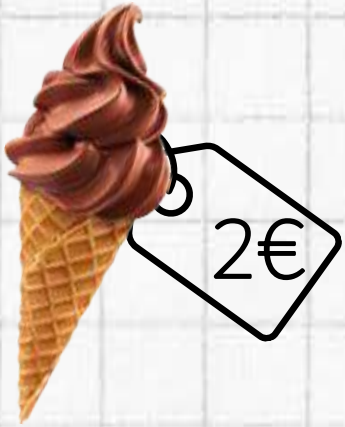

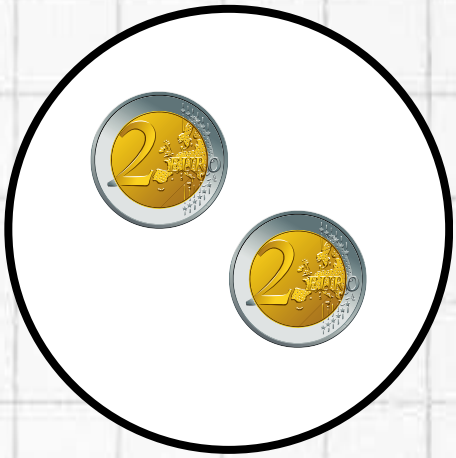

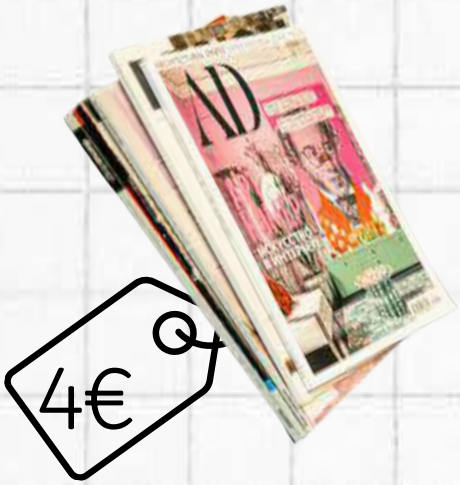

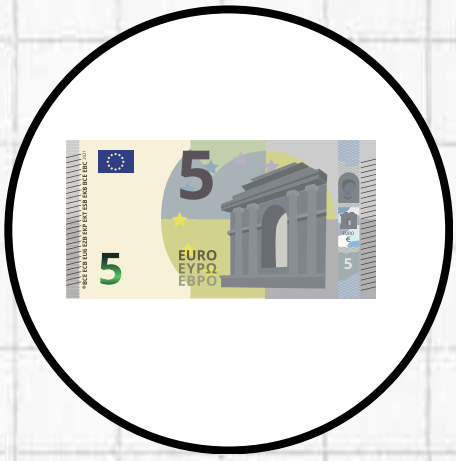

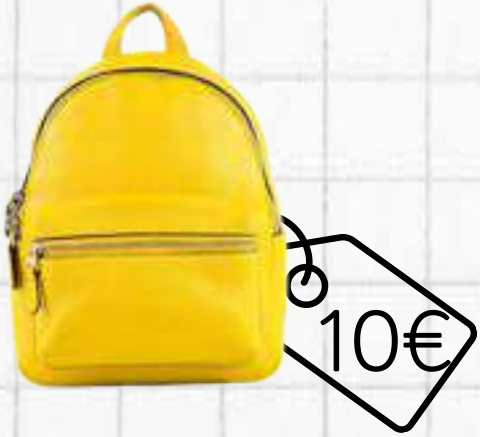

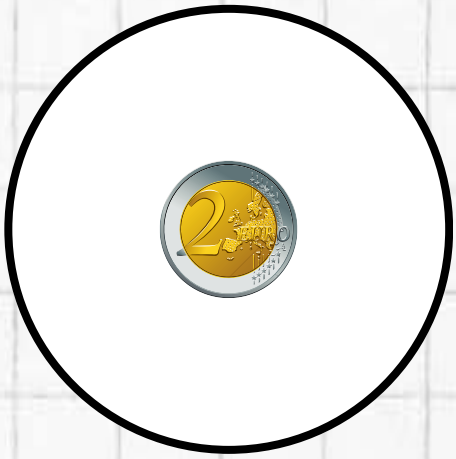

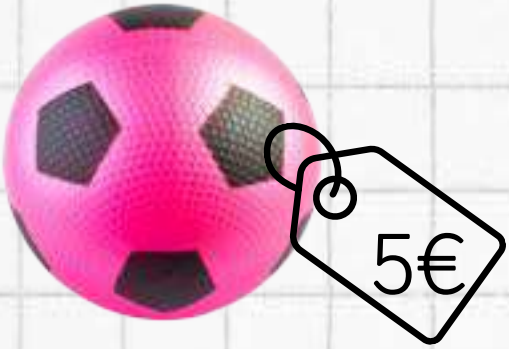

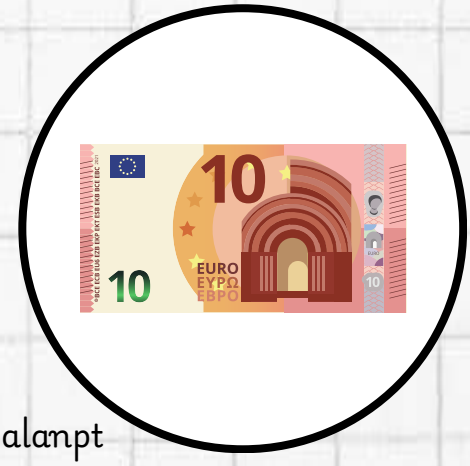

@miprimerbabiazul @lolagalanpt

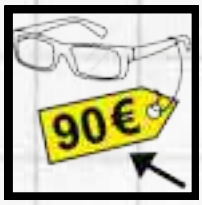

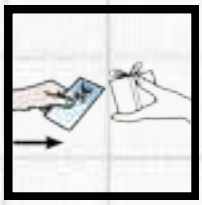

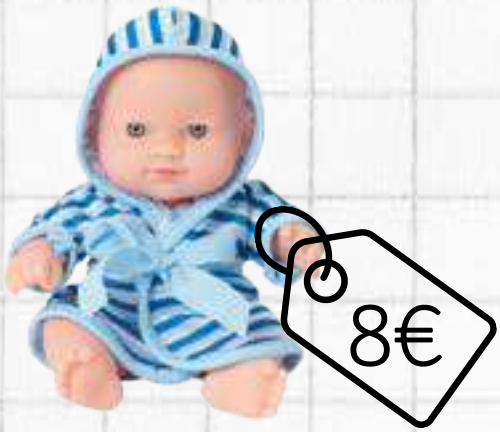

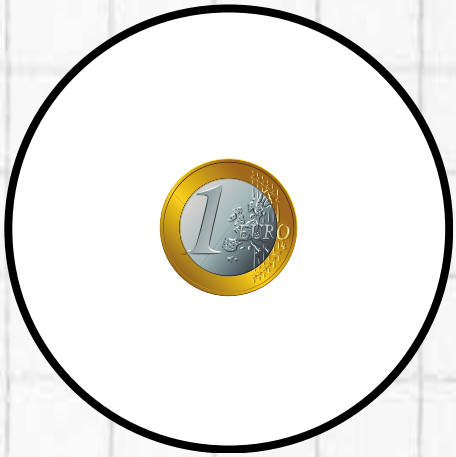

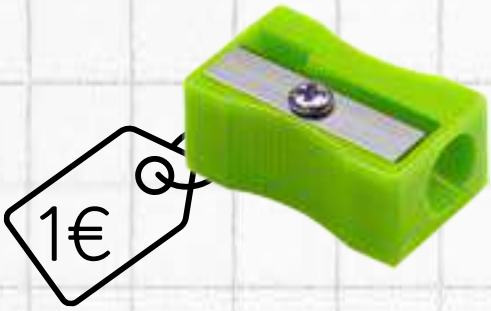

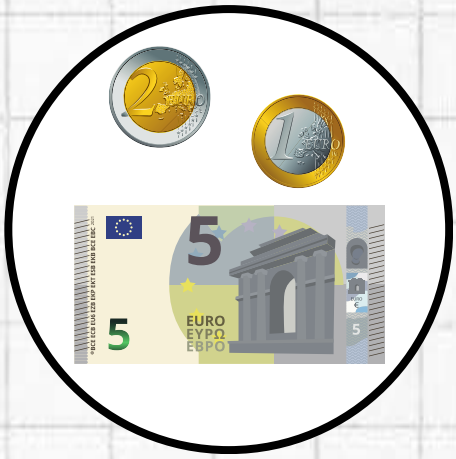

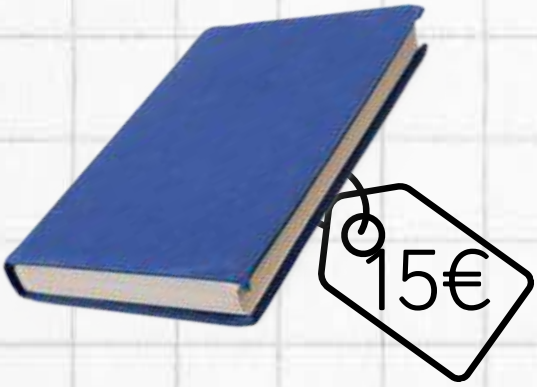

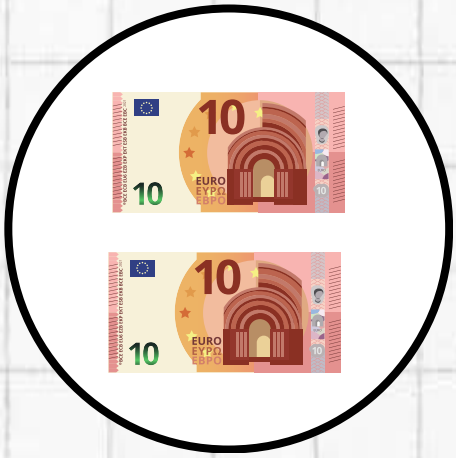

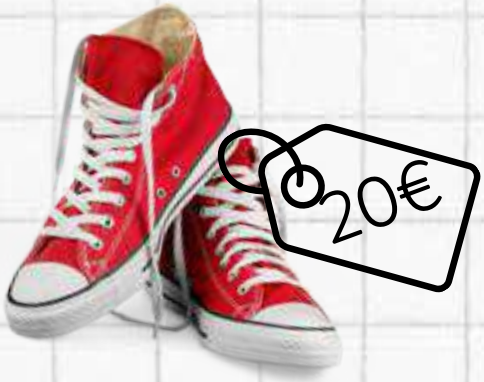

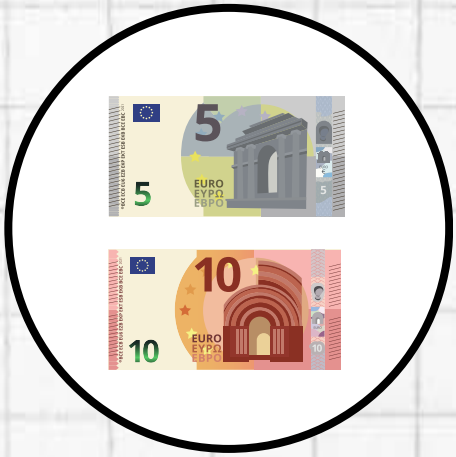

@miprimerbabiazul @lolagalanpt

5.

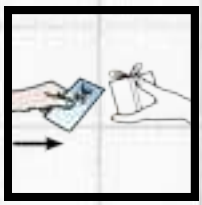

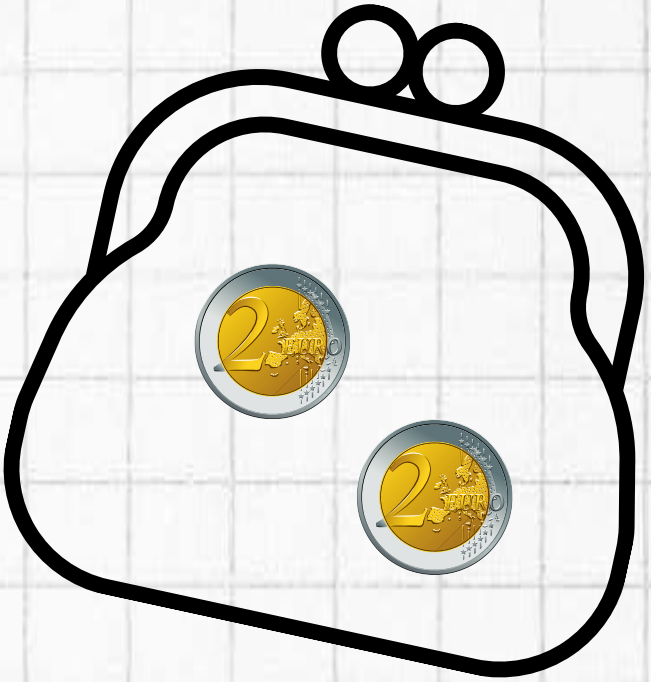

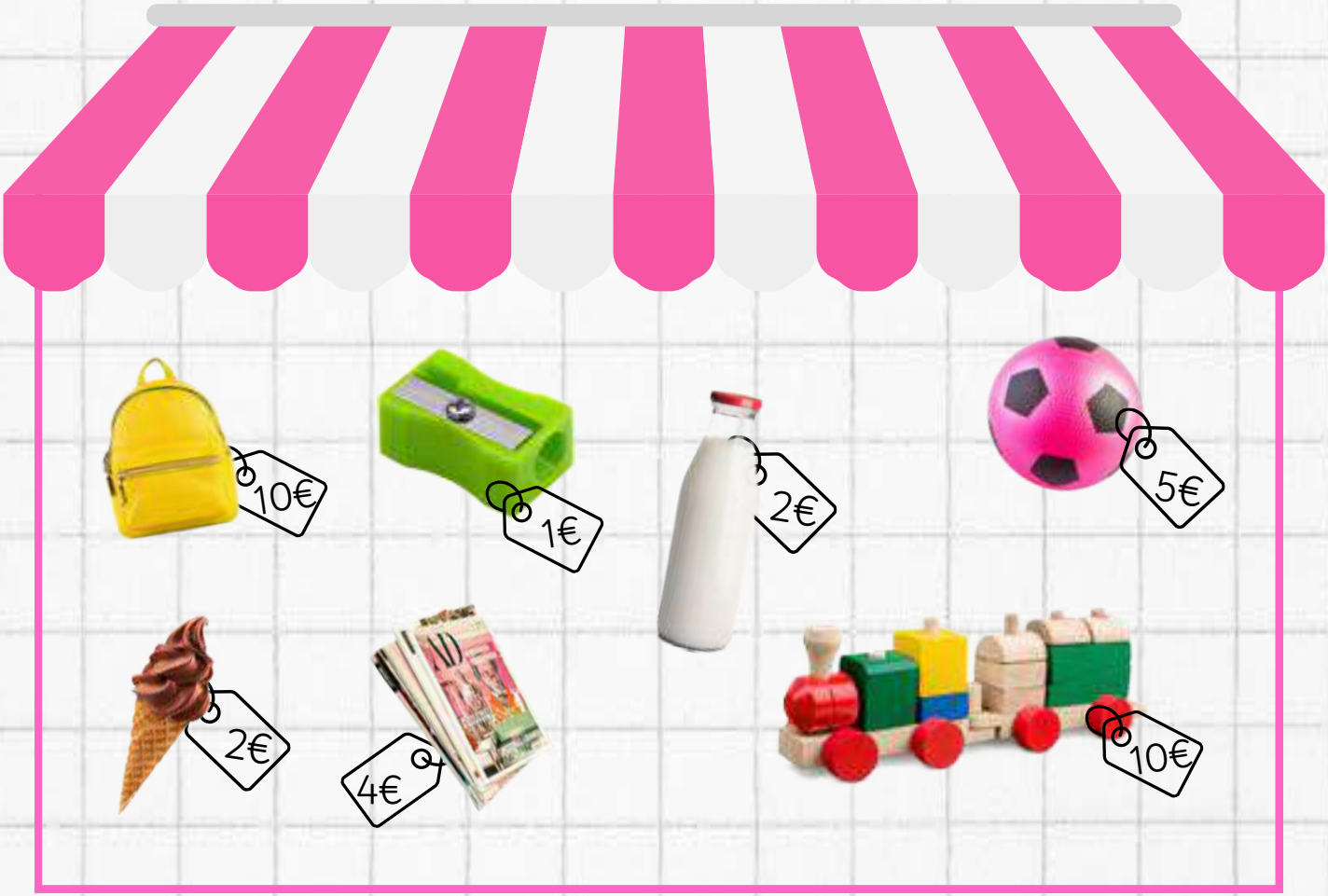

¡VOY A COMPRAR!

¿QUÉ PUEDO COMPRAR
CON 4€?
RODEALO

@miprimerbabiazul @lolagalanpt

¡VOY A COMPRAR!

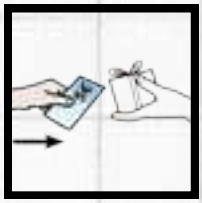

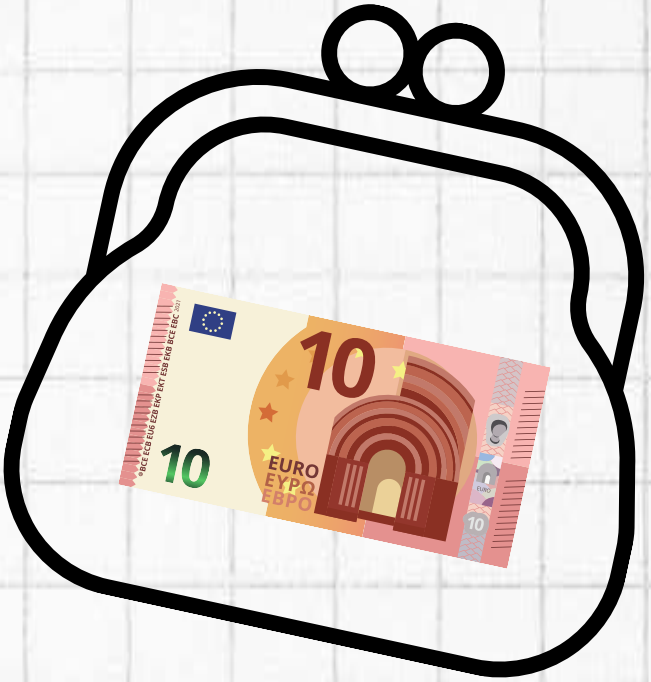

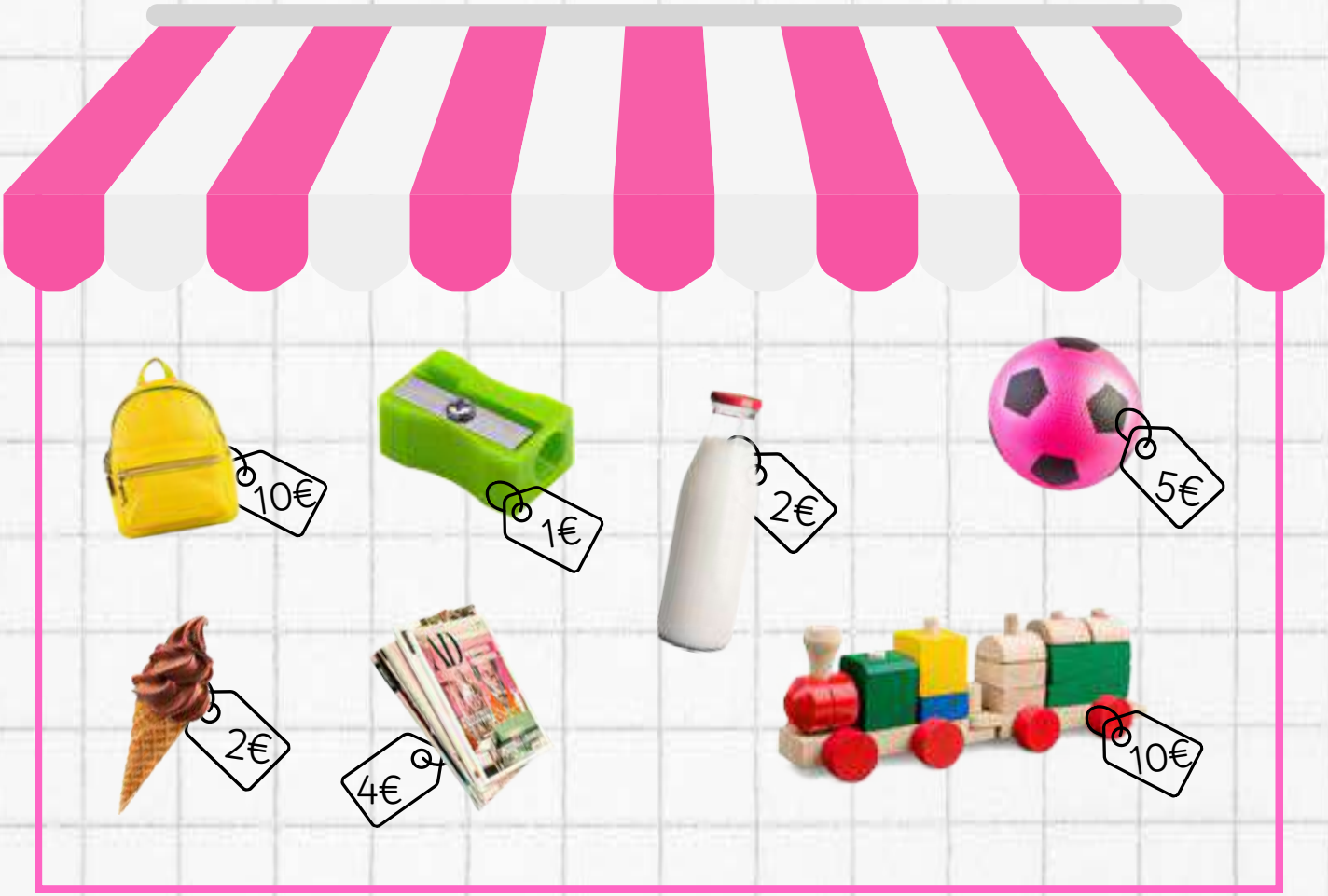

¿QUÉ PUEDO COMPRAR
CON 10€?
RODEALO

@miprimerbabiazul @lolagalanpt

¡VOY A COMPRAR!

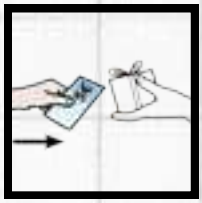

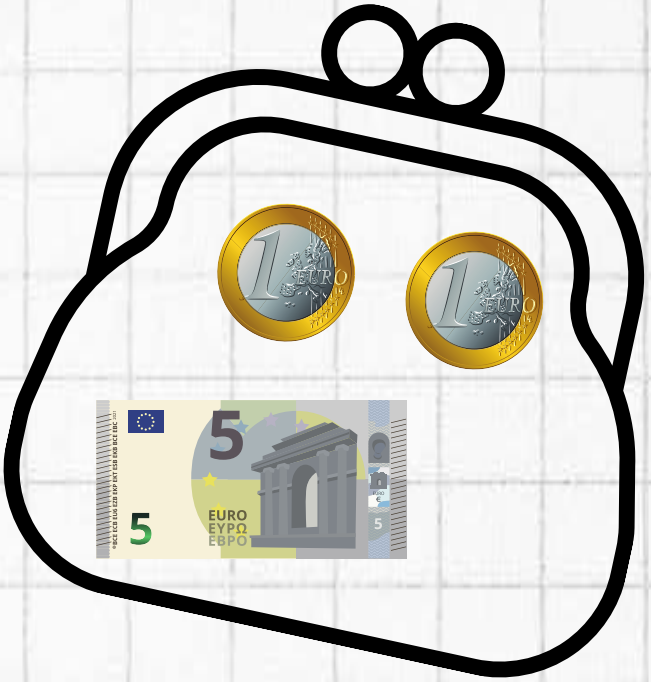

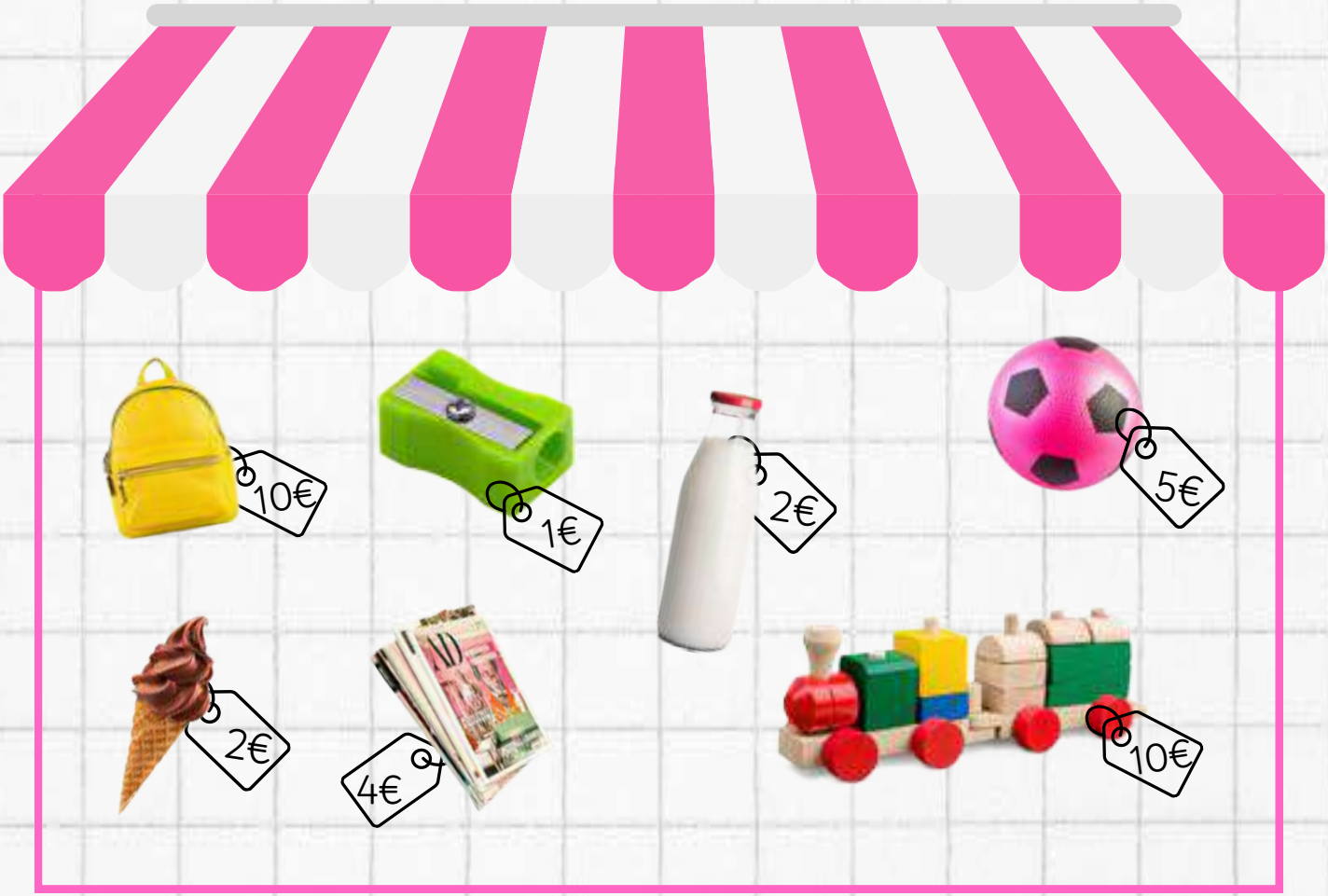

¿QUÉ PUEDO COMPRAR
CON 7€?
RODEALO

@miprimerbabiazul @lolagalanpt

6. RODEA QUE CUESTA MÁS

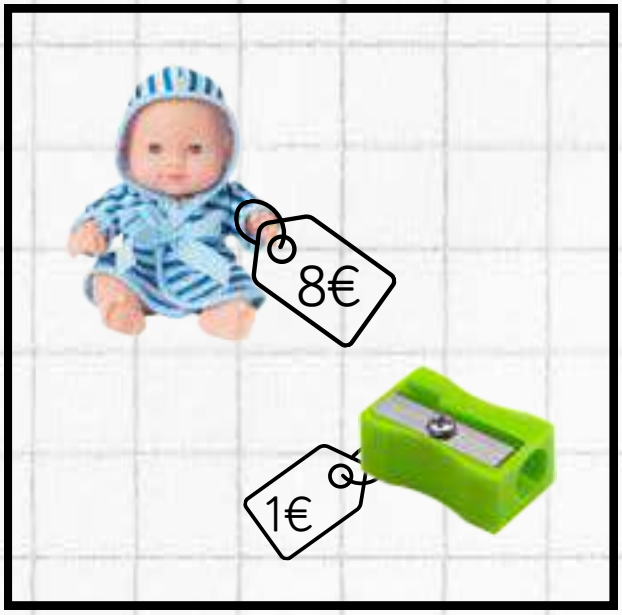

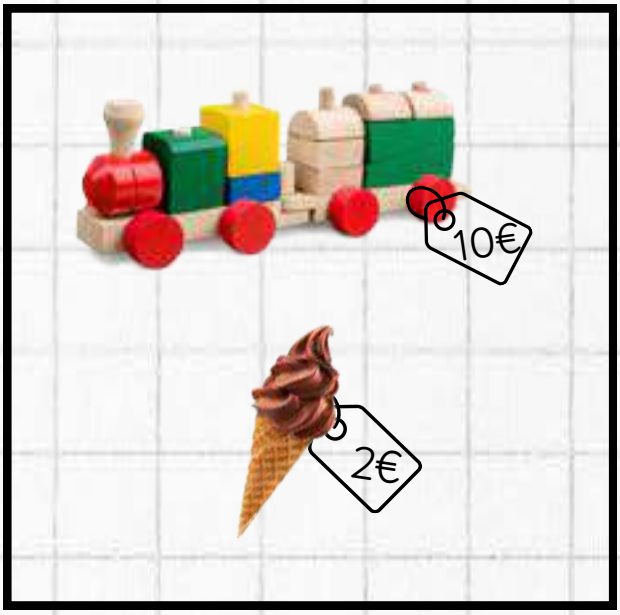

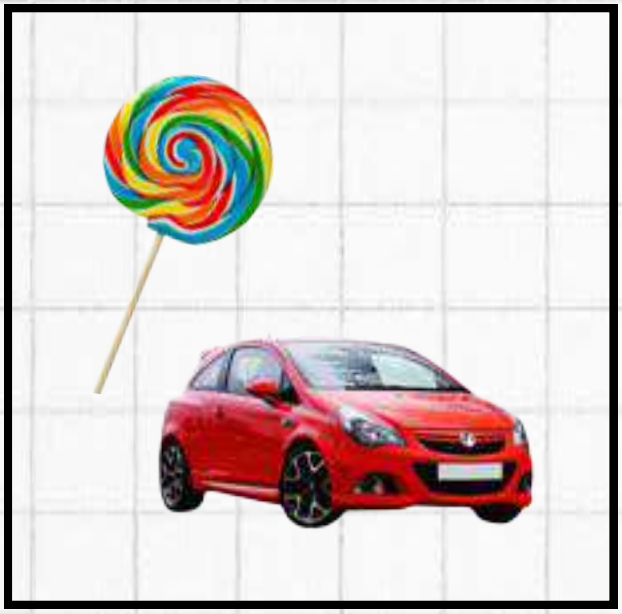

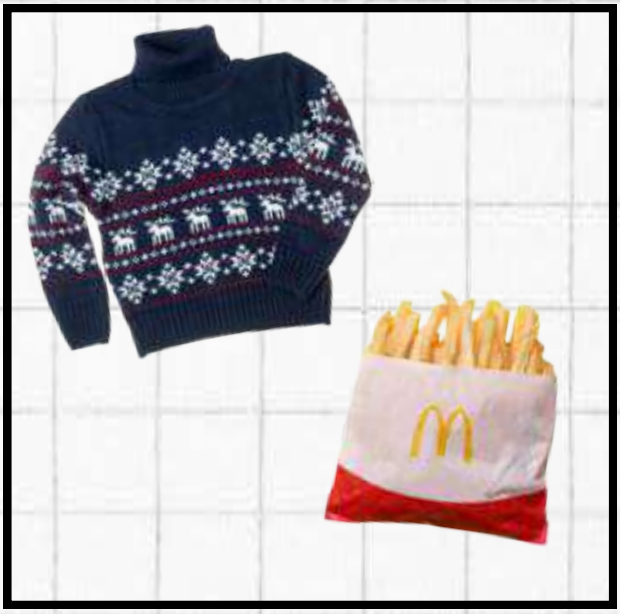

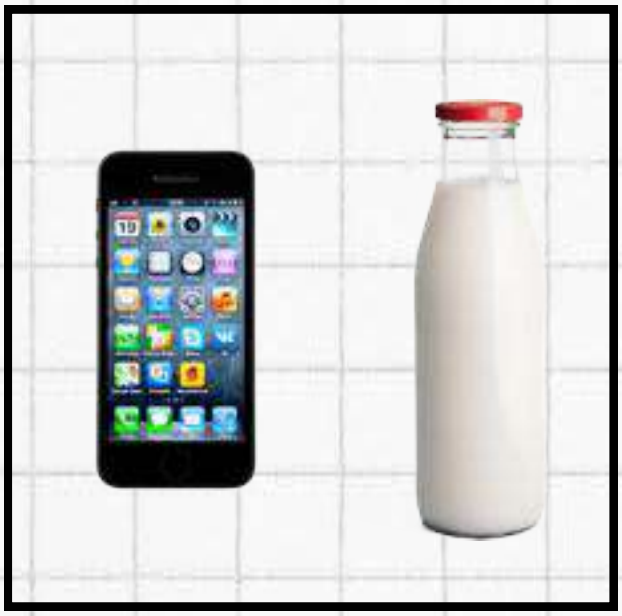

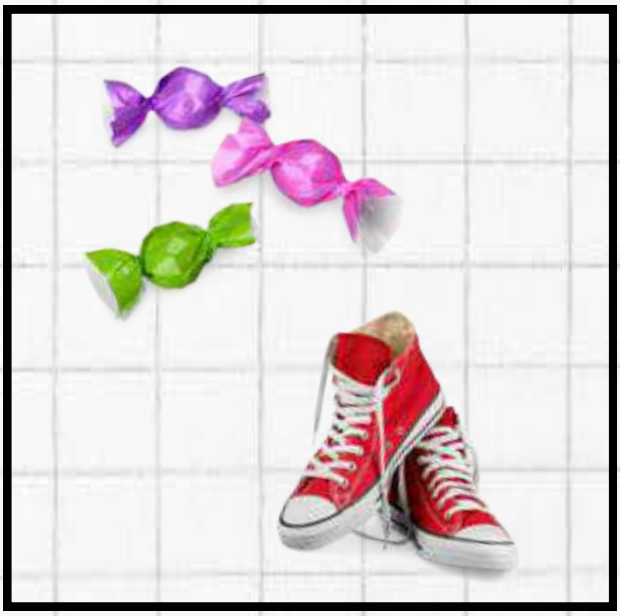

@miprimerbabiazul @lolagalampt

6. RODEA QUE CUESTA MENOS

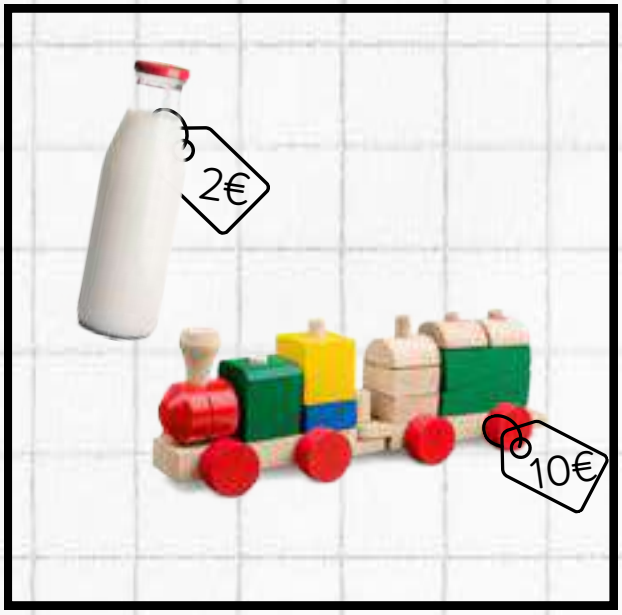

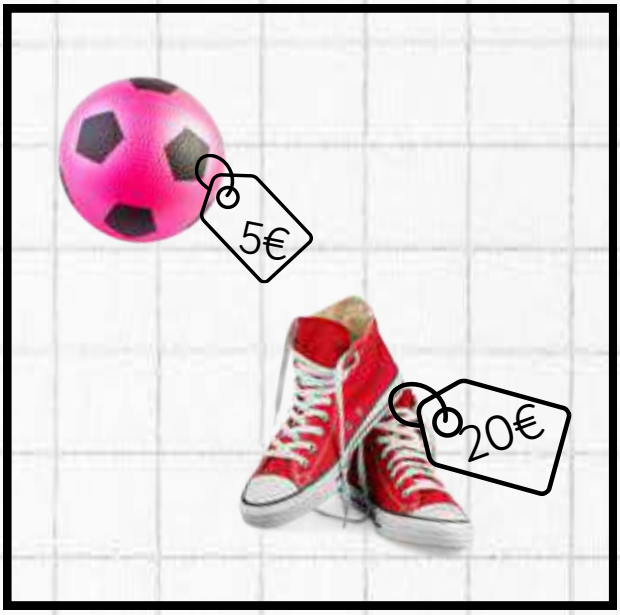

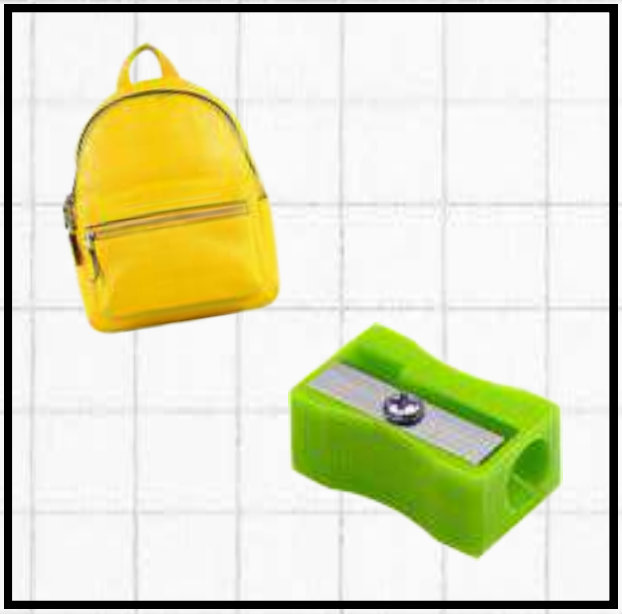

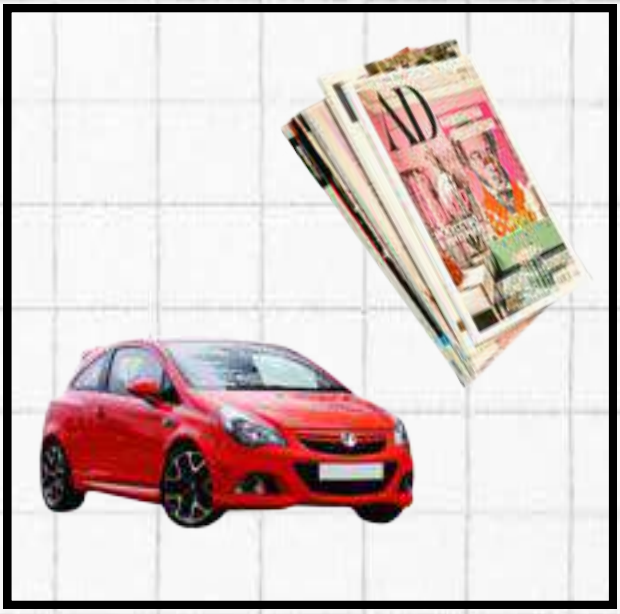

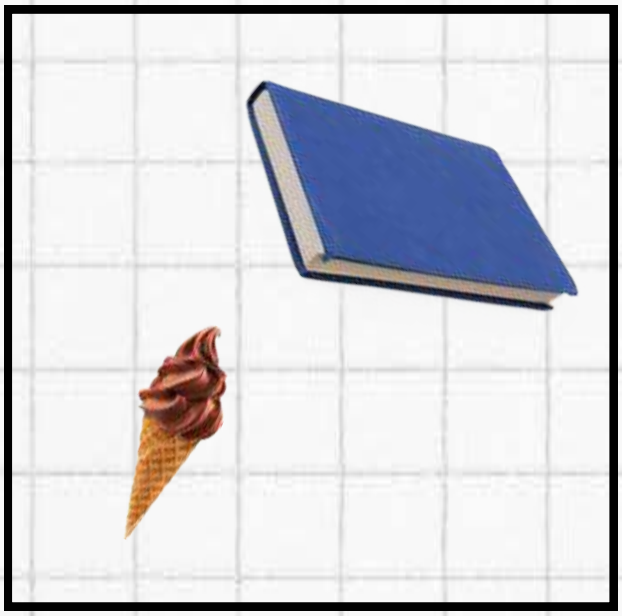

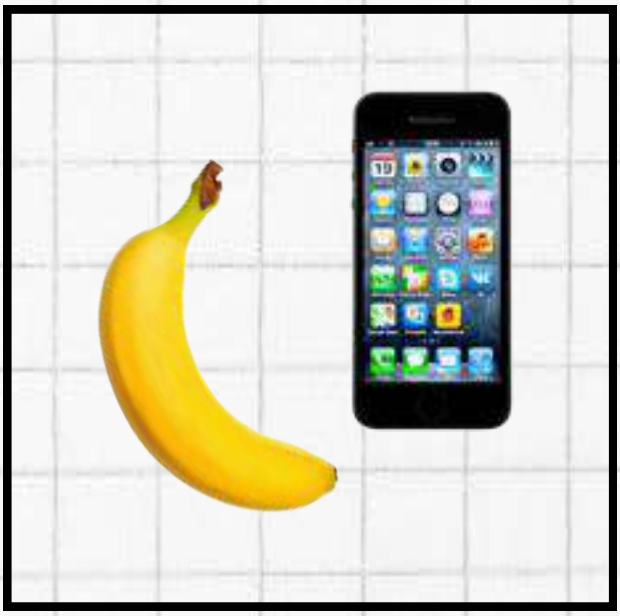

@miprimerbabiazul @lolagalampt

7.

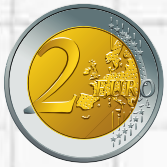

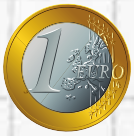

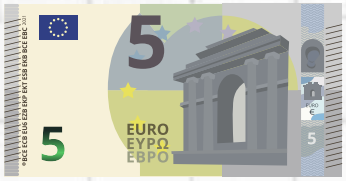

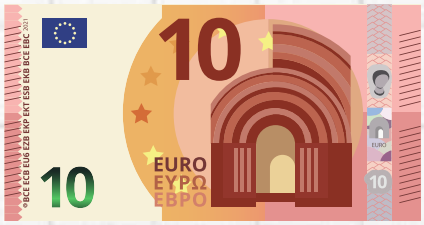

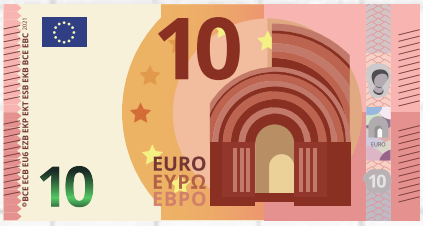

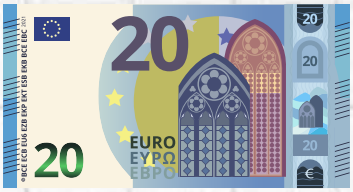

ORDENA DE MAYOR A MENOR, DIBUJALO

7.

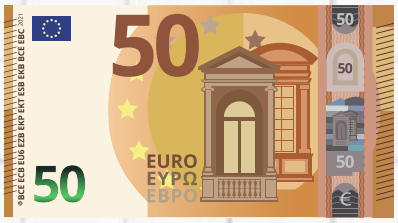

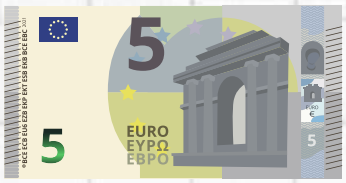

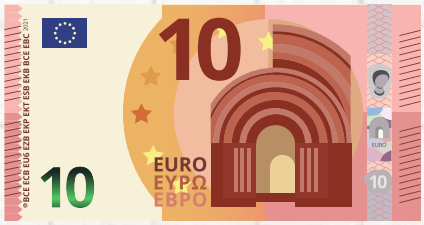

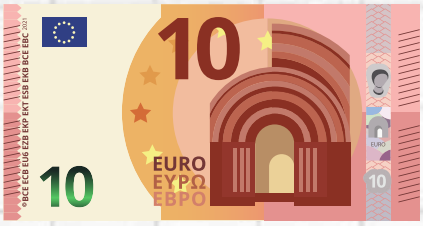

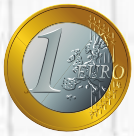

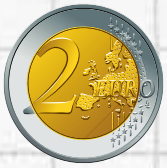

ORDENA DE MAYOR A MENOR, DIBUJALO

7.

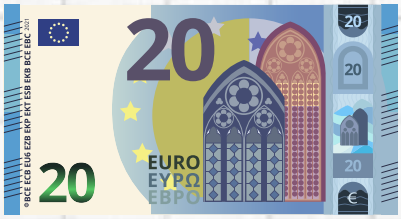

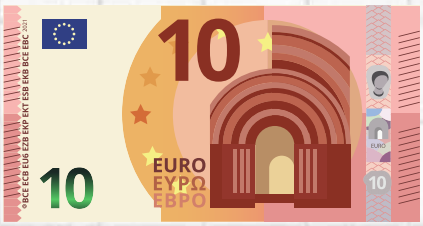

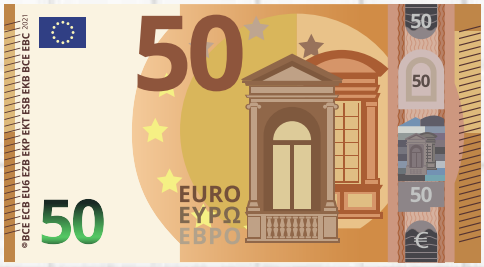

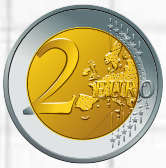

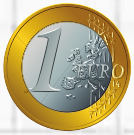

ORDENA DE MENOR A MAYOR, DIBUJALO

CONOCEMOS LOS CÉNTIMOS

1.

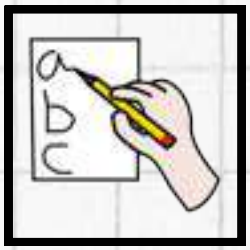

CONOZCO MIS CÉNTIMOS

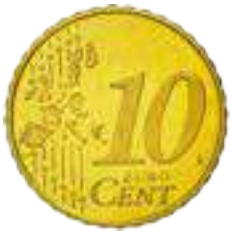

diez céntimos

diez céntimos

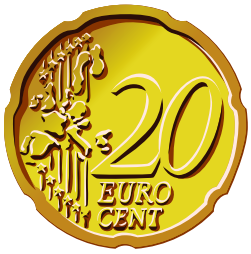

veinte céntimos

veinte céntimos

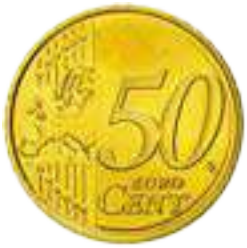

cincuenta céntimos

cincuenta céntimos

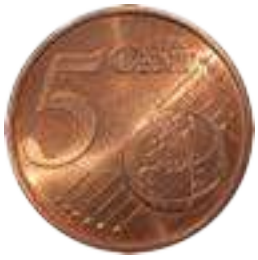

cinco céntimos

cinco céntimos

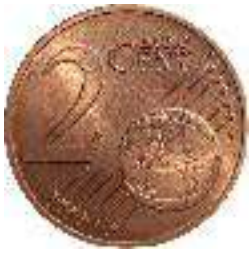

dos céntimos

dos céntimos

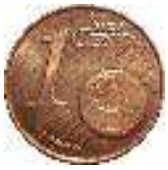

un céntimo

un céntimo

2.

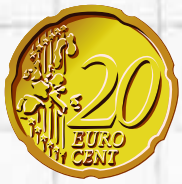

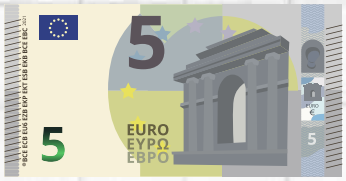

ORDENA DE MAYOR A MENOR, DIBUJALO

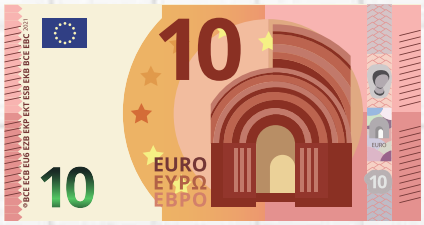

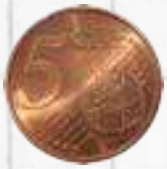

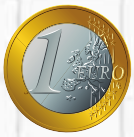

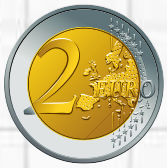

ORDENA DE MAYOR A MENOR, DIBUJALO

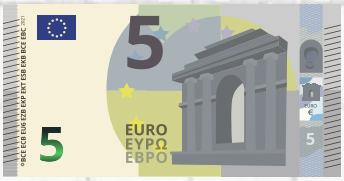

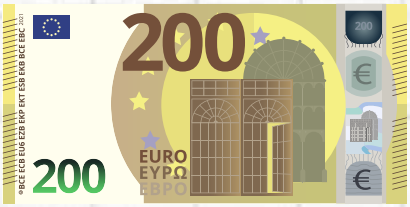

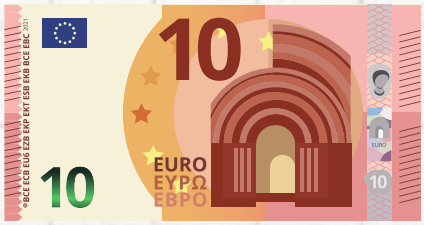

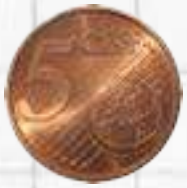

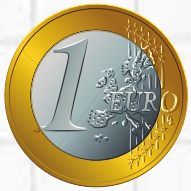

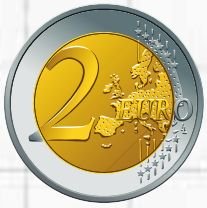

@miprimerbabiazul @lolagalanpt

ORDENA DE MAYOR A MENOR, DIBUJALO

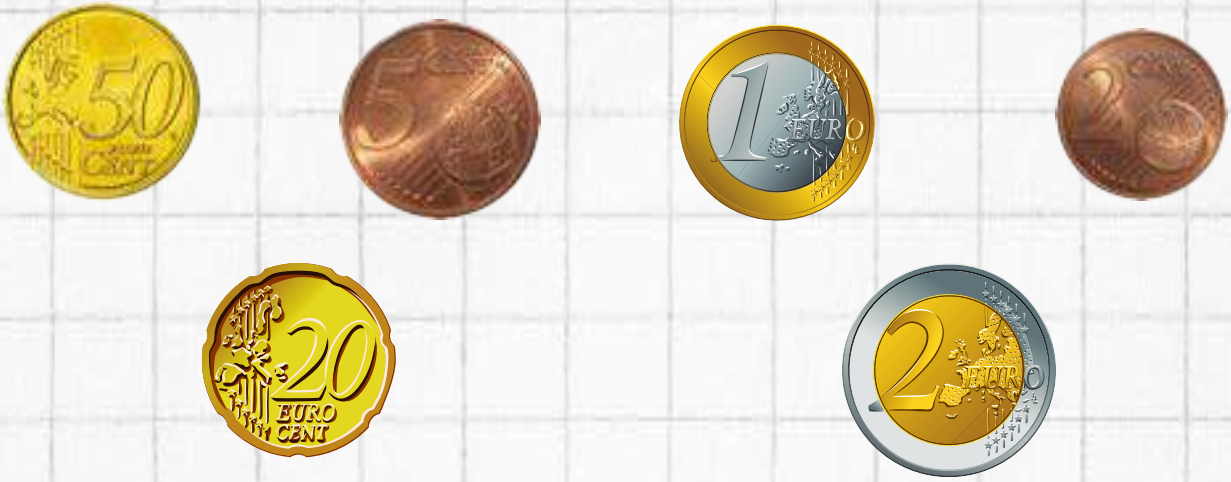

ORDENA DE MENOR A MAYOR, DIBUJALO

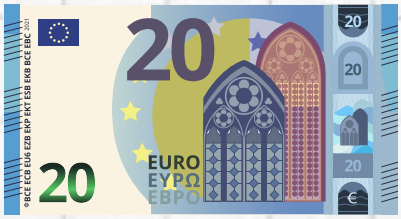

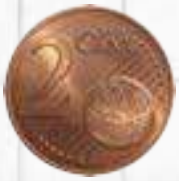

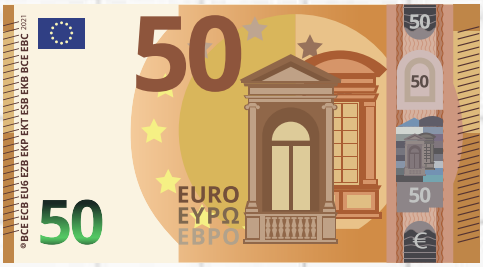

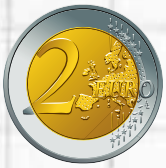

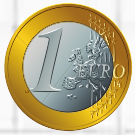

ORDENA DE MENOR A MAYOR, DIBUJALO

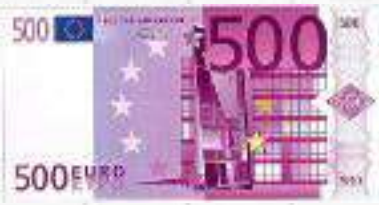

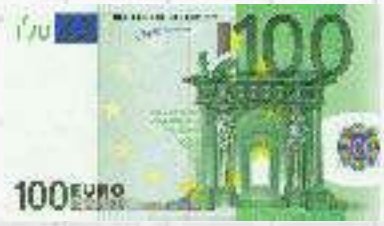

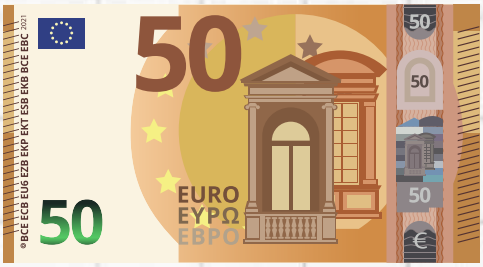

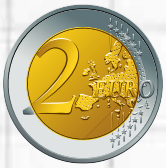

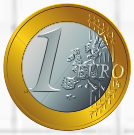

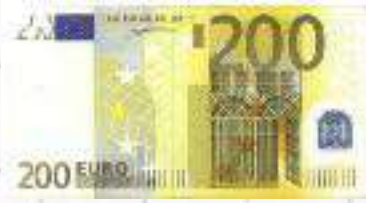

@miprimerbabiazul @lolagalanpt

ORDENA DE MENOR A MAYOR, DIBUJALO

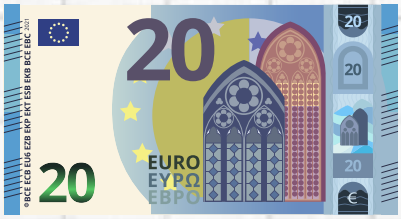

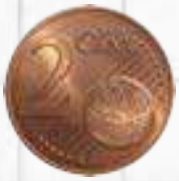

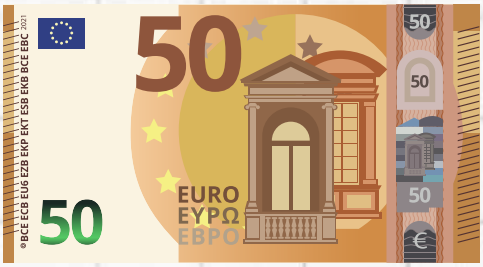

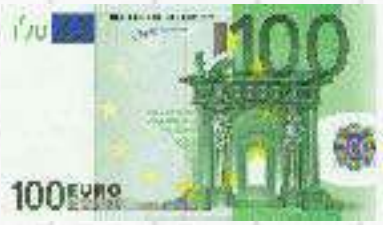

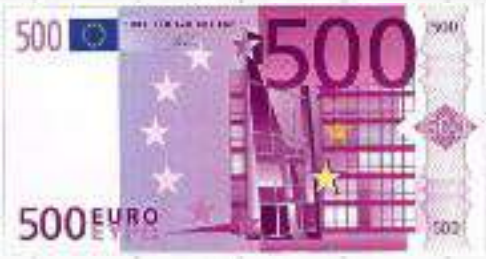

3.

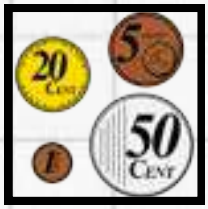

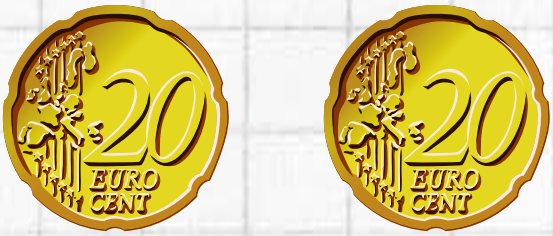

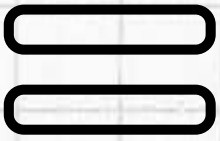

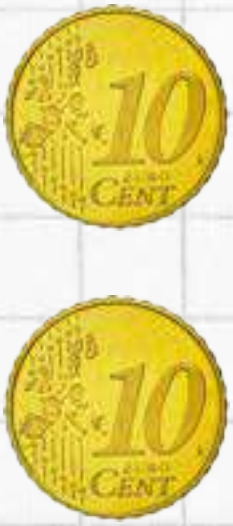

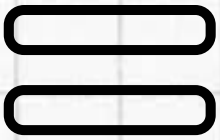

SUMAMOS CÉNTIMOS

SUMAMOS CÉNTIMOS

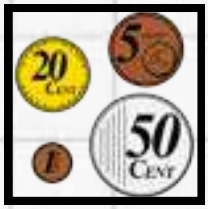

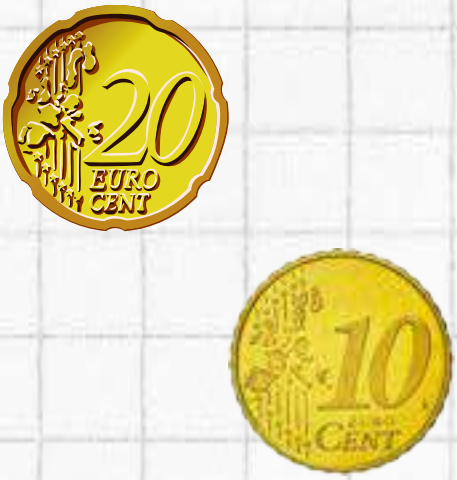

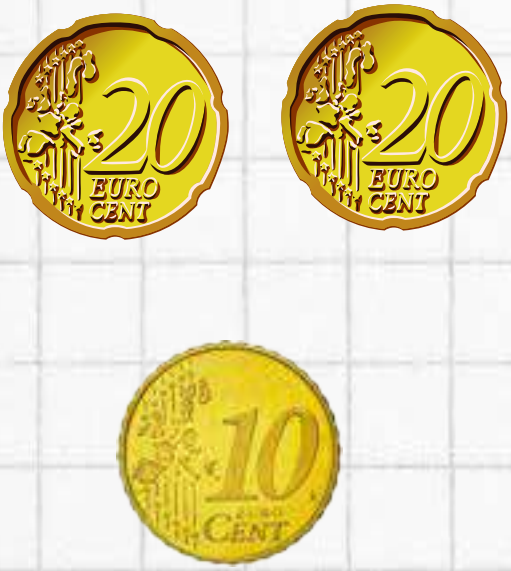

SUMAMOS CÉNTIMOS

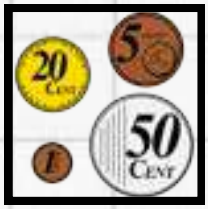

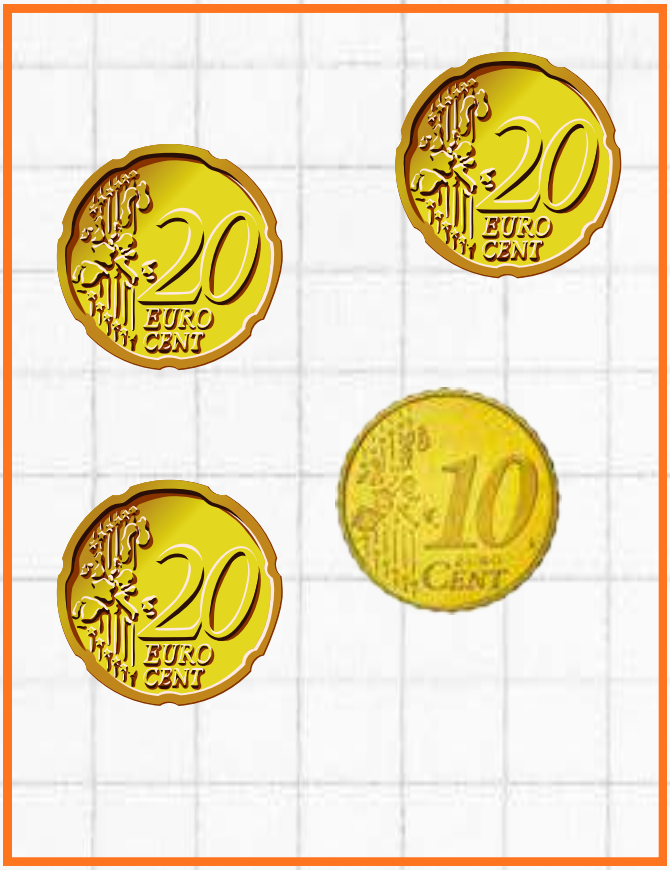

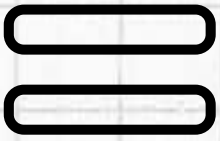

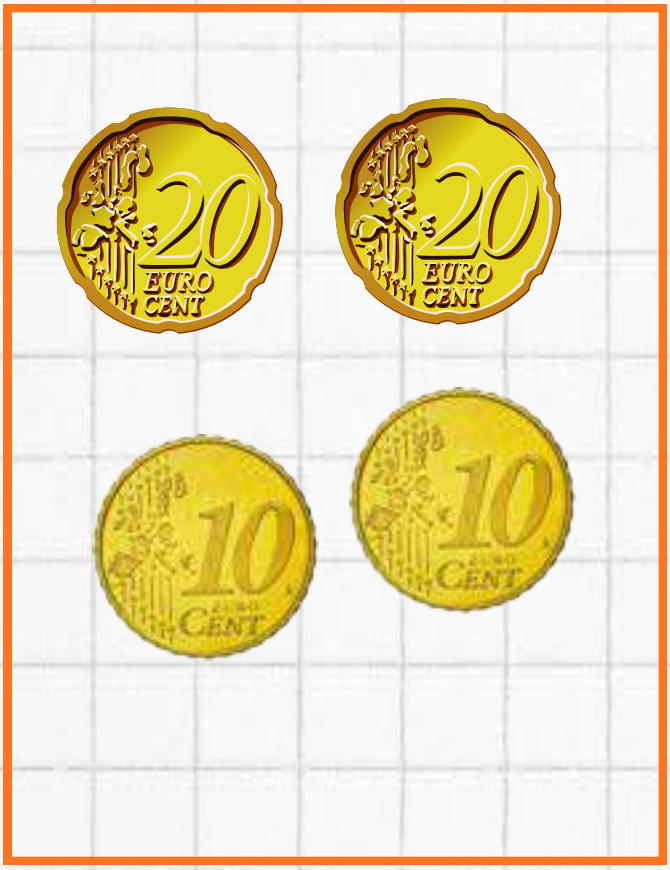

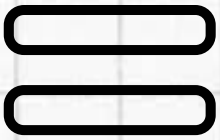

SUMAMOS CÉNTIMOS

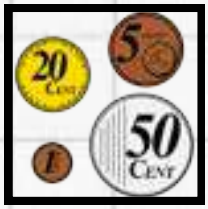

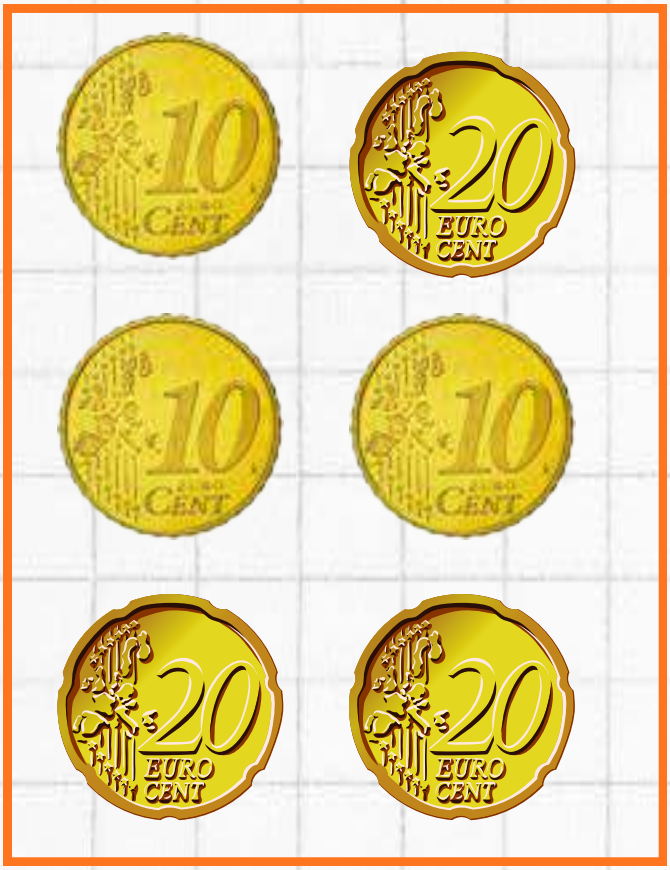

=

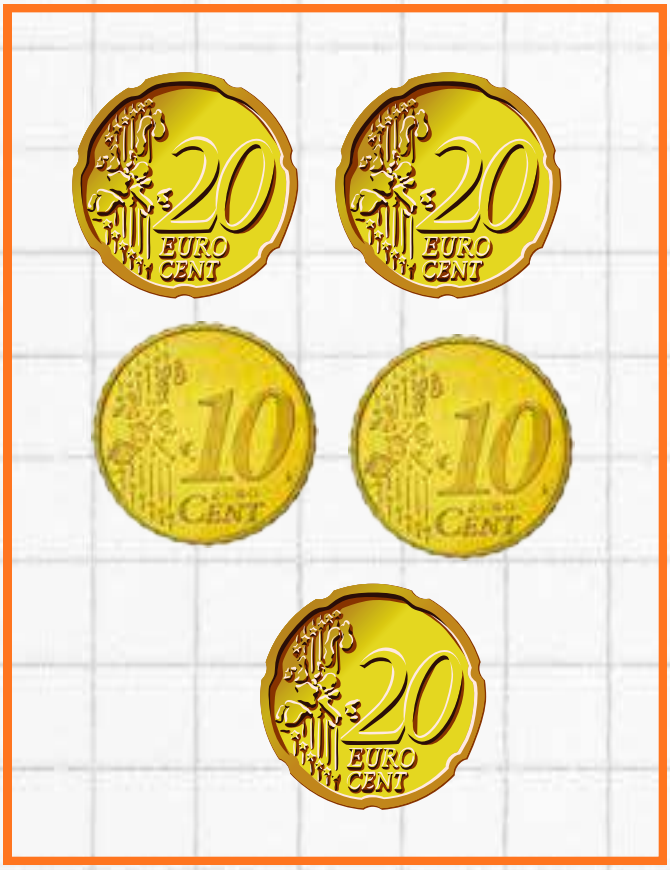

=

SUMAMOS CÉNTIMOS

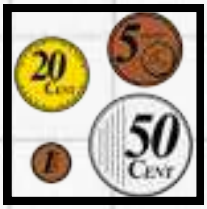

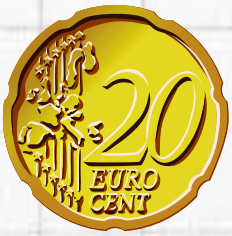

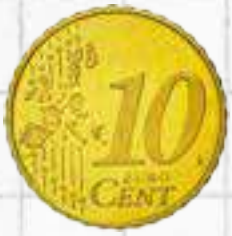

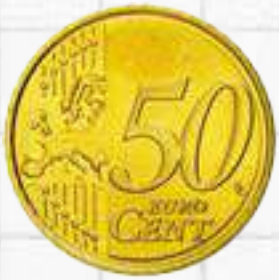

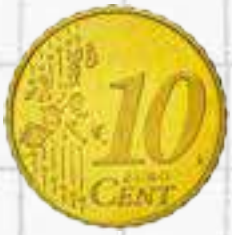

SUMAMOS CÉNTIMOS

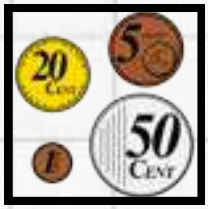

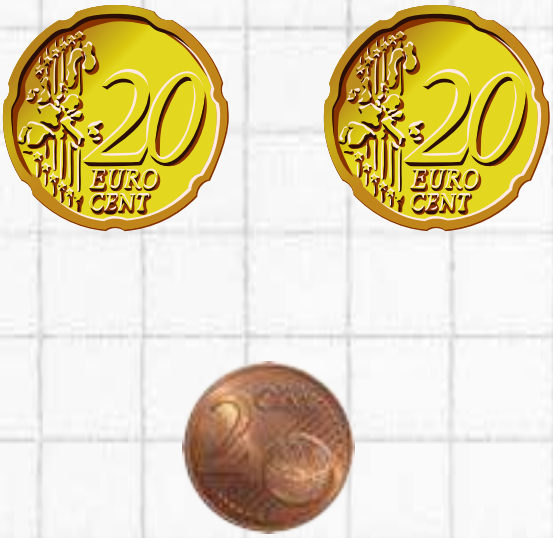

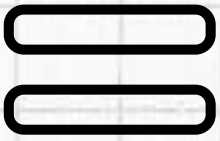

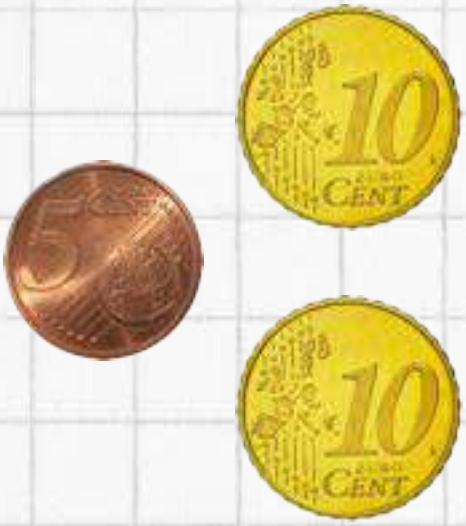

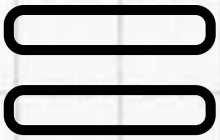

SUMAMOS CÉNTIMOS

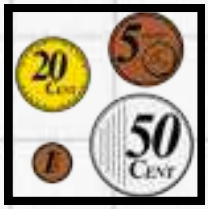

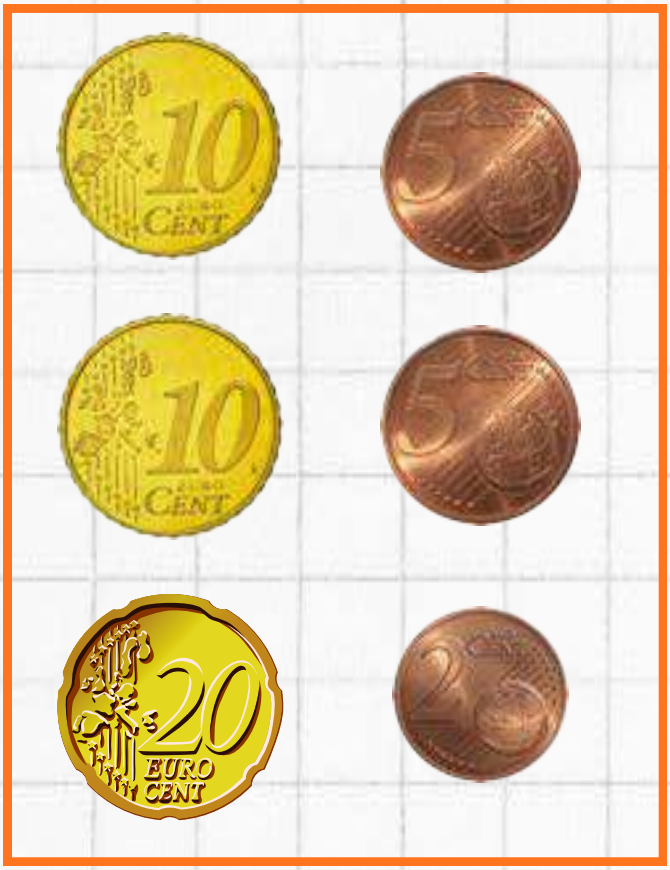

=

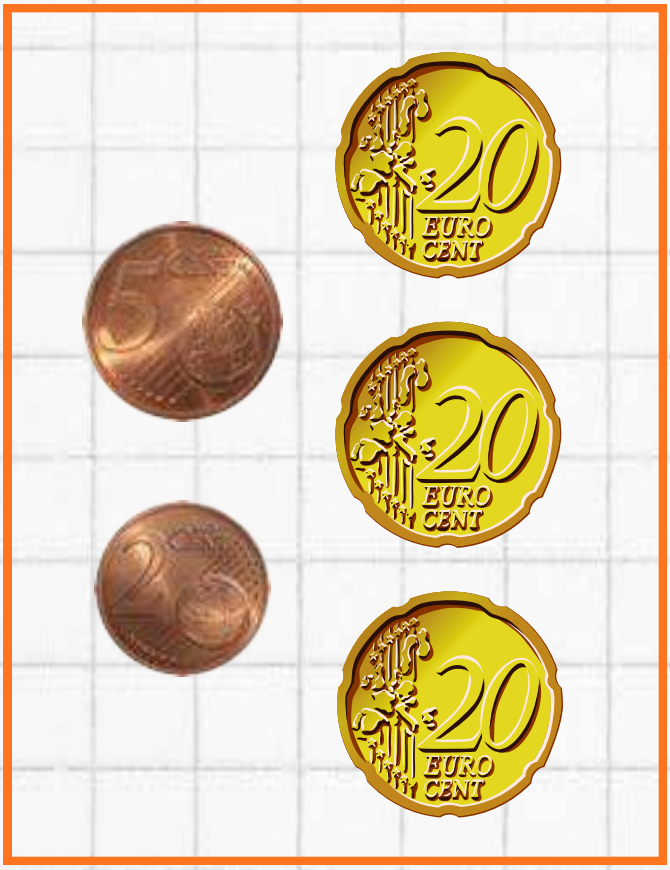

=

4.

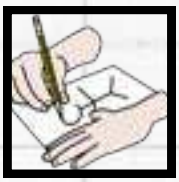

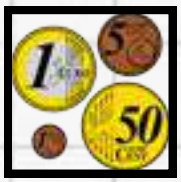

DIBUJA LAS MONEDAS:

UNA MONEDA DE 1 € TIENE EL MISMO VALOR QUE DOS MONEDAS DE 50 CÉNTIMOS:

UNA MONEDA DE 1 € TIENE EL MISMO VALOR QUE CINCO MONEDAS DE 20 CÉNTIMOS:

UNA MONEDA DE 1 € TIENE EL MISMO VALOR QUE DIEZ MONEDAS DE 10 CÉNTIMOS:

DIBUJA LAS MONEDAS:

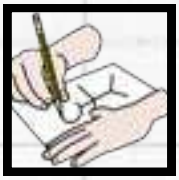

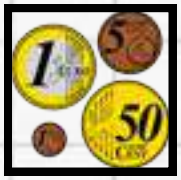

UNA MONEDA DE 2 € VALE IGUAL QUE DOS MONEDAS DE 1 €:

UNA MONEDA DE 2 € VALE IGUAL QUE CUATRO MONEDAS DE 50 CÉNTIMOS:

UNA MONEDA DE 2 € VALE IGUAL QUE DIEZ MONEDAS DE 20 CÉNTIMOS:

DIBUJA LAS MONEDAS:

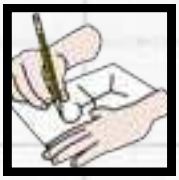

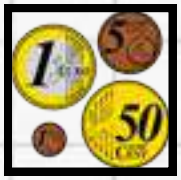

UN BILLETE DE 10 € VALE IGUAL QUE DOS BILLETES DE 5 €:

UN BILLETE DE 10 € VALE IGUAL QUE CINCO MONEDAS DE 2 €:

UN BILLETE DE 5 € VALE IGUAL QUE CINCO MONEDAS DE 1 €:

DIBUJA LAS MONEDAS:

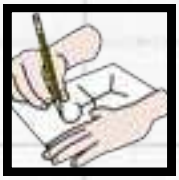

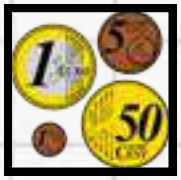

UNA MONEDA DE 50 CÉNTIMOS VALE IGUAL QUE CINCO MONEDAS DE 10 CÉNTIMOS:

UNA MONEDA DE 50 CÉNTIMOS TIENE EL MISMO VALOR QUE DOS MONEDAS DE 20 CÉNTIMOS Y UNA DE 10 CÉNTIMOS.

UNA MONEDA DE 20 CÉNTIMOS VALE IGUAL QUE DOS MONEDAS DE 10 CÉNTIMOS

5.

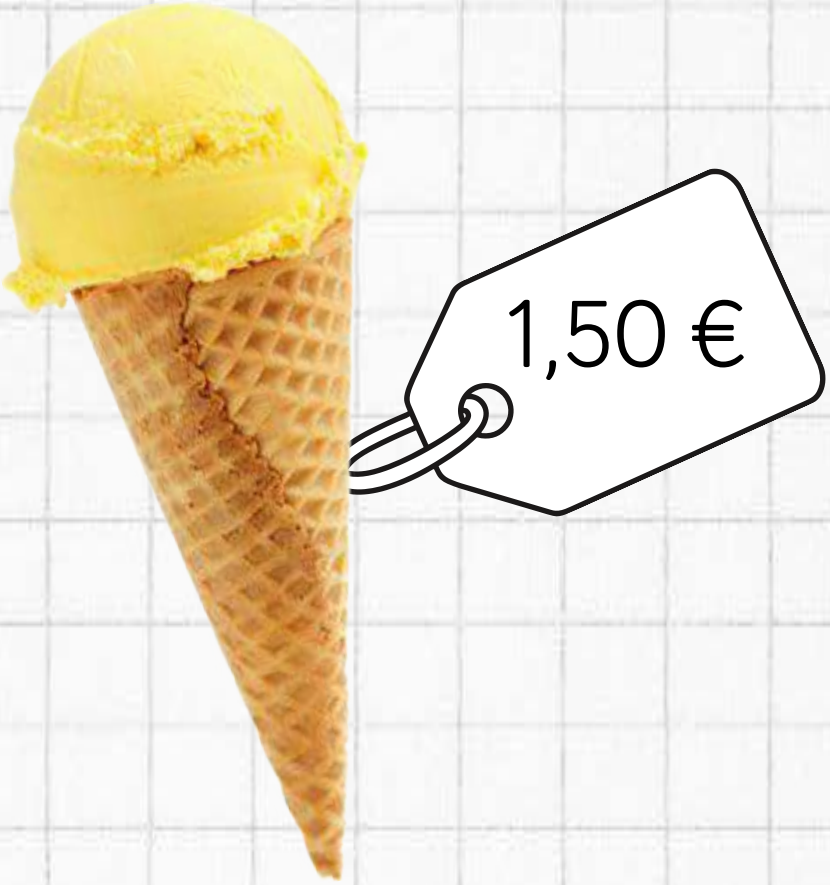

MI PRIMER PRECIO CON COMA

Euros

Céntimos

MI PRIMER PRECIO CON COMA

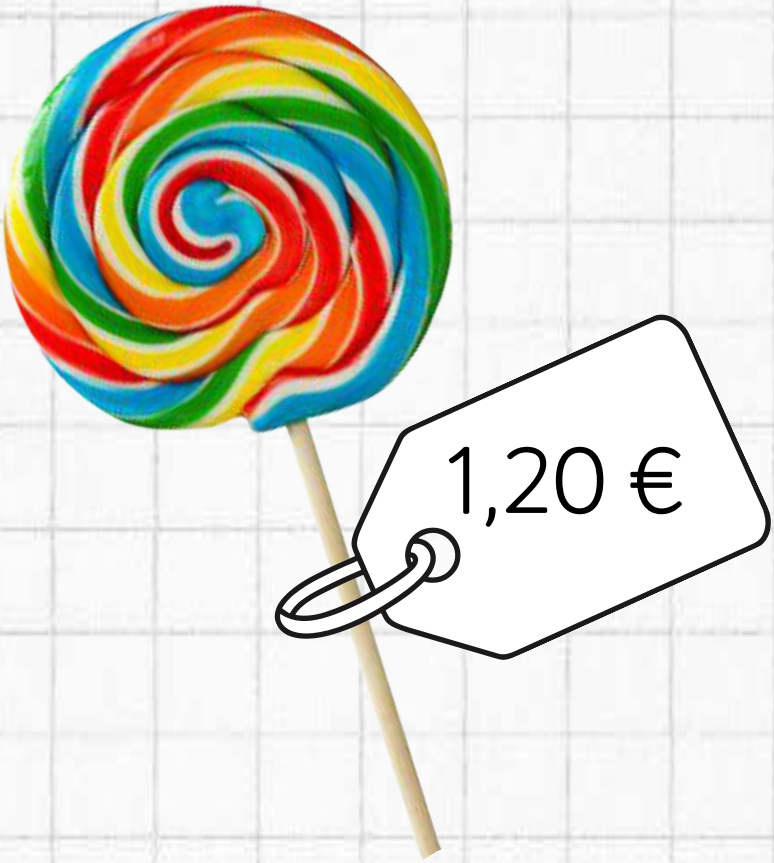

Euros

Céntimos

MI PRIMER PRECIO CON COMA

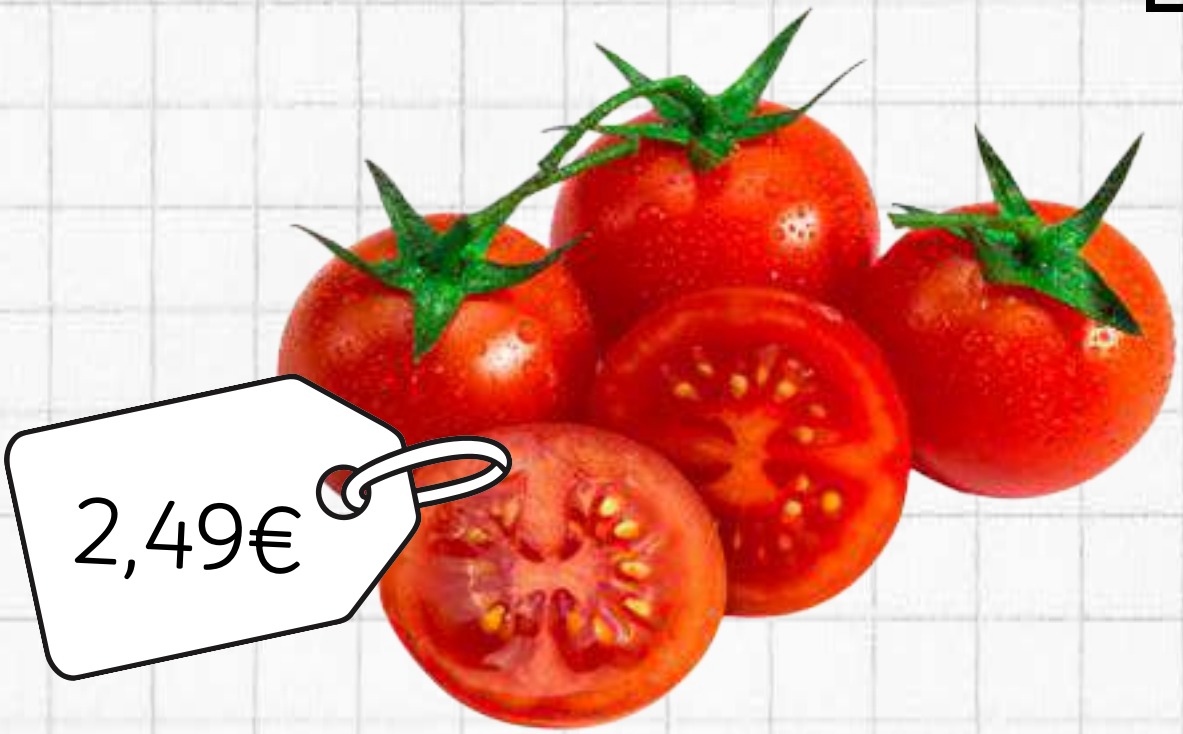

Euros

Céntimos

@miprimerbabiazul @lolagalanpt

MI PRIMER PRECIO CON COMA

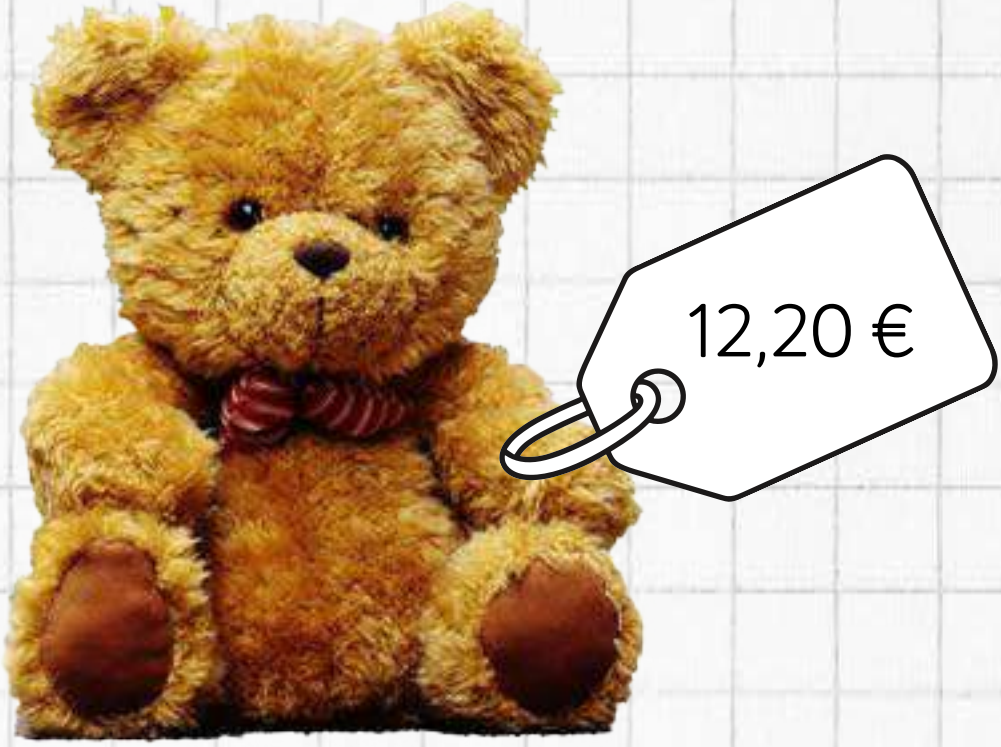

Euros

Céntimos

@miprimerbabiazul @lolagalanpt

MI PRIMER PRECIO CON COMA

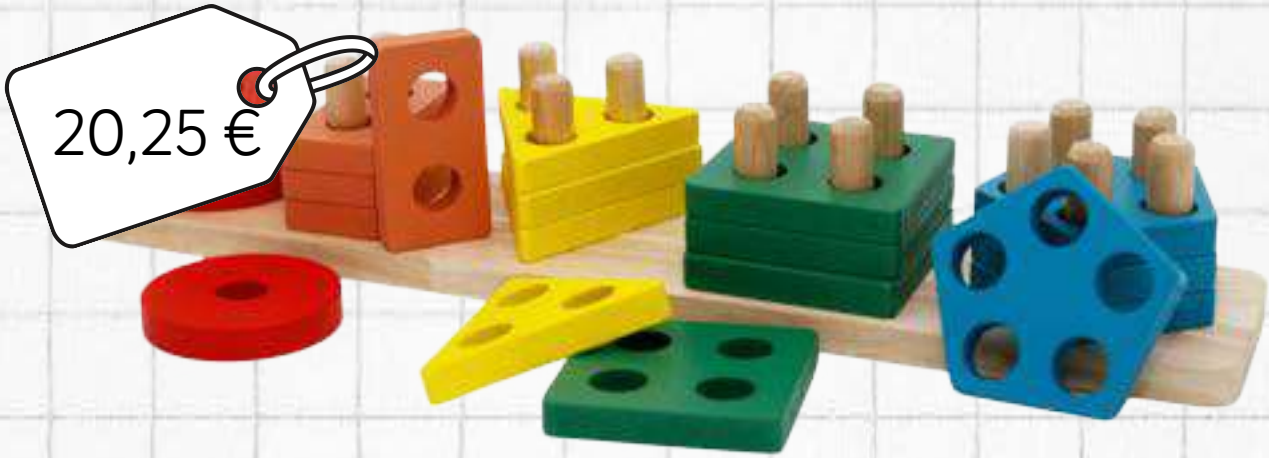

Euros

Céntimos

MI PRIMER PRECIO CON COMA

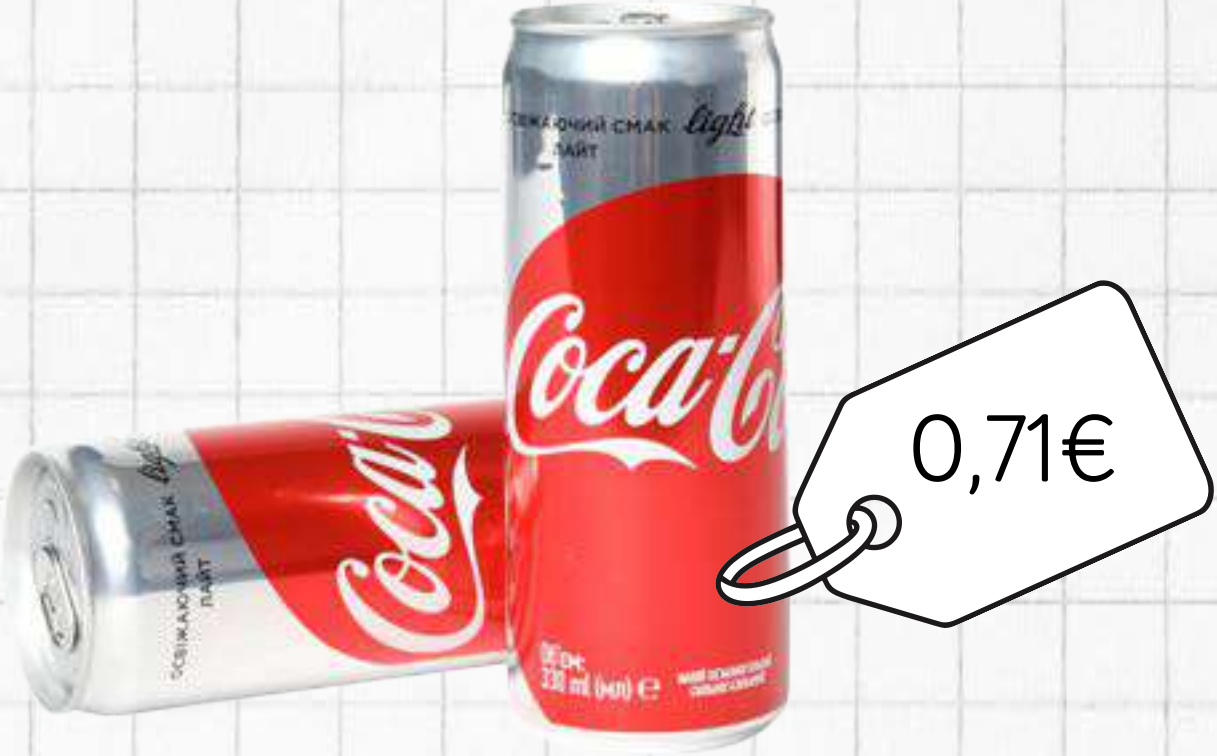

Euros

Céntimos

@miprimerbabiazul @lolagalanpt

6.

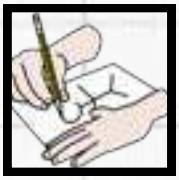

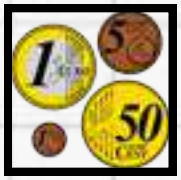

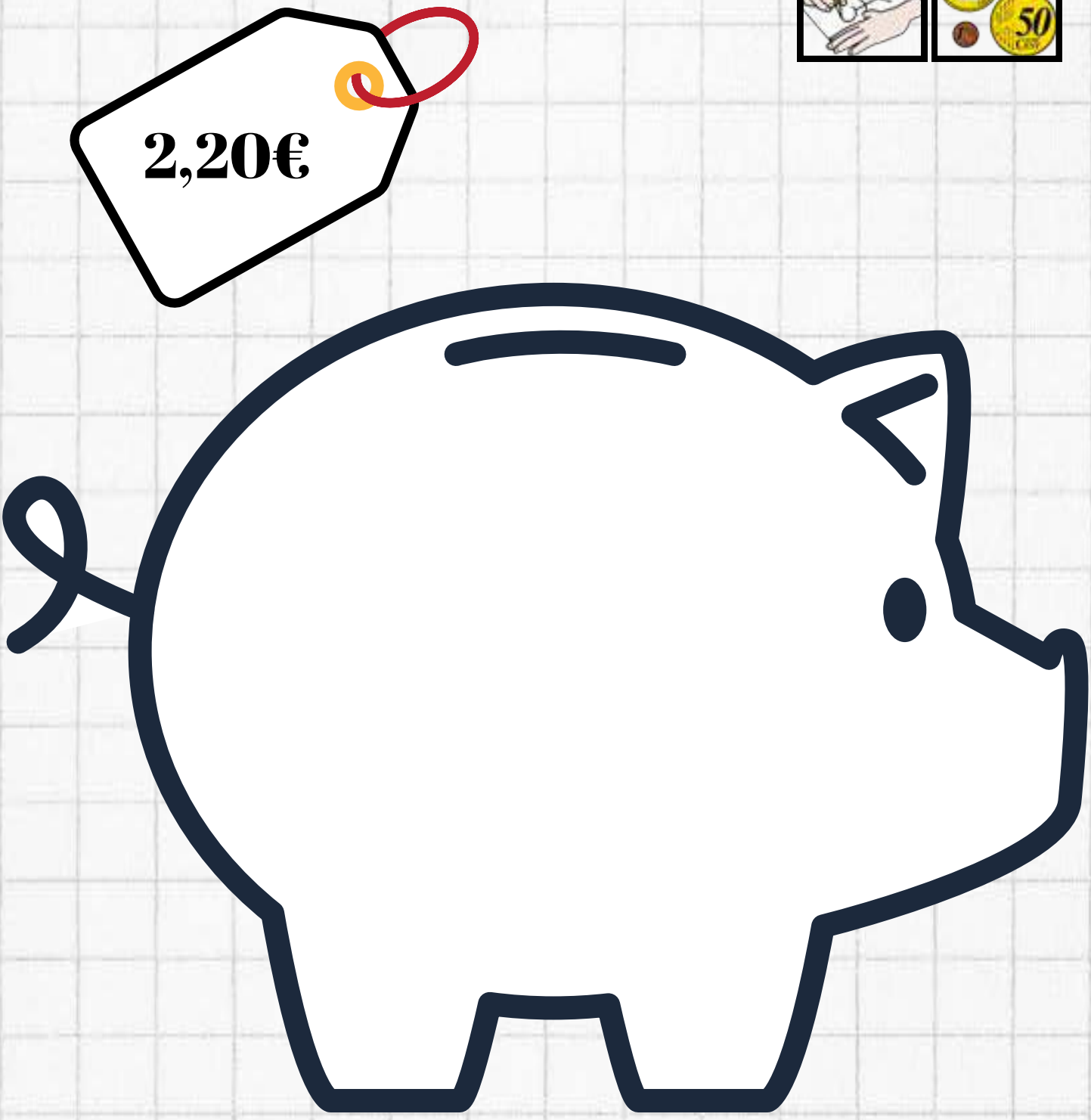

DIBUJA DENTRO DE LA HUCHA LAS MONEDAS QUE SE INDICAN

DIBUJA DENTRO DE LA HUCHA LAS MONEDAS QUE SE INDICAN

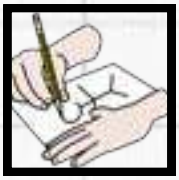

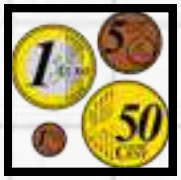

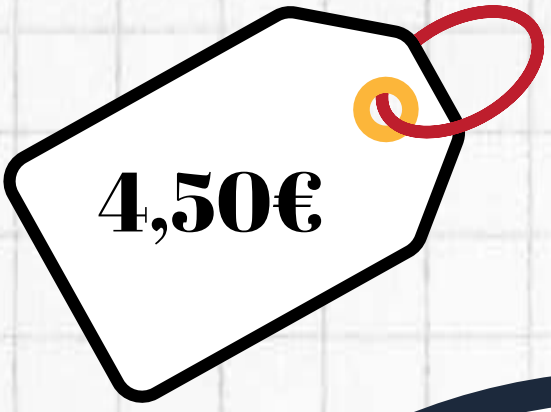

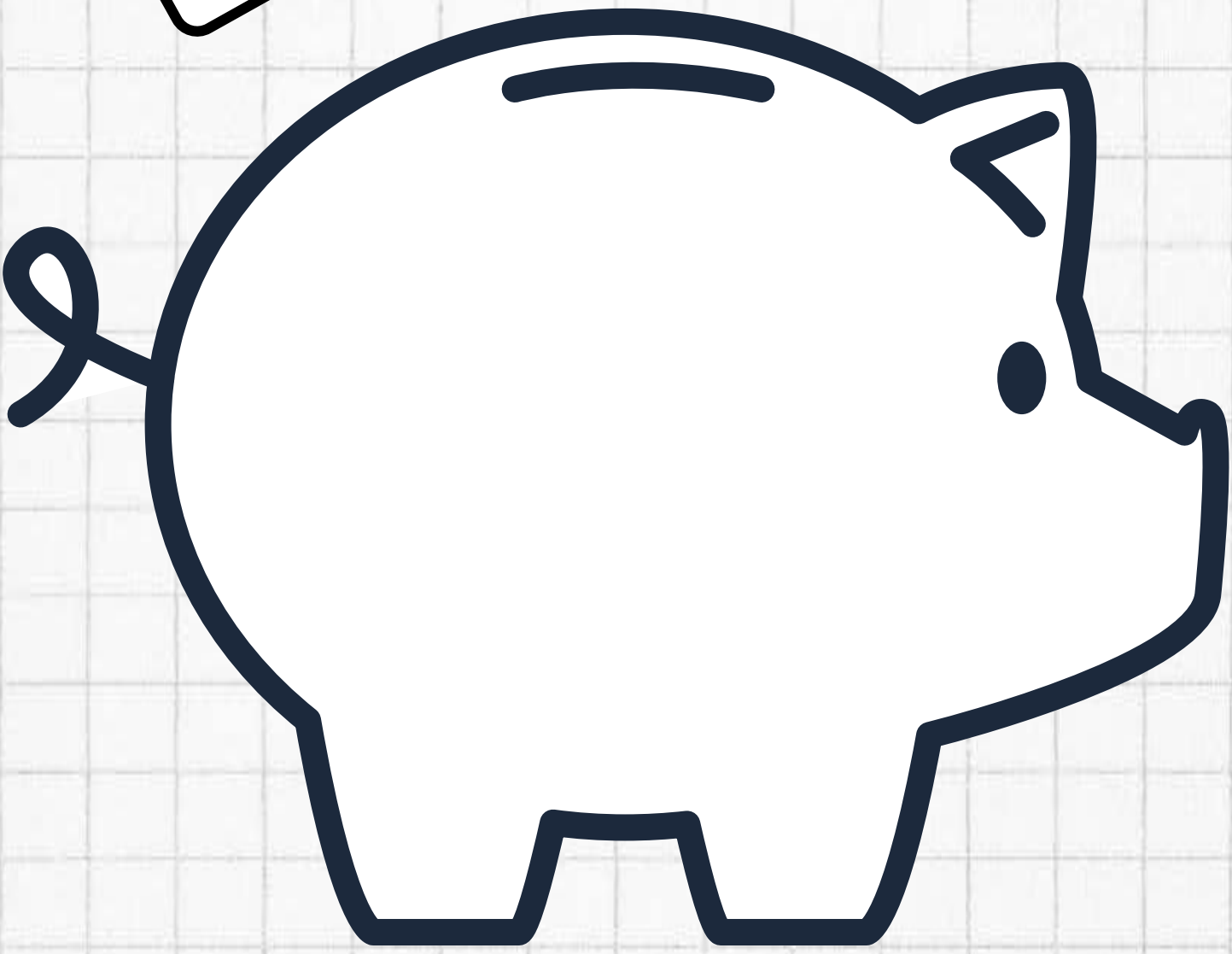

DIBUJA DENTRO DE LA HUCHA LAS MONEDAS QUE SE INDICAN

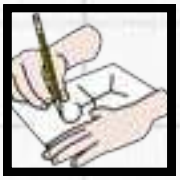

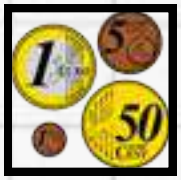

3,67€

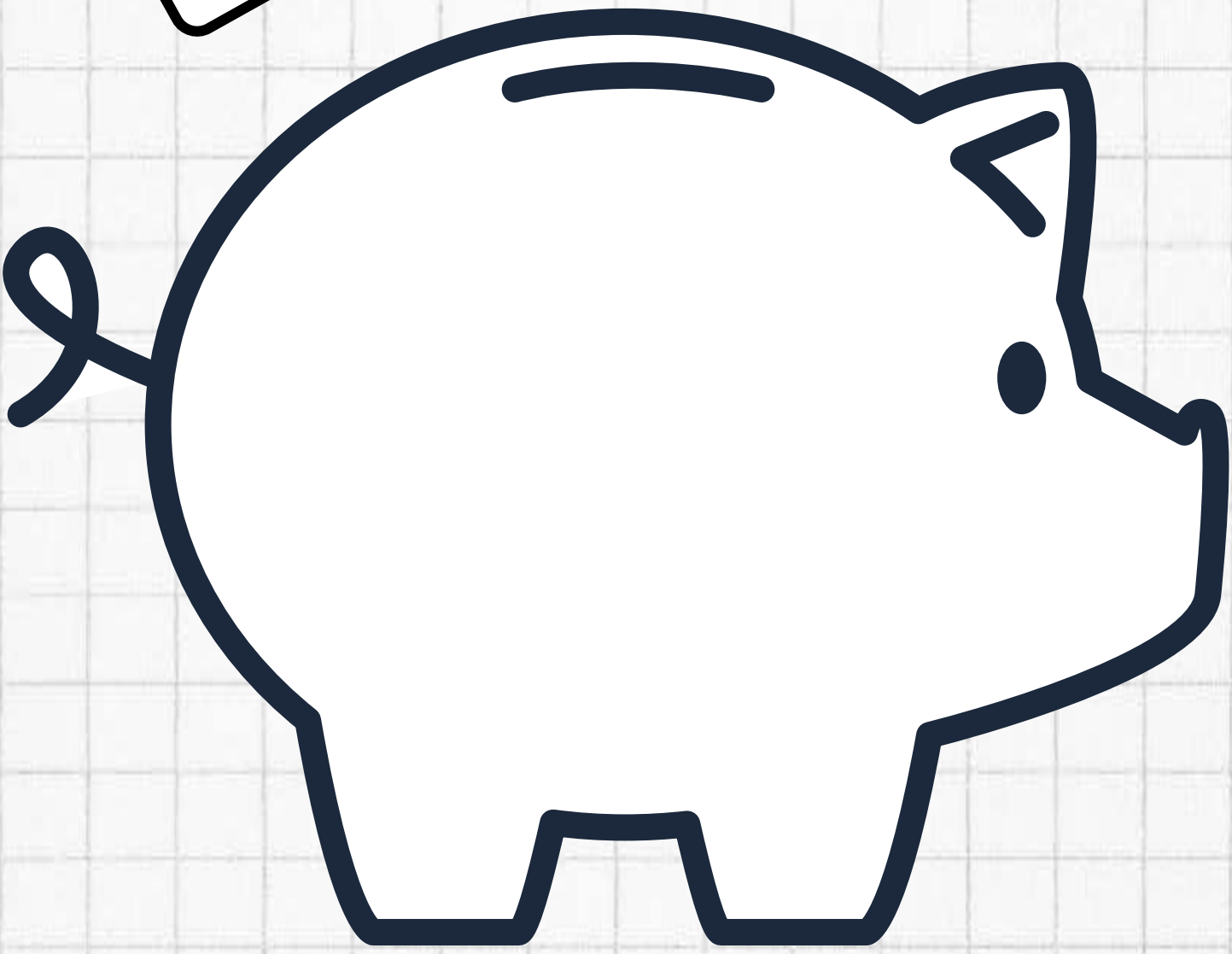

DIBUJA DENTRO DE LA HUCHA LAS MONEDAS QUE SE INDICAN

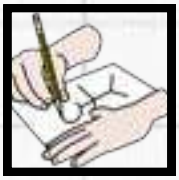

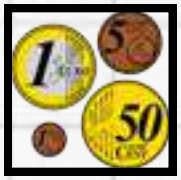

6,13€

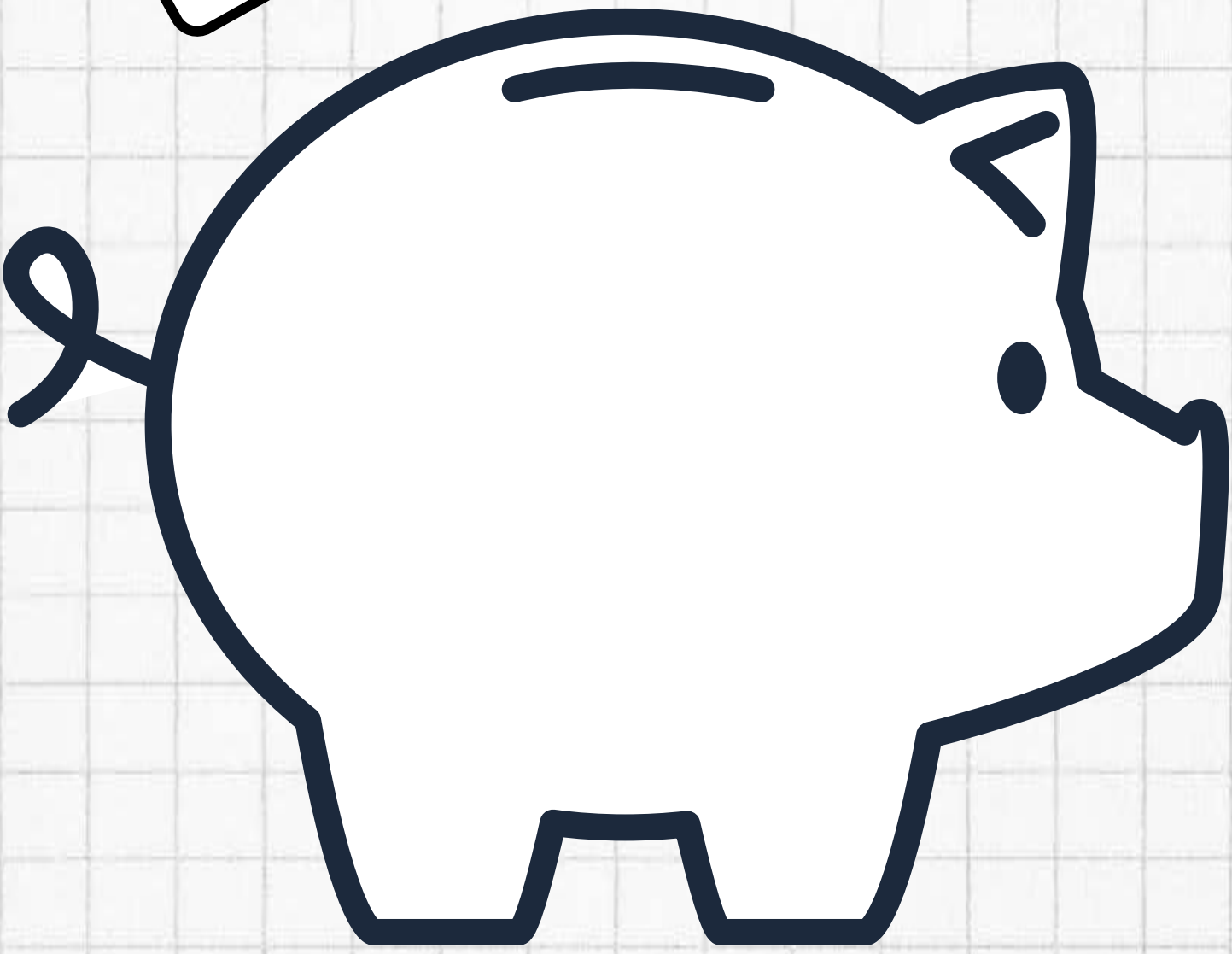

DIBUJA DENTRO DE LA HUCHA LAS MONEDAS QUE SE INDICAN

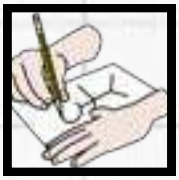

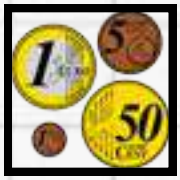

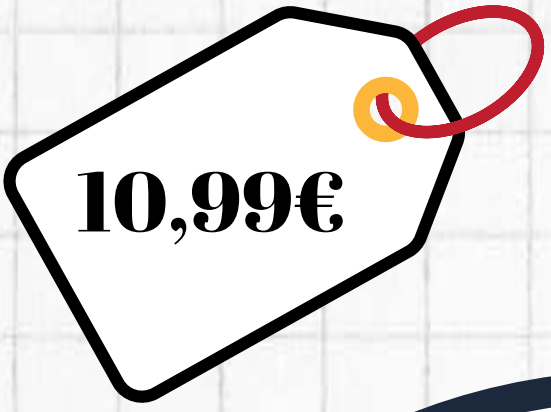

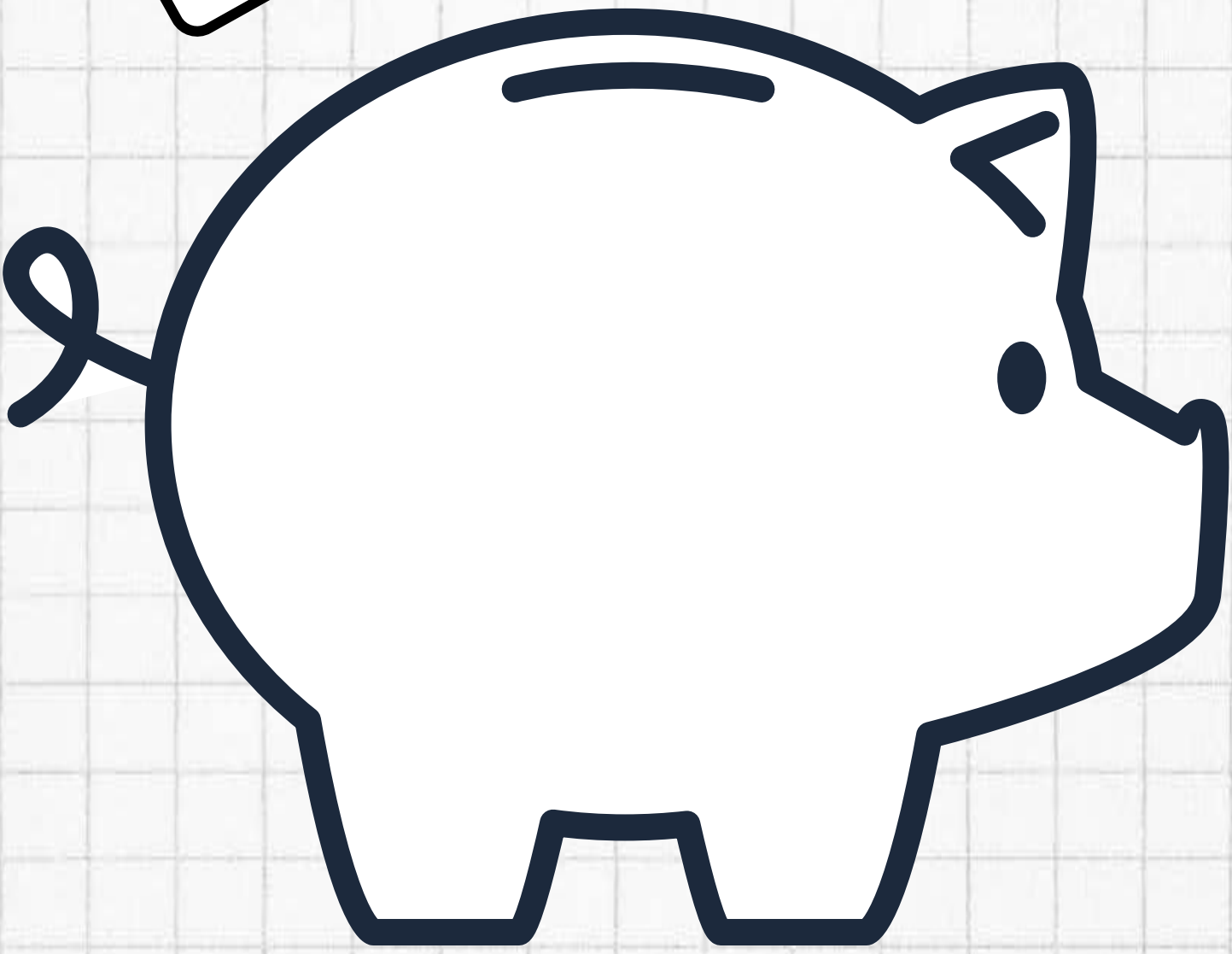

7.¿QUÉ FALTA AQUÍ?

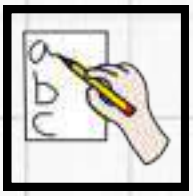

SI EL COCHE VALE 5,20€ Y YA TENGO LOS 5€...
¿QUÉ MONEDA PEQUEÑA ME FALTA?

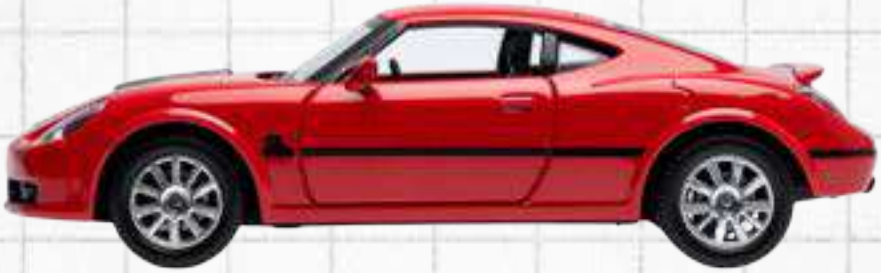

TENGO:

ME FALTA:

¿QUÉ FALTA AQUÍ?

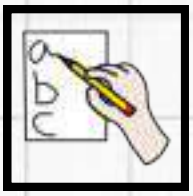

SI YA TENGO LOS 50 CÉNTIMOS... ¿CUÁNTOS EUROS ME FALTAN PARA LLEGAR A 3,50€ QUE CUESTA EL BOLSO?

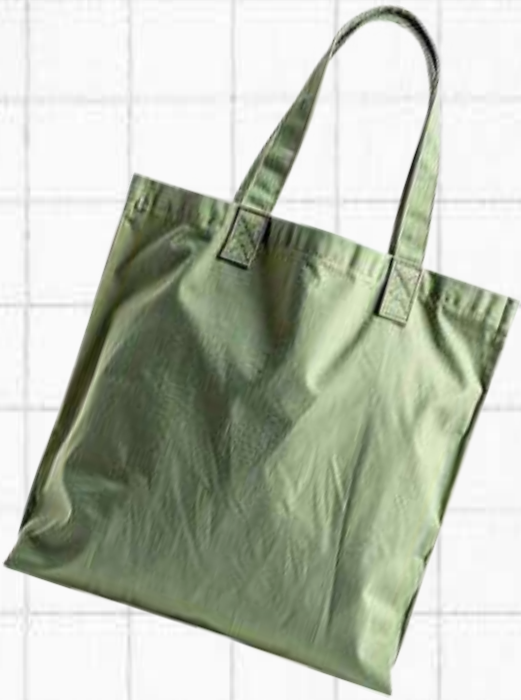

TENGO:

ME FALTA:

¿QUÉ FALTA AQUÍ?

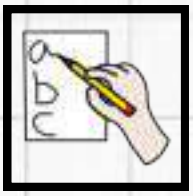

SI EL ZUMO VALE 1 EURO CON 50 CÉNTIMOS Y YA TIENES EL EURO... ¿QUÉ MONEDA TE FALTA PARA PAGAR?

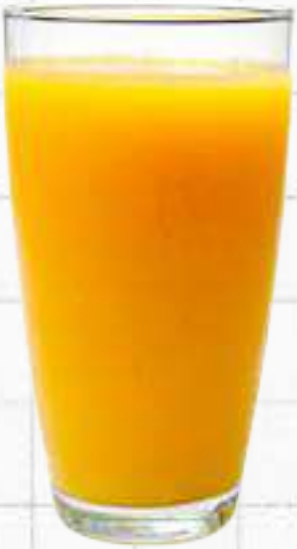

TENGO:

ME FALTA:

¿QUÉ FALTA AQUÍ?

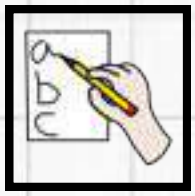

UN PAQUETE DE CROMOS CUESTA 2,20€. YA TIENES LOS 2 EUROS. MIRA EL PRECIO TOTAL... ¿QUÉ NÚMERO PEQUEÑO FALTA ?

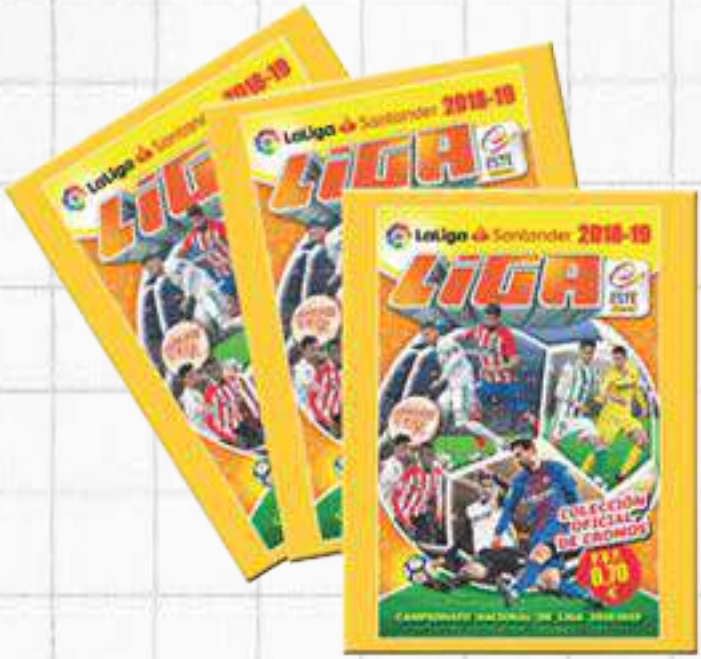

TENGO:

ME FALTA:

@miprimerbabiazul @lolagalanpt

8.

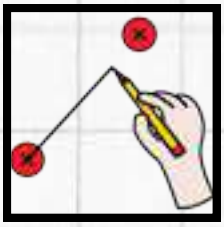

PRECIOS GEMELOS, UNE CON FLECHAS

3 euros y 10 céntimos.	4,50€
1 euro y 20 céntimos.	18,99€
4 euros y 50 céntimos.	3,10€
10 euros y 33 céntimos.	8,77€
9 euros y 13 céntimos.	1,20€
50 euros y 26 céntimos.	50,66€
8 euros y 77 céntimos.	10,33€
18 euros y 99 céntimos.	9,13€

@miprimerbabiazul @lolagalanpt

8.

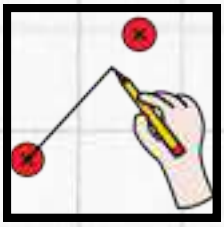

PRECIOS GEMELOS, UNE CON FLECHAS

2 euros y 40 céntimos.	100,50€
6 euros y 05 céntimos.	12,15€
12 euros y 15 céntimos.	2,40€
25 euros y 60 céntimos.	1,70€
7 euros y 82 céntimos.	41,09€
41 euros y 09 céntimos.	25,60€
100 euros y 50 céntimos.	7,82€
1 euro y 70 céntimos.	6,05€

@miprimerbabiazul @lolagalanpt

MATERIAL PARA RECORTAR Y PLASTIFICAR

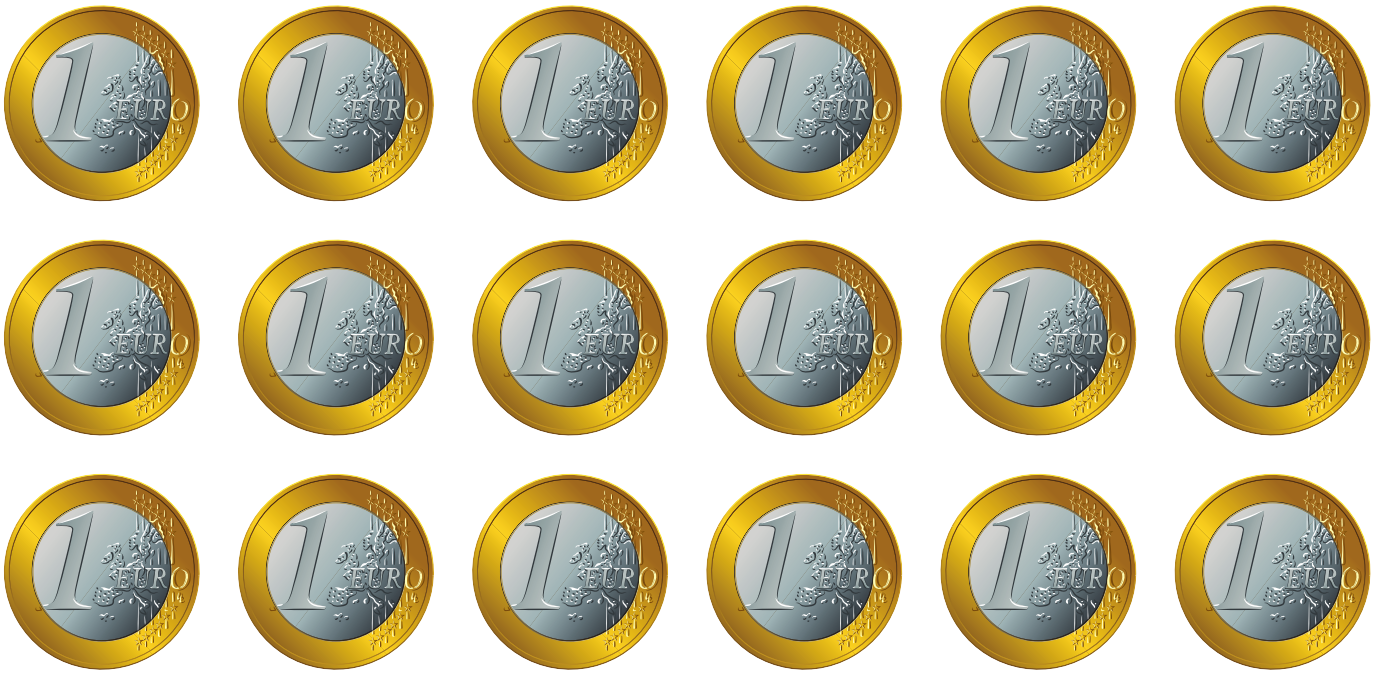

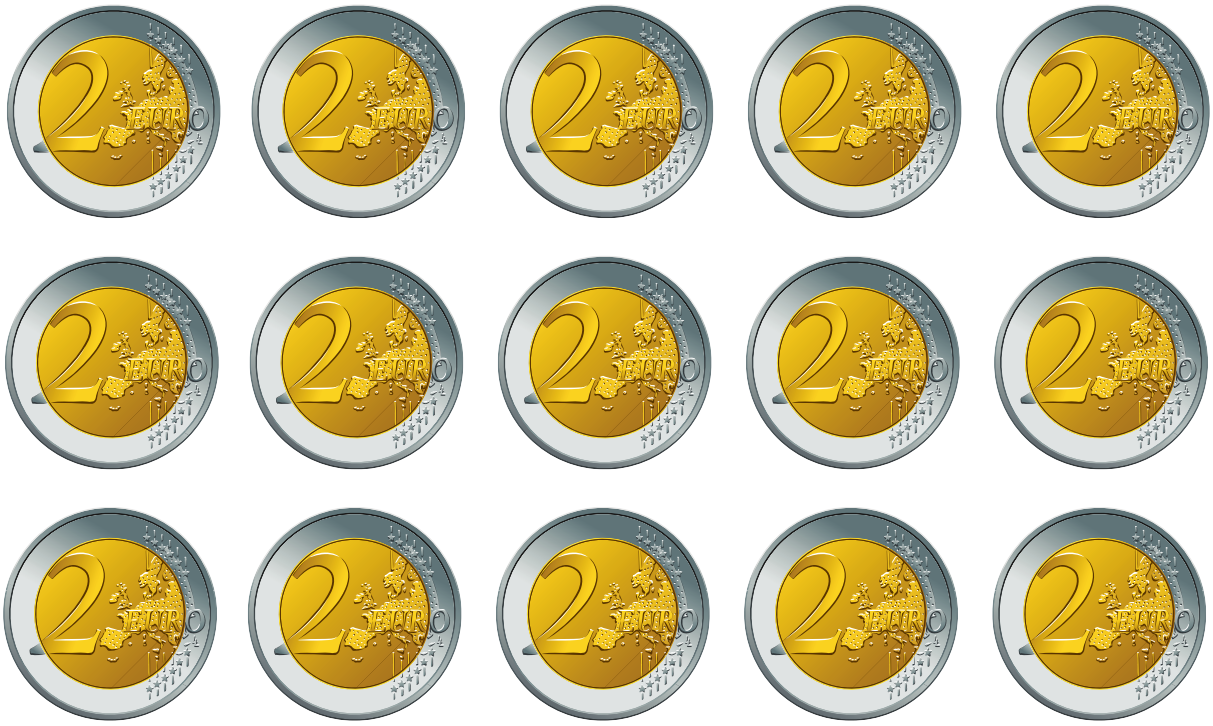

@miprimerbabiazul @lolagalanpt

MATERIAL PARA RECORTAR Y PLASTIFICAR

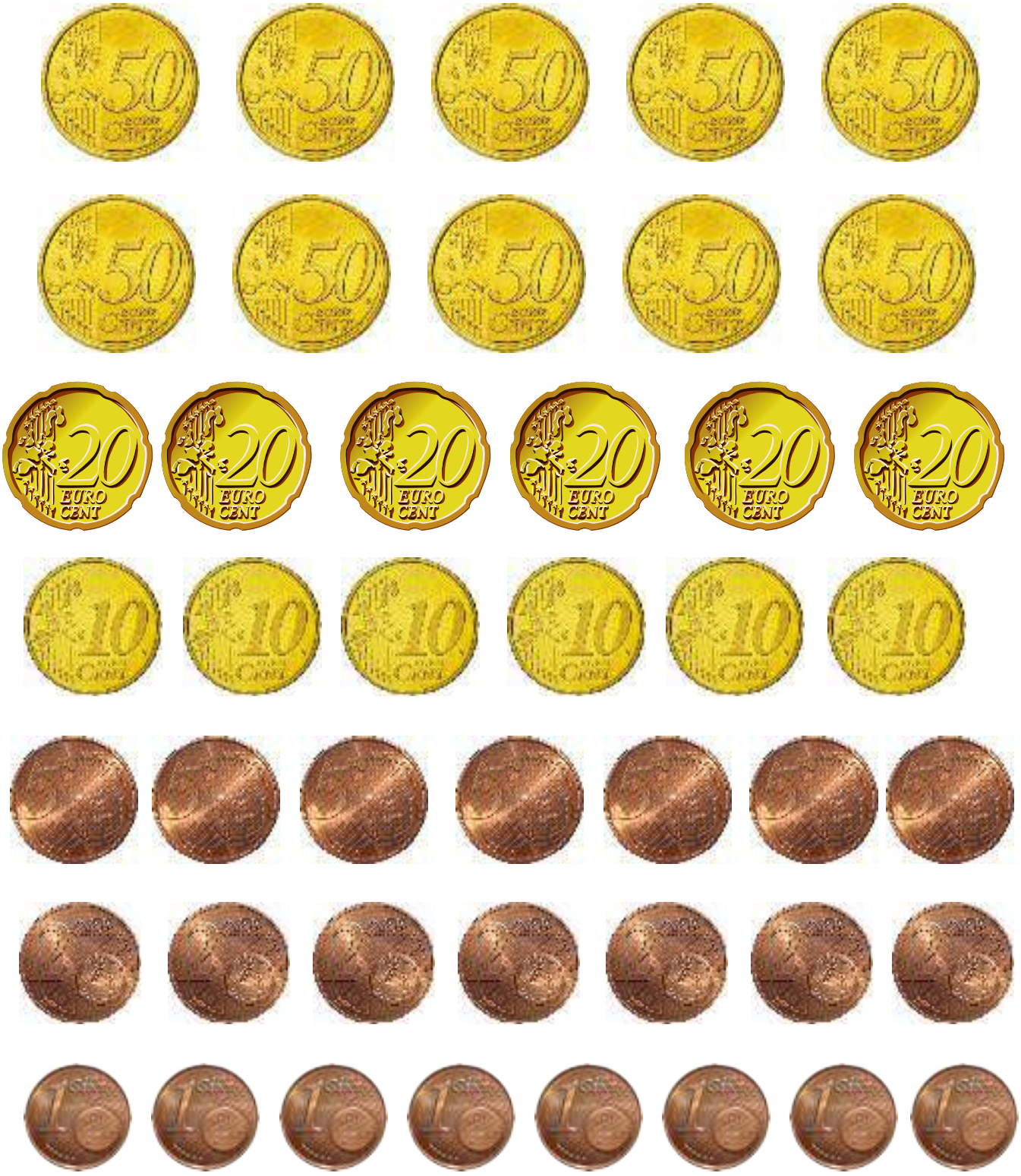

@miprimerbabiazul @lolagalanpt

MATERIAL PARA RECORTAR Y PLASTIFICAR

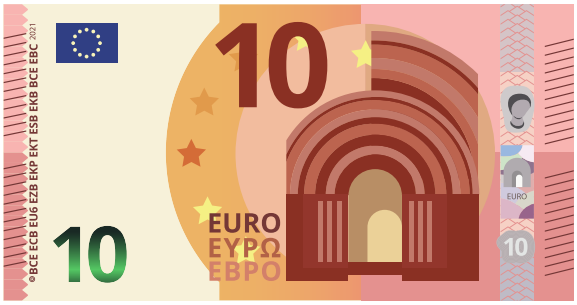

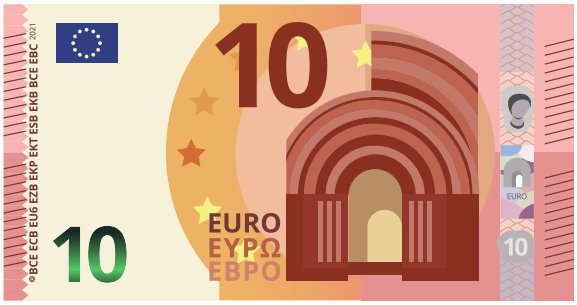

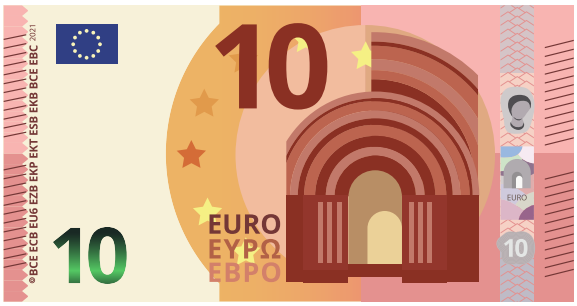

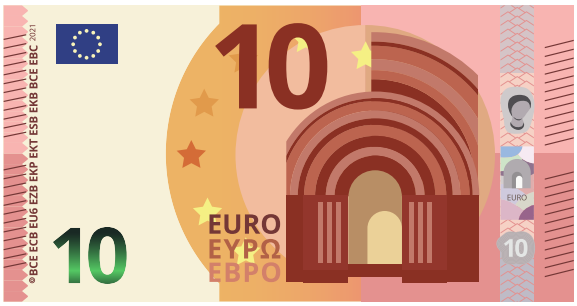

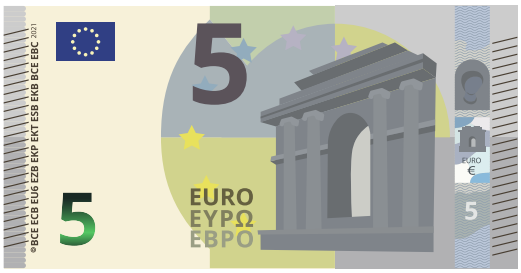

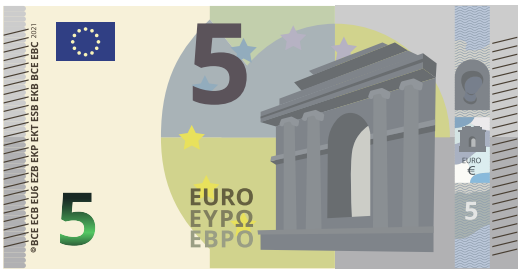

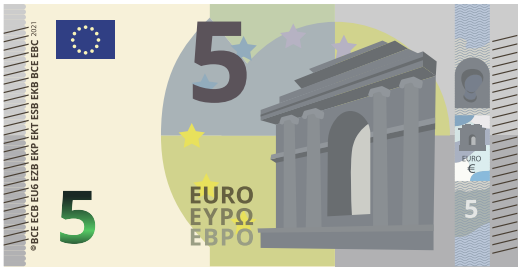

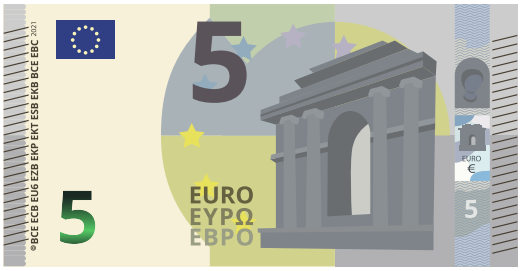

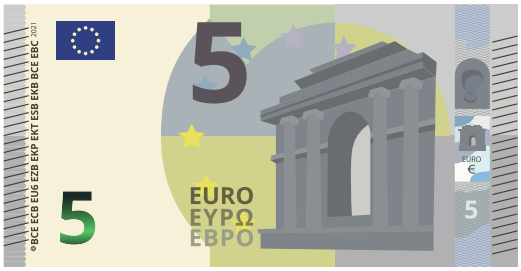

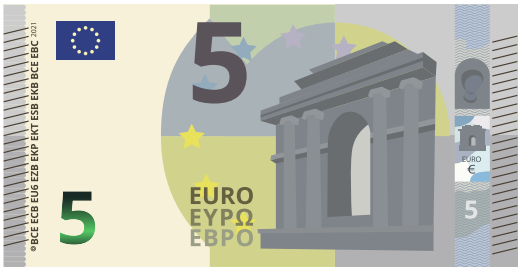

@miprimerbabiazul @lolagalanpt

MATERIAL PARA RECORTAR Y PLASTIFICAR

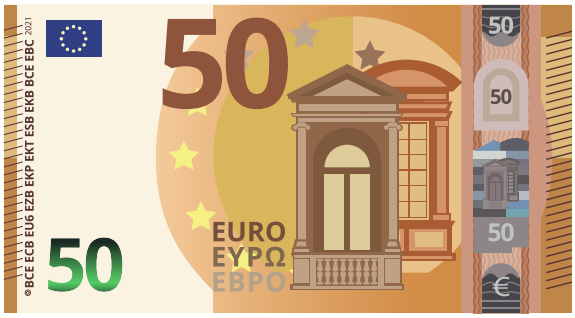

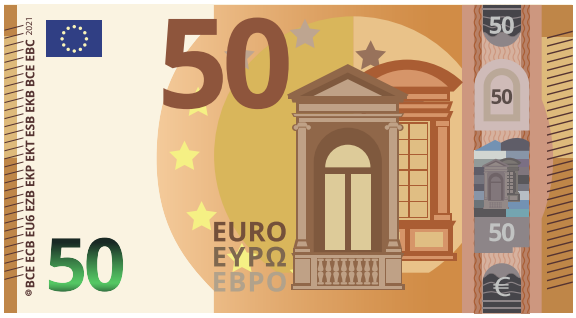

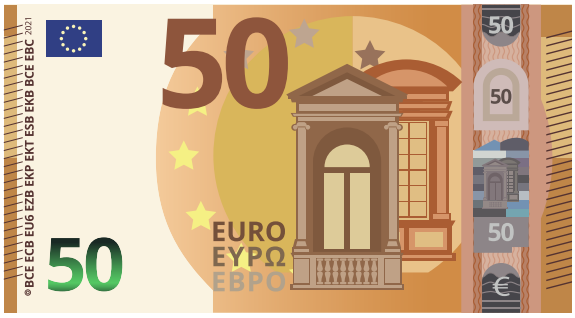

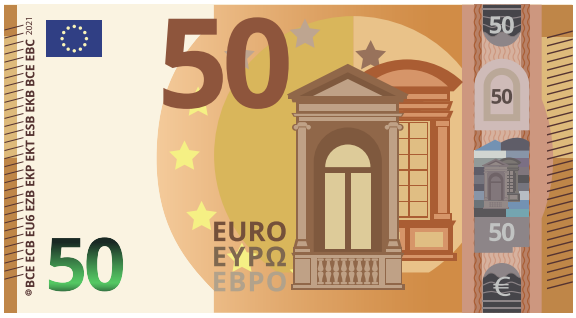

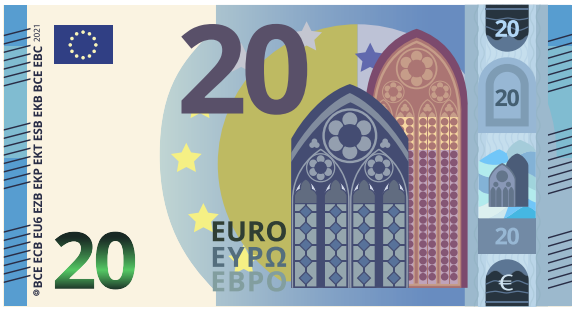

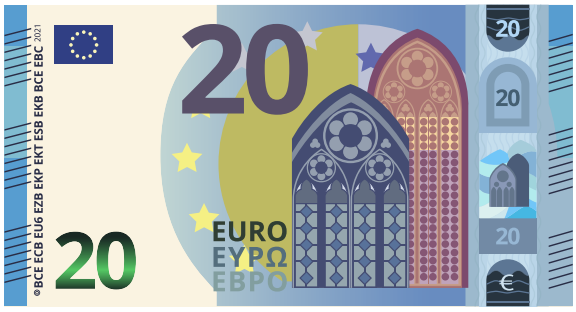

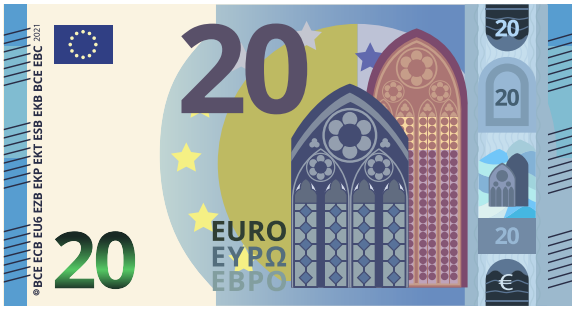

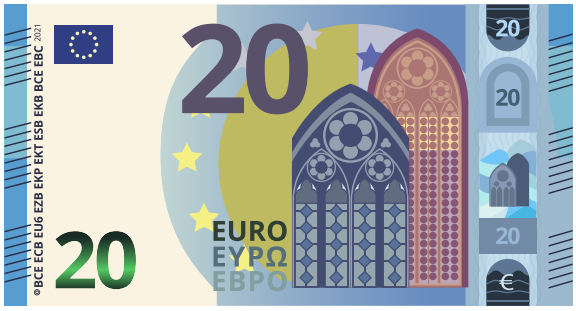

@miprimerbabiazul @lolagalanpt

MATERIAL PARA RECORTAR Y PLASTIFICAR

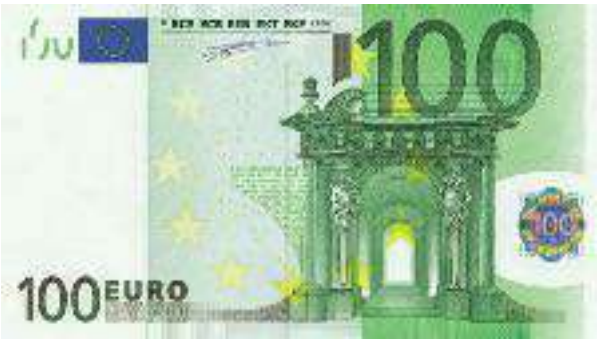

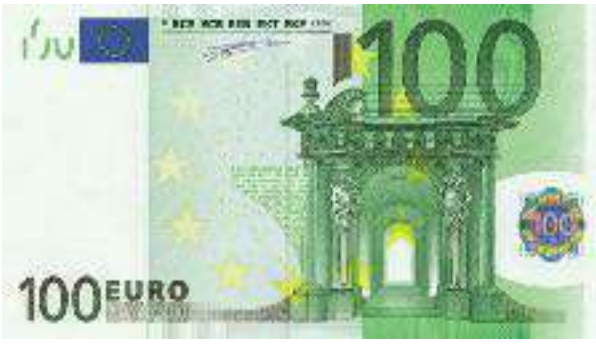

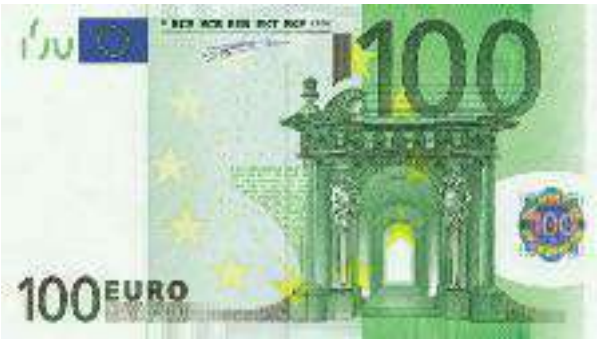

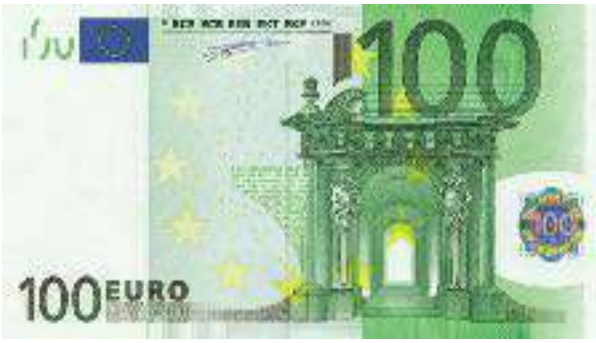

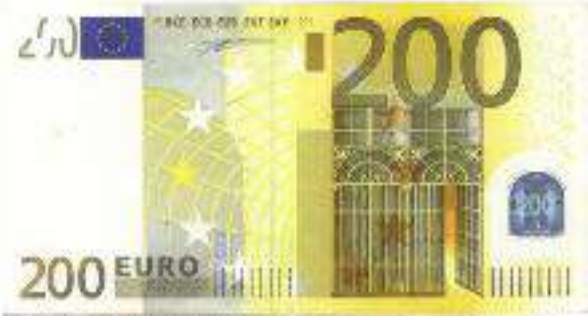

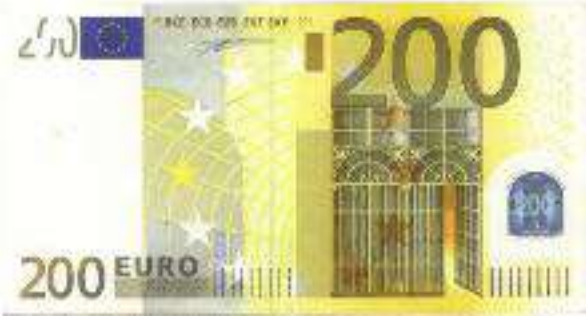

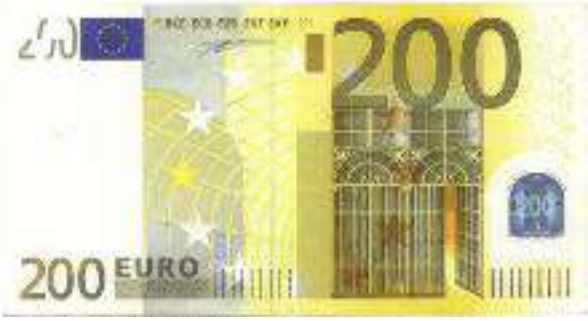

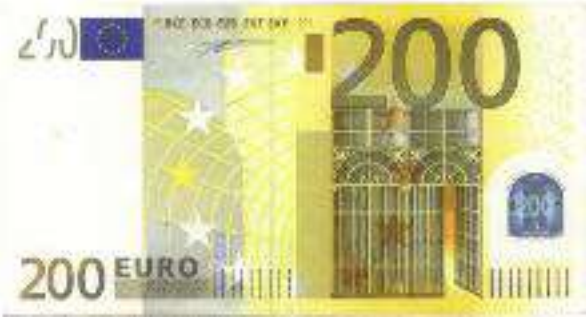

@miprimerbabiazul @lolagalanpt

MATERIAL PARA RECORTAR Y PLASTIFICAR

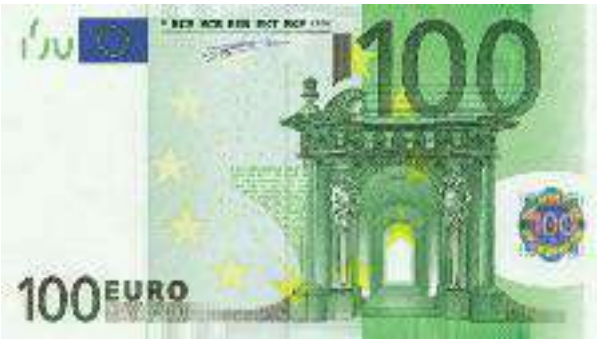

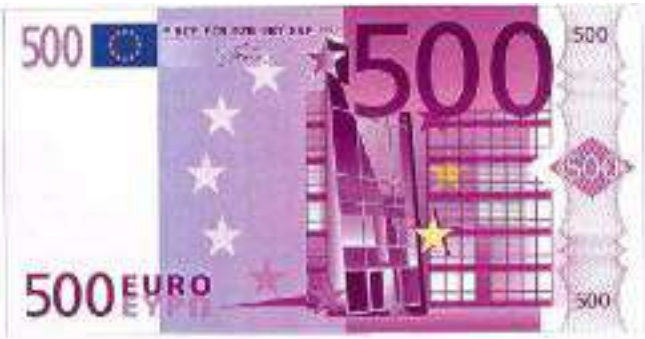

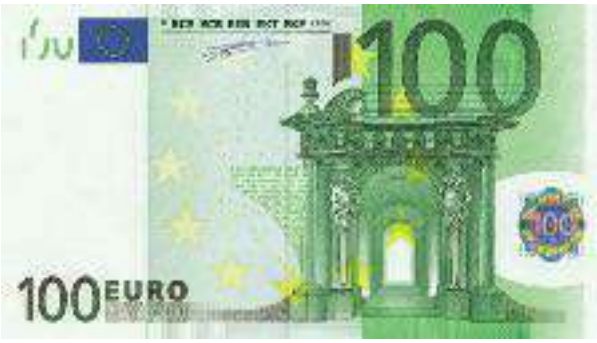

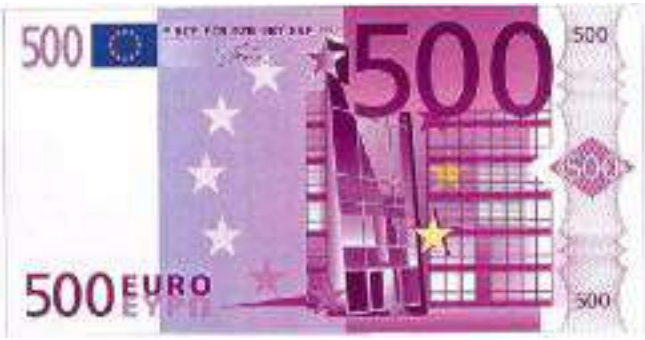

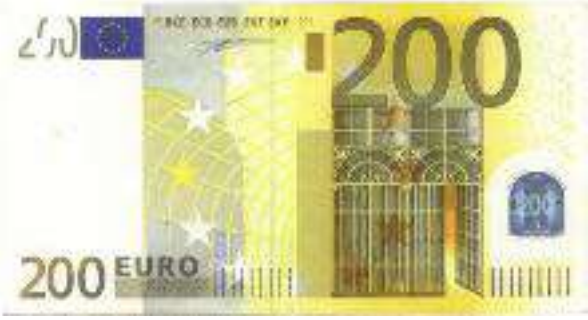

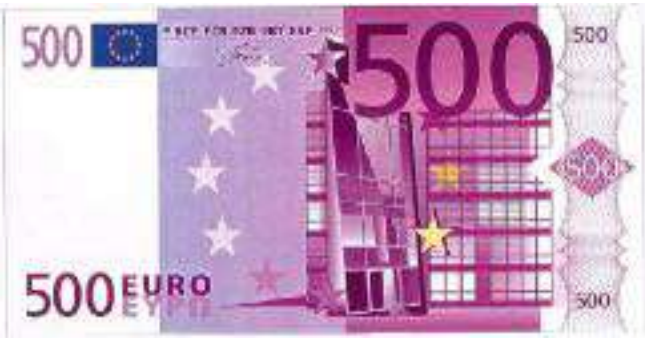

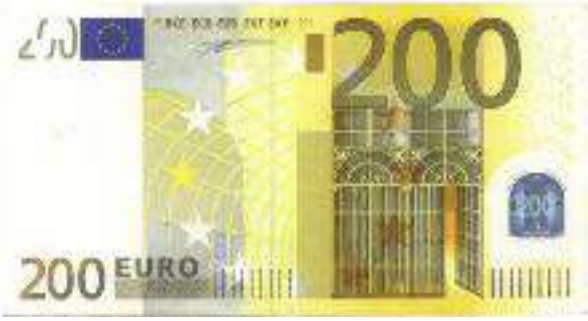

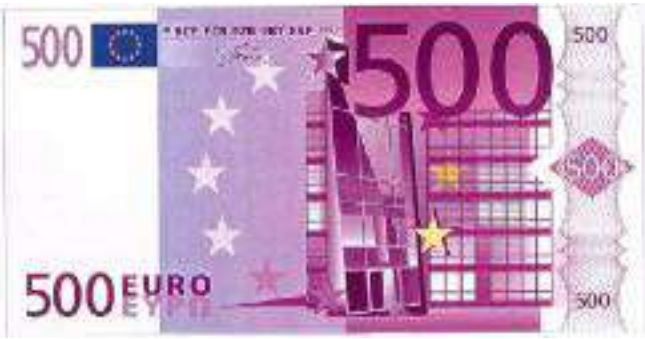

@miprimerbabiazul @lolagalanpt

@lolagalanpt

@miprimerbabiazul

Este material ha sido organizado y maquetado por @miprimerbabiazul y @lolagalanpt

Es un material GRATUITO, en el que todos los derechos están reservados. Por tanto:

- Queda prohibida su venta, plagio, modificación o distribución libre sin la autorización de los creadores.
- Si alguna persona está interesada en obtener este recurso, dirígete a @miprimerbabiazul y/o @lolagalanpt
- Menciona a @miprimerbabiazul y @lolagalanpt si compartes este material o alguna de sus actividades en tus redes sociales.